CarGeek.Live

بسم الله الرحمن الرحیم

اَللّٰهُمَّ صَلِّ عَلىٰ مُحَمَّدٍ وَ آلِ مُحَمَّدٍ وَ عَجِّلْ فَرَجَهُمْ

رسم فنی (۱)

پایهٔ دهم
دورهٔ دوم متوسطه
شاخهٔ: کاردانش
زمینهٔ: صنعت
گروه تحصیلی: مکانیک
رشته‌های مهارتی: طبق جدول صفحه آخر کتاب
نام استاندارد مهارتی مبنا: تراشکاری درجه (۲)
کد استاندارد متولی: ۳/۲/۲۲/۳۴-۸

عنوان و نام پدیدآور : رسم فنی(۱) [کتاب‌های درسی]: برنامه‌ریزی محتوا و نظارت بر تألیف؛ دفتر تألیف کتاب‌های درسی فنی‌وحرفه‌ای و کاردانش؛ مؤلف محمد خواجه‌حسینی؛ سازمان پژوهش و برنامه‌ریزی آموزشی.
مشخصات نشر : تهران: شرکت چاپ و نشر کتاب‌های درسی ایران.
مشخصات ظاهری : (۲۱۹ص).: مصور
فروست : شاخهٔ کاردانش
شابک : 978-964-05-2320-9
وضعیت فهرست‌نویسی : فیپا
یادداشت : زمینهٔ صنعت: گروه تحصیلی مکانیک
یادداشت : نام استاندارد مهارتی مبنا: تراشکاری درجه (۲)، کد استاندارد متولی ۳/۲/۲۲/۳۴-۸
موضوع : رسم فنی
موضوع : نقشه‌کشی
شناسه افزوده : خواجه‌حسینی،محمد، ۱۳۲۸-
شناسه افزوده : سازمان پژوهش و برنامه‌ریزی آموزشی، دفتر تألیف کتاب‌های درسی فنی‌وحرفه‌ای و کاردانش
رده بندی کنگره : T ۴۵۳/۳۵۳ ۱۳۹۱
رده‌بندی دیویی : ۳۷۳ک۰۹۱۶/۱ ۱۳۹۱
شمارهٔ کتابشناسی ملی : ۸۷۴۷۴۳۲

CarGeek.Live

CarGeek.Live

وزارت آموزش و پرورش
سازمان پژوهش و برنامه‌ریزی آموزشی

نام کتاب : رسم فنی (۱) ـ ۳۱۰۱۶۶
پدیدآورنده : سازمان پژوهش و برنامه‌ریزی آموزشی
مدیریت برنامه‌ریزی درسی و تألیف : دفتر تألیف کتاب‌های درسی فنی و حرفه‌ای و کاردانش
شناسه افزوده برنامه‌ریزی و تألیف : محمد خواجه‌حسینی (مؤلف) ـ عبدالمجید خاکی‌صدیق، احمدرضا دوراندیش (ویراستار فنی) ـ محمدباقر خسروی (ویراستار ادبی)
مدیریت آماده‌سازی هنری : ادارهٔ کلّ نظارت بر نشر و توزیع مواد آموزشی
شناسه افزوده آماده‌سازی : پگاه مقیمی‌اسکویی (مدیر هنری، طراح جلد) ـ محبوبه آقاحسینی (صفحه‌آرا) ـ آزاده فروغی (عکاس) ـ سیدمرتضی میرمجیدی، میلاد شاه‌حسینی، سیدعلی هدایتی (رسام فنی)
نشانی سازمان : تهران : خیابان ایرانشهر شمالی ـ ساختمان شمارهٔ ۴ آموزش و پرورش (شهیدموسوی)
تلفن : ۹ـ۸۸۸۳۱۱۶۱ ، دورنگار : ۸۸۳۰۹۲۶۶، کدپستی : ۱۵۸۴۷۴۷۳۵۹
وب‌گاه : www.chap.sch.ir و www.irtextbook.ir
ناشر : شرکت چاپ و نشر کتاب‌های درسی ایران : تهران ـ کیلومتر ۱۷ جادهٔ مخصوص کرج ـ خیابان ۶۱ (داروپخش)
تلفن : ۵ـ۴۴۹۸۵۱۶۱، دورنگار : ۴۴۹۸۵۱۶۰، صندوق پستی : ۱۳۹ـ ۳۷۵۱۵
چاپخانه : شرکت چاپ و نشر کتاب‌های درسی ایران «سهامی خاص»
سال انتشار و نوبت چاپ : چاپ چهارم ۱۳۹۹

کلیه حقوق مادی و معنوی این کتاب متعلق به سازمان پژوهش و برنامه‌ریزی آموزشی وزارت آموزش و پرورش است و هرگونه استفاده از کتاب و اجزای آن به‌صورت چاپی و الکترونیکی و ارائه در پایگاه‌های مجازی، نمایش، اقتباس، تلخیص، تبدیل، ترجمه، عکس‌برداری، نقاشی، تهیه فیلم و تکثیر به هر شکل و نوع بدون کسب مجوز از این سازمان ممنوع است و متخلفان تحت پیگرد قانونی قرار می‌گیرند.

شابک ۹-۰۵-۲۳۲۰-۹۶۴-۹۷۸ ISBN 978-964-05-2320-9

CarGeek.Live

CarGeek.Live

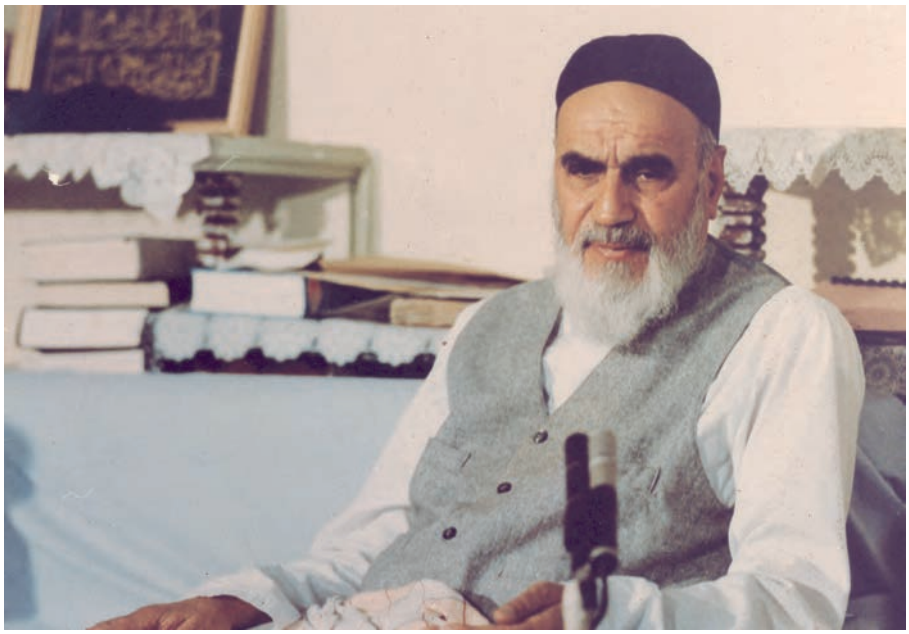

شما عزیزان کوشش کنید که از این وابستگی بیرون آیید و احتیاجات کشور خودتان را برآورده سازید، از نیروی انسانی ایمانی خودتان غافل نباشید و از اتکّای به اجانب بپرهیزید.

امام خمینی «قُدِّسَ سِرُّهُ»

CarGeek.Live

CarGeek.Live

همکاران محترم و دانش‌آموزان عزیز :

پیشنهادات و نظرات خود را دربارهٔ محتوای این کتاب بـه نشانی تهران ـ صندوق پستی شمارهٔ ۴۸۷۴/۱۵ دفتر تألیف کتاب‌های درسی فنی‌وحرفه‌ای و کاردانش، ارسال فرمایند.

پیام‌نگار (ایمیل) info@tvoccd.sch.ir

وب‌گاه (وب‌سایت) www.tvoccd.sch.ir

CarGeek.Live

CarGeek.Live

مقدمه‌ای بر چگونگی برنامه‌ریزی کتاب‌های پودمانی

برنامه‌ریزی تألیف «پودمان‌های مهارت» یا «کتاب‌های تخصصی شاخه کاردانش» بر مبنای استانداردهای «مجموعه برنامه‌های درسی رشته‌های مهارتی شاخه کاردانش، مجموعه هشتم» صورت گرفته است. بر این اساس ابتدا توانایی‌های هم‌خانواده (Harmonic Power) مورد مطالعه و بررسی قرار گرفته است. سپس مجموعه مهارت‌های هم‌خانواده به‌صورت واحدهای کار تحت عنوان (Unit) دسته‌بندی می‌شوند. در نهایت واحدهای کار هم‌خانواده با هم مجدداً دسته‌بندی شده و پودمان مهارتی (Module) را شکل می‌دهند.

دسته‌بندی «توانایی‌ها» و «واحدهای کار» توسط کمیسیون‌های تخصصی با یک نگرش علمی انجام شده است به گونه‌ای که یک سیستم پویا بر برنامه‌ریزی و تألیف پودمان‌های مهارت نظارت دائمی دارد.

با روش مذکور یک «پودمان» به عنوان کتاب درسی مورد تأیید وزارت آموزش و پرورش در «شاخه کاردانش» چاپ‌سپاری می‌شود.

به‌طور کلی هر استاندارد مهارت به تعدادی پودمان مهارت (M۱ و M۲ و ...) و هر پودمان نیز به تعدادی واحد کار (U۱ و U۲ و ...) و هر واحد کار نیز به تعدادی توانایی (P۱ و P۲ و ...) تقسیم می‌شوند. به‌طوری که هنرجویان در پایان آموزش واحدهای کار (مجموع توانایی‌های استاندارد مربوطه) و کلیه پودمان‌های هر استاندارد، تسلط و مهارت کافی در بخش نظری و عملی را به گونه‌ای کسب خواهند نمود که آمادگی کامل را برای شرکت در آزمون جامع نهایی جهت دریافت گواهینامه مهارت به دست آورند.

بدیهی است هنرآموزان و هنرجویان ارجمند شاخه کاردانش و کلیه عزیزانی که در امر توسعه آموزش‌های مهارتی فعالیت دارند، می‌توانند ما را در غنای کیفی پودمان‌ها که برای توسعه آموزش‌های مهارتی تدوین شده است رهنمون و یاور باشند.

سازمان پژوهش و برنامه‌ریزی آموزشی
دفتر تألیف کتاب‌های درسی
فنی‌وحرفه‌ای و کاردانش

CarGeek.Live

CarGeek.Live

توصیه‌هایی به هنرجویان

الف) توصیه‌های کلی

۱. پیش از ورود به کارگاه دست‌هایتان را با آب و صابون بشویید.

۲. روپوش مخصوص کارگاه را بپوشید. روپوش بهتر است به رنگ روشن و البته تمیز باشد.

۳. کفش‌هایتان را تمیز کنید. اگر از کفش مخصوص کارگاه استفاده می‌کنید آن را نیز تمیز نگه‌دارید.

۴. در شروع کار میز نقشه‌کشی را کاملاً تمیز کنید.

۵. وسایلی از قبیل گونیا، خط‌کش تی، و مانند آن باید کاملاً تمیز باشند هر زمان‌که لازم شد آن‌ها را به روش مناسب تمیز کنید.

۶. برس مویی برای پاک کردن نقشه پس از پاک کردن با پاک‌کن در اختیار داشته باشید هرازچندگاهی برس را بشویید تا تمیز باشد.

۷. کاغذ را با نوارچسب روی میز نقشه‌کشی یا تخته رسم بچسبانید و قیچی کوچکی برای بریدن نوارچسب در اختیار داشته باشید.

۸. هنگام کار باید دستتان خشک باشد، هرگاه دستتان عرق کرد آن را با دستمال خشک کنید و یک برگ سفید اضافی زیر دستتان بگذارید تا نقشه کثیف نشود.

۹. هر خطی را فقط با یک حرکت در جهت توصیه‌شده بکشید.

۱۰. پس از کشیدن هر خط نقشه را با برس مویی تمیز کنید.

۱۱. پس از اتمام کار میز را به حالت اولیه برگردانید، چسب‌ها را جدا کنید و در سطل زباله بریزید، و میز را تمیز کنید.

۱۲. همه ابزار و وسایل نقشه‌کشی را سر جای خود و به‌صورت مرتب قرار دهید.

۱۳. نقشه‌ها و ابزارها را در برابر عوامل فیزیکی مانند گرما و نور بیش از حد، حفاظت کنید.

۱۴. اگر ناگزیر به استفاده از عینک طبی هستید، حتماً با عینک کار کنید.

۱۵. برای حمل‌ونقل ابزار از کیف مخصوص استفاده کنید.

۱۶. برای خرید ابزار و وسایل و برای اطمینان از کارایی آن‌ها با افراد متخصص به‌ویژه هنرآموز محترم مشورت کنید.

CarGeek.Live

CarGeek.Live

ب) توصیه‌های آموزشی

۱. ورود و خروج به کلاس یا کارگاه آموزشی با اجازه‌ی هنرآموز محترم باشد.

۲. پس از به‌انجام رساندن هر دستورکار آن را برای تأیید و ارزشیابی در اختیار هنرآموز محترم قرار دهید.

۳. در حل تمرین‌ها با هنرآموز محترم خود در تعامل باشید. مشارکت و همکاری همکلاسی‌هایتان با هم‌کلاسی‌ها نیز مؤثر است.

۴. در صورت غیبت در یک جلسه مطالب و تمرین‌های آن جلسه را مطالعه و انجام دهید.

۵. همه‌ی نقشه‌هایی که در طول دوره ترسیم می‌کنید در محل مناسبی بایگانی کنید تا بتوانید بعدها با دسترسی آسان به آن‌ها مراجعه کنید.

۶. تمرین‌ها را، بی‌آنکه خود را تحت فشاری روانی قرار دهید، بکوشید تا آنجا که می‌توانید حل کنید ولی حتماً نواقص و اشکالات آن را بعداً به کمک هنرآموز محترم برطرف کنید.

CarGeek.Live

CarGeek.Live

فهرست

عنوان	صفحه
واحدکاراول: به‌کارگیری ابزارهای نقشه‌کشی	۱
توانایی ترسیم نما از روی مدل و قطعه‌ی صنعتی	۲
توانایی به‌کارگیری ابزارهای نقشه‌کشی(۱)	۲۱
توانایی آماده سازی کاغذ استاندارد و به‌کارگیری خطوط استاندارد در ترسیم نقشه	۳۶
توانایی به کارگیری ابزارهای نقشه‌کشی(۲)	٤۸
توانایی انجام ترسیم‌های هندسی	۷۲
توانایی ترسیم احجام هندسی	۹۲
واحدکار دوم: رسم نما و اندازه‌گذاری	۱۰۸
توانایی رسم نما	۱۰۹
توانایی ترسیم تصویر مجسم ایزومتریک	۱۳٤
توانایی خواندن نقشه‌های ساده‌ی مکانیکی	۱۵۵
توانایی اندازه‌گذاری	۱۸٤
واحدکار سوم : ترسیم برش	۲۰۰
توانایی ترسیم برش‌های ساده	۲۰۱

CarGeek.Live

CarGeek.Live

واحدکاراول: به‌کارگیری ابزارهای نقشه‌کشی

◄ **هدف کلی: به کارگیری ابزار نقشه‌کشی در ترسیم نقشه**

عنوان توانایی	زمان		
	نظری	عملی	جمع
ترسیم نما از روی مدل و قطعه‌ی صنعتی	۱/۵	۱	۲/۵
به‌کارگیری ابزارهای نقشه‌کشی(۱)	۱	۱	۲
آماده سازی کاغذ استاندارد و به‌کارگیری خطوط استاندارد در ترسیم نقشه	۱	۱	۲
به‌کارگیری ابزارهای نقشه‌کشی(۲)	۳	۵	۸
توانایی انجام ترسیم‌های هندسی	۳	۵	۸
توانایی ترسیم احجام هندسی	۱/۵	۳	۴/۵

CarGeek.Live

CarGeek.Live

توانایی ترسیم نما از روی مدل و قطعه‌ی صنعتی

مقدمه، رسم فنی

◄ **پس از آموزش این توانایی، از فراگیر انتظار می‌رود:**

- رسم فنی و کاربرد آن را در صنعت توضیح دهد.
- کاربردهای رسم فنی را توصیف کند.
- رسم فنی را تعریف کند.
- نقشه‌های رشته‌های مختلف را تشخیص دهد.
- نمونه‌ای از نقشه‌های مختلف را با دست آزاد ترسیم کند.

ساعات آموزش		
نظری	عملی	جمع
۱/۵	۱	۲/۵

CarGeek.Live

CarGeek.Live

پیش آزمون

۱. آیا می‌توانید بگویید که چیزهایی مانند میز، خودرو، ساختمان، و... چگونه ساخته می‌شود؟

۲. آیا این چیزها حاصل کار عملی کارگران است یا منشأ دیگری هم دارد؟

۳. چگونه می‌توانید شکل دقیق و جزئیات یک میز را برای یک نجار توضیح دهید؟

۴. آیا فقط با توضیح می‌توان شکل دقیق یک چیز (مانند گیره) را به کسی شناساند؟

۵. آیا چیزی درباره‌ی نقشه می‌دانید؟ درباره‌ی رسم فنی چطور؟

۶. به نظر شما می‌توان نقشه را تعریف کرد؟

۷. آیا بین نقشه و نقاشی فرقی هست؟چگونه؟

۸.

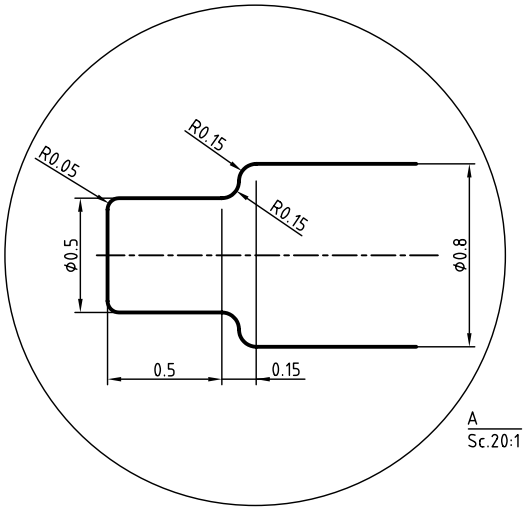

آیا می‌توانید با دست آزاد، خط کاملاً راستی بکشید؟

۹. آیا مطلبی درباره‌ی استاندارد (دستورهایی برای ایجاد هماهنگی) شنیده‌اید؟

۱۰. آیا فکر نمی‌کنید که منظور از استاندارد، نوعی مقررات است؟

CarGeek.Live

CarGeek.Live

مقدمه

زبان وسیله‌ای اســـت برای ایجاد ارتباط بین انسان‌ها. مردم هر منطقه، با زبانی ویژه، می‌توانند نیازهای روزانه‌ی خود را برآورده سازند و مفاهیم گوناگون را با یکدیگر در میان بگذارند. به همین ترتیب، بیان مفاهیم صنعتی نیز به زبان خاصی نیاز دارد. این زبان را **رسم فنی** می‌گویند.

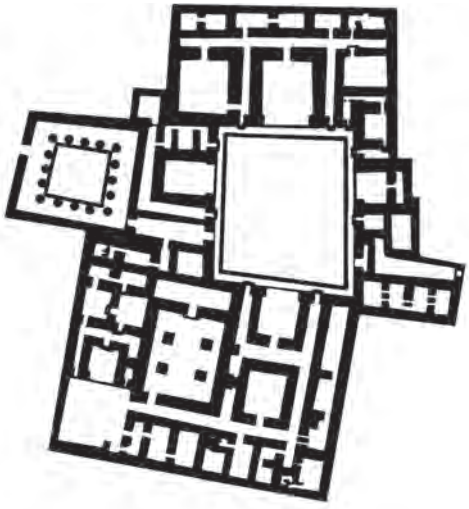

از زمان‌های گذشـــته تاکنون، رســـم فنی نقش انتقال ایده‌هـــا و طرح‌هـــای صنعتی را در زمینه‌هـــای گوناگون بر عهده داشته است. نقشـــه‌های بسیار قدیمی مربوط به ساختمان‌ها، راه‌ها و سرزمین‌هاست.

کاخ پارتی، ۱۸۰۰ سال پیش

نقشه‌ها، با رشد کارهای دســـتی و فنی به محدوده‌ی صنعت نیز وارد شـــدند. نقشـــه‌های قدیمی اغلب بدون رعایت نکته‌های استاندارد ترسیم می‌شدند، زیرا کاربردی محلی داشتند. با گسترش ارتباط میان مردمان گوناگون و سرزمین‌های مختلف، نیاز به بیان و شرح ایده‌ها روزافزون شـــد. در قرن‌های اخیر، نقشه‌های فنی و صنعتی بسیاری ترسیم شده است. این نقشه‌ها در بسیاری از موارد، چیزی بین نقاشی و نقشه هستند.

با ابداع زبان ویژه‌ی این کار، یعنی «هندسه‌ی ترسیمی»[1]، به‌کوشش دانشـــمندی به‌نام گاســـپارد مونژ[2]، نقشه وارد مرحله‌ی عملی خود شد.

امروز آن‌چه به نام رســـم فنی یا نقشـــه بـــه کار گرفته می‌شـــود دارای قواعد و قوانین دقیق جهانی اســـت. این اصول و قواعد را استاندارد می‌نامند که مؤسسه‌های بزرگ آن را تدوین می‌کنند. بزرگ‌ترین سازمان استاندارد جهانی برای تدوین اصول نقشه‌کشی، سازمان جهانی آی. اِس. اُ (ISO) است که برای سادگی به آن «ایزو» می‌گویند.

این ســـازمان در زمینه‌های مختلف فنی، از جمله رسم فنی، دستوراتی را تدوین و ابلاغ می‌کند. در ایران (که عضو ایزو است)، این اصول و قواعد رعایت می‌شود. پس، رسم فنی نقشه‌ای است که طبق قواعد ترسیم می‌شود.

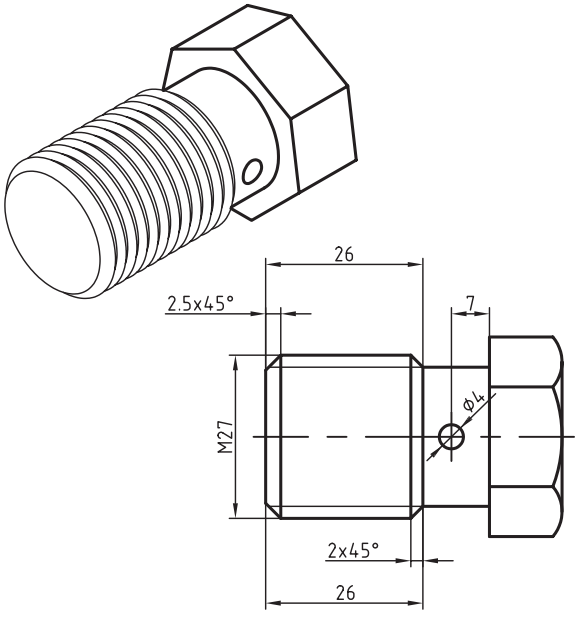

برای ترسیم نقشه از ابزار استفاده می‌کنند. این ابزارها ممکن اســـت خط‌کش، گونیـــا، مداد یا رایانه باشـــد. به نمونه‌ای از رسم فنی توجه کنید.

نقشه‌ی سه‌بعدی و دوبعدی برای ساخت پیچ

1. Descriptive Geometry
2. Gaspard Monge

CarGeek.Live

CarGeek.Live

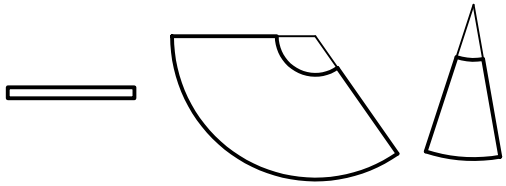

از این نقشه برای ساخت یک پیچ ویژه استفاده می‌شود. نقشـــه را طراح عرضه می‌کند. سازنده، با نگاه کردن به آن و با بررســـی دقیق و البته با تهیه‌ی مقدمات کار، شروع به ســـاخت آن می‌کند. برای نمونه، او باید روی ورق طرحی را ترسیم کند که پس از بریدن و تا زدن‌ها و خم‌های لازم، به شکل مورد نظر برسد.

تکه‌های لازم برای ساخت یک قیف

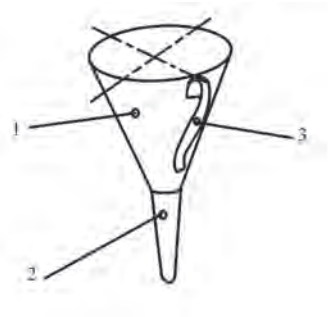

آن‌گاه، با ابزاری که خود مناسب می‌داند، مانند چسب، لحیـــم، جوش، و... کار را تمـــام می‌کند. او می‌تواند بعداً کار ساخته‌شده را رنگ کند.

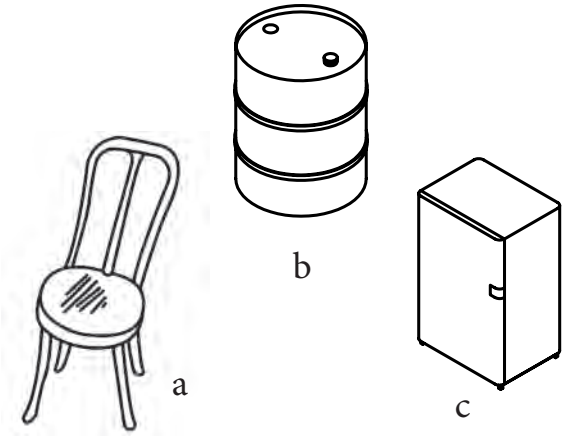

با نگاهی به اطراف خود متوجه می‌شوید که انسان امروز، چقدر نیازمند ساخت‌وســـاز است. او برای ایجاد همه‌ی این کارها، نیاز به نقشه دارد. ساختمان، راه، پل، یخچال، خودرو، لباس، تلویزیون،... از بی‌شمار مصنوعاتی هستند که هرکدام نیاز به طراح و نقشه‌کش (و ترسیم نقشه) دارد.

a ـ صندلی، b ـ بشکه، c ـ یخچال

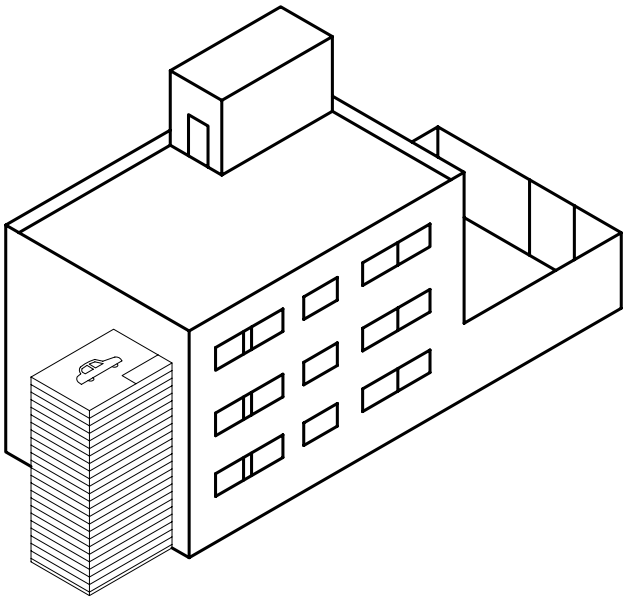

توجه کنید! اگر برگه‌های نقشـــه‌ی ساخت یک خودرو را روی هم بگذارید و به‌ازای هر پنجاه برگ نقشه‌ی بزرگ، یـــک ســـانتی‌متر در نظر بگیریـــد، نقشـــه‌ها بلندتر از یک ساختمان سه‌طبقه خواهد شد.

مقایسه‌ی ضخامت برگه‌های نقشه با یک ساختمان

CarGeek.Live

CarGeek.Live

شناخت رسم فنی

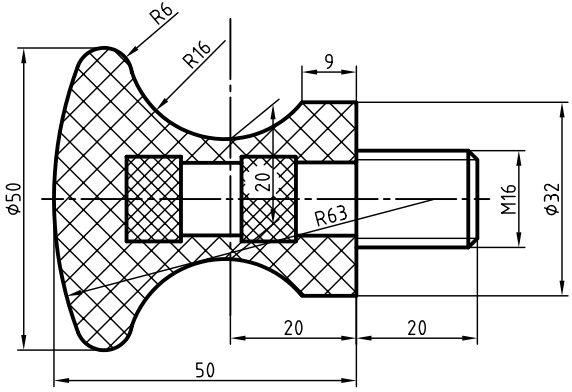

رسم فنی در حقیقت نقشه‌ای است که برای ساخت قطعه‌ای جدید یا تکرار ساخت قطعات موجود، ترسیم می‌شود. دانستیم که برای کشیدن رسم فنی باید از وسایل مناسب استفاده کنیم. نمونه‌ی زیر را ببینید.

دستگیره، پلاستیک و فولاد

این، نقشه‌ی ساخت یک «دستگیره» است. پیداست، کسی که آن را می‌سازد، باید با این زبان آشنا باشد؛ یعنی از روی این نقشه تمام جزئیات را درک کند. در این شکل‌ها، هم نماهای دوبعدی و هم نمای سه‌بعدی، که شبیه عکس است، می‌توانند وجود داشته باشند و البته یک صنعتگر از روی همین نماهای دوبعدی هم می‌تواند درک سه‌بعدی داشته باشد. به هرحال، این نقشه می‌تواند پیچیده‌تر هم باشد. به نمونه‌ای توجه کنید.

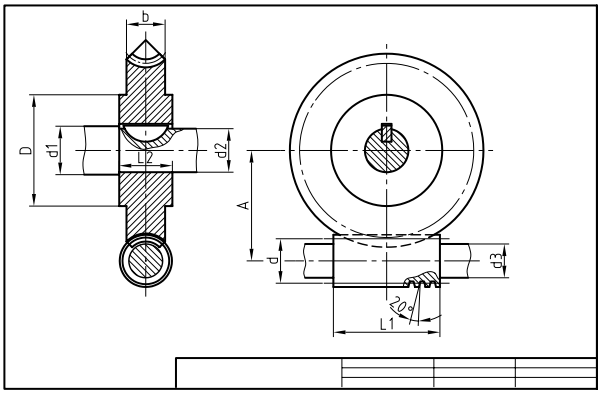

پیچ و چرخ حلزون

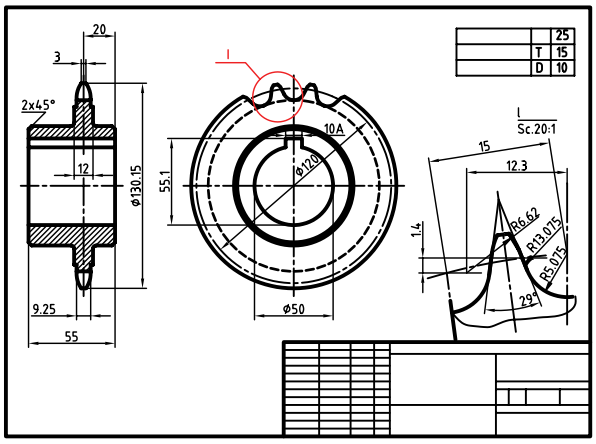

در این نقشه، حالت سه‌بعدی نداریم، نقشه مربوط به یک «پیچ و چرخ حلزون» است. پیچیدگی و سنگین‌تر شدن نقشه، پایان ندارد؛ بلکه همه چیز بستگی به جزئیات قطعه و درخواست طراحان دارد. نمونه‌ی دیگری را ببینید.

چرخ زنجیر فولادی

موضوع دیگر آن است که چنین نقشه‌هایی (از ساده‌ترین آن‌ها تا پیچیده و مشکل)، بدون استثنا، باید با وسیله و ابزار کشیده شود. این ابزار می‌تواند خیلی ساده باشد، مانند گونیا، یا خیلی پیچیده، مانند رایانه. در هرحال، ثابت شده است که ما با دست آزاد، نمی‌توانیم خط راست (با اندازه‌ی معین) یا فرم و منحنی دقیق ترسیم کنیم. از این‌رو، **یک ویژگی رسم فنی، نیازمند بودن آن به ابزار است**. بنابراین، استفاده از کلمه‌ی فنی به دو جهت است: نخست چیزی که به هنر و صنعت و ساخت مربوط است و دیگر ترسیمی دقیق که کشیدن آن نیاز به وسایل دارد. به گفته‌ای کوتاه، همه‌ی ساخت‌وسازهای امروزی بر اساس رسم فنی (نقشه) انجام می‌شود، به‌گونه‌ای که اگر نقشه حذف شود، صنعت کنونی از بین خواهد رفت[1].

۱. به همین ترتیب زمینه‌های دیگر از قبیل دریانوردی، هواپیمایی، ساختمان را هم تحت تأثیر قرار می‌دهد.

CarGeek.Live

CarGeek.Live

تعریف[1] رسم فنی

رسم فنی یا نقشه را می‌توان خیلی ساده تعریف کرد.(**رسم فنی طرحی است که با استفاده از ابزار و با ایده‌های معین کشیده می‌شود**). پس، رسم فنی نقشه‌ای است که به منظوری مشخص و معین طراحی و کشیده می‌شود. برای نمونه، اگر منظور طرح‌کننده (طراح)، ساختن یک آچار با شرایطی خاص است، باید طرح خود را با دقت کامل و با جزئیات، روی کاغذ بکشد (ترسیم کند) تا سازنده به‌خوبی از دیدگاه‌های او آگاه شود[2]. به این ترتیب، می‌توان گفت: **رسم فنی زبان صنعت است، زبانی توانا و گویا.**

در رسم فنی جمله‌ای معروف است که از هنر نقاشی گرفته شده است:

«یک نقشه بیشتر از هزاران کلمه صحبت می‌کند.»

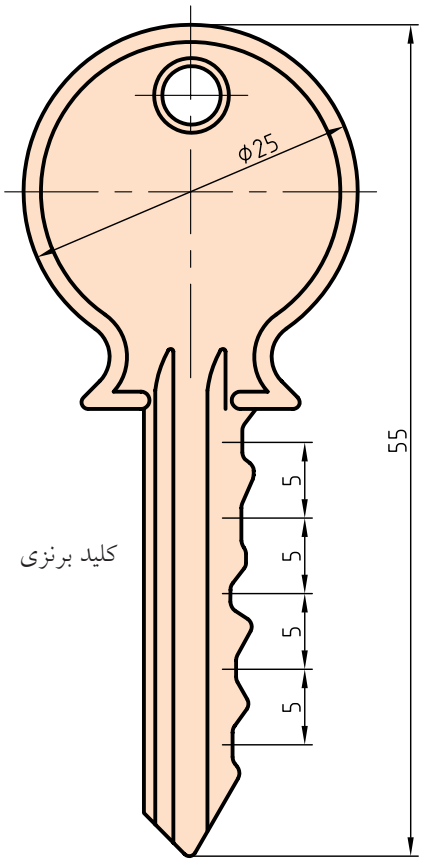

به عبارت دیگر، می‌توان گفت که صنعتگران به زبان نقشه با یکدیگر سخن می‌گویند. به شکل توجه کنید.

با نگاه کردن به آن خیلی سریع متوجه شکل ساختمانی قطعه می‌شوید.

فکر می‌کنید با چند کلمه بتوانید آن‌را برای یک سازنده تشریح کنید، به گونه‌ای که بدون دیدن شکل داده‌شده، به درستی، آن را درک کند؟ مسلماً کلمات توانایی توصیف آن را نخواهد داشت. همان‌طور که نمی‌توانید چهره‌ی دقیق یک نفر را با شرح دادن در نظر کسی مجسم کنید.

موارد استفاده از رسم فنی

موارد استفاده از رسم فنی و نقشه را می‌توان در دو بخش بررسی کرد.

- **از دیدگاه رشته‌های فنی، نقشه‌های تخصصی آن‌ها یا موارد استفاده.**
- **از نظر چگونگی ارائه‌ی نقشه‌ها یعنی چگونگی ترسیم آن‌ها .**

می‌توان اضافه کرد که امروزه استفاده از نقشه در تمام زمینه‌های صنعتی، از ساختمان، برق، تأسیسات، الکترونیک، صنایع نظامی، ریخته‌گری، تولید، جوش و ... گرفته تا پارچه‌بافی، صنایع‌دستی، رنگرزی، شیشه‌سازی و... را شامل می‌شود. ظریف‌ترین تولیدات صنعتی، آنجا که قطعات آن‌قدر کوچک‌اند که به زحمت آن‌ها را می‌بینید یا به کمک میکروسکوپ باید آن‌ها را ببینید، تا عظیم‌ترین سازه‌های ساختمانی، دریایی، و... همه و همه نیازمند نقشه‌اند. پس، به درستی نمی‌توان حدود نقشه‌هایی را که در یک روز در جهان ترسیم می‌شود تخمین زد.

۱.تعریف یعنی شناسانیدن، آگاهانیدن، شناساندن چیزی یا مفهومی که برای ما شاید ناآشنا یا غیر دقیق است.

۲. می‌دانید که امروزه، به ویژه در کارهای بزرگ، هرکسی آنچه را که فکر می‌کند، نمی‌سازد. بلکه گروهی هستند که طراحی می‌کنند و گروه‌های بسیاری هستند که می‌سازند (برخلاف کارگاه‌های کوچک که اغلب دیده‌اید).

CarGeek.Live

CarGeek.Live

نمونه‌های کاربردی نقشه

اکنون می‌توانید به نمونه‌هایی کاربردی از نقشه در برخی رشته‌های صنعتی توجه کنید.

ساختمان: نقشه‌های ساختمانی، قدیمی‌ترین (یا یکی از قدیمی‌ترین) نقشه‌هایی است که بشر به‌دلیل نیاز به خانه و پناهگاه، اقدام به ترسیم آن کرده است و هم‌اکنون نیز اعتبار کامل خود را دارد.

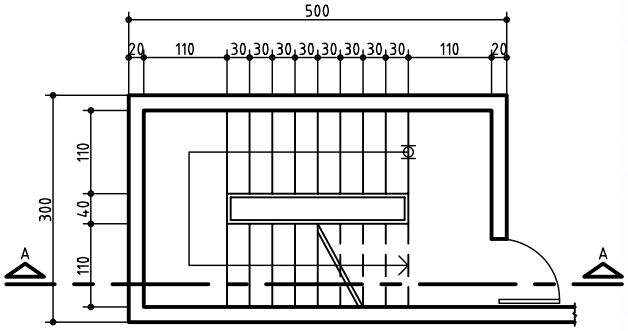

یک نقشه‌ی ساختمانی به نام پلان

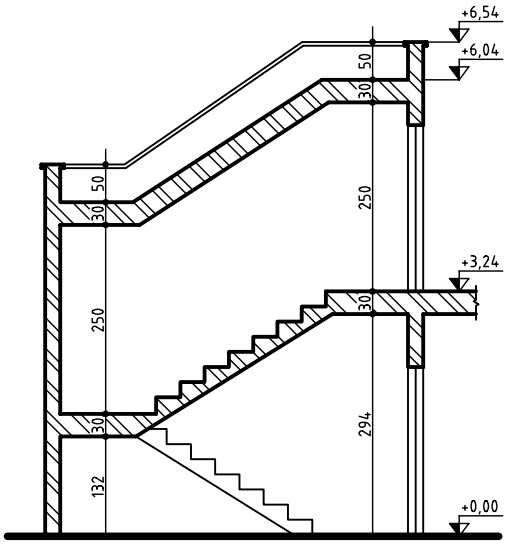

نقشه‌ی اصلی در این رشته، پلان نام دارد که در حقیقت چگونگی تقسیم‌بندی زمین برای ساخت را معرفی می‌کند.

نمای عمودی در ساختمان به نام برش

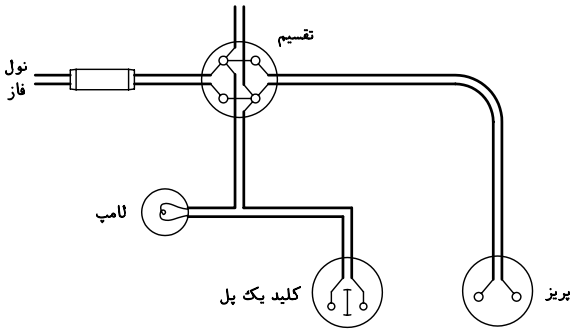

برق: سازه‌های برقی هم به یاری نقشه به وجود می‌آید. در این رشته هم با رشد صنایع و تأسیسات برقی، بر حجم نقشه‌های مورد نیاز اضافه می‌شود. به نمونه‌ای از نقشه‌ی برق نگاه کنید.

سیم‌کشی شامل لامپ و پریز

این نقشه معرف بخشی از سیم‌کشی برق ساختمان مسکونی است.

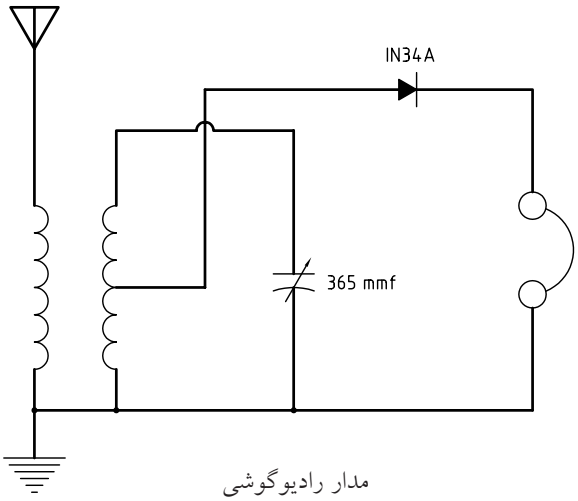

الکترونیک: پیشتازترین صنایع امروزی، که هر لحظه‌ی آن همراه با تغییرات شگرف است، هم نیازمند نقشه است. به نمونه‌ای از نقشه‌های رایج در صنعت الکترونیک توجه کنید.

مدار رادیوگوشی

CarGeek.Live

CarGeek.Live

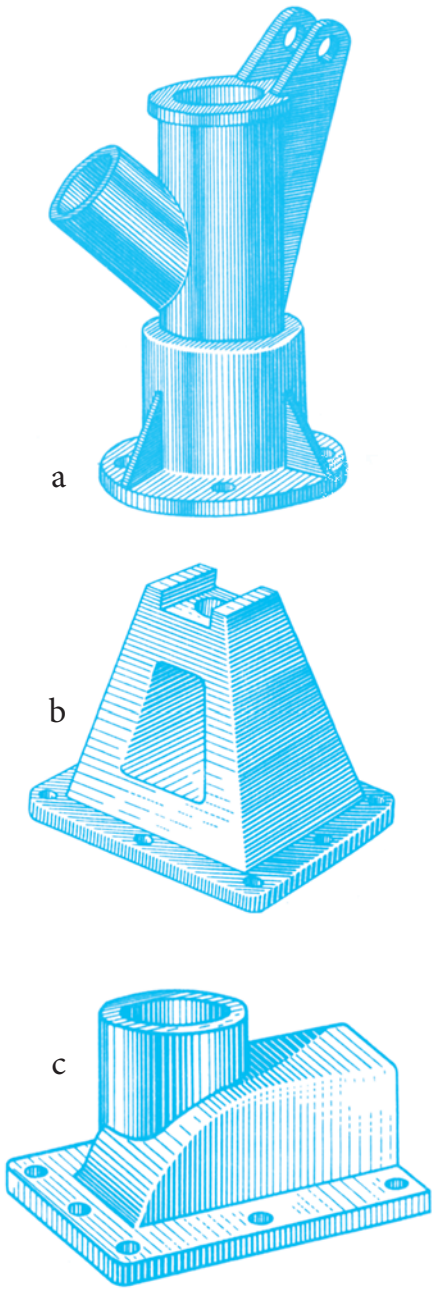

ریخته‌گری: صنعت عظیمی است که در آن با ذوب کردن و ریختن فلزات در قالب، قطعه تولید می‌شود. بدنه‌ها، محفظه‌ها و بسیاری از قطعات را با این روش می‌سازند. این قطعات معمولاً شکل‌های پیچیده دارند که ساخت آن‌ها با روش‌های معمولی ناممکن است یا مقرون به‌صرفه نیست. به نمونه‌های زیر توجه کنید.

a ـ بدنه، b ـ پایه، c ـ درپوش همه از چدن

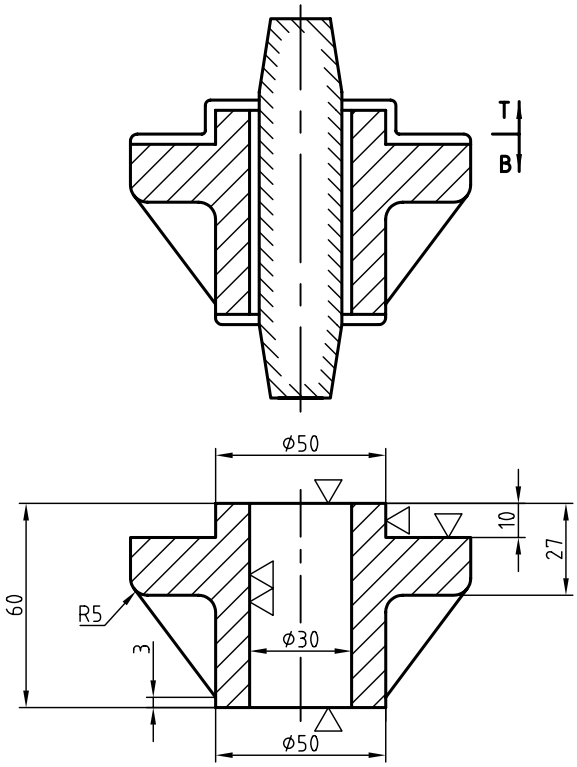

برای ساخت هر کدام از آن‌ها نیاز به قطعه‌ای به نام مدل داریم. در شکل نقشه‌ی یک مدل را می‌بینید.

بدنه‌ی چدنی و نقشه‌ی مدل آن

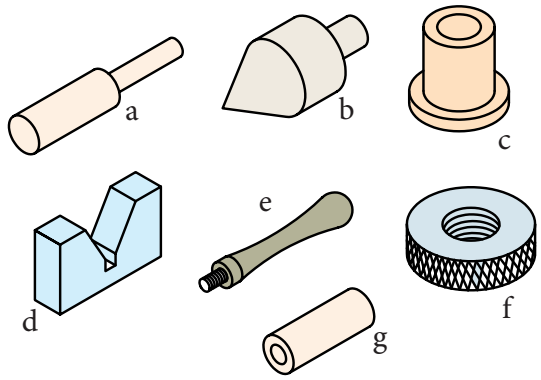

تولید: در این صنعت، معمولاً ساخت با روش براده‌برداری امکان‌پذیر است. برای این منظور، از دستگاه‌های مختلفی مانند ماشین‌های تراش قطعه‌ساز یا سری‌ساز، و... در شکل‌ها و توانایی‌های گوناگون استفاده می‌شود. نمونه‌هایی از قطعات ساخته‌شده با این روش را در شکل می‌بینید.

تولید قطعه با براده‌برداری، a ـ لولا، b ـ شاقول، c ـ بوش، d ـ منشور، e ـ دستگیره، f ـ مهره آجدار g ـ لولا

CarGeek.Live

CarGeek.Live

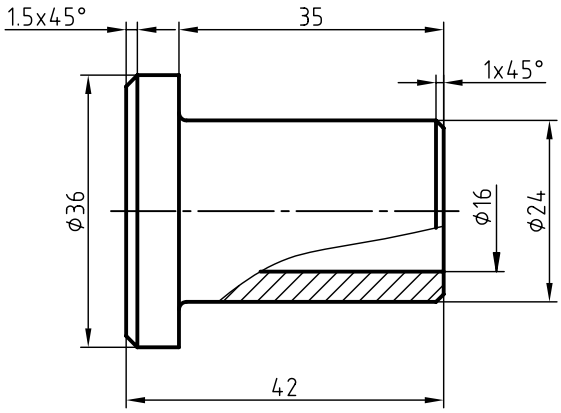

نقشه‌ی زیر مربوط به یکی از همان قطعات است.

بوش برنزی

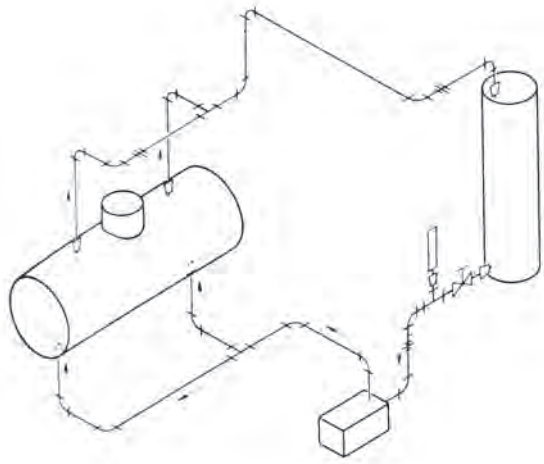

تأسیسات: معمولاً آنچه را که در یک ساختمان برای افزایش امکانات زندگی اضافه می‌شود، **تأسیسات** می‌گویند. لوله‌کشی آب،گاز، برق، تهویه و... از آن جمله است. در شکل نمونه‌ای از نقشه‌های تأسیسات را می‌بینید.

مدار لوله‌کشی و مخزن‌های مربوط

صنایع فلزی: این صنعت معمولاً با ورق‌های فلزی و در نتیجه لوله‌ها، کانال‌ها و مخازن، کابینت‌ها و... سروکار دارد.

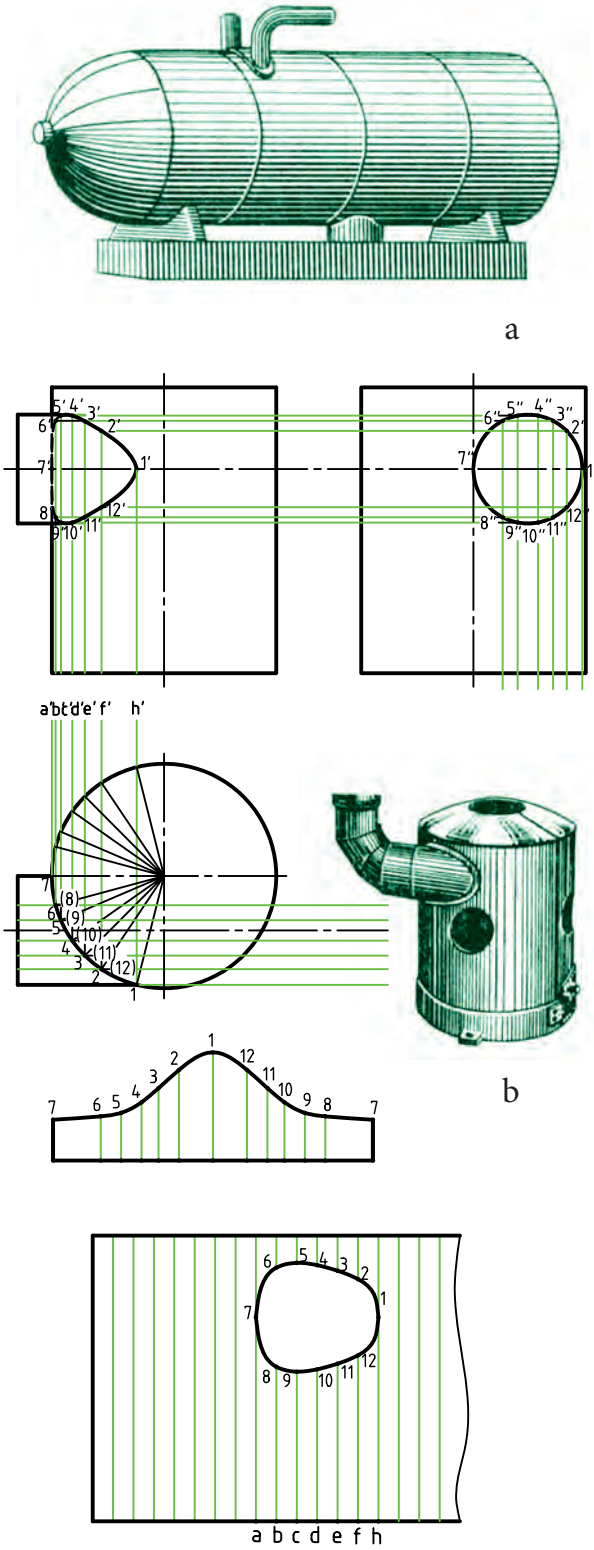

نمونه‌هایی از مصنوعات و نقشه‌ها را در شکل ببینید.

a ـ یک مخزن، b ـ یک بخاری و نقشه‌های آن

CarGeek.Live

CarGeek.Live

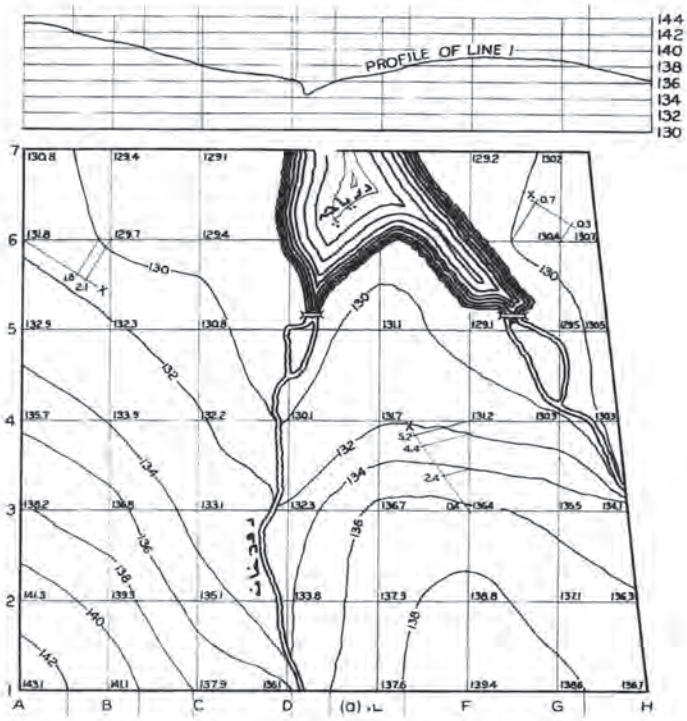

نقشه‌برداری: نمونه‌ای از ترسیم‌های این رشته که به آن «توپوگرافی» هم می‌گویند را در شکل می‌بینید.

دریاچه، رودخانه و بلندی‌های اطراف

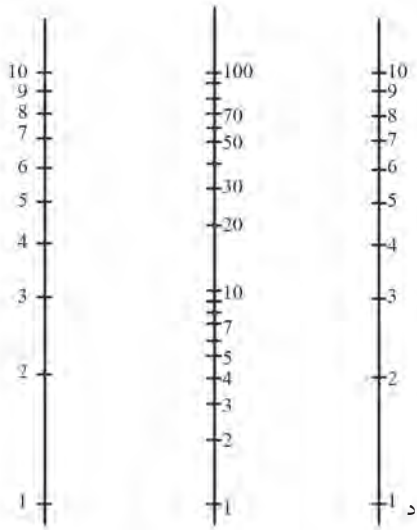

گرافیک صنعتی: به کمک نقشه می‌توان عملیات محاسباتی هم انجام داد؛ به این معنی که نقشه می‌تواند به جای فرمول به کار رود. در یک طرح ترسیمی به نام «نوموگرام» شما می‌توانید اطلاعات کسب کنید. به شکل توجه کنید.

نوموگرام ضرب اعداد

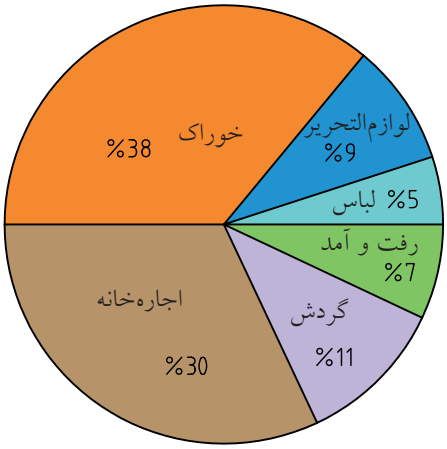

به کمک آن شما می‌توانید حاصل‌ضرب دو عدد را به‌دست آورید. همچنین در نمونه‌ای دیگر، شما یک نمودار به نام کلوچه‌ای را می‌بینید که چگونگی صرف پول ماهانه‌ی یک دانش‌آموز را نشان می‌دهد.

نمودار کلوچه‌ای، هزینه‌های ماهانه‌ی یک دانش‌آموز

CarGeek.Live

CarGeek.Live

همان‌طور که گفته‌شد، انواع نقشه را از دیدگاه دیگری هم می‌توان بررسی کرد. یک نقشه به گونه‌های متفاوتی قابل ترسیم است. به انواع نقشه توجه کنید.

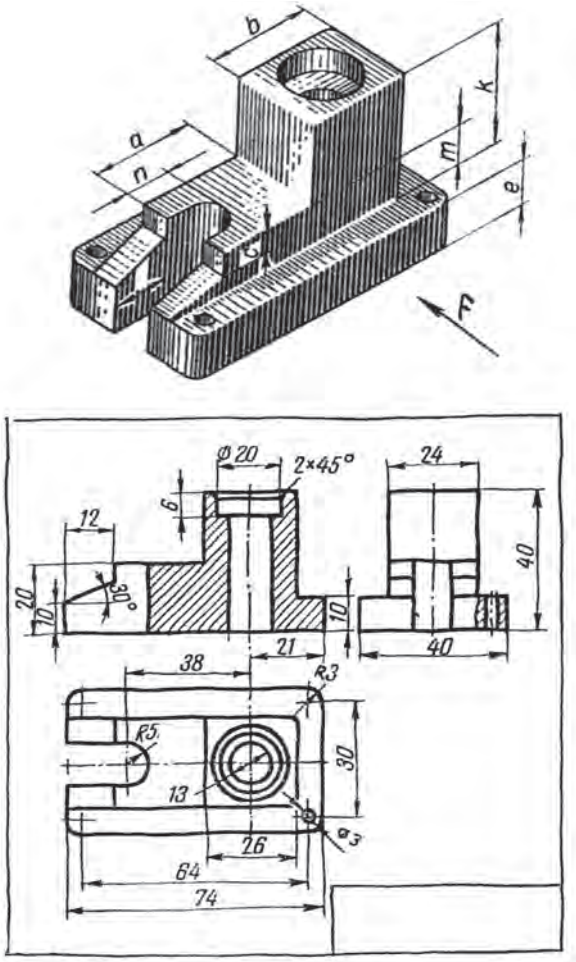

نقشه‌ی دستی: نقشه‌ای است که با دست آزاد (بدون ابزار) ترسیم می‌شود و معمولاً برای ترسیم آن از ابزار استفاده نمی‌شود.

نقشه‌های دستی از یک پایه‌ی پلاستیکی

این نقشه یا «اسکچ» که اندازه‌ها تقریباً در آن رعایت می‌شود، در نقشه‌برداری از قطعات صنعتی، بسیار متداول است.

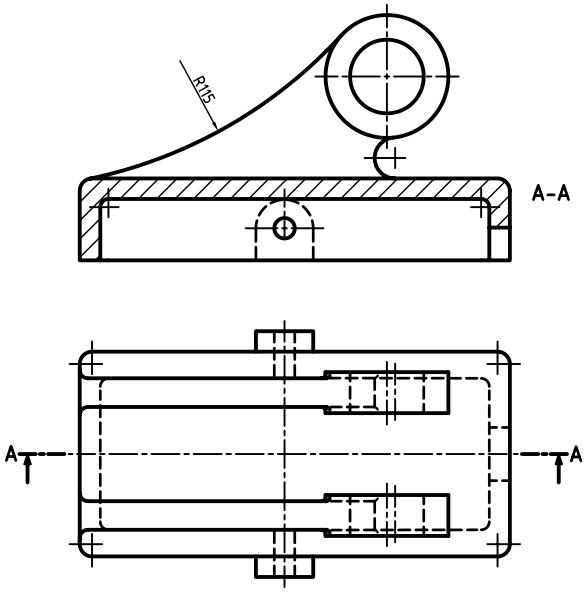

نقشه‌ی ساده: نقشه‌ای است که فقط به معرفی یک قطعه می‌پردازد.

پایه(یاتاقان) برنزی

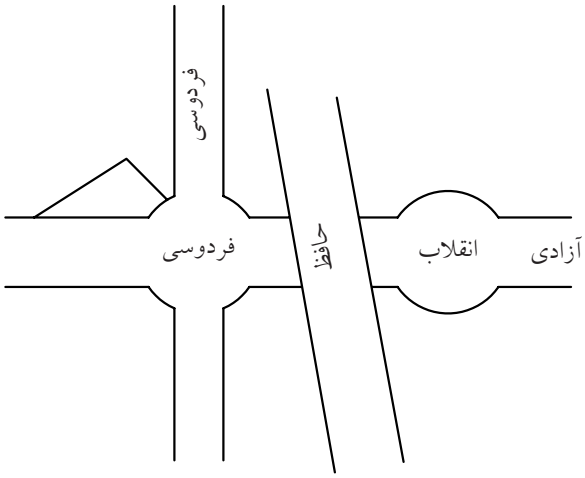

کروکی: نقشه‌ای است دستی (یا ترسیم‌شده با ابزار)، که ممکن است تناسب اندازه‌ها درآن رعایت نشود.

نقشه‌ی کروکی

CarGeek.Live

CarGeek.Live

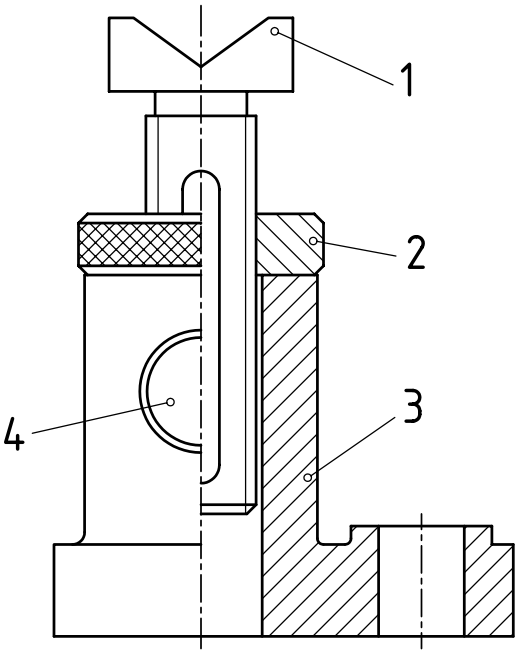

نقشه‌ی مرکب: در این نقشه، همه‌ی قطعات یک مجموعه ترسیم می‌شود. در شکل یک جک معرفی شده است.

جک کوچک رومیزی

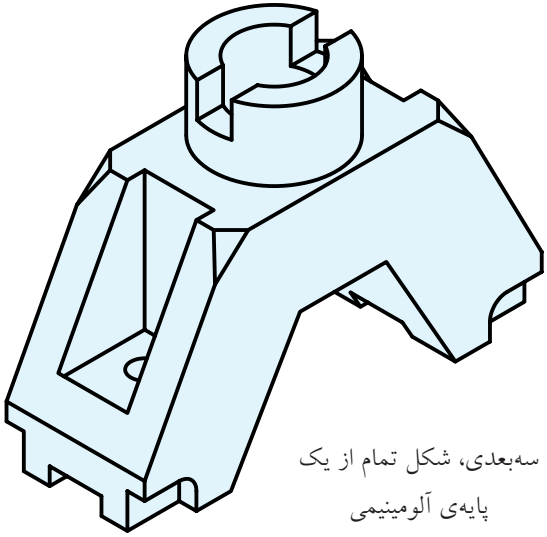

نقشه‌ی سه‌بعدی: تصویری است مجسم از یک قطعه یا یک مجموعه؛ تقریباً مانند عکسی که از آن گرفته شده باشد.

سه‌بعدی، شکل تمام از یک پایه‌ی آلومینیمی

این نقشه اطلاعات عمده‌ای درباره‌ی قطعه به ما می‌دهد، اما اطلاعات آن ممکن است دقیق و برای ساخت کافی نباشد.

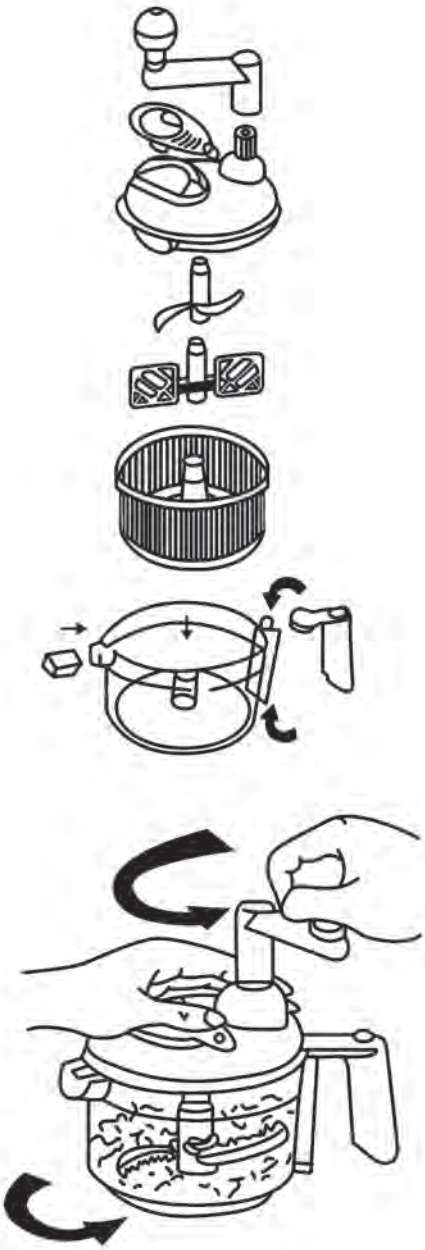

نقشه‌ی انفجاری: بیشتر نماینده‌ی اجزای بازشده‌ی یک مجموعه، به صورت سه‌بعدی است. از این نقشه به میزان وسیعی در برنامه‌ریزی‌ها، در تعمیرات، سرویس و مونتاژ (سوار کردن قطعات روی هم) استفاده می‌شود.

خردکن و اجزای آن

CarGeek.Live

CarGeek.Live

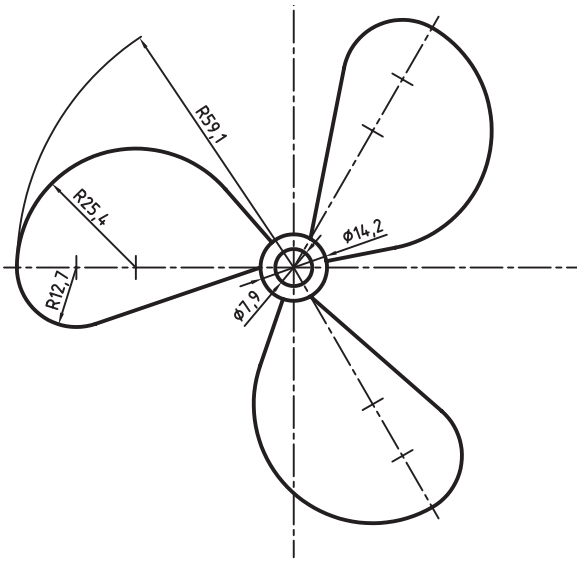

نقشه‌ی هندسی: نقشه‌ای است که برای ترسیم آن اطلاعات دقیق هندسی لازم است. به عبارت دیگر، برای ترسیم آن باید از اصول و قواعد هندسی اطلاع کافی داشت.

پروانه (مربوط به یک پنکه)

نقشـــه‌ی اختصاری: در این نقشه، نشانه‌ها، جای قطعات حقیقی را می‌گیرد. به این ترتیب، نقشـــه‌ها خیلی ساده‌تر می‌شود، برای استفاده از آن باید با این نشانه‌ها، آشنا بود. برخی از صنایع، بیشتر آن‌ها را به‌کار می‌برد.

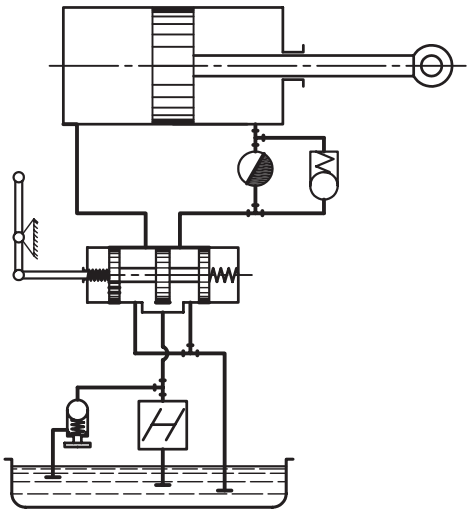

نقشه‌ی مدار هیدرولیکی

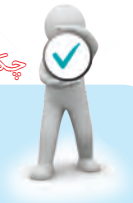

چکیده‌ی مطالب

۱. رسم فنی، نقش انتقال ایده‌ها و طرح‌های صنعتی را بر عهده دارد.

۲. هندسه‌ی ترسیمی، به همت، گاسپارد مونژ ابداع شده و اساس رسم فنی است.

۳. اصول و قواعد نقشه‌کشی به‌وسیله‌ی مؤسسه‌ی جهانی ایزو(ISO) تدوین می‌شود.

٤. از ویژگی‌های مهم رسم فنی، نیازمند بودن آن به ابزار است.

۵. رسم فنی طرحی است که با استفاده از ابزار و با ایده‌های معین کشیده می‌شود.

٦. نقشه‌ی دستی یا اسکچ، نقشه‌ای است که در آن تناسب اندازه‌ها، رعایت می‌شود.

۷. نقشه‌ی ساده، فقط به معرفی یک قطعه می‌پردازد.

۸. نقشه‌ی هندسی، نقشه‌ای است که برای ترسیم آن، نیاز به اطلاعات دقیق هندسی داریم.

CarGeek.Live

CarGeek.Live

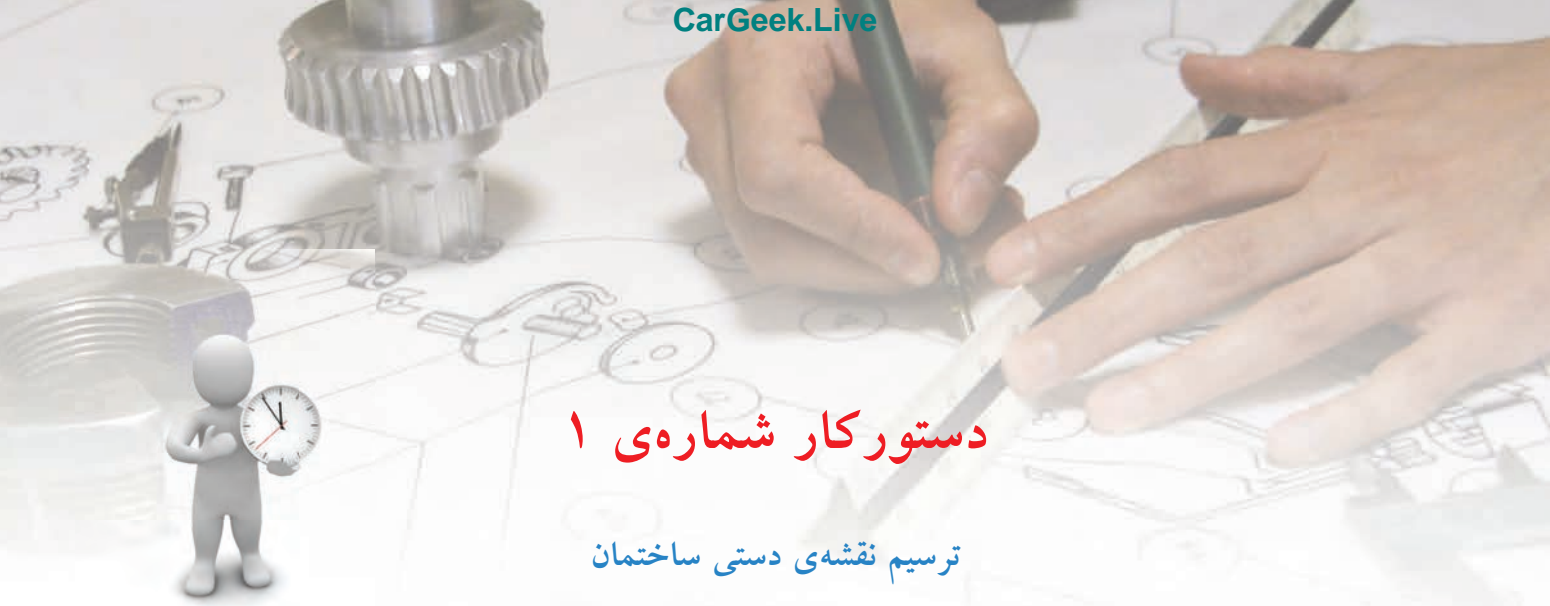

دستورکار شماره‌ی ۱

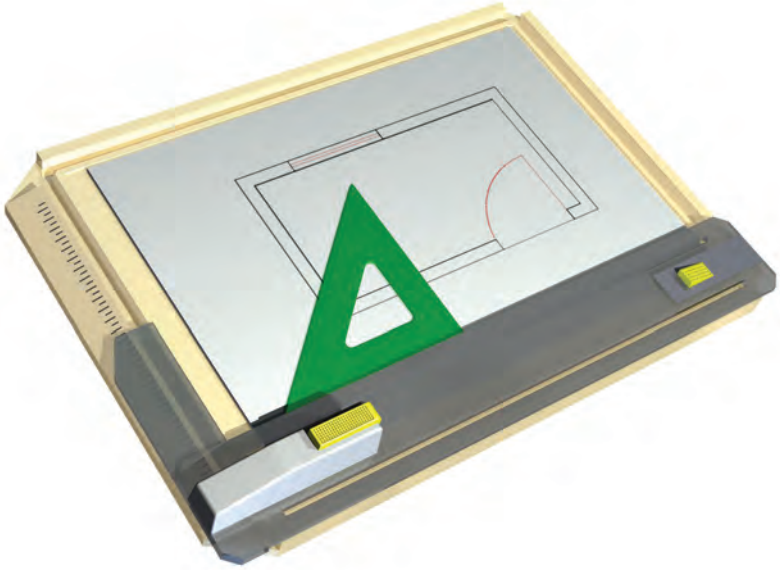

ترسیم نقشه‌ی دستی ساختمان

(۱۵ دقیقه)

جدول ابزار

نام ابزار	مشخصات فنی	نام ابزار	مشخصات فنی
مداد	HB	مداد تراش	معمولی
کاغذ سفید	A۴	لباس کار	روپوش سفید
پاک‌کن	نرم		

CarGeek.Live

CarGeek.Live

مراحل ترسیم

۱. با توجه به آنچه از نقشــه‌های گوناگون مربوط به رشــته‌های مختلف دیده‌اید یک پلان برای اتاقی ترســیم کنید. طرح با دست آزاد کشیده شود. کوشش کنید تا حد ممکن خط‌ها را مستقیم ترسیم کنید.

۲.

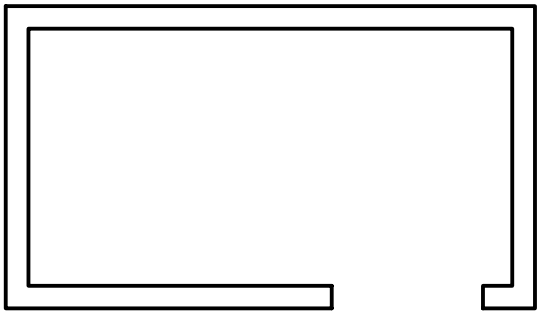

با اندازه‌های دلخواه، دیوارها را ترسیم کنید.

۳.

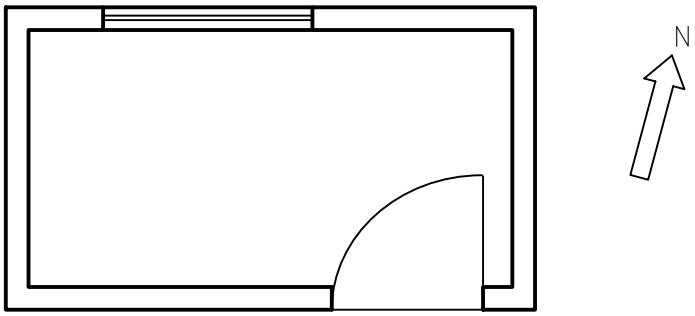

مانند شکل یک در، یک پله یک پنجره اضافه کنید. جهت شمال را هم مشخص نمایید.

۴. نقشه‌ی کامل شده را برای تأیید و ارزشیابی به هنر آموز محترم خود ارائه دهید.

CarGeek.Live

CarGeek.Live

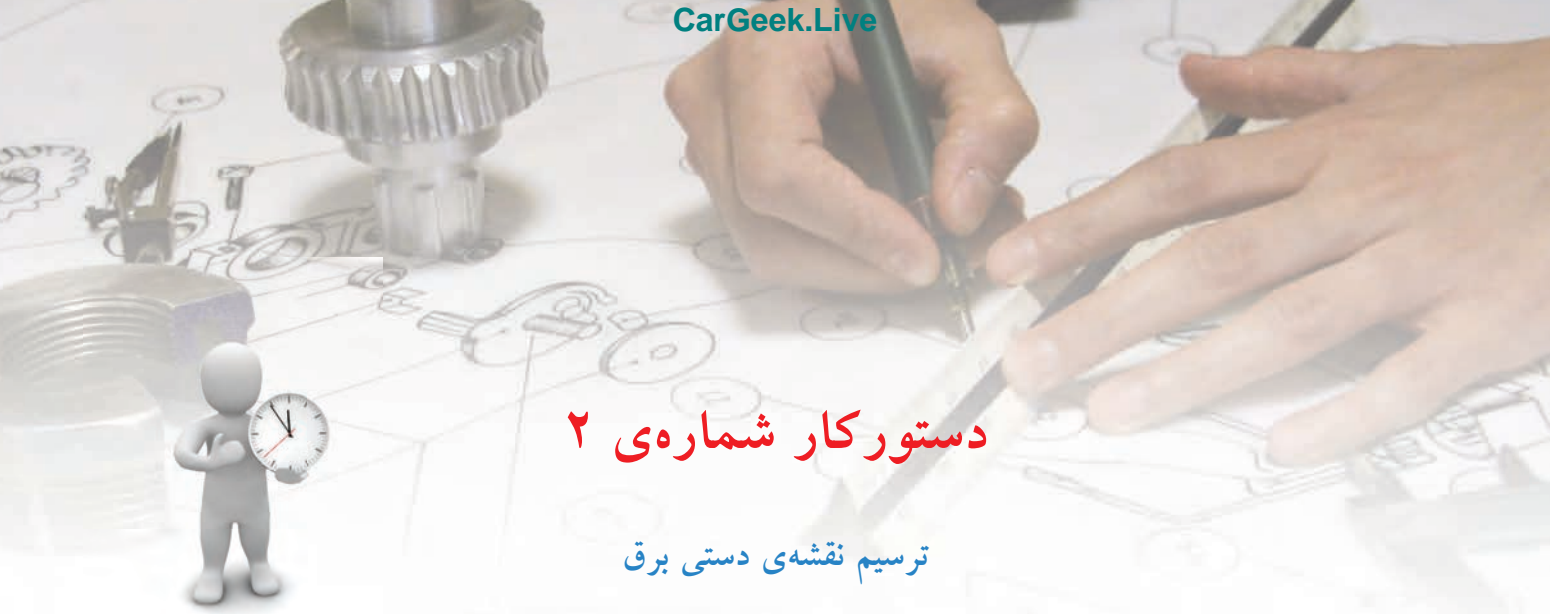

دستورکار شماره‌ی ۲

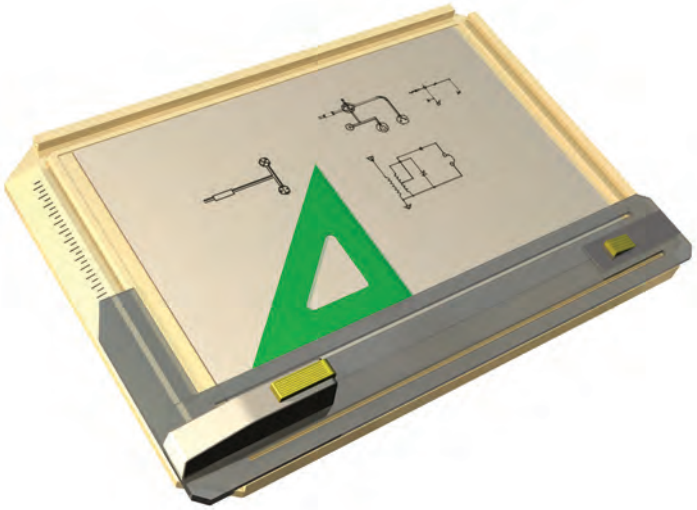

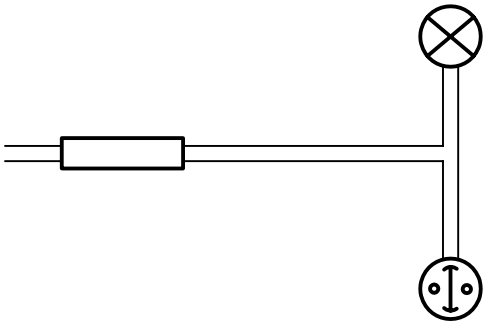

ترسیم نقشه‌ی دستی برق

(۱۵ دقیقه)

جدول ابزار

نام ابزار	مشخصات فنی	نام ابزار	مشخصات فنی
مداد	HB	مداد تراش	معمولی
کاغذ سفید	A۴	لباس کار	روپوش سفید
پاک‌کن	نرم		

CarGeek.Live

CarGeek.Live

مراحل ترسیم

۱. با توجه به آنچه از نقشه‌های گوناگون مربوط به رشته‌های مختلف دیده‌اید، یک نقشه‌ی برق، شامل یک لامپ، یک کلید و یک فیوز، با دست آزاد ترسیم کنید.

۲.

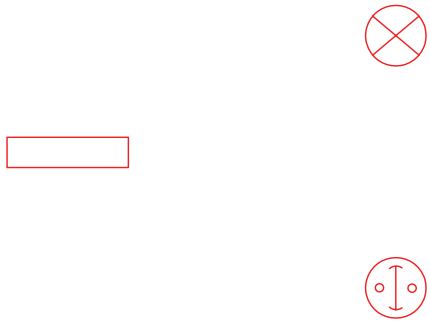

چراغ، کلید و فیوز را در جاهای مناسب بکشید.

۳.

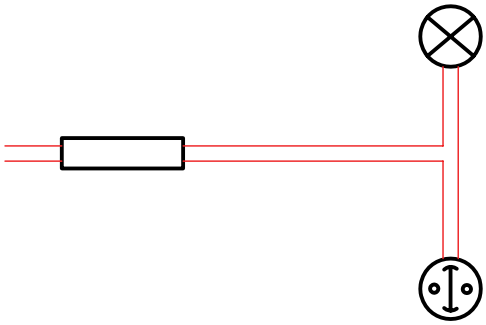

سیم‌ها را مانند شکل، وصل کنید.

۴. نقشه‌ی کامل شده را برای تأیید و ارزشیابی به هنر آموز محترم خود ارائه دهید.

CarGeek.Live

CarGeek.Live

ارزشیابی پایانی

نظری

۱. چهار تعریف برای رسم فنی بنویسید.

۲. به چه دلیل، نیاز به رسم فنی افزایش یافت؟

۳. از چه زمانی نقشه وارد مراحل علمی خود شد؟

۴. قواعد و اصول نقشه‌کشی چگونه تنظیم می‌شود؟

۵. مؤسسه جهانی استاندارد چیست و چه وظایفی بر عهده دارد؟

۶. استفاده از کلمه‌ی فنی در عبارت «رسم فنی» به چه دلیل است؟

۷. در مورد نقشه‌ی اختصاصی یکی از رشته‌های صنعتی، با ترسیم شکل توضیح دهید.

۸. انواع نقشه (از نظر ترسیم) را نام ببرید و یکی از آن‌ها را شرح دهید.

CarGeek.Live

CarGeek.Live

عملی

۱.

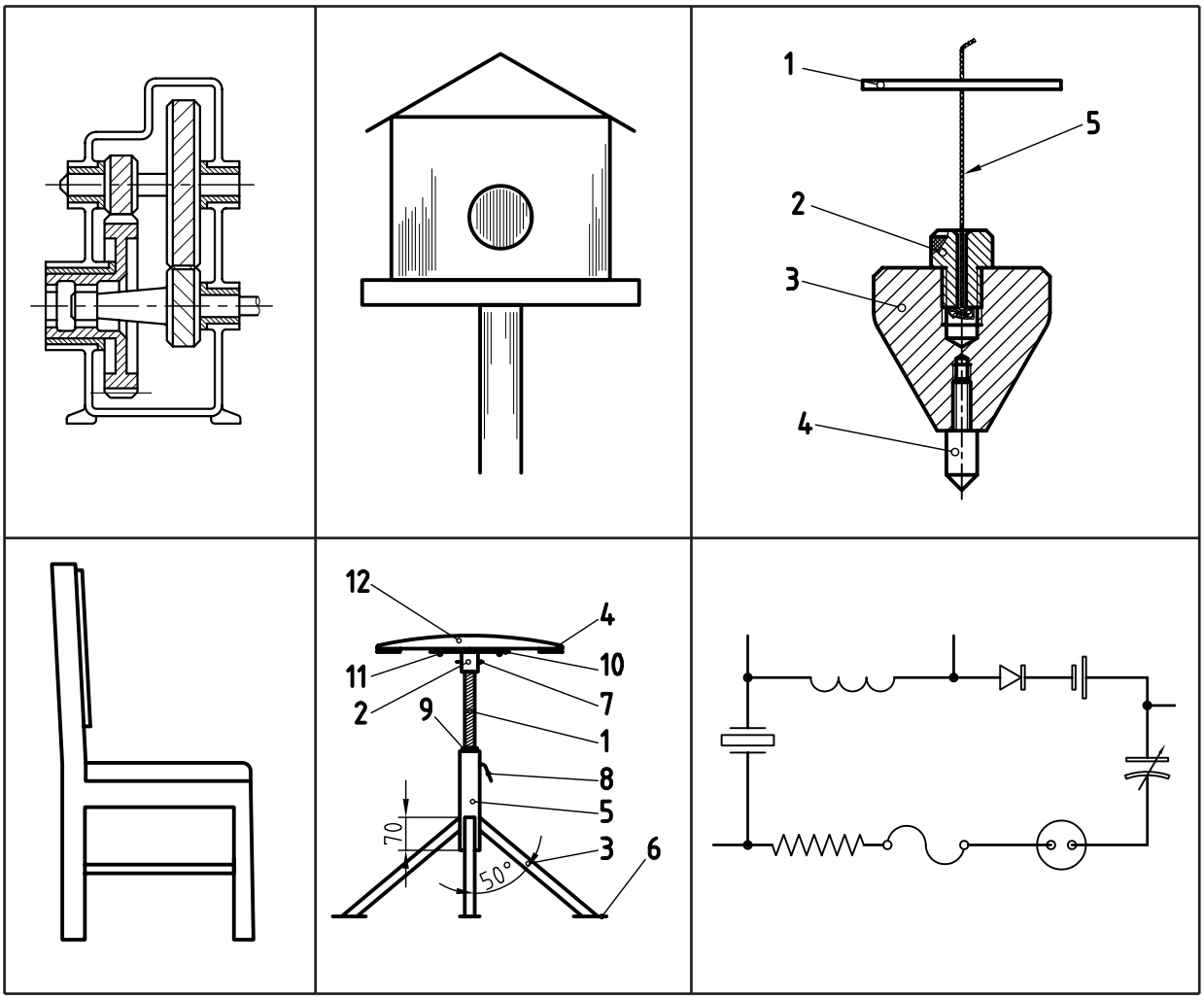

با مقایسه‌های نقشه‌های داده‌شده در جدول، با نقشه‌هایی که دیده‌اید، رشته‌ی آن‌ها را تعیین کنید.

۲. یک کروکی از نشانی خانه‌ی خود را ترسیم کنید.

۳. یکی از نقشه‌های جدول بالا را به‌دلخواه انتخاب کنید. این نقشه را با اندازه‌های نزدیک دوبرابر، با دست آزاد بکشید. نقشه‌ی شما چه نام دارد؟

۴. یک نقشه، مربوط به یکی از حرفه‌ها را که می‌شناسید ترسیم کنید.آیا آنچه را که کشیده‌اید، برای ساختن آن، کافی می‌دانید؟

CarGeek.Live

CarGeek.Live

توانایی به‌کارگیری ابزارهای نقشه‌کشی(۱)

پس از آموزش این توانایی، از فراگیر انتظار می‌رود:

- ابزارهای نقشه‌کشی را شرح دهد.
- کاربرد ابزارهای نقشه‌کشی را شرح دهد.
- لوازم نقشه‌کشی را آماده به کار کند.
- دلایل کثیف شدن نقشه‌های ترسیمی را شرح دهد.
- مرغوبیت ابزار را بررسی کند.

ساعات آموزش		
نظری	عملی	جمع
۱	۱	۲

CarGeek.Live

CarGeek.Live

پیش آزمون

۱. در مورد ابزارهای نقشه‌کشی چه می‌دانید؟ چند مورد را نام ببرید.

۲. آیا می‌توانید با دست آزاد ، یک مستطیل را به درستی ترسیم کنید؟

۳. در کشیدن درست شکل مستطیل به صورت سه بعدی چه نکته‌هایی را باید رعایت کنید؟

۴. آیا بهتر نیست که برای ترسیم بالا، به صورتی دقیق‌تر، از ابزار استفاده کنید؟

۵. اصولاً منظور از ابزار یا وسیله چیست؟

۶. آیا ابزارهای ترسیم مرغوب یا نامرغوب دارند؟

۷. مرغوب یا مرغوب‌تر بودن وسیله‌ی ترسیم، به چه چیزهایی بستگی دارد؟

۸. اگر بخواهید شکل یک میز را بکشید، به چه وسایلی نیاز دارید؟

۹. دقت در کشیدن (ترسیم کردن) یعنی چه؟

۱۰.

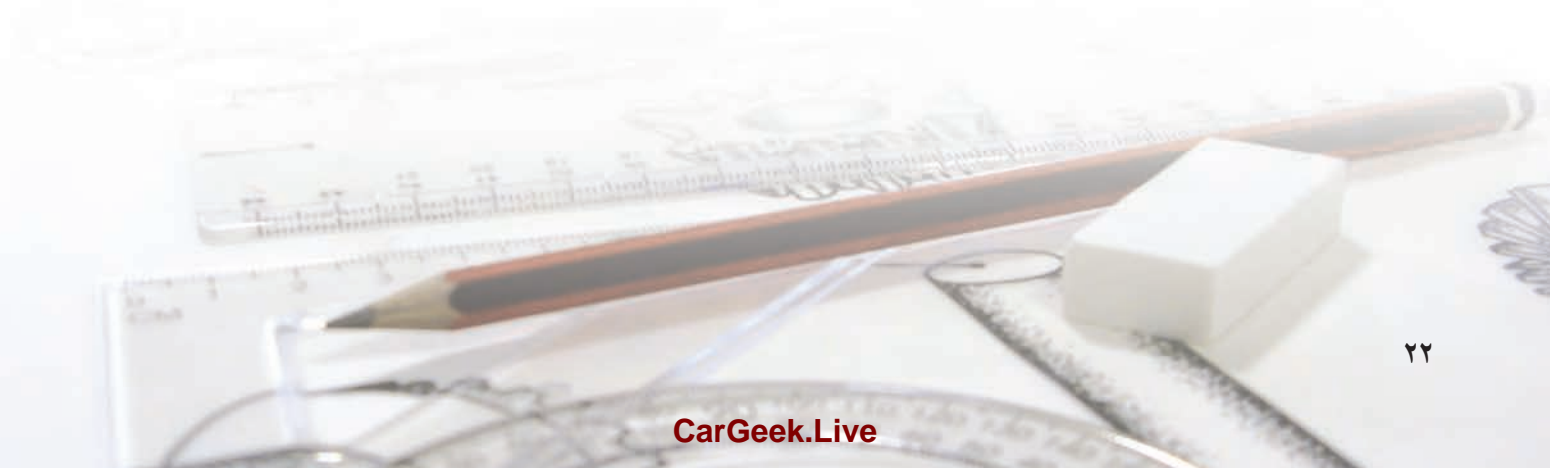

چگونه می‌توانید دقت ترسیم را بالا ببرید؟

CarGeek.Live

CarGeek.Live

ابزارهای نقشه‌کشی و کاربرد آن‌ها[1]

تعریف: ابزارهای نقشه‌کشی، مجموعه وسایلی هستند که نقشه را با آن‌ها ترسیم می‌کنیم. برای این کار، ابزارهای بسیاری وجود دارد که برخی از آن‌ها عمومی‌تر و در حقیقت کاربرد بیشتری دارند. در اینجا، هدف آشنایی با این لوازم، نکات ایمنی در نگهداری و کار با آن‌هاست.

ابزارها

برخی از لوازم پرکاربرد مانند تخته‌رسم، خط‌کش تی، گونیا، مداد، پرگار، پاک‌کن، مدادتراش و نوارچسب را بررسی می‌کنیم.

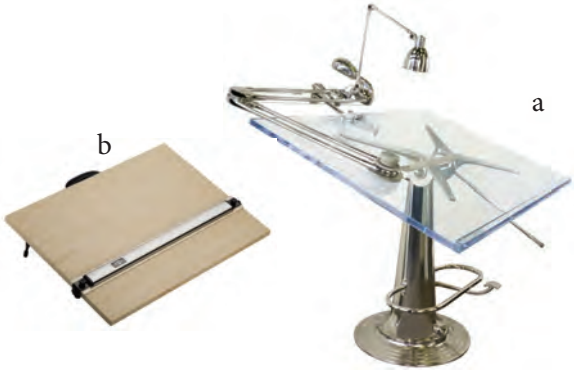

◀ **تخته‌رسم:** به عنوان اصلی ترین وسیله، سطحی است کاملاً صاف و تخت که از موادی مانند چوب (طبیعی و مصنوعی) و پلاستیک ساخته می‌شود. تخته‌رسم در دو گونه‌ی قابل حمل و پایه‌دار موجود است.

a. تخته رسم پایه‌دار b. تخته‌رسم رومیزی

ابعاد تخته‌ی‌رسم معمولی $۳۵۰\times۵۰۰\ mm^۲$ یا $(۳۵\times۵۰cm^۲)$ است.

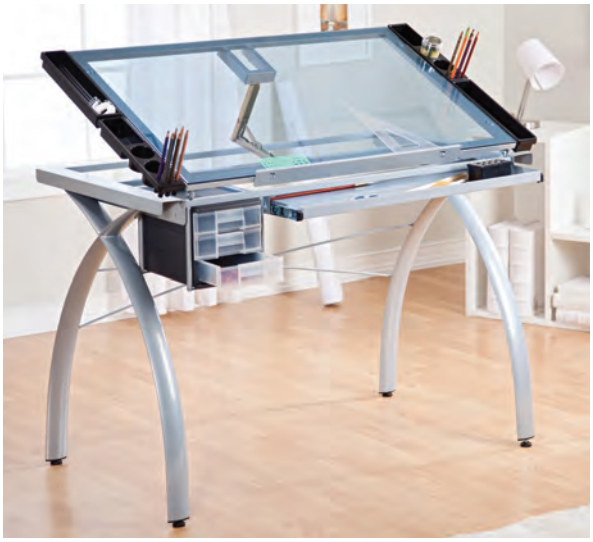

جنس مناسب آن چوب (کاج)، چوب مصنوعی (ام‌دی‌اف) یا پلاستیک است. لبه‌ی سمت چپ آن باید کاملاً مستقیم باشد[2].

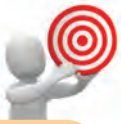

نکته

در هنگام کار با تخته (ترسیم نقشه)، باید نور مناسب باشد؛ چه از نور طبیعی روز استفاده شود یا از نور مصنوعی، نور باید تقریباً از سمت چپ و بالا بتابد. تابش نور از جهت‌های دیگر مناسب نیست[3].

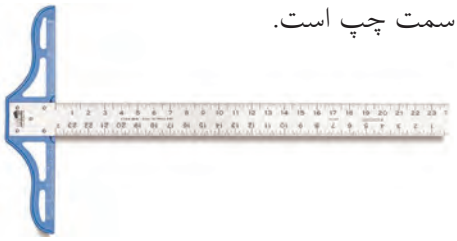

◀ **خط‌کش تی(T):** خط‌کشی است بلند با سر ثابت (یا قابل تنظیم). سر خط‌کش به لبه‌ی سمت چپ تخته رسم تکیه می‌کند و با حرکت آن به سمت بالا و پایین می‌توان خط‌های موازی ترسیم کرد. این خط‌ها عمود بر لبه‌ی مبنای سمت چپ است.

۱. فهرست کامل ابزارهای اصلی که فراگیران باید تهیه نمایند در پایان این فصل داده شده است که باید رعایت شود.
۲. برای افراد چپ‌دست، سمت راست تخته باید مستقیم باشد (البته مستقیمی در تخته‌رسم‌های امروزی، برای هر دوطرف وجود دارد.)
۳. هم موجب کمبود دید است. هم خستگی چشم را به همراه دارد. همچنین به‌دلیل ایجاد سایه موجب اشتباه هم خواهد بود.

CarGeek.Live

CarGeek.Live

◀ **گونیا:** مثلثی راست‌گوشه (قائم الزاویه) که معمولاً پلاستیکی است و در دو نوع تولید می‌شود.

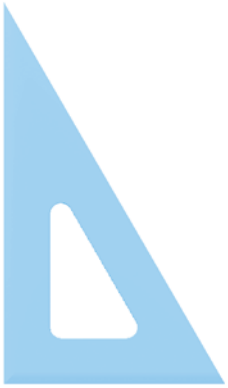

الف) گونیای ۶۰°×۳۰°، که دارای دو زاویه‌ی ۳۰° و ۶۰° با دقت بالاست.

گونیای ۳۰° × ۶۰°

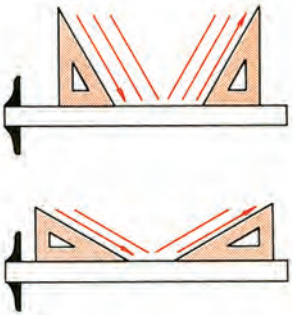

با این گونیا می‌توان زاویه‌های ۳۰°، ۶۰°، ۹۰° را مستقیماً ترسیم کرد. با تکیه دادن آن به خط‌کش تی، می‌توان خط‌های عمود ، ۳۰° یا ۶۰° نسبت به آن رسم کرد.

کار با گونیا

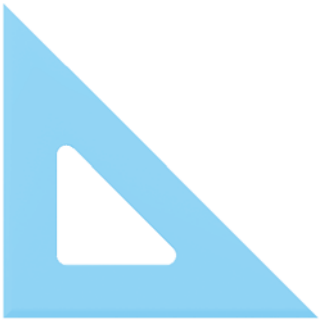

ب) گونیای ۴۵°، که در آن دو زاویه‌ی ۴۵° وجود دارد. با آن می‌توان مستقیماً زاویه‌های ۴۵° و ۹۰° را رسم کرد. با تکیه دادن آن بر خط‌کش تی می‌توان خط‌های عمود یا ۴۵° کشید.

گونیای ۴۵°

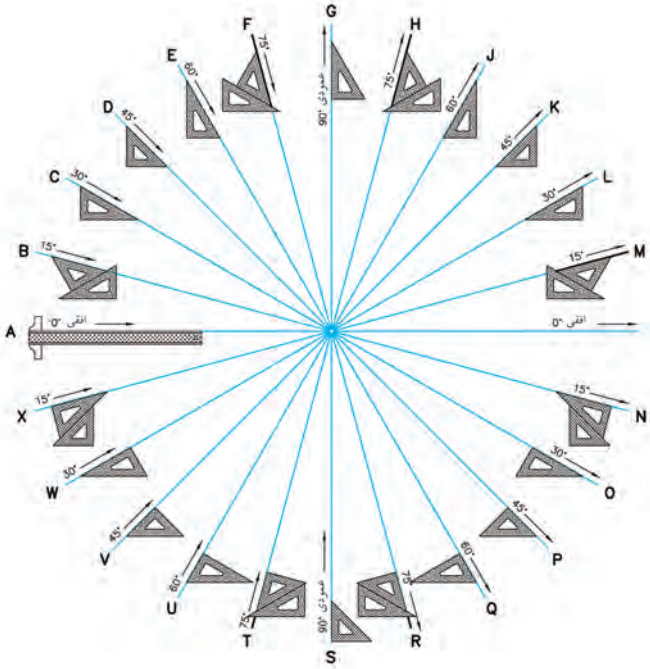

پ) ترکیب دو گونیا: با ترکیب دوگونیای ۶۰°×۳۰° و ۴۵° می‌توان زاویه‌های ۱۵° و ۷۵° را هم رسم کرد.

زاویه‌های قابل رسم به کمک گونیاها

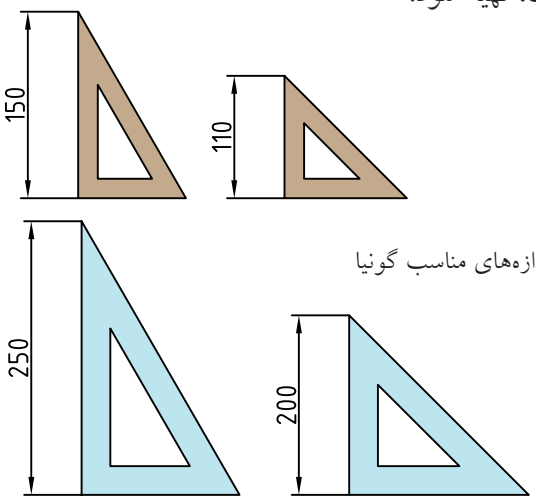

به دلیل اهمیت این دو ابزار، باید در انتخاب رنگ آن دقت بسیار کرد. رنگ‌های آبی روشن و قهوه‌ای روشن توصیه می‌شود. نوع بی‌رنگ آن هم مناسب است[1]. لازم است دو سری گونیا، در حدود و اندازه‌هایی که در شکل داده شده است، تهیه شود.

اندازه‌های مناسب گونیا

۱. رنگ‌های دیگر، به‌ویژه سبز اصلا مناسب نیست زیرا باعث کسالت چشم خواهد شد. ضمناً استفاده از گونیاهایی که صفر آن‌ها در لبه قرار دارد خوب نیست.

CarGeek.Live

CarGeek.Live

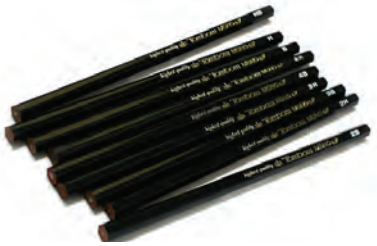

◀ **مداد:** برای ترسیم‌های «دستی یا دست آزاد» و«مقدماتی[1]»، از مداد استفاده می‌شود. مدادها با درجه‌ی سیاهی متفاوت[2] در دسترس هستند. مدادهای کم رنگ با حرف H و مدادهای پر رنگ با حرف B شناخته می‌شود. دو مداد متوسط هم، یکی کم رنگ‌تر یا F و دیگری کمی پررنگ‌تر یا HB، وجود دارد. انواع مداد با درجات رنگ آن‌ها در شکل دیده می‌شود.

گونه‌های مداد

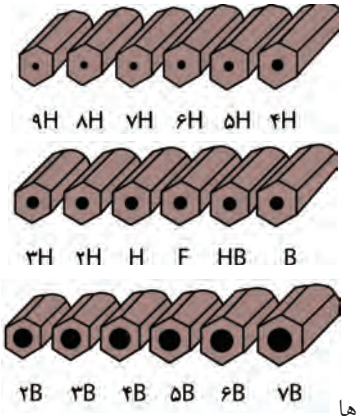

بزرگ‌تر شدن عدد جلوی B یا H، نماینده‌ی میزان پر رنگی یا کم رنگی مداد است. برای کار در این کلاس، مدادهای HB و F پیشنهاد می‌شود. بدنه‌ی مداد باید شش‌گوش (یا سه‌گوش[3]) باشد تا هنگام کار، انگشتان راحت‌تر باشند. به طور کلی، مدادها را در سه گروه سخت، متوسط و نرم قرار می‌دهند.

درجه‌بندی مدادها

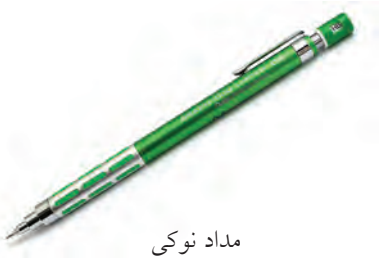

◀ **مداد نوکی:** نوعی مداد است که عمل تغذیه آن از طریق سازوکار مکانیکی که در مداد وجود دارد، با مغزهای آماده‌ی مداد انجام می‌گیرد. مغزهای مداد با توجه به موارد استفاده در انواع متفاوت از نظر پهنا، نرمی و رنگ در بازار به صورت آماده موجود است.

مداد نوکی

این نوع مداد در دو گونه‌ی «فشاری» و «پیچی» در دسترس‌اند[4]، نوع فشاری رایج‌تر است.

۰/۳۵	۰/۵	۰/۷	۱	۱/۴	۲

مغزی‌های موجود در بازار برای مدادهای نوکی

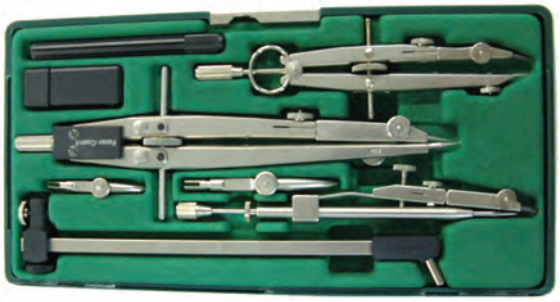

◀ **پرگار:** برای ترسیم کمان‌ها و دایره‌ها از پرگار استفاده می‌شود. پرگار در شکل‌های گوناگون وجود دارد. شش شکل مهم‌تر آن عبارت اند از « پرگار بازویی»، « پرگار فنری»، «پرگار پیچی»، «پرگار نوکی»، «پرگار ریززن» و «پرگار تقسیم».

یک جعبه‌پرگار بسیار خوب

۱. زیرا نقشه‌های اصلی باید مرکبی شوند.
۲. مغز مدادها از گرافیت و خاک رس تهیه و ترکیب می‌شود که هر چه رس بیشتر شود، مداد کم‌رنگ‌تر و سخت‌تر خواهد بود.
۳. مدادهای گرد اصلا خوب نیستند.
۴. به‌آن « مداد مکانیکی» یا «قلم اتود» هم می‌گویند.

CarGeek.Live

CarGeek.Live

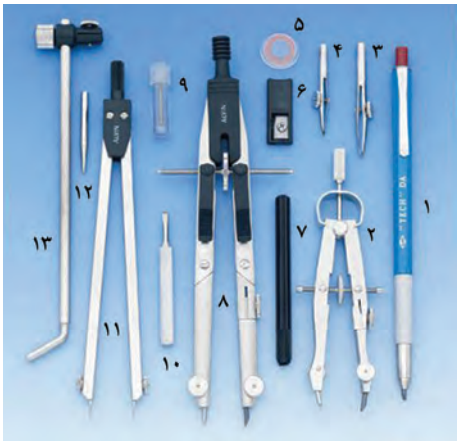

الف) پرگار بازویی: ساده‌ترین نوع پرگار است. نیروی لازم برای نگهداری بازوها، اصطکاک است.

ب) پرگار فنری: نیروی لازم برای نگه‌داشتن بازوها، به کمک فنر تأمین می‌شود.

پ) پرگار پیچی: یک پیچ دوسردنده‌ی چپ‌گرد، راست‌گرد، بازوها را تنظیم می‌کند.

ت) پرگار نوکی: با هر سازوکاری موجود است، فقط به جای مغزی مداد، مجهز به مداد نوکی است.

ث) پرگار ریززن: با آن می‌توان دایره‌های خیلی کوچک تا قطر ۱ mm ترسیم کرد. از این پرگارها به کمک نوک‌های مدادی یا نصب نوک‌های مرکب‌کاری می‌توان استفاده کرد.

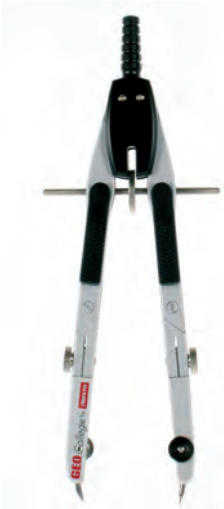

پرگار تقسیم: نوع معروفی از پرگار است که به جای نوک مداد، نوک سوزنی جایگزین آن می‌شود. در این صورت «پرگار تقسیم» یا «انتقال اندازه» خواهیم داشت. با این پرگار می‌توان خط مستقیم یا خمیده را تقسیم کرد. همچنین اندازه‌ها را منتقل کرد.

پرگار تقسیم (با دو نوک سوزنی)

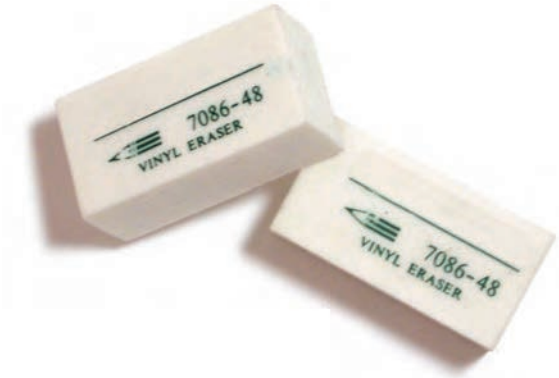

◀ **پاک‌کن:** از پاک‌کن برای پاک کردن خط‌های مدادی و خطوط اضافی استفاده می‌شود. پاک‌کن خوب با کمترین خسارت به کاغذ، آثار مداد را به خوبی پاک می‌کند.

پاک‌کن

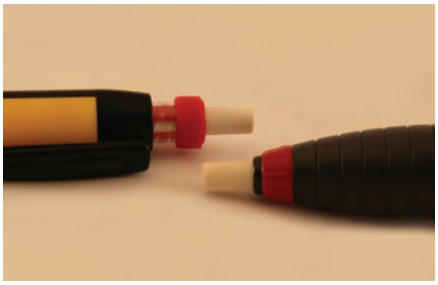

به کمک پاک‌کن‌های مدادی، نوکی (مانند مداد نوکی ولی با مغزی پاک‌کن) و برقی (که مغزی پاک‌کن‌دارای حرکت چرخشی است)، می‌توان با ظرافت بیشتری کارکرد.

پاک‌کن‌های نوکی

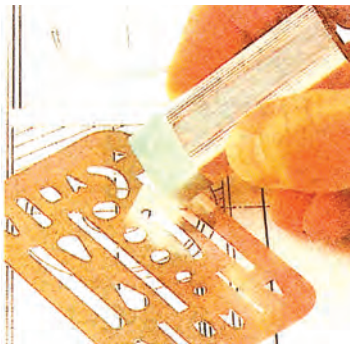

راهنمای پاک‌کن: برای پاک کردن جزئیات، می‌توان از راهنمای پاک‌کن استفاده کرد که به آن «سپر پاک‌کن» هم گفته‌اند.

راهنمای پاک‌کن(ورقه‌ی نازک از فولاد ضد زنگ)

CarGeek.Live

CarGeek.Live

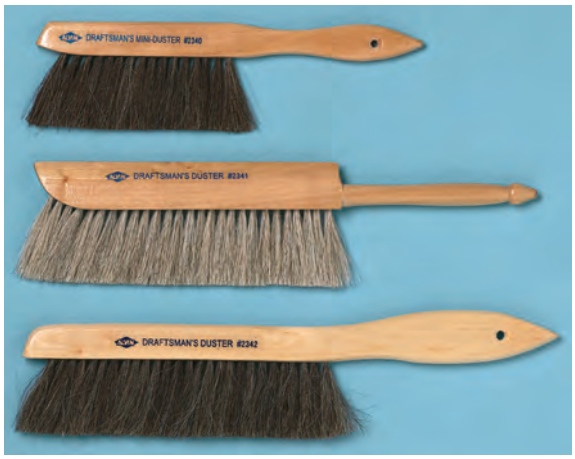

◀ **برس:** بهتر است برای برطرف کردن ذرات پاک‌شده از روی نقشه، از برس ویژه استفاده شود.

گونه‌هایی از برس مویی

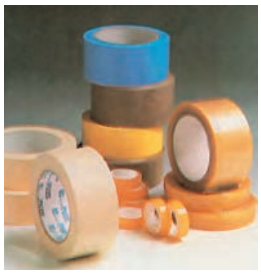

◀ **نوار چسب:** برای چسباندن کاغذ روی تخته‌رسم و نگهداری آن، می‌توان از نوارچسب استفاده کرد. در حالت عادی، استفاده از نوار چسب نایلونی بی‌رنگ پیشنهاد می‌شود.

انواع نوارچسب

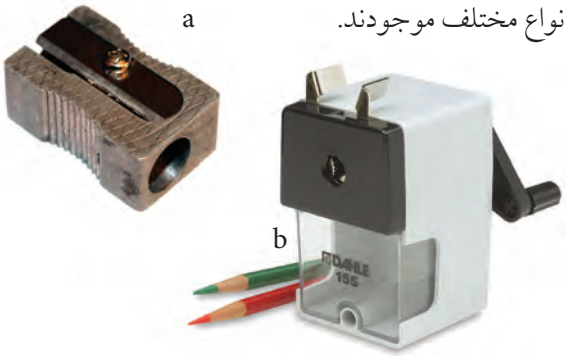

◀ **مداد تراش:** برای تراشیدن، تیز کردن و آماده‌سازی نوک مداد باید از مدادتراش استفاده شود. مدادتراش‌ها در انواع مختلف موجودند.

a. مداد تراش ساده b. مداد تراش رومیزی

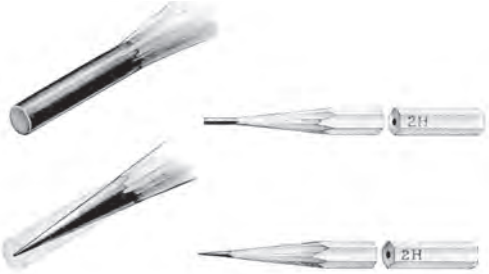

با این ابزار، نوک مداد معمولاً به صورت مخروطی تراشیده می‌شود. در این صورت، کار ترسیم خط‌های نازک، با نوک تیز امکان‌پذیر است.

تیز کردن نوک مداد

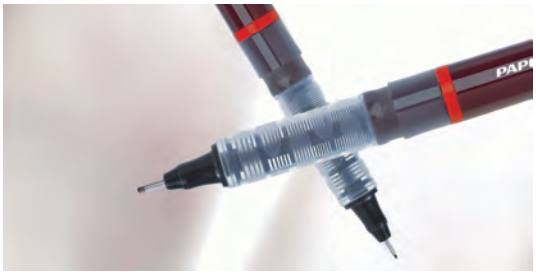

◀ **قلم راپید:** وسیله‌ای است برای مرکبی کردن نقشه روی کاغذ ویژه به‌نام «کالک[1]».

قلم‌های راپید

مرکب این قلم‌ها مخصوص است. پهنای خطوطی که به‌وسیله‌ی آن‌ها ترسیم می‌شود، استاندارد است.

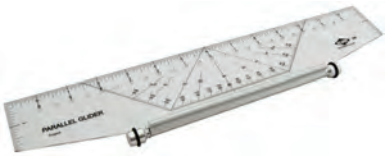

◀ **موازی کش:** خط‌کش‌های چندکاره‌ای است که با داشتن دو قرقره‌ی هماهنگ امکان ترسیم خطوط موازی یا عمود بر هم را فراهم می‌کند. این ابزار کاربردهای دیگری هم دارد.

۱.کالک کاغذی نیمه شفاف است که نقشه با کیفیتی عالی روی آن مرکبی می‌شود.

CarGeek.Live

CarGeek.Live

◀ **شابلون:** شابلون‌ها در گونه‌های متنوع دیده می‌شود. بـا این ابـزار (به‌کمک قلـم راپید) می‌توان برای ترسـیم شکل‌ها، نشانه‌ها، حروف، اعداد و ... استفاده کرد.

a

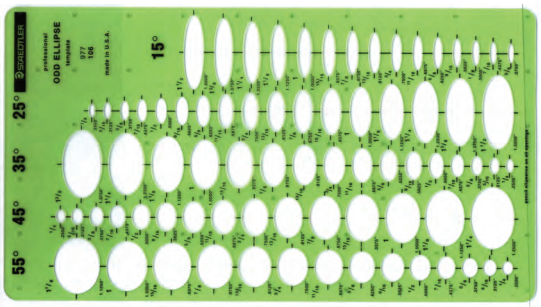

b

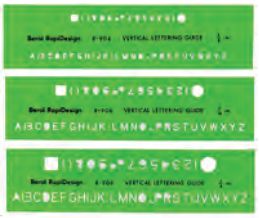

a. شابلون بیضی b. شابلون حروف و اعداد

◀ **خم‌کـش:** منحنی‌کش یا خم‌کش، ابزاری اسـت برای ترسـیم منحنی‌های غیر دایـره‌ای که به آن «پیسـتوله» هم می‌گویند. که در دو نوع ثابت و قابل تنظیم یافت می‌شود.

a

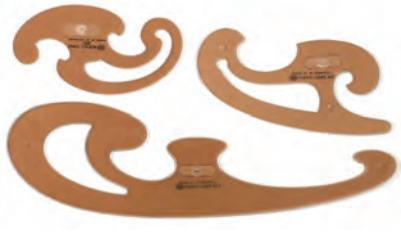

b

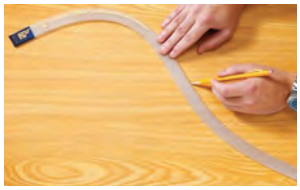

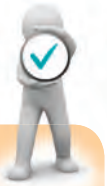

a. منحنی‌کش b. منحنی‌کش ماری

چکیده‌ی مطالب

۱. ابزارهای نقشه‌کشی، مجموعه وسایلی هستند که نقشه با آن‌ها ترسیم می‌شود.
۲. وسیله‌ی اصلی در ترسیم نقشه، تخته‌رسم است.
۳. در زمان ترسیم نقشه، نور باید از بالا و چپ بتابد.
۴. مدادها به سه گروه کم‌رنگ، متوسط و پررنگ تقسیم می‌شوند.
۵. مداد نقشه‌کشی باید شش‌گوش باشد.
۶. مدادهای نوکی در دوگونه‌ی «فشاری» و «پیچی» موجود است.
۷. انواع پرگار عبارت‌اند از: «بازویی»، «پیچی»، «ریززن»، «فنری»، «نوکی» و «تقسیم».
۸. قلم راپید، ویژه‌ی مرکبی کردن نقشه روی کاغذ کالک است.
۹. قلم‌های راپید با پهناهای نوک استاندارد موجود است.
۱۰. شابلون‌ها وسایلی هستند، شامل شکل‌های مهم هندسی.
۱۱. به کمک شابلون می‌توان شکل‌های تکراری را آسان و با دقت خوب ترسیم کرد.

CarGeek.Live

CarGeek.Live

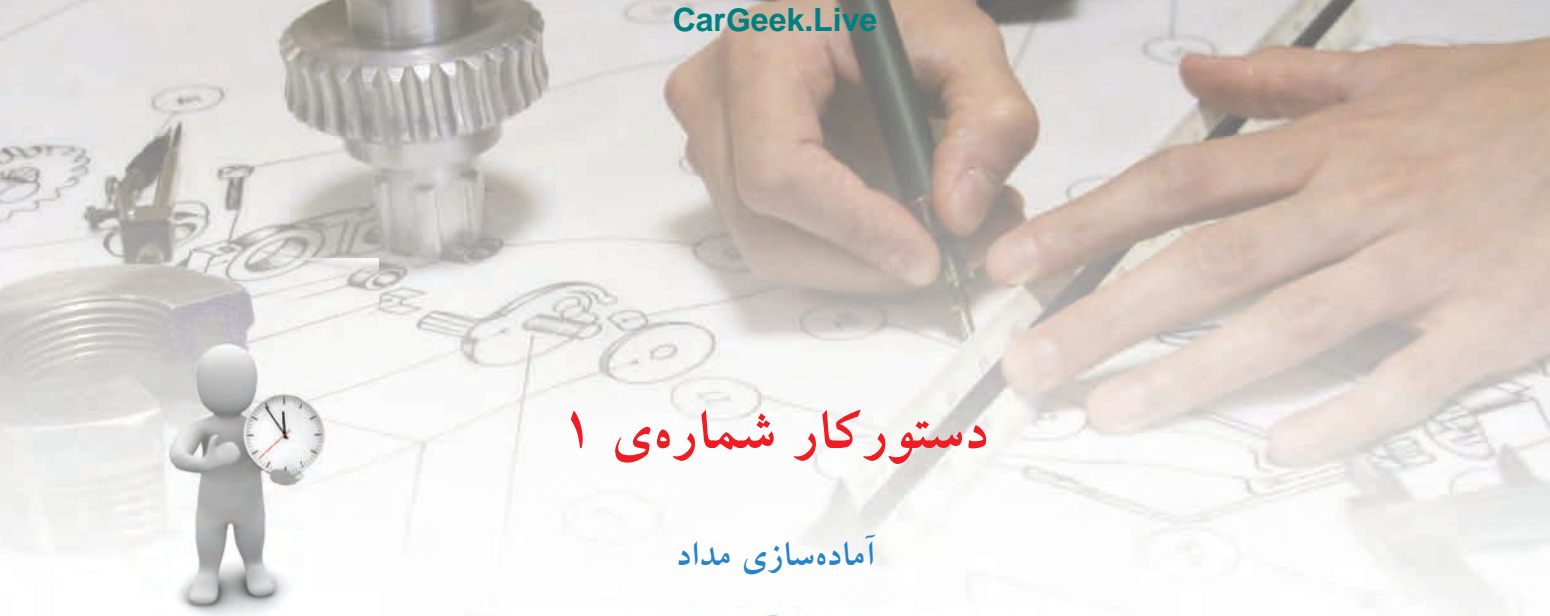

دستورکار شماره‌ی ۱

آماده‌سازی مداد

(۱۰دقیقه)

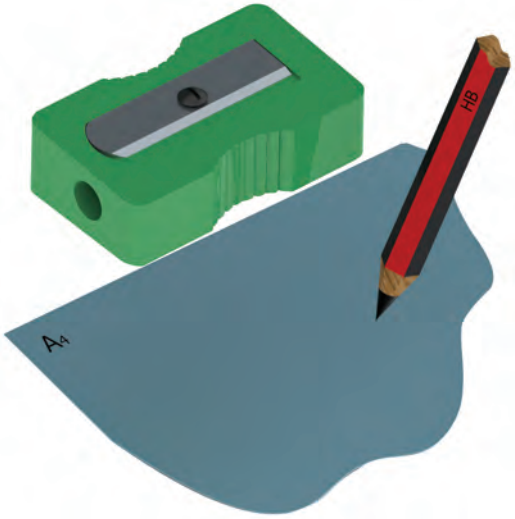

جدول ابزار

نام ابزار	مشخصات فنی	نام ابزار	مشخصات فنی
مداد	HB	برس	مویی
مداد	F	گونیا	۶۰° - ۳۰° یا ۴۵°
کاغذ	A۴	لباس کار	روپوش سفید
چسب	نواری		

مراحل کار

۱. مدادها را بتراشید تا نوک آن‌ها تیز شود.

۲. نوک مداد را به آرامی روی کاغذ بگذارید و خطی بلند بکشید.

۳. دقت کنید که تا چه مقدار، خط پهناهای تقریباً یکنواخت دارد؟

۴. این کار را برای خط با پهناهای مختلف تکرار کنید.

۵. این کارها را با گونیا هم انجام دهید. نتایج را در پایین کاغذ یادداشت کنید.

CarGeek.Live

CarGeek.Live

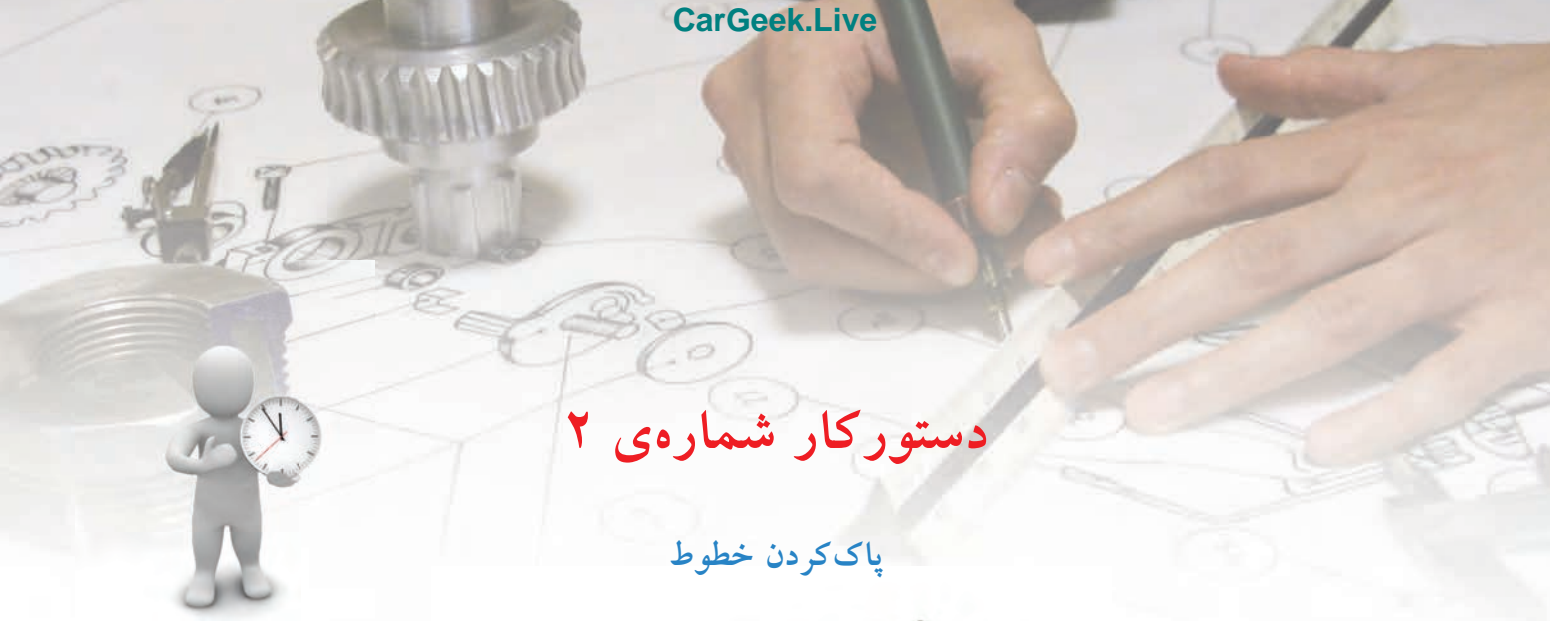

دستورکار شماره‌ی ۲

پاک‌کردن خطوط

(۱۰ دقیقه)

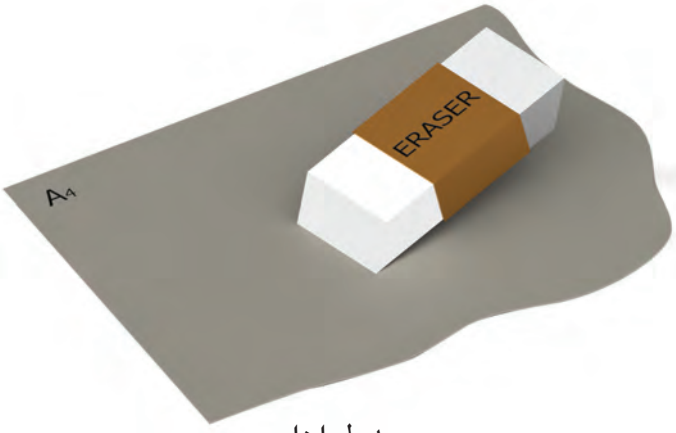

جدول ابزار

نام ابزار	مشخصات فنی	نام ابزار	مشخصات فنی
پاک‌کن	نرم	برس	مویی
مداد	HB-B-F-H	گونیا	۶۰° - ۳۰° یا ۴۵°
کاغذ	A۴ باکیفیت‌های مختلف	لباس کار	روپوش سفید
چسب	نواری		

مراحل کار

۱. کاغذA۴ را به صورت افقی روی تخته‌رسم قرار دهید.

۲. روی کاغذ خط‌های کم‌رنگی ترسیم کنید.

۳. آن‌ها را به کمک پاک‌کن پاک کنید.

۴.خط‌ها و نوشته‌ها را پررنگ‌تر کنید و آن‌ها را پاک کنید (با همه‌ی مدادها این کار را انجام دهید). به این ترتیب، می‌توانید واکنش پاک‌کن را بررسی و نتایج آن را یادداشت کنید[1].

۱. در صورت امکان از چند نوع پاک‌کن استفاده شود.

CarGeek.Live

CarGeek.Live

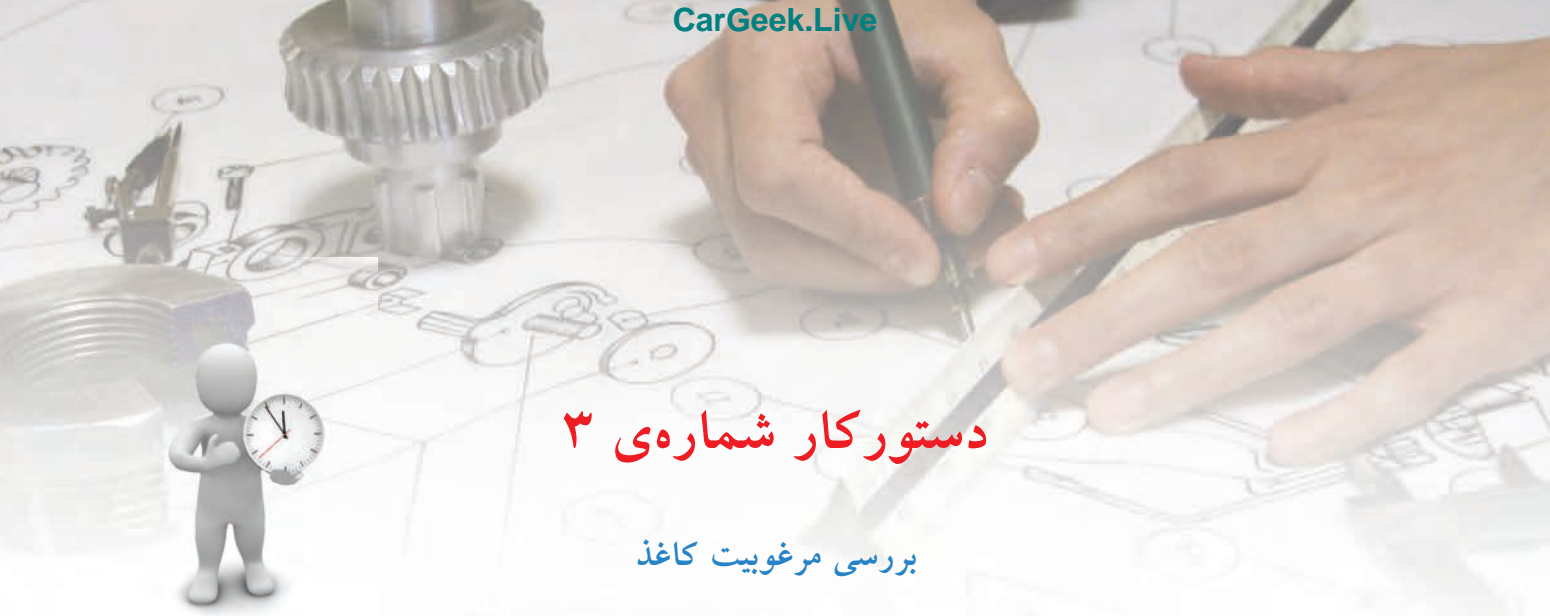

دستورکار شماره‌ی ۳

بررسی مرغوبیت کاغذ

(۱۰ دقیقه)

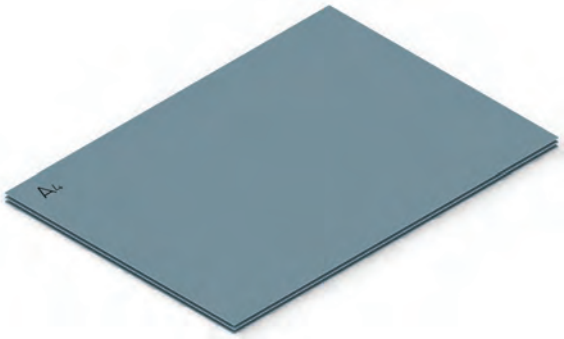

جدول ابزار

نام ابزار	مشخصات فنی	نام ابزار	مشخصات فنی
مداد	HB-B-F-H	برس	مویی
چسب	نواری	گونیا	۴۵° و ۳۰° - ۶۰°
پاک‌کن	نرم	کاغذ	A۴ باکیفیت‌های مختلف

مراحل کار

۱. چند نوع کاغذ سفید آماده کنید.

۲. یکی از کاغذها را انتخاب کنید.

۳. روی آن با یکی از مدادها خط بکشید (یا بنویسید)

۴. خط‌ها را پاک کنید. مجدداً در همان جا خط بکشید (در جای خط قبلی).

۵. دوباره آن‌ها را پاک کنید. این کار را آن قدر تکرار کنید که کاغذ آسیب ببیند.

۶. پس از تکرار کار روی هر کاغذ و در موارد مختلف، نتایج مقاومت کاغذ و نکته‌های دیگر را یادداشت کنید (با همه‌ی مدادها، روی همه‌ی کاغذها، این کار انجام شود).

CarGeek.Live

CarGeek.Live

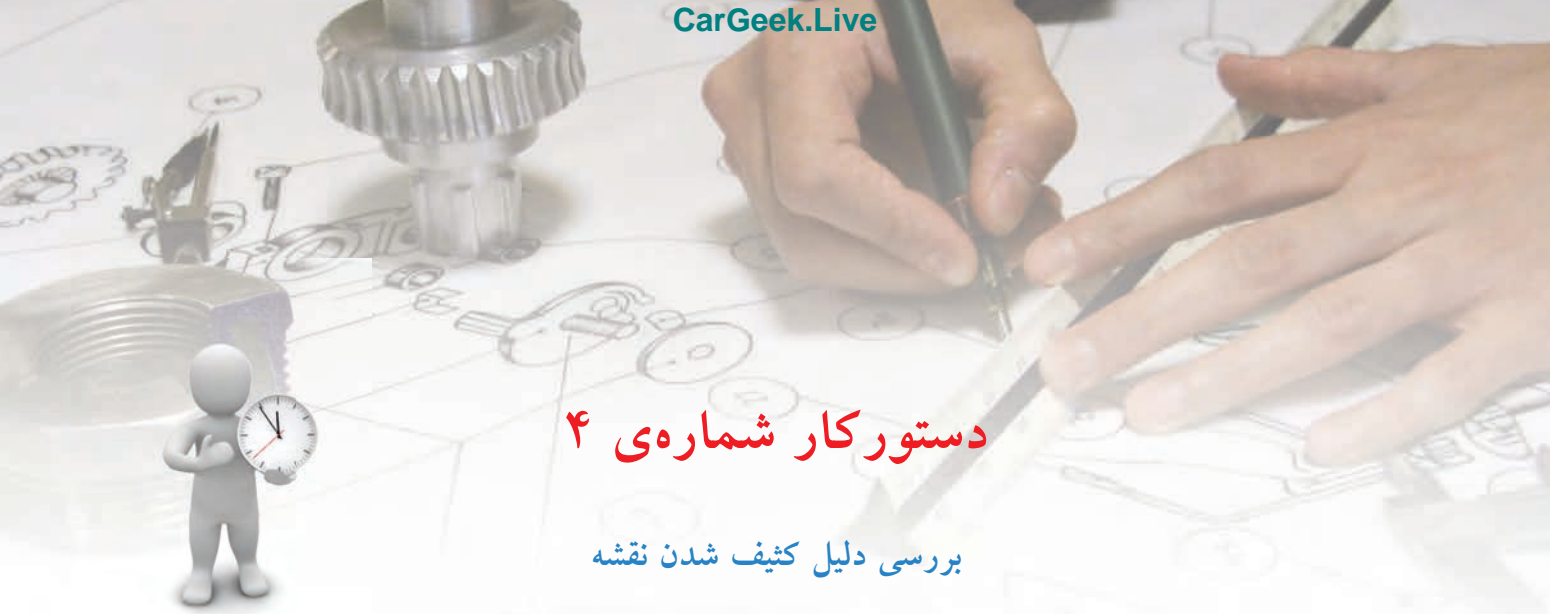

دستورکار شماره‌ی ۴

بررسی دلیل کثیف شدن نقشه

(۱۰ دقیقه)

جدول ابزار

نام ابزار	مشخصات فنی	نام ابزار	مشخصات فنی
خط کش تی	ثابت	کاغذ	A۴
گونیا	۶۰° – ۳۰° و ۴۵°	پرگار	بازویی
پاک‌کن	نرم	برس	مویی
مداد	HB	تراش	معمولی
چسب	نواری	لباس کار	روپوش سفید

مراحل کار

۱. یک برگ کاغذ A۴ را روی تخته‌رسم قرار دهید.

۲. تحقیق کنید که چه عواملی ممکن است باعث کثیف شدن نقشه شود؟

۳. طرح دلخواهی را به‌کمک خط‌کش تی و گونیا ترسیم کنید.

۴. حداقل پنجاه تکه خط در این طرح ترسیم کنید.

۵. ضمن کار از پاک‌کن هم استفاده کنید.

۶. اگر نقشه‌ی شما کثیف نشده باشد، حتماً نکته‌هایی را رعایت کرده‌اید. آن‌ها را یادداشت کنید.

۷. اگر نقشه‌ی شما کثیف شده است، حتماً اشکالاتی در کار بوده است. کوشش کنید آن‌ها را پیدا و یادداشت کنید.

CarGeek.Live

CarGeek.Live

۸. در پایان با مشــورت دوســتان خود، عواملی را که باعث کثیفی نقشه می‌شوند، دسته‌بندی و نتیجه‌ی کار خود را در این صفحه یادداشت کنید و به هنرآموز محترم نشان دهید.

CarGeek.Live

CarGeek.Live

ارزشیابی پایانی

نظری

۱. وسایل نقشه‌کشی، چگونه ابزارهایی هستند؟

۲. تخته‌رسم چه ویژگی‌هایی دارد؟

۳. در موقع ترسیم، وضعیت نور چگونه است؟

۴. انواع گونیا کدام‌اند و رنگ مناسب آن‌ها چیست؟

۵. با ترکیب گونیاها، چه زاویه‌هایی را می‌توان ساخت؟

۶. مدادها از نظر رنگ چند دسته‌اند؟ چه عاملی باعث تغییر رنگ مداد است؟

۷. نشانه‌های اختصاری نمایش مدادها چیست؟

۸. انواع مداد نوکی کدام‌اند؟نوع رایج‌تر چیست؟

۹. انواع پرگار را نام ببرید. در مورد هر پرگار توضیح دهید.

۱۰. قلم راپید چیست و برای چه کاری استفاده می‌شود؟

۱۱. شابلون‌ها چگونه وسایلی هستند؟ در مورد هریک توضیح دهید.

CarGeek.Live

CarGeek.Live

عملی

۱. روی یک برگ کاغذ، دو خط موازی، دو خط متقاطع و یک دایره با دست آزاد ترسیم کنید. این کار را به ترتیب با مدادهای HB ، F ، H و B (چهاربار) تکرار کنید. اکنون با پاک‌کن، همه را پاک کنید و نتیجه را یادداشت کنید.آیا همه‌ی خط‌ها به خوبی پاک شده‌اند؟

۲. شکل‌های زیر بیانگر نکاتی است که برای تمیز بودن نقشه در هنگام ترسیم، باید آن‌ها را رعایت کرد. برای هرکدام جمله‌ای بنویسید.

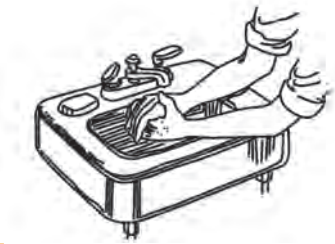

۱ .....

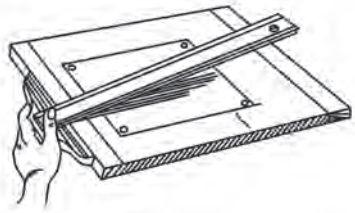

۲ .....

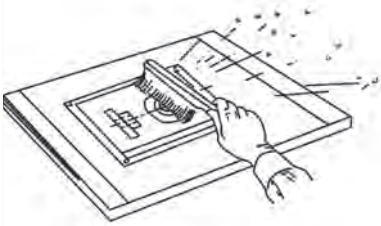

۳ .....

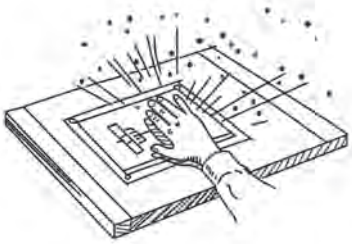

۴ .....

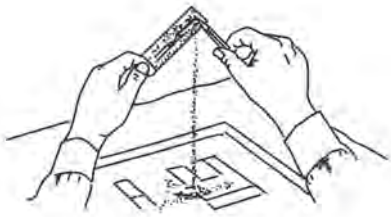

۵ .....

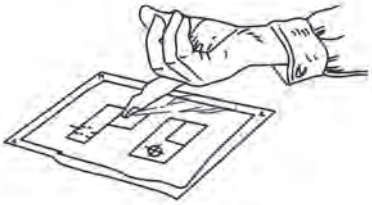

۶ .....

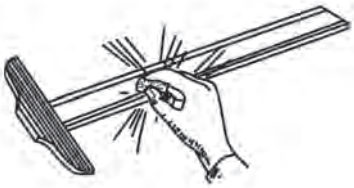

۷.....

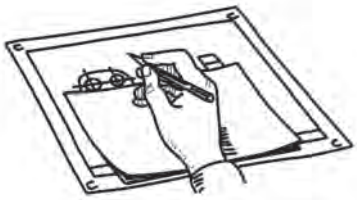

۸ .....

CarGeek.Live

CarGeek.Live

توانایی آماده سازی کاغذ استاندارد و به کارگیری خطوط استاندارد در ترسیم نقشه

پس از آموزش این توانایی، از فراگیر انتظار می‌رود:

- استاندارد کاغذ را شرح دهد.
- تقسیم کاغذ به‌اندازه‌های استاندارد را انجام دهد.
- کاغذ را به طور مناسب نصب کند.
- کادر استاندارد و جدول را رسم کند.
- گروه خط‌های استاندارد را توصیف کند.
- چگونگی ترسیم درست خط‌ها را شرح دهد.
- نقشه‌را با خطوط استاندارد رسم کند.

ساعات آموزش		
نظری	عملی	جمع
۱	۱	۲

CarGeek.Live

CarGeek.Live

پیش آزمون

۱. آیا کاغذها را می‌توان دسته‌بندی کرد؟ چگونه؟

۲. ویژگی‌های کاغذ چه چیزهایی می‌تواند باشد؟

۳. چند نوع کاغذ را می‌شناسید، نام ببرید؟

۴. آیا کاغذ نقشه‌کشی باید ویژگی‌های خاصی داشته باشد؟

۵. آیا کاغذ مناسب برای نقاشی و کاغذ مناسب برای نقشه، فرقی دارند؟

۶. آیا استاندارد بودن اندازه‌ی کاغذها ارزشی دارد؟

۷. آیا یک نقشه را می‌توان با یک نوع خط(از نظر پهنا) ترسیم کرد؟

۸. آیا با بزرگ شدن کاغذ، پهنای خط هم باید زیادتر شود؟

۹.

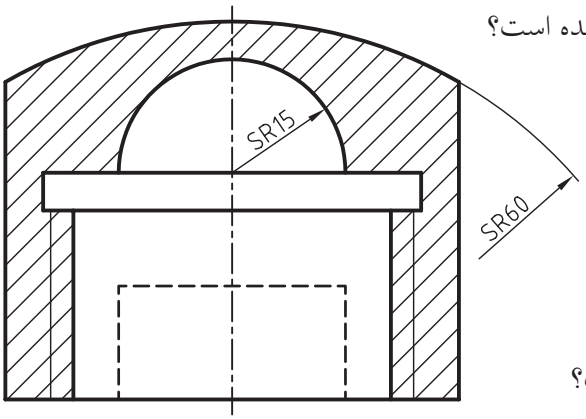

در ترسیم نقشه‌روبه‌رو، از چند ضخامت برای خط استفاده شده است؟

۱۰. به نظر شما نقش خط در ایجاد یک نقشه تا چه اندازه است؟

CarGeek.Live

CarGeek.Live

استانداردهای کاغذ و خط

آشنایی با اندازه‌های استاندارد کاغذ نقشه‌کشی

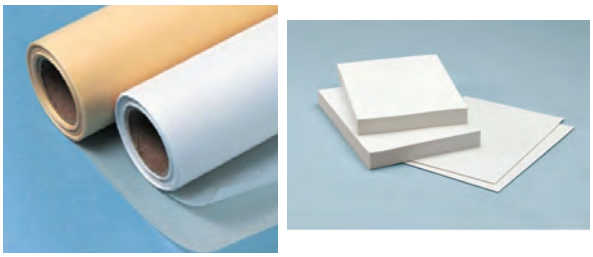

◄ **کاغذ:** سطحی است با صافی مناسب که کار ترسیم روی آن انجام می‌شود. مشخصات یک کاغذ مناسب برای ترسیم نقشه عبارت‌اند از:

الف) رنگ سفید کمی مایل به کرم

ب) مقاوم در برابر پاک‌کن

پ) مقاوم در مقابل پاره شدن

ت) صافی نسبی سطح (موج‌دار نبودن)

ث) مات بودن (نور را منعکس نکند)

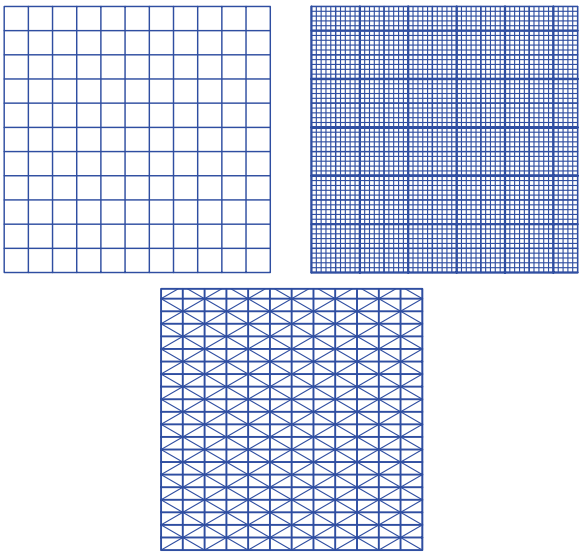

از کاغذها با مشخصات دیگری هم، بنابر نیاز می‌توان استفاده کرد. سطح آن‌ها اغلب مدرج و به رنگ‌های گوناگون است. برخی از آن‌ها عبارت‌اند از، «کاغذ شطرنجی» «کاغذ پوستی» «کاغذ میلی‌متری»

اندازه‌ی کاغذ: برای ایجاد هماهنگی در نقشه‌کشی صنعتی باید مقررات و ضوابط خاصی رعایت شود. این مقررات با نام «استاندارد» شناخته می‌شود. (ISO) سازمان جهانی استاندارد، است که از جمله در نقشه‌کشی کارها را قانونمند کرده است. این سازمان دستورهایی با شماره‌ی معین برای اصول نقشه‌کشی تدوین کرده است. برای نمونه، اصول نقشه‌کشی، اصول اندازه‌گذاری، اندازه‌های کاغذ، اندازه‌ی حروف و اعداد و ... است.

این مقررات باید دقیقاً و در همه‌ی موارد رعایت شوند. روشن است که هرگونه خروج از این مقررات، نقشه‌ی ترسیم‌شده را بی‌ارزش خواهد کرد. به این ترتیب، استاندارد بودن اندازه‌ی کاغذها موجب می‌شود که بتوان در همه‌ی جهان دستگاه‌های چاپ، تکثیر و ... را با آن تنظیم کرد.

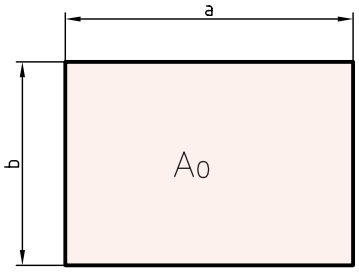

اندازه‌ی کاغذ مبنا یک متر مربع است (با طول ۱۱۸۹ و عرض ۸۴۱ یا $1m^2 = 1189 \times 841\ mm^2$) این کاغذ را ($A_0$) نامیده‌اند.

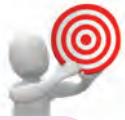

برای رسیدن به کاغذ کوچک‌تر، لازم است طول این کاغذ نصف شود. کاغذ جدید A_1 نام دارد. به همین ترتیب برای رسیدن به اندازه‌های بازهم کوچک‌تر، مرتباً باید طول کاغذ نصف شود.

نکته

در رسم‌فنی، واحد اندازه‌گیری میلی‌متر است.

CarGeek.Live

CarGeek.Live

برای دانســـتن اندازه‌های دقیق، جدول زیر اندازه‌های استاندارد ابعاد کاغذ را معرفی می‌کند.

جدول اندازه‌های کاغذ

کاربرد	مشخصات فنی	نشانه
نقشه‌کشی	۱۱۸۹×۸۴۱	A_0
نقشه‌کشی	۸۴۱×۵۹۴	A_1
نقشه‌کشی	۵۹۴×۴۲۰	A_2
نقشه‌کشی، کپی	۴۲۰×۲۹۷	A_3
نقشه‌کشی، کپی	۲۹۷×۲۱۰	A_4
نقشه‌کشی	۲۱۰×۱۴۸	A_5
کارت پستال	۱۴۸ ×۱۰۵	A_6
کارت شناسایی	۱۰۵×۷۴	A_7

کاغذهای دیگری را نیز می‌توان از چند برابر کردن هر یک از کاغذها به دست آورد. نمونه‌هایی از آن‌ها در شکل دیده می‌شود (کاغذها از طول به هم می‌چسبند). مانند $2A_0$ و $3A_3$.

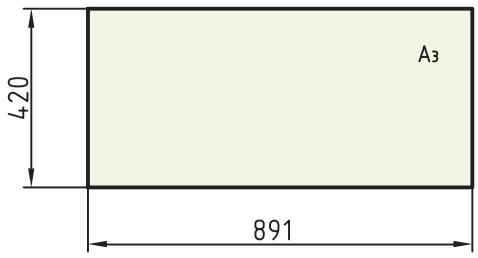

نمودار ترســـیمی، چگونگی تقســـیم کاغذ A_0 را نشـــان می‌دهد.

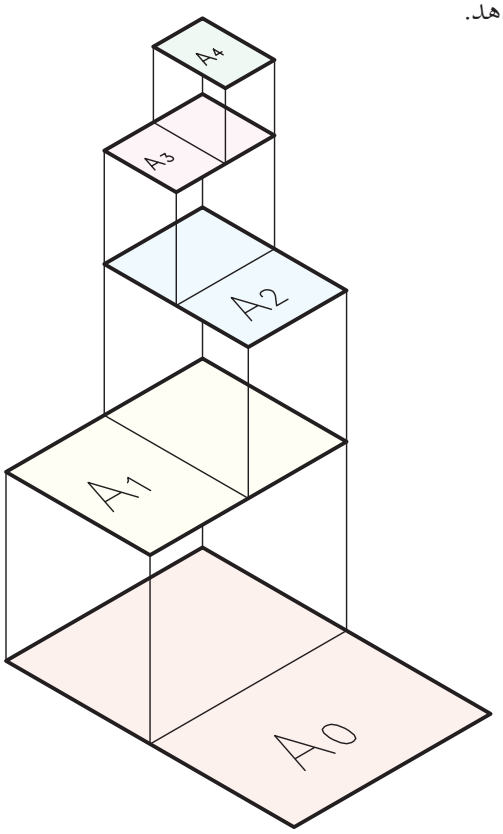

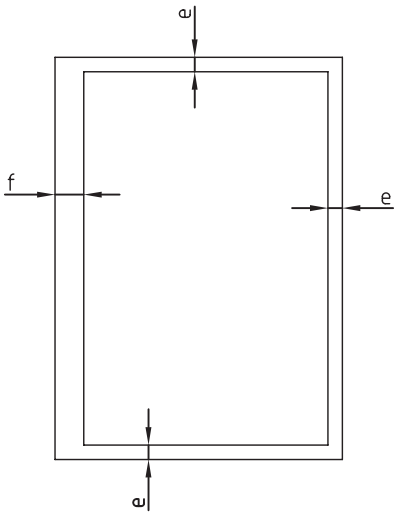

◀ **کادر:** پیش از کشیدن نقشه، باید اطراف آن محدود شود. این محدوده را «کادر» می‌گویند. برای کاغذ A_4 (با اندازه‌ی ۲۱۰×۲۹۷)، کادر به فاصله‌های ۱۰، از لبه‌ها ترسیم می‌شود. اگر همین کاغذ را بخواهیم در پوشه قرار دهیم، باید در یک طرف به جای ۱۰، فاصله را ۲۰ در نظر بگیریم.

CarGeek.Live

CarGeek.Live

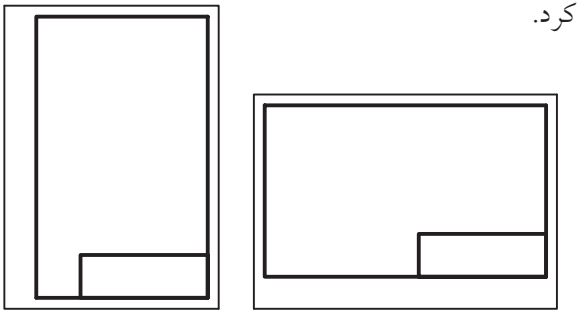

از کاغذ می‌توان به صورت‌های افقی یا عمودی استفاده کرد.

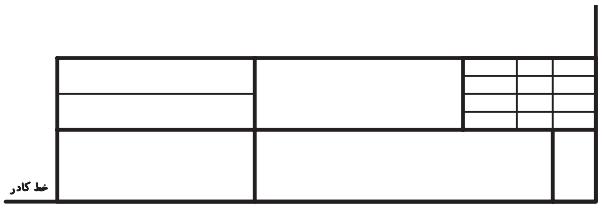

◄ **جدول:** در کادر باید جدول هم ترسیم کرد. جای جدول معمولاً در پایین و سمت راست و چسبیده به کادر است. اندازه‌های جدول و مشخصات درون آن، استاندارد شده نیست. به نمونه‌هایی از جدول توجه کنید.

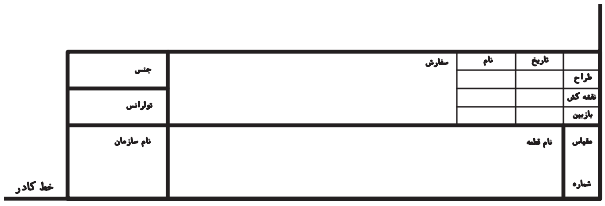

در جدول اطلاعات زیادی درج می‌شود. برخی از اطلاعات عمومی‌تر عبارت‌اند از: «نام طراح»، «نام نقشه‌کش»، «جنس قطعه»، «نام قطعه»، «تولرانس»، «تاریخ ترسیم»، «نام سفارش‌دهنده»، «نام سازنده»، «مقیاس»،...

آشنایی با انواع خط

مهم‌ترین عامل در ایجاد یک نقشه یا شکل، خط است. پس، بنیان و پایه‌ی نقشه خط است. در نقشه‌ها خط با پهناهای گوناگون به کار گرفته می‌شود. به همین دلیل، استاندارد، انواع خط و موارد کاربرد آن‌ها را با دقت تمام، تعیین کرده است.

خط در ۹ پهنا معرفی می‌شود که پهن‌ترین آن‌ها ۲ و نازک‌ترین آن‌ها، ۰/۱۳ است. آن‌ها جمعاً ۷ گروه خط را تشکیل می‌دهند. در جدول، این ۷ گروه آمده است.

جدول گروه خط‌ها و اندازه‌ی کاغذ

خط نازک	خط میانه	خط اصلی	گروه خط	مناسب برای کاغذ
۱	۱/٤	۲	۲	بسیار بزرگ
۰/۷	۱	۱/٤	۱/٤	بزرگ $2A_0$
۰/۵	۰/۷	۱	۱	A_0
۰/۳۵	۰/۵	۰/۷	۰/۷	A_1 (A_0)
۰/۲۵	۰/۳۵	۰/۵	۰/۵	A_3، A_2، (A_1)
۰/۱۸	۰/۲۵	۰/۳۵	۰/۳۵	A_4، A_3، (A_2)
۰/۱۳	۰/۱۸	۰/۲۵	۰/۲۵	A_4 ، A_5

همان‌گونه که دیده می‌شود می‌توان با توجه به اندازه‌ی کاغذ مورد استفاده، پهنای خط اصلی (و در نتیجه گروه خط را) مشخص کرد. دیده می‌شود که هرگروه خط دارای یک خط پهن یا اصلی، یک خط میانه (متوسط) و یک خط نازک است.

برای نمونه، گروه پنجم خط‌های استاندارد ایزو دارای سه پهنای ۰/۵ (اصلی یا سر گروه)، ۰/۳۵ و ۰/۲۵ است.زمانی که پهنای خط اصلی، با توجه به اندازه‌ی کاغذ، معین شد، دیگر مشخصات نقشه هم تعیین می‌شود (مانند بلندی شماره‌ها، حروف،...)

CarGeek.Live

CarGeek.Live

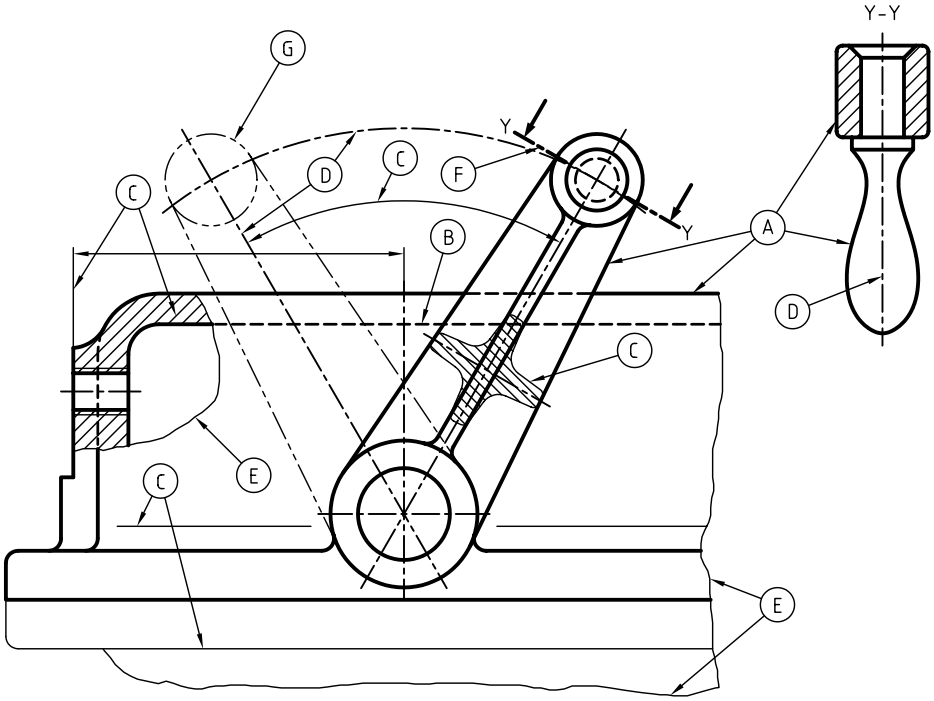

◀ **کاربرد خط در نقشه** : با آن‌که پهنای خط در یک گروه، به سه مورد محدود می‌شود، ولی استفاده از آن در نقشه گوناگون است. به شکل توجه کنید:

در این شکل حالات گوناگونی از کاربرد خط دیده می‌شود. برخی از خط‌ها با حروف مشخص شده‌اند که برای آن‌ها ، در جدول توضیح داده شده است.

	نوع خط	کاربرد	شکل و نام خط
A	خط ضخیم	لبه‌های جسم، خطوط بیرونی تصویر	خط اصلی یا خط دید
B	خط میانه	برای نمایش لبه‌های داخلی یا پشت جسم	خط چین یا خط ندید
C	خط نازک	خطوط اندازه، هاشور، خطوط کمکی	خط نازک
D	خط نازک	نمایش محور	خط محور
E	خط نازک	شکستگی تصاویر با طول زیاد و محدوده‌ی برش موضعی	خط نازک شکسته
F	خط ضخیم - نازک	نمایش مسیر برش	خط محور ضخیم - نازک
G	خط نازک	نمایش قسمت‌های تغییر شکل‌یافته یا تغییر وضعیت داده‌شده	خط و دو نقطه

CarGeek.Live

CarGeek.Live

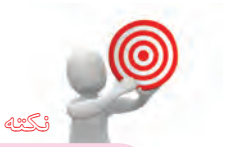

◀ **ترسیم درست خط:** ترسیم هر نوع خط باید با حوصله و دقت انجام شود. چگونگی ترسیم درست خط‌ها در جدول آمده است. گروه خط انتخابی، ۰/۵ است.

دقت در ترسیم درست خط‌ها، یک اصل است، پس باید با تمرین و دقت کافی بتوانید خط‌ها را مطابق جدول و به درستی ترسیم کنید. در غیر این صورت، نقشه استاندارد نخواهد بود.

	ضخامت	مشخصات ترسیم
خط اصلی	۰/۵	0,5
خط چین یا خط ندید	۰/۳۵	3 1
خط مسیر برشی	۰/۲۵ – ۰/۵	1 4 1
خط تقارن یا خط محور	۰/۲۵	1 1 5-20

نقشه‌ی خوب، با ابزار مناسب کشیده می‌شود. روشن است که بی‌دقتی در انتخاب ابزار، نتیجه‌ی دلخواه را نخواهد داد. پس، باید ابزار کار را با دقت برگزید.

CarGeek.Live

CarGeek.Live

فهرستی از ابزارهای لازم، پیشنهاد می‌شود. هنرجویان گرامی، درهنگام تهیه‌ی آن‌ها دقت کافی داشته باشند تا در انجام تمرین‌های این پودمان با مشکلاتی که مربوط به کیفیت ابزار است مواجه نشوند.

۱. تخته‌رسم با ابعاد تقریبی mm^2 ۳۵۰×۵۰۰، از چوب مصنوعی(MDF) یا پلاستیک.

۲. چهار عدد گونیا، دو عدد °۴۵ با ضلع ۱۱۰ و ۲۰۰، به گونه‌ای که صفر آن‌ها بر لبه واقع نباشد. دو عدد گونیا °۶۰×°۳۰ با ضلع بزرگ ۱۵۰و ۲۵۰، به‌گونه‌ای که صفر آن‌ها بر لبه واقع نباشد. مطلب مهم در مورد رنگ گونیا آن است که رنگ‌های مورد قبول عبارت‌انداز: آبی روشن، قهوه‌ای روشن و بدون رنگ.

۳. جعبه پرگار یا پرگار بازویی و پرگار تقسیم.

۴. مداد HB، F و مداد نوکی ۰/۵ (با مغزی HB)

۵. پاک‌کن مرغوب

۶. مدادتراش

۷.

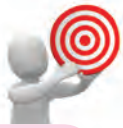

خط‌کش تی به طول حدود ۴۰۰ تا ۵۰۰ میلی‌متر، با سر ثابت.

نکته

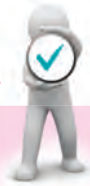

ابزارهای نقشه‌کشی بسیار ظریف هستند. در نگهداری آن‌ها دقت بسیار لازم است.

چکیده‌ی مطالب

۱. کاغذ سطحی است با صافی مناسب که کار ترسیم روی آن انجام می‌شود.

۲. کاغذ باید مایل به کرم، مقاوم، تقریباً صاف و مات باشد.

۳. مساحت کاغذ مبنا، یک متر مربع است (mm^2 ۱۱۸۹×۸۴۱).

۴. هر کاغذ کوچک‌تر، از نصف کردن طول کاغذ بزرگ‌تر به دست می‌آید.

۵. محدوده‌ی ترسیم‌شده روی کاغذ را کادر گویند.

۶. مهم‌ترین عامل در ایجاد نقشه‌خط است.

۷. خط‌های استاندارد دارای ۹ پهنا هستند(از ۰/۱۳ تا ۲)

CarGeek.Live

CarGeek.Live

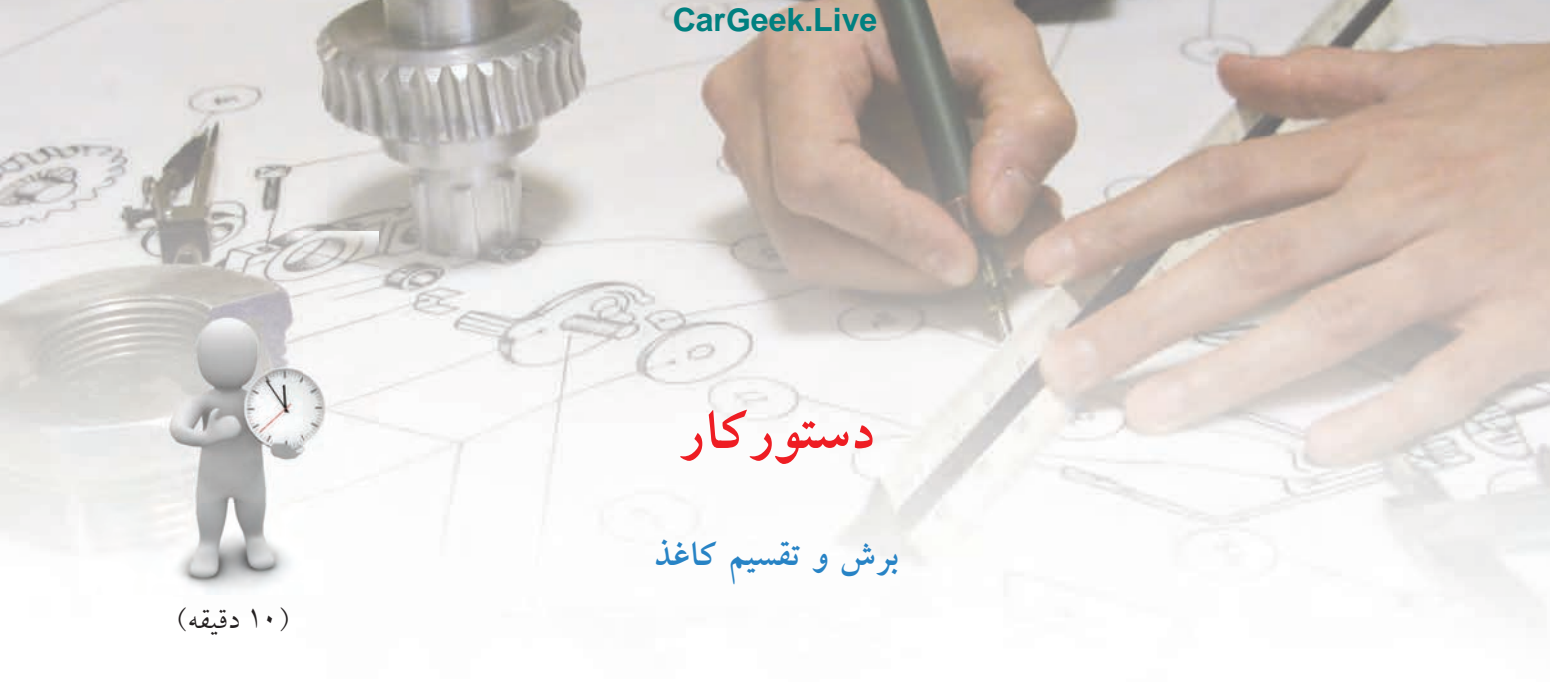

دستورکار

برش و تقسیم کاغذ

(۱۰ دقیقه)

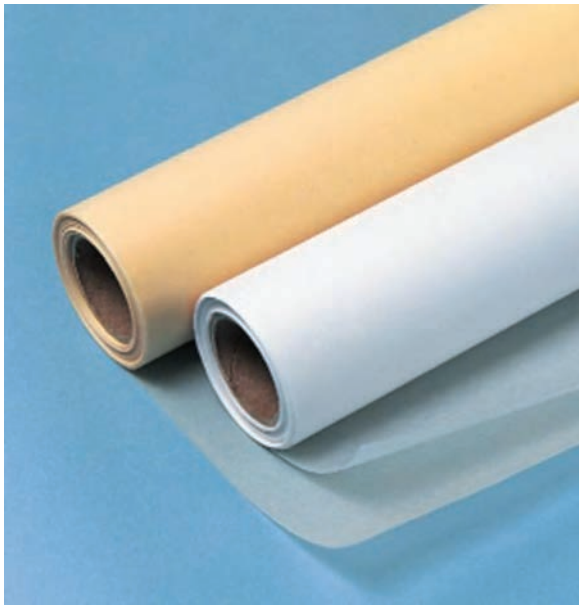

جدول ابزار

نام ابزار	مشخصات فنی	نام ابزار	مشخصات فنی
خط کش تی	ثابت	کاغذ	A۳
قیچی	معمولی	گونیا	۶۰° – ۳۰° یا ۴۵°
مداد	HB	لباس کار	روپوش سفید

CarGeek.Live

CarGeek.Live

مراحل کار

۱.

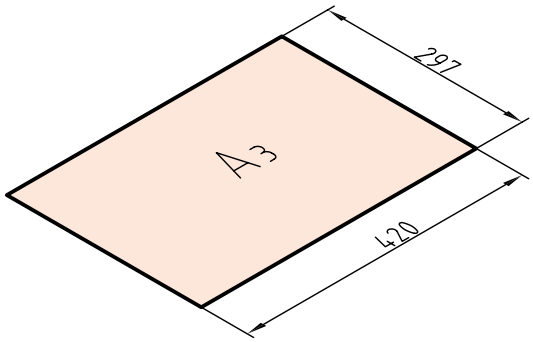

کاغذA۳ دارای اندازه‌های ۲۹۷×۴۲۰ است. این مطلب را در مورد کاغذ A۳ که در اختیار شماست بررسی کنید.

۲.

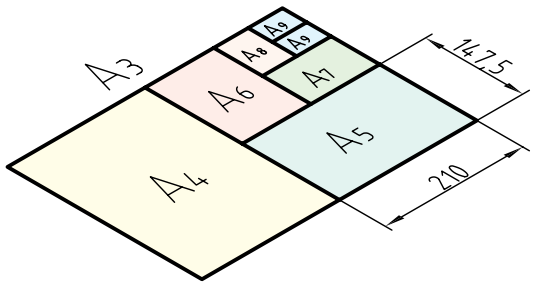

این کاغذ را به‌کمک خط‌کش تی (برای خط‌های بلند) و گونیا (برای خط‌های کوتاه)، تقسیم کنید. کار تقسیم‌بندی را تا کاغذ A۹ ادامه دهید[1].

۳.

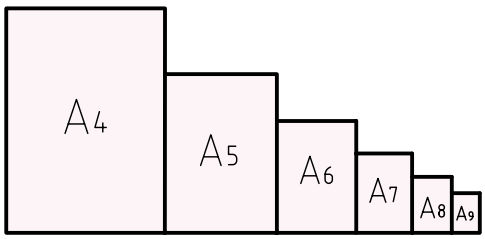

با دقت کامل شروع به بریدن کاغذ کنید[2]. پس از تمام شدن کار، شما ۷ برگ کاغذ استاندارد در اختیار دارید. آیا نکته‌ی جالبی در شکل چیدن کاغذها می‌بینید. این نکته چیست؟

۱. از اساتید محترم خواهشمند است در تقسیم‌بندی درست، راهنمای لازم را ارائه دهند.
۲. به هیچ عنوان استفاده از ابزار دیگری غیر از قیچی مجاز نیست.

CarGeek.Live

CarGeek.Live

ارزشیابی پایانی

◄ نظری

۱. کاغذ را تعریف کنید.

۲. ویژگی‌های کاغذ نقشه‌کشی چیست؟

۳. کاغذهای دیگر برای نقشه‌کشی کدام‌اند (غیر از سفید)؟

۴. مزیت‌های استاندارد بودن اندازه‌ی کاغذ کدام است؟

۵. کاغذ مبنا چیست و ابعاد آن چگونه معین می‌شود؟

۶. اندازه‌ی کاغذهای کوچک‌تر از A_0 چگونه معین می‌شود؟

۷. کادر روی کاغذ A_4 چگونه ترسیم می‌شود؟

۸. جدول چیست؟ چگونه ترسیم می‌شود؟ و چه محتوایی دارد؟

۹. ارتباط خط و نقشه چیست؟

۱۰. پهنای خطوط استاندارد ایزو (ISO) کدام‌اند؟

۱۱. هر گروه خط چند عضو دارد و گروه پنجم شامل چه خط‌هایی است؟

۱۲. نخستین گام برای کشیدن یک نقشه‌ی خوب چیست؟

۱۳. یک سری ابزار مناسب چه ویژگی‌هایی دارد؟

CarGeek.Live

CarGeek.Live

عملی

۱. یک برگ کاغذ پوستی تهیه کنید. از این کاغذ، یک کاغذ A۲ ، یک کاغذ A۳ ، و یک کاغذ A۴ ببرید.

۲. یک کاغذ A۴ را به چهار کاغذ A۶ تقسیم کنید (خیلی با دقت).

۳. در نقشه‌ی زیر، چند پاره خط پهن، متوسط و نازک وجود دارد؟

۴. با اســتفاده از گونیا، پاره‌خط پهن، پاره‌خط خط‌چین و پاره‌خط نازک و همچنین یک خط محور، دقیقاً مطابق خط‌های موجود در این نقشه ترسیم کنید (روی یک برگ کاغذ سفید).

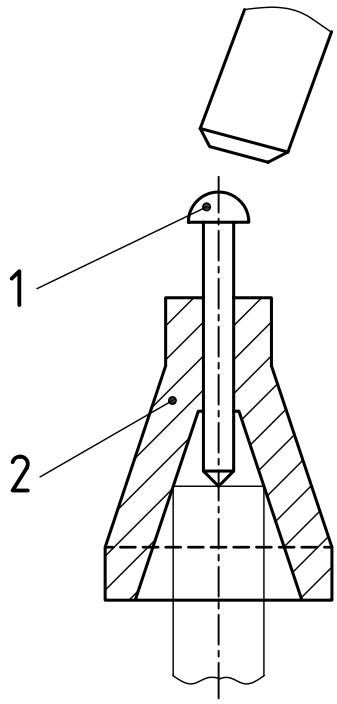

به نظر شما، ابزاری که در شکل دیده می‌شود برای چه کاری است؟

CarGeek.Live

CarGeek.Live

توانایی به کارگیری ابزارهای نقشه‌کشی(۲)

پس از آموزش این توانایی، از فراگیر انتظار می‌رود:

- ابزارهای نقشه‌کشی و ویژگی‌های هر کدام را توصیف کند.
- با خط‌کش تی خطوط موازی رسم کند.
- با گونیا و خط‌کش تی زاویه‌های مختلف رسم کند.
- با خط‌کش تی و گونیا، اَشکال مختلف رسم کند.
- خطوط استاندارد را به درستی رسم کند.
- انواع پرگار را نام ببرد.
- کاربرد انواع پرگار را شرح دهد.
- با انواع پرگار کار کند.
- انواع قوس و کمان را با پرگار رسم کند.

ساعات آموزش		
نظری	عملی	جمع
۳	۵	۸

CarGeek.Live

CarGeek.Live

پیش آزمون

۱. به نظر شما مهم‌ترین ابزار در نقشه کشی کدام است؟چرا؟

۲. یک وسیله‌ی خوب چه ویژگی‌هایی دارد؟

۳. چرا خط‌کش معمولی، جزء ابزارهای اصلی نقشه‌کشی به شمار نمی‌آید؟

۴. پرگار مناسب چه مشخصاتی دارد؟

۵. به نظر شما چه رنگی برای ابزارهایی مانند گونیا و خط‌کش تی مناسب‌تر است؟

۶. آیا ممکن است وسیله‌ای مانند خط‌کش تی یا گونیا دقیق نباشد؟

۷. اگر بخواهید بدانید که یک خط‌کش تی دقیق هست یا نه، چه می‌کنید؟

۸. مزایای خط‌کش تی با سر ثابت نسبت به خط‌کش تی با سر متغیر چیست؟

۹. آیا می‌دانید در یک جعبه پرگار، علاوه بر پرگار اصلی چه وسایل دیگری هست؟

۱۰. آیا پرگاری مخصوص مرکب‌کاری وجود دارد؟

۱۱. آیا غیر از پرگار، وسیله‌ای برای ترسیم دایره می‌شناسید؟

۱۲.

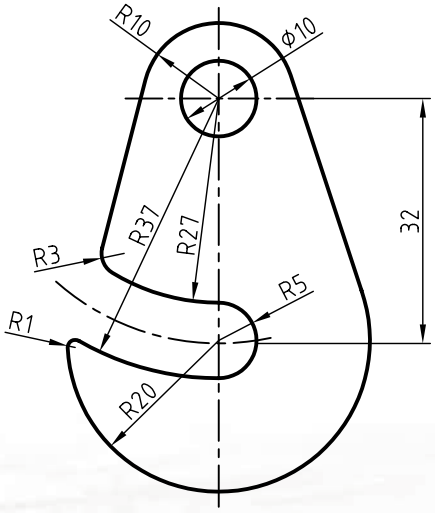

در ترسیم شکل مقابل از چه وسایلی استفاده شده است؟

CarGeek.Live

CarGeek.Live

کاربرد تجهیزات نقشه‌کشی

چسباندن کاغذ

برای چسباندن کاغذ ابتدا کاغذ مورد نظر را به کمک خط‌کش‌تی روی تخته‌رسم تنظیم می‌کنیم. طوری‌که لبه‌ی بالای کاغذ با خط‌کش منطبق باشد. سپس به کمک تکه‌های چسب ۲ سانتی‌متری که قبلا آماده کرده‌ایم، کاغذ را به سطح تخته‌رسم می‌چسبانیم. پس از چسباندن کاغذ، سطح کاغذ باید بدون هیچ موجی به صورت یکنواخت روی تخته‌رسم نصب شده باشد.

ترسیم خطوط به کمک خط‌کش تی و گونیا

از خط‌کش تی برای ترسیم خطوط افقی و از ترکیب آن با گونیا برای ترسیم خطوط با زاویه‌ی ۳۰° و ۶۰° و ۴۵° به طور مستقیم استفاده می‌شود. برای این منظور سر خط‌کش تی را که به لبه‌ی سمت چپ تخته‌رسم تکیه دارد با دست چپ و فشار کم به سمت راست، کنترل می‌کنیم.

در هنگام ترسیم خطوط موارد زیر را رعایت کنید:

۱. برای یکنواخت بودن پهنای خط می‌توانید مداد را بین انگشتان بچرخانید.

۲. چون هنگام حرکت مداد، ذراتی از آن جدا می‌شود و روی کاغذ می‌ریزد، باید به کمک برس این ذرات را بر طرف کنید.

۳. می‌توان طول خط‌ها را با استفاده از درجه‌بندی روی خط‌کش تی تنظیم کرد. مثلاً خط‌هایی به طول ۱۵۰ ترسیم کرد که ابتدا و انتهای آن‌ها در یک راستا باشد.

هنگام حرکت ابزار روی کاغذ، نباید بر ابزار (مانند خط‌کش تی یا گونیا) فشار وارد کرد، زیرا تماس زیاد آن با خط‌ها، اولاً خطوط را خراب می‌کند. ثانیاً خود وسیله را کثیف می‌کند که در پی آن، کاغذ هم کثیف می‌شود.

ترسیم دایره به کمک پرگارها

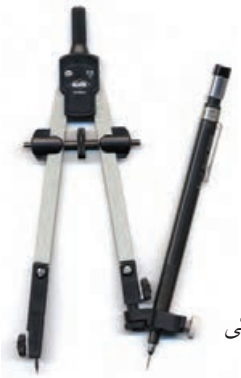

از پرگار برای ترسیم دایره و کمان دایره‌ای استفاده می‌شود. برای شروع کار باید پرگار مناسبی در اختیار داشت. پرگار نوکی، دارای نوکی مدادی با پهنای ۰/۵ است که تقریباً مناسب است.

پرگار نوکی

از آن بهتر، پرگاری است که از مغز مداد استفاده می‌کند. دیده می‌شود که نوک این پرگار را می‌توان به وسیله‌ی تیغ یا کاغذ سنباده، مانند لبه‌ی چاقو تیز کرد. در نتیجه این نوک می‌تواند دایره را با خط نازک ترسیم کند.

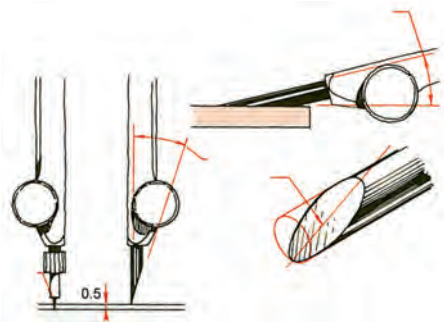

چگونگی تمیز کردن نوک پرگار

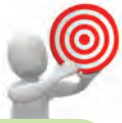

نکته

نوک سوزن باید همیشه حدود ۰/۵ میلی‌متر از نوک مدادی بلندتر باشد (چرا؟).

CarGeek.Live

CarGeek.Live

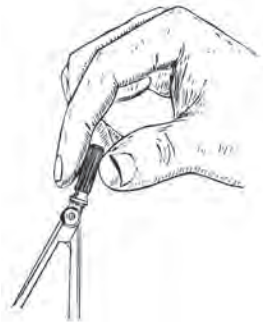

به چگونگی استفاده از پرگارها در شرایط مختلف توجه کنید. چگونگی گرفتن دستگیره‌ی پرگار با انگشتان را در شکل می‌بینید.

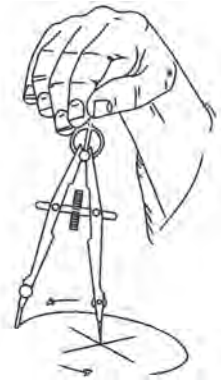

در عین حال که پرگار را می‌چرخانیم، فشار مناسب روی سوزن را در نظر داریم. جهت گرداندن پرگار بسته به عادت است. در شکل جهت گردش خلاف عقربه‌ی ساعت است، خودتان امتحان کنید.

رسم دایره

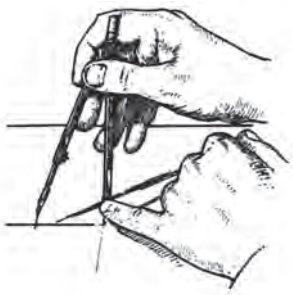

نوک سوزن باید دقیقاً در مرکز دایره قرار داده شود. می‌توان با استفاده از انگشت کوچک دست چپ به این کار کمک کرد.

چگونگی تنظیم جای سوزن

به کمک پرگار ریزن می‌توانید دایره‌های خیلی کوچک ترسیم کنید. هم با مداد هم با مرکب. دو نمونه پرگار ریزن را در شکل ببینید.

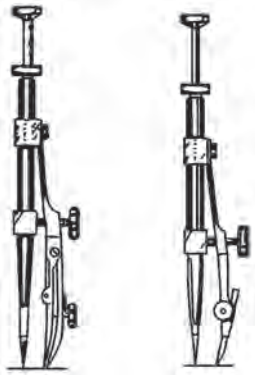

دو نمونه پرگار ریزن

چگونگی گرفتن پرگار ریزن و کار کردن با آن را در شکل می‌بینید. محور آزاد این پرگار چرخش پرگار را آسان می‌کند. انگشت نشانه، محور را نگهداری می‌کند و انگشتان شست و میانی، آن را می‌چرخاند.

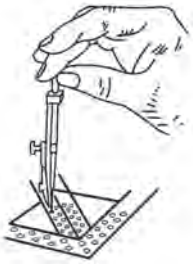

کاربرد پرگار ریزن

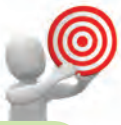

نکته

همواره پیش از شروع کار باید از سالم بودن وسایل و آماده به کاری آن‌ها، اطمینان حاصل کنید.

CarGeek.Live

CarGeek.Live

چگونگی تنظیم دهانه‌ی پرگار روی یک اندازه‌ی معین را می‌بینید. ابتدا سوزن روی خط‌کش ثابت می‌شود و سپس با تغییر دهانه‌ی پرگار، اندازه‌ی مناسب به‌دست می‌آید.

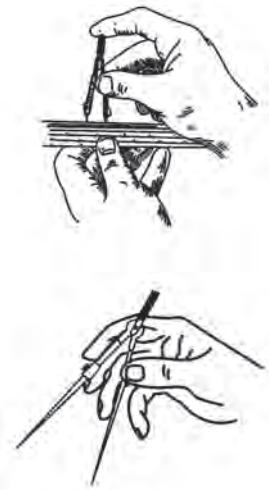

در شکل چگونگی تنظیم دهانه‌ی پرگار، در دوحالت دیده می‌شود.

چگونگی تنظیم دهانه‌ی پرگار

در شرایط a، پرگار روی اندازه‌ی معین تنظیم می‌شود.

در حالت b، پرگار را به طور چشمی روی اندازه های دلخواه تنظیم می‌کنیم.

در شکل چگونگی گرفتن و کارکردن با پرگارتقسیم دیده می‌شود. به کمک این پرگار می‌توان تقسیمات خیلی دقیق روی کمان یا خط مستقیم را انجام داد. نقش آن در ترسیم‌های هندسی کاملاً اساسی است.

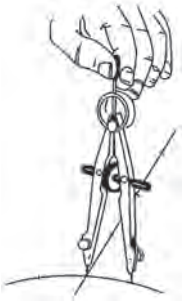

کار با پرگار تقسیم

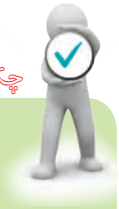

چکیده‌ی مطالب

۱. کاغذهای کوچک (مانند A_4) با چهار تکه نوار چسب، روی تخته، نصب می‌شود.

۲. پس از نصب کاغذ، باید سطح آن کاملاً صاف و بدون برجستگی باشد.

۳. ابزار (مانند خط‌کش تی) را باید به آرامی و سبکی روی تخته حرکت داد.

۴. سر راهنمای خط‌کش تی، فقط به لبه‌ی سمت چپ تکیه دارد (و به لبه‌های دیگر هرگز!).

۵. خط‌های افقی از چپ به راست و خط‌های عمودی از پایین به بالا کشیده می‌شود.

۶. هنگام کار با مداد، مداد بین انگشتان می‌چرخد (برای حفظ پهنای خط).

۷. به کمک خط‌کش تی و گونیاها می‌توان از 0 تا ۳۶۰° را با تغییرات ۱۵° ترسیم کرد.

۸. کشیدن کادر و جدول، روی کاغذ نقشه‌کشی، گام نخست برای ترسیم نقشه است.

۱۰. بلندی سوزن پرگار، ۰/۵ میلی‌متر بیشتر از نوک مدادی آن است.

۱۱. برای کار با پرگار، تنها از دو انگشت شست و نشانه (اشاره) استفاده می‌شود.

۱۲. پرگار ریززن به کمک سه انگشت شست، نشانه و میانی کار می‌کند.

CarGeek.Live

CarGeek.Live

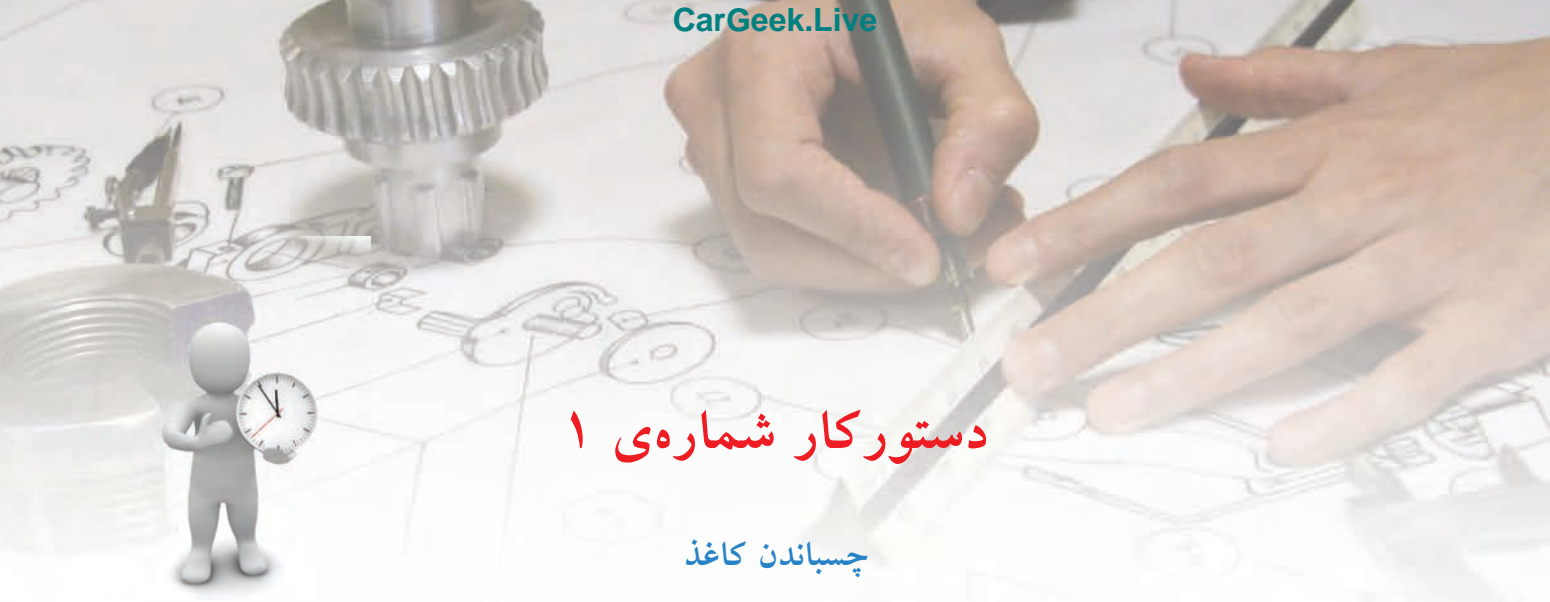

دستورکار شماره‌ی ۱

چسباندن کاغذ

(۱۰ دقیقه)

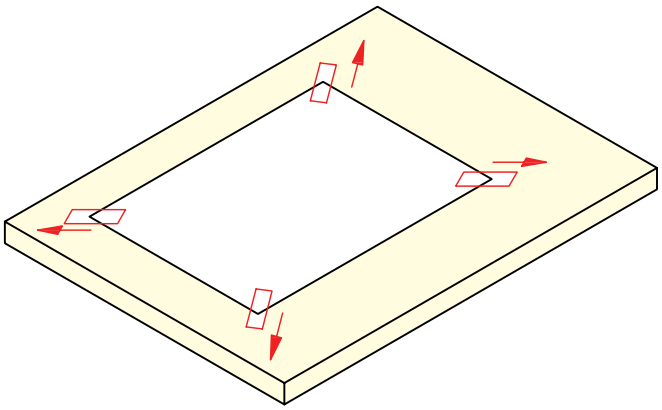

جدول ابزار

نام ابزار	مشخصات فنی	نام ابزار	مشخصات فنی
میز نقشه‌کشی	حداقل ۷۰ × ۵۰	کاغذ	A۴
خط کش تی	ثابت	قیچی	کوچک
چسب	نواری	لباس کار	روپوش سفید

CarGeek.Live

CarGeek.Live

مراحل کار

۱. تخته‌رسم را روی میز قرار دهید (یا از خود میز استفاده کنید). شیب میز را به‌گونه‌ای که راحت‌تر باشید تنظیم کنید (حدود ۱۰ درجه)

– چهار تکه نوارچسب با طول تقریبی ۲۰ به وسیله‌ی قیچی ببرید.

– چسب‌ها را در لبه‌ی سمت راست تخته، به گونه‌ای بچسبانید که بتوانید آن‌ها را به‌راحتی بردارید و استفاده کنید.

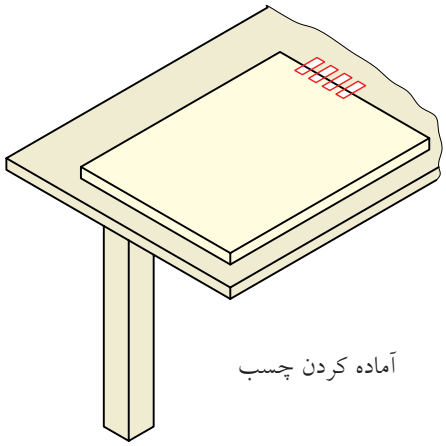

آماده کردن چسب

۲.

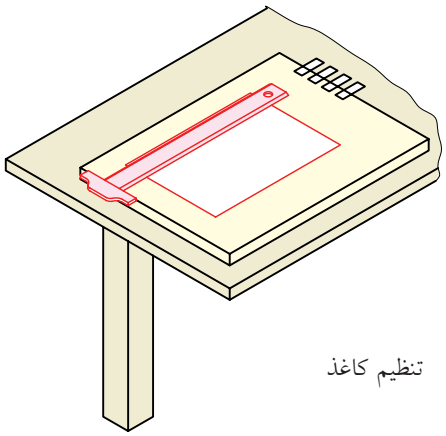

یک برگ کاغذ A۴ را به صورت افقی روی تخته (یا میز) قرار دهید.

– فاصله‌ی کاغذ از سمت چپ حدود ۵۰ و از پایین حدود ۷۰ باشد.

– به کمک خط‌کش تی، کاغذ را تنظیم کنید (کاملاً افقی قرار گیرد).

تنظیم کاغذ

۳.

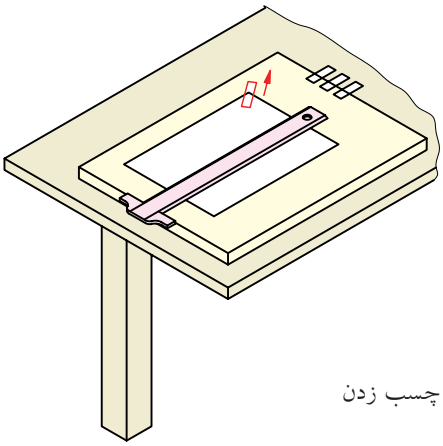

در حالی که کاغذ را با دست چپ نگه داشته‌اید و متوجه هستید که کوچک‌ترین حرکتی نداشته باشد، با دست راست یک تکه نوارچسب را به گوشه‌ی سمت راست کاغذ (و نیز تخته) بچسبانید.

– حدود ۱۰ میلی‌متر از چسب روی کاغذ باشد.

چسب زدن

۴. در همین حال تکه‌ی دوم چسب را در بالا سمت چپ بچسبانید. دقت کنید که ابتدا چسب روی کاغذ و سپس روی تخته قرار گیرد و در عین حال کمی به سمت بالا و چپ کشیده شود.

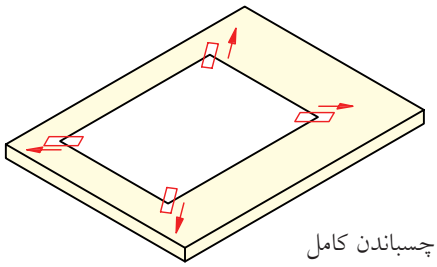

– به همین ترتیب، تکه‌های سوم و چهارم را نیز ابتدا روی کاغذ بچسبانید و با کمی کشیدن به سمت بیرون، به تخته بچسبانید. کاغذ شما باید کاملاً روی تخته قرار گرفته باشد و هیچ گونه ناصافی نداشته باشد.

چسباندن کامل

CarGeek.Live

CarGeek.Live

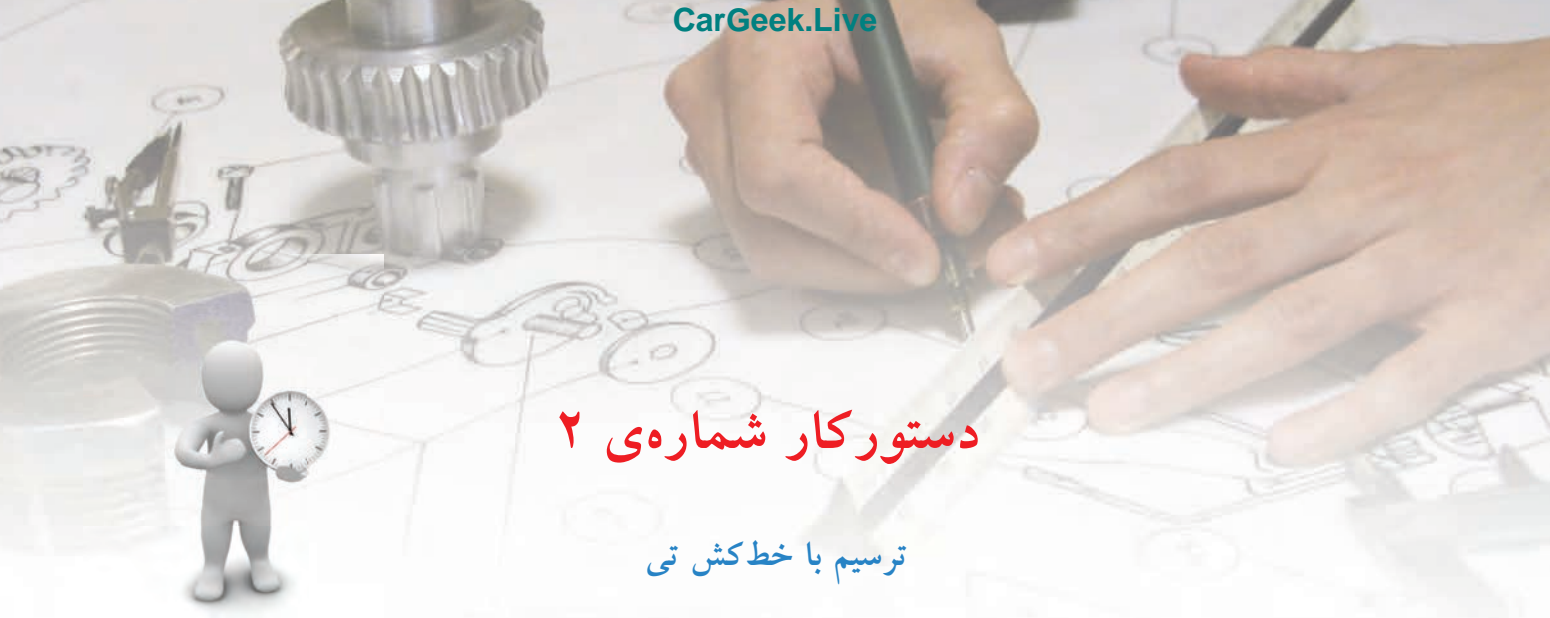

دستورکار شماره‌ی ۲

ترسیم با خط‌کش تی

(۱۵ دقیقه)

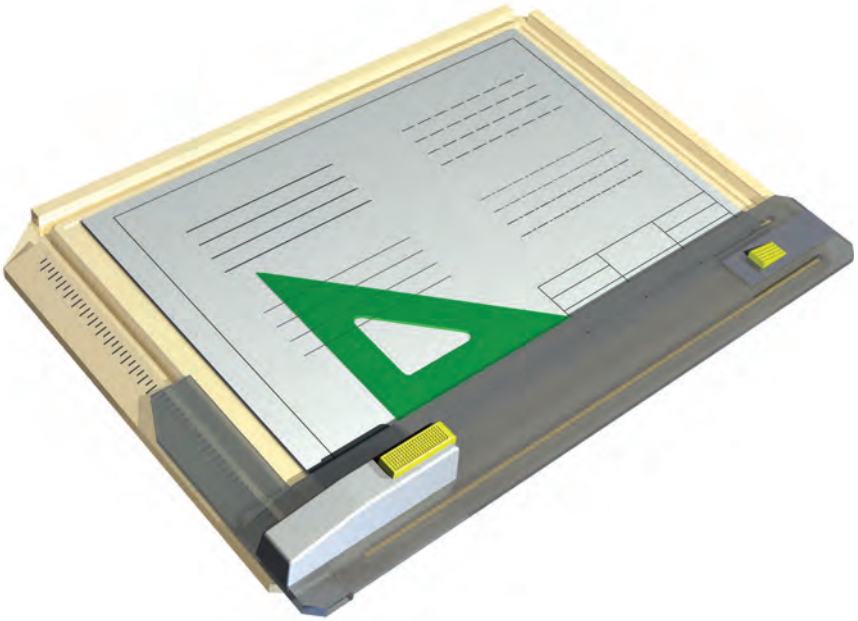

جدول ابزار

نام ابزار	مشخصات فنی	نام ابزار	مشخصات فنی
خط کش تی	ثابت	پاک‌کن	نرم
چسب	نواری	مدادتراش	معمولی
قیچی	کوچک	برس	مویی
کاغذ	A۴	لباس کار	روپوش سفید

CarGeek.Live

CarGeek.Live

مراحل ترسیم

۱.

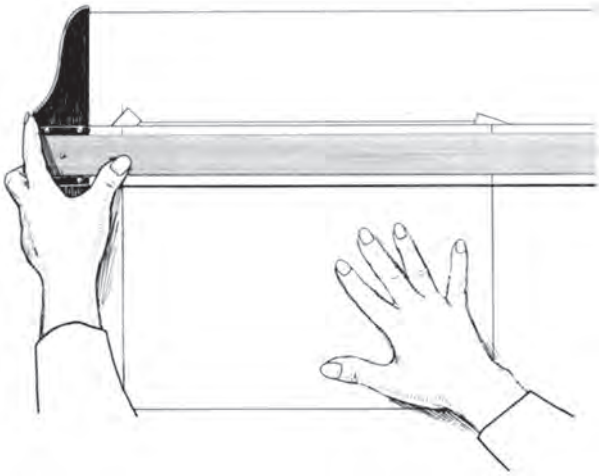

یک برگ کاغذ A٤ را بچسبانید.

– خط‌کش تی را به لبه‌ی سمت چپ تکیه دهید و با دست چپ، تماس کامل آن را با لبه حفظ کنید.

– همواره باید سر خط‌کش تی را کمی به سمت راست فشار دهید که تماس آن با لبه قطع نشود.

– در همین حال می‌توانید به راحتی، خط‌کش تی را به بالا یا پایین حرکت دهید.

۲.

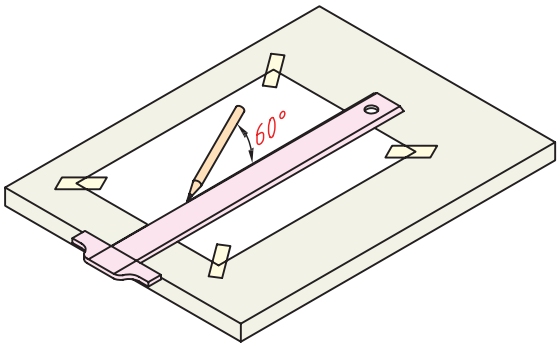

نوک مداد را به لبه‌ی بالایی خط‌کش تی تکیه دهید، به گونه‌ای که زاویه‌ی مداد با تخته حدود °٦٠ باشد.

– در موقع حرکت مداد، تا حد ممکن باید زاویه‌ی آن با تخته حفظ شود و تماس آن با خط‌کش تی قطع نشود.

۳.

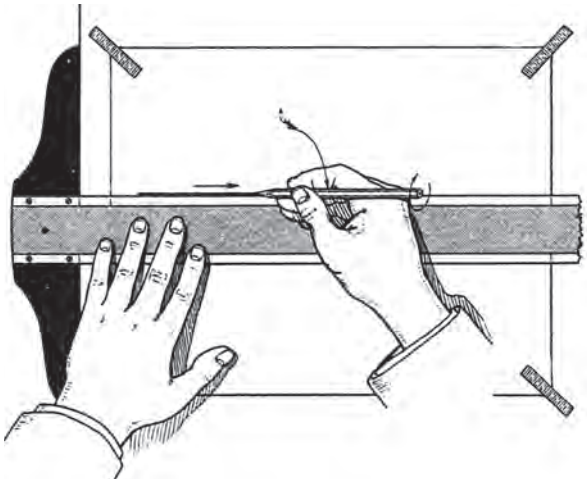

اگر خطی که می‌خواهید ترسیم کنید نزدیک به لبه‌ی سمت چپ کاغذ است، دست چپ را روی سر خط‌کش تی قرار دهید. به چگونگی آن کاملاً دقت کنید. ضمناً به جهت کشیدن خط (از چپ به راست) توجه کنید.

٤.

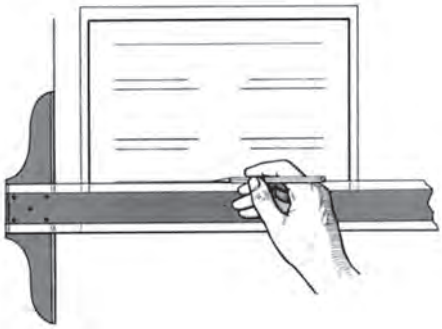

به ترتیب گفته شده، تی را بالا ببرید و یک خط از سمت چپ به راست بکشید.

– فشار مداد بر خط‌کش تی و کاغذ باید به‌گونه‌ای باشد که پهنای خط یکنواخت و یکدست شود.

– از بالا به پایین این کار را تکرار کنید.

– به همین ترتیب ۱۰ پاره‌خط ترسیم کنید.

CarGeek.Live

CarGeek.Live

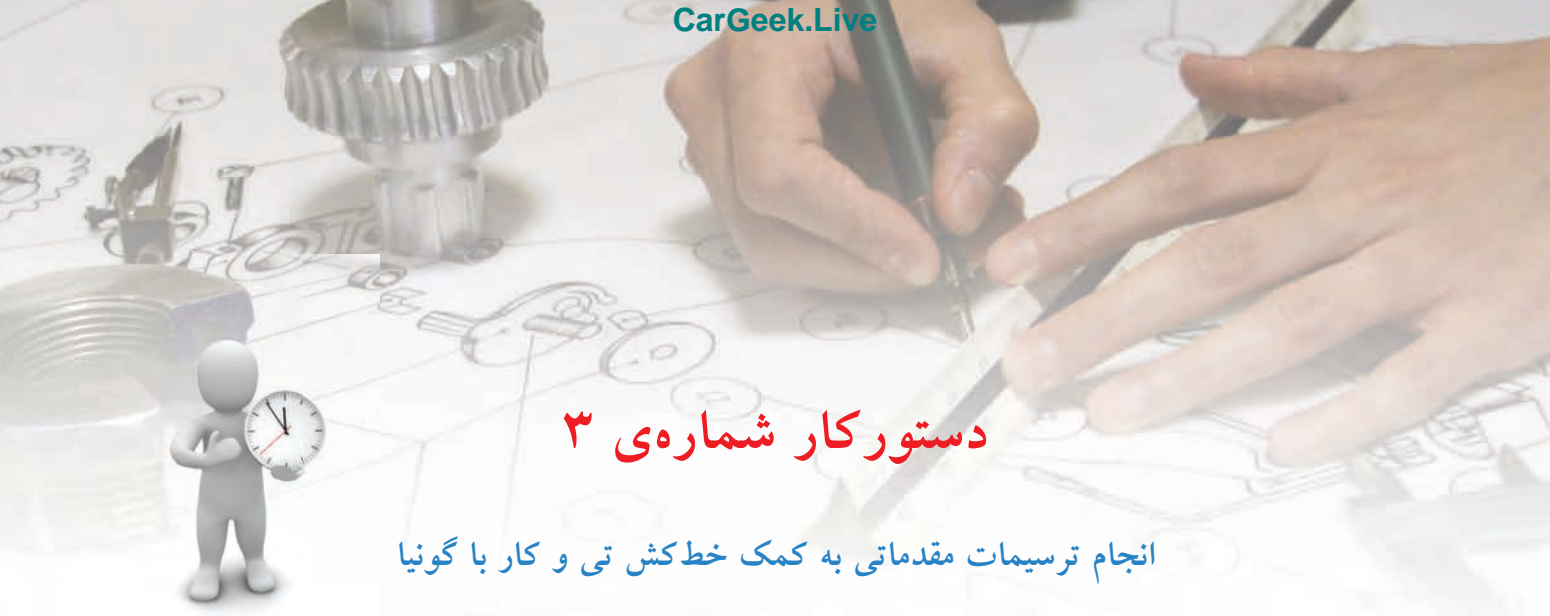

دستورکار شماره‌ی ۳

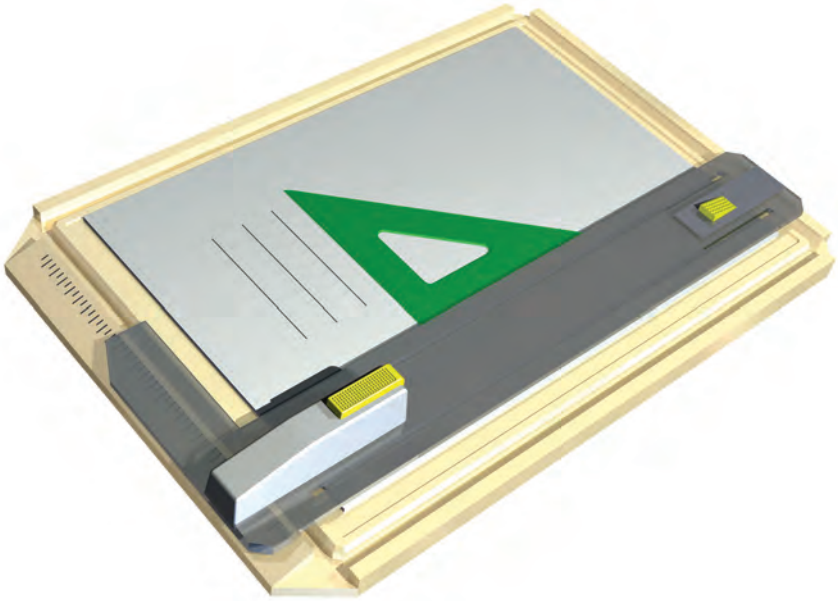

انجام ترسیمات مقدماتی به کمک خط‌کش تی و کار با گونیا

(۱۵ دقیقه)

جدول ابزار

نام ابزار	مشخصات فنی	نام ابزار	مشخصات فنی
میز نقشه‌کشی	حداقل ۷۰ × ۵۰	پاک‌کن	نرم
خط کش تی	ثابت	کاغذ شطرنجی	A۴
گونیا	۶۰° - ۳۰° و ۴۵°	برس	مویی
چسب	نواری	لباس کار	روپوش سفید
مداد	HB		

CarGeek.Live

CarGeek.Live

مراحل ترسیم

۱.

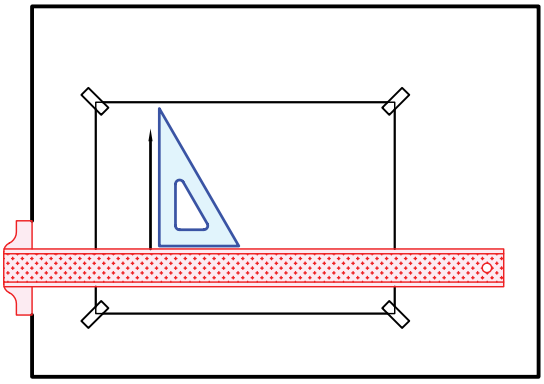

یک برگ کاغذ A۴ را بچسبانید.

– خط‌کش تی را روی تخته بگذارید و یک گونیا را بر آن تکیه دهید.

– با تنظیم زاویه‌ی مداد، در حالی که آن‌را به لبه‌ی بلند گونیا تکیه داده‌اید، یک خط از پایین به بالا رسم کنید.

۲.

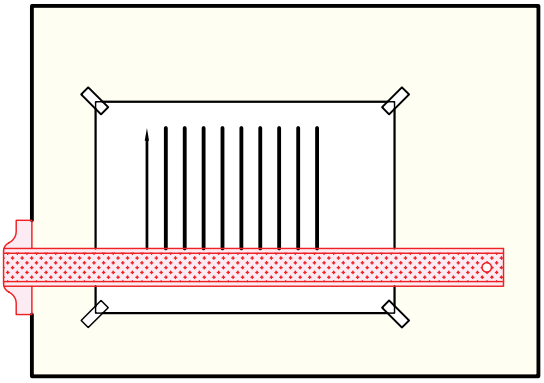

این کار را ده مرتبه تکرار کنید.

– با ثابت نگه‌داشتن خط‌کش تی و شروع از صفر گونیا، طول خط‌ها را، ۱۵۰ در نظر بگیرید.

– فاصله‌ی خط‌ها را دلخواه بگیرید.

– اگر فاصله‌ها مساوی باشد، اشکالی ندارد. آیا می‌توانید با مداد ضخامت خط‌ها را تنظیم کنید؟

۴. نقشه‌ی کامل شده را برای تأیید و ارزشیابی به هنرآموز محترم خود ارائه دهید.

CarGeek.Live

CarGeek.Live

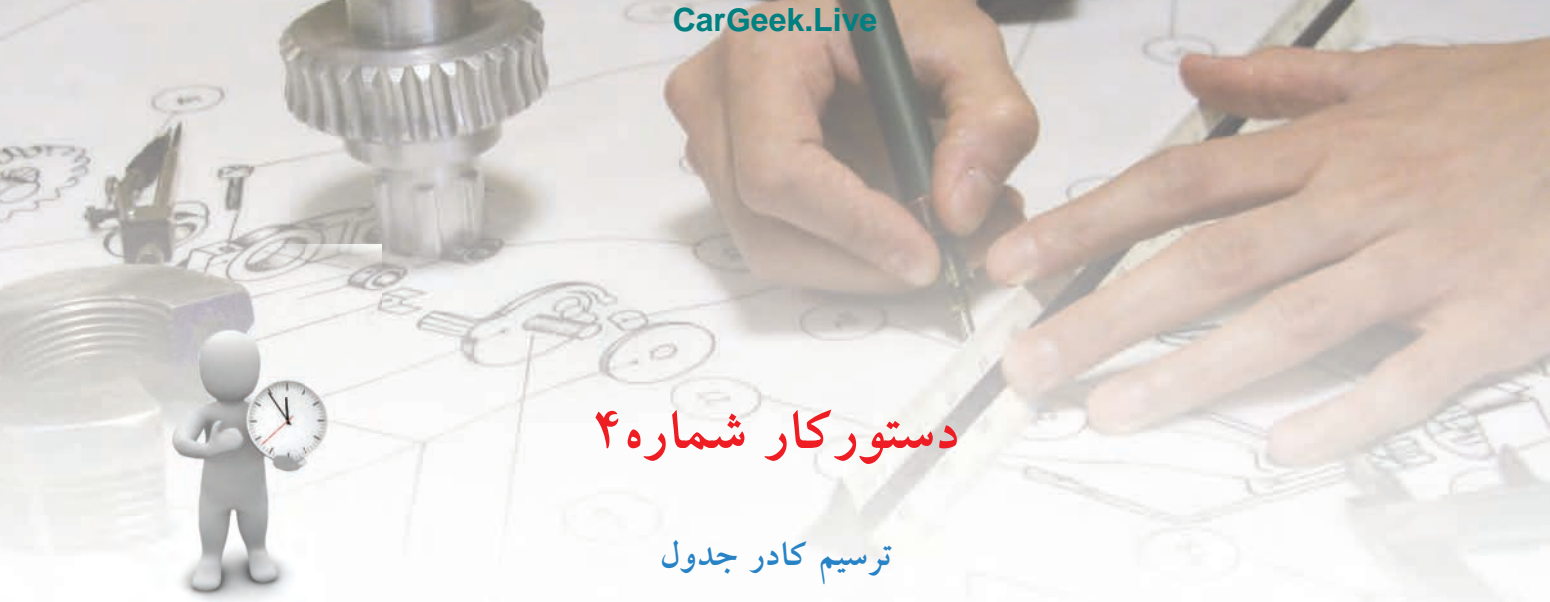

دستورکار شماره۴

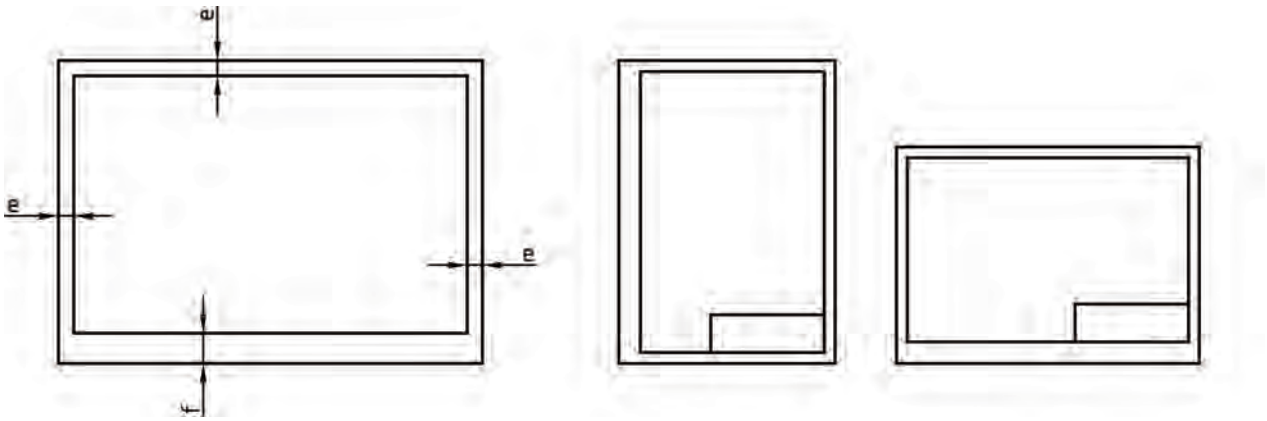

ترسیم کادر جدول

(۱۵ دقیقه)

جدول ابزار

نام ابزار	مشخصات فنی	نام ابزار	مشخصات فنی
خط کش تی	ثابت	تراش	معمولی
دوگونیا	۶۰° - ۳۰° و ۴۵°	کاغذ	A۴
چسب	نواری	برس	مویی
پاک‌کن	نرم	قیچی	کوچک
مداد	HB	لباس کار	روپوش سفید

CarGeek.Live

CarGeek.Live

مراحل ترسیم

۱.

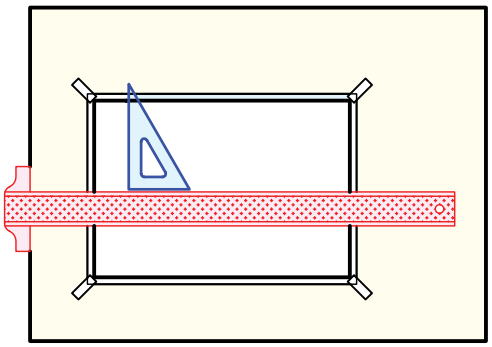

یک برگ کاغذ A۴ را افقی بچسبانید.

– بـه کمک گونیا، فاصلـه‌ی ۱۰ را از چهـار لبه‌ی کاغذ علامت بزنید (مثلاً یک نقطه بگذارید).

– دوخط افقی کادر را به کمک خط‌کش تی ترسیم کنید.

– آنگاه به کمک گونیای °۳۰ و لبه‌ی بلند آن دو خط عمود رسم کنید.

– کادر کامل شده است.

۲.

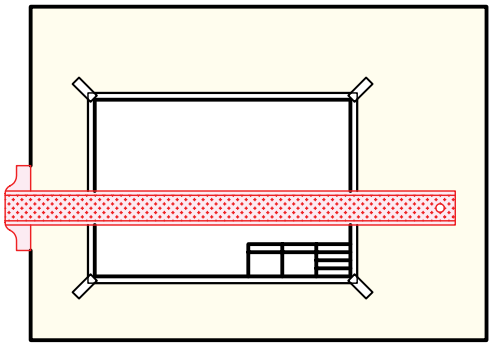

یـک جدول با اندازه‌های ۱۵۰×۴۰ در پایین و سـمت راست، چسبیده به کادر ترسیم کنید.

– داخـل جدول را مطابق آنچه قبـلاً در جدول دیده‌اید، خط‌کشی کنید.

– نام خود، نام هنرستان، شماره‌ی نقشه و تاریخ ترسیم را در آن بنویسید.

آیـا می‌توانید بگویید که فضای مفید کاغذ در حال حاضر چقدر است؟

۳.

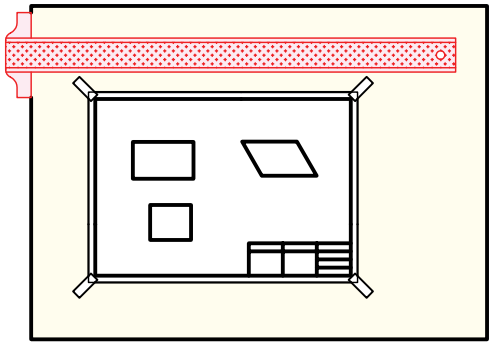

روی این برگه یک مستطیل به اندازه‌های ۷۰×۵۰، یک مربـع به ضلع ۵۰، یک متوازی‌الاضـلاع به ضلع بلند ۷۰ و ضلع کوچک ۴۵ ترسـیم کنید. زاویه‌ی ضلع کوچک با ضلع بزرگ °۶۰ است.

– قبل از انجام دادن کار، جای مناسـبی برای هر شکل در نظر بگیرید.

– پس از ترسـیم شـکل‌ها، کار خود را با دیگران مقایسه کنید. کدام منظم‌تر به نظر می‌رسد؟

۴. نقشه‌ی کامل شده را برای تأیید و ارزشیابی به هنرآموز محترم خود ارائه دهید.

CarGeek.Live

CarGeek.Live

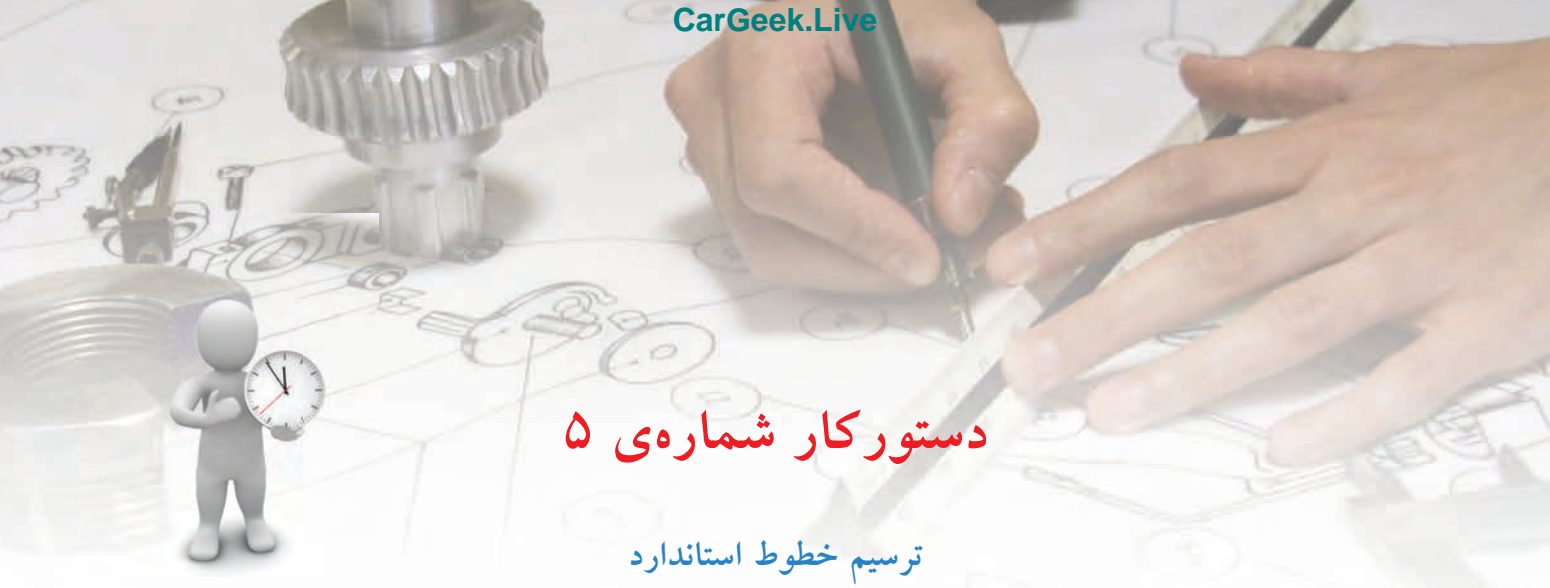

دستورکار شماره‌ی ۵

ترسیم خطوط استاندارد

(۲۰ دقیقه)

	ضخامت	مشخصات ترسیم
خط اصلی	۰/۵	0,5
خط چین - خط ندید	۰/۳۵	3 1
خط مسیر برشی	۰/۲۵ - ۰/۵	1 4 1
خط تقارن	۰/۲۵	1 1 5-20

جدول ابزار

نام ابزار	مشخصات فنی	نام ابزار	مشخصات فنی
خط کش تی	ثابت	تراش	معمولی
دوگونیا	۶۰° - ۳۰° و ۴۵°	کاغذ	A۴
چسب	نواری	برس	مویی
پاک‌کن	نرم	قیچی	کوچک
مداد	HB	لباس کار	روپوش سفید

CarGeek.Live

CarGeek.Live

مراحل ترسیم

۱. کاغذ A۴ را بچسبانید.

– کادر را ترسیم کنید. پهنای خطوط کادر ۰/۵ باشد.

– ده پاره خط یکسره به طول ۱۰۰ ترسیم کنید.

– این کار را به کمک خط‌کش تی انجام دهید.

– برای درستی پهنای آن (۰/۵) به جدول خط‌های استاندارد نگاه کنید.

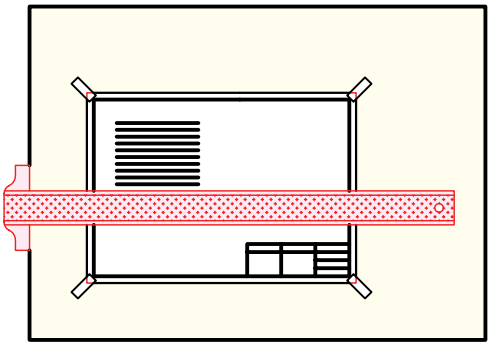

۲.

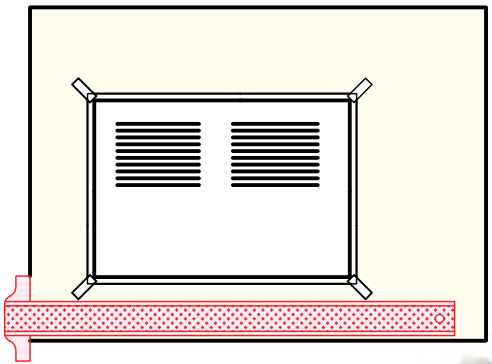

تعداد ۱۰ پاره خط به شکل خط‌چین و با طول کلی ۱۰۰ ترسیم کنید (در سمت راست خط‌های ترسیم‌شده).

– پهنای این خط را متوسط (۰/۳۵)، طول هر تکه ۳ و فاصله‌ی تکه‌ها را، ۱ در نظر بگیرید.

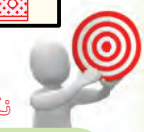

نکته

می‌توانید خط اول را با اندازه‌گیری ترسیم کنید، ولی برای خط‌های بعدی و رعایت تناسب آن‌ها، به اولین خطی که ترسیم کرده‌اید نگاه کنید. تعداد تکه‌های کوچک حدود ۲۴ تا ۲۶ مناسب است.

۳.

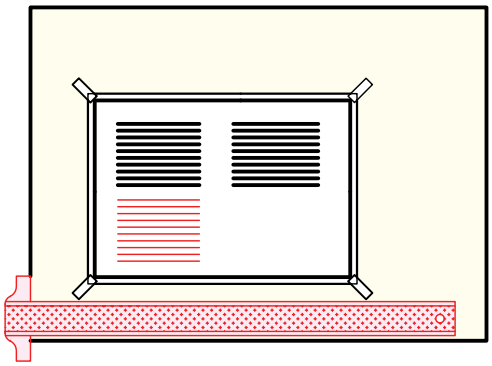

اکنون می‌توانید ۱۰ خط یکسره‌ی نازک در زیر خط‌های یکسره‌ی پهن (۰/۵) به پهنای ۰/۲۵ ترسیم کنید.

– طول این خط‌ها ۱۰۰ و تعدادشان ۱۰ خواهد بود.

۴.

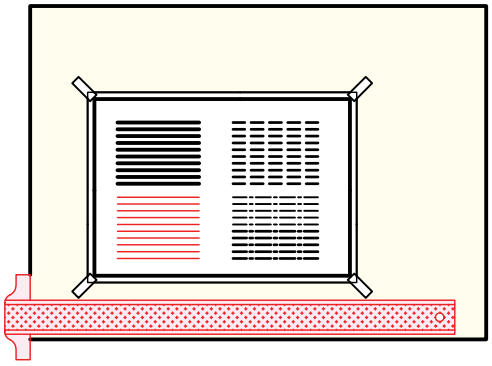

تعداد ۱۰ پاره خط به صورت «خط، محور» ترسیم کنید. پنج تا با پهنای ۰/۳۵ و پنج تا با پهنای ۰/۲۵.

– طول تکه‌های بلند ۱۰ باشد و طول تکه‌های کوچک برابر یک. همچنین فاصله‌ها به اندازه‌ی ۱ رعایت شود. توجه داشته باشید که فقط کار دقیق ارزشمند است.

۵. نقشه‌ی کامل شده را برای تأیید و ارزشیابی به هنر آموز محترم خود ارائه دهید.

CarGeek.Live

CarGeek.Live

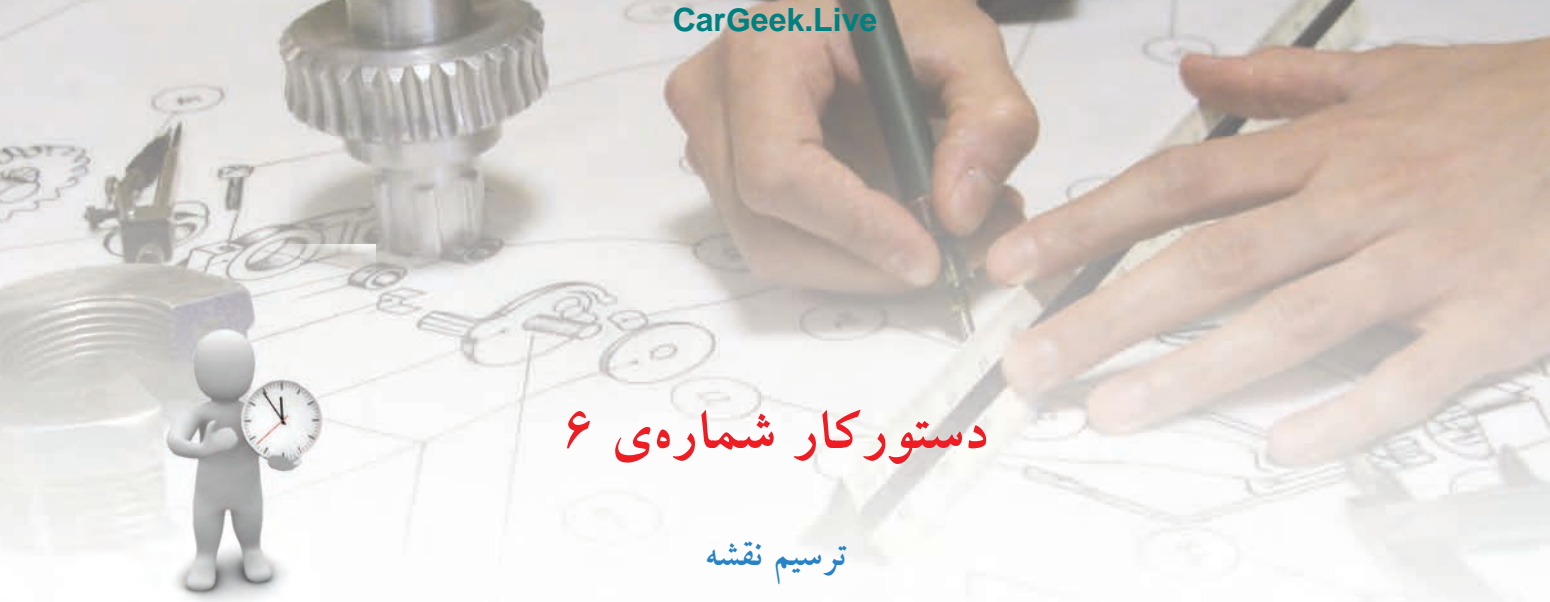

دستورکار شماره‌ی ۶

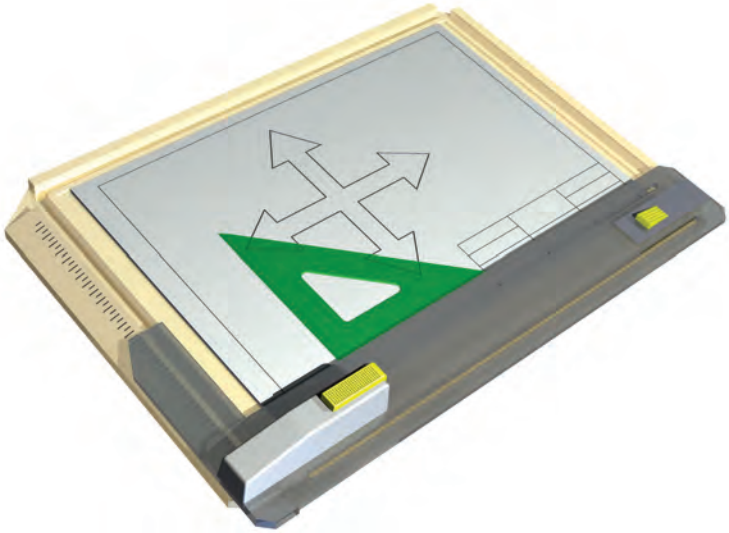

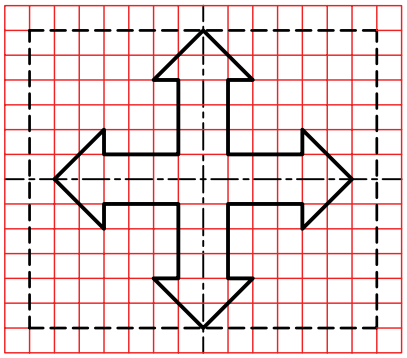

ترسیم نقشه

(۲۰ دقیقه)

جدول ابزار

نام ابزار	مشخصات فنی	نام ابزار	مشخصات فنی
خط کش تی	ثابت	تراش	معمولی
دوگونیا	۶۰° - ۳۰° و ۴۵°	کاغذ	A۴
چسب	نواری	برس	مویی
پاک‌کن	نرم	قیچی	کوچک
مداد	HB	لباس کار	روپوش سفید

CarGeek.Live

CarGeek.Live

مراحل ترسیم

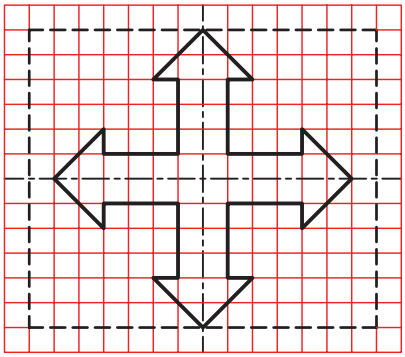

۱. کاغذ A۴ را افقی بچسبانید.

– کادر و جدول را ترسیم کنید.

– نقشه‌ی روبه‌رو را دقیقاً بررسی کنید.

– این نقشه باید با در نظر گرفتن هر مربع برابر ۱۰ دوباره ترسیم شود.

– خط‌ها باید مطابق نقشه باشد.

– پس از بررسی دقیق، پرسش‌های خود را با هنرآموز محترم خود در میان بگذارید.

۲.

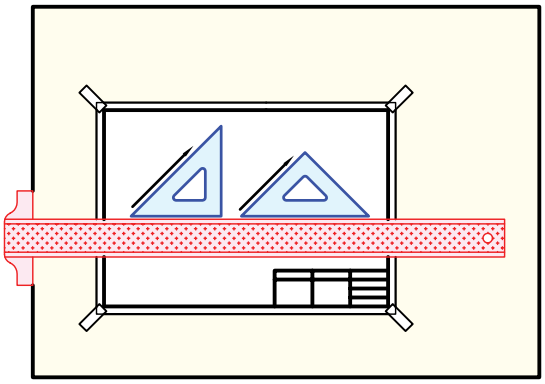

محدوده‌ی ۱۶۰×۱۴۰ را روی کاغذ خود تعیین کنید.

– می‌توانید ابتدا، خط‌های پهن (اصلی یا ضخیم) را ترسیم کنید.

– آنگاه خطوط خط چین را رسم کنید.

– برای کشیدن خطوطی که زاویه‌ی ۴۵° دارند، مستقیماً، گونیای ۴۵° را به کار برید.

۳. نقشه‌ی کامل شده را برای تأیید و ارزشیابی به هنر آموز محترم خود ارائه دهید.

CarGeek.Live

CarGeek.Live

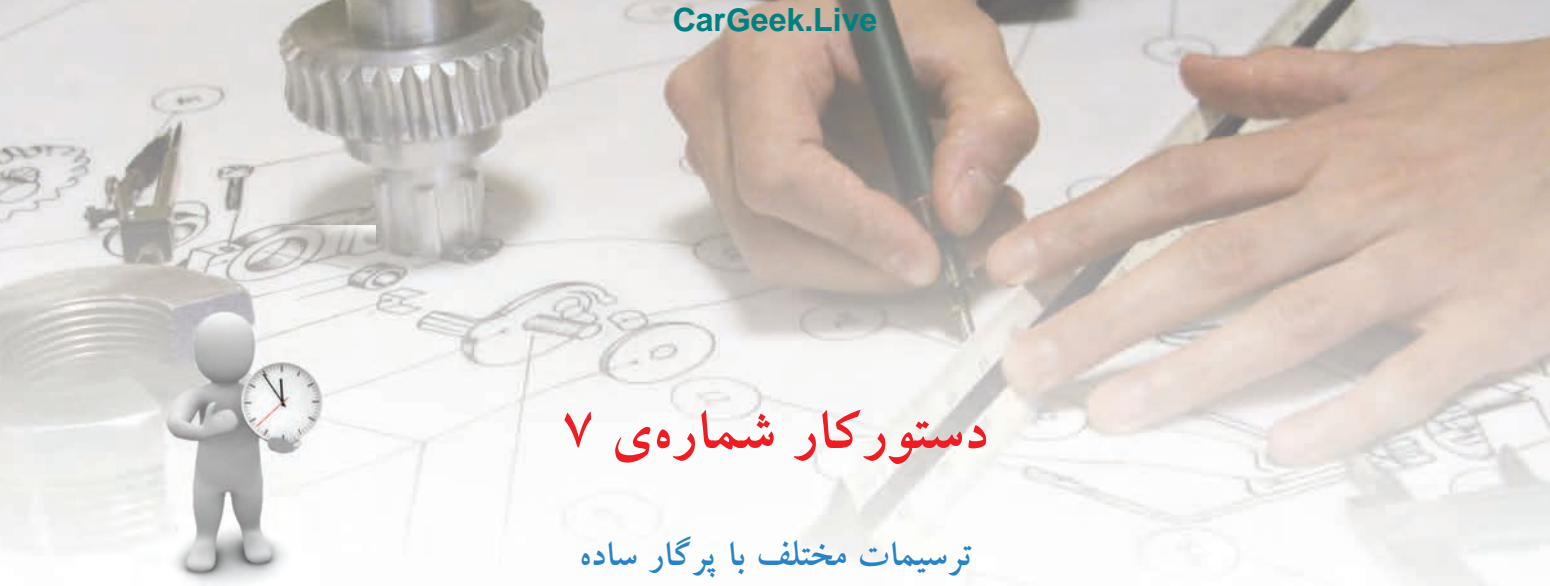

دستورکار شماره‌ی ۷

ترسیمات مختلف با پرگار ساده

(۲۰ دقیقه)

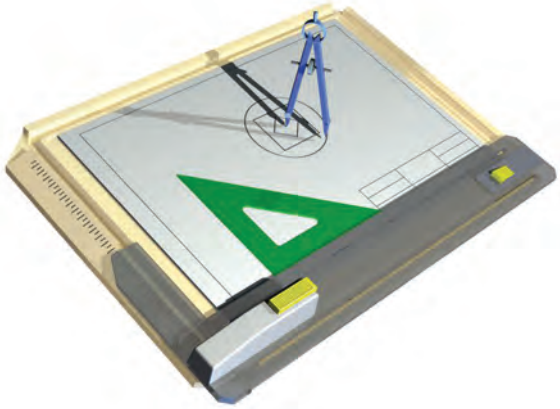

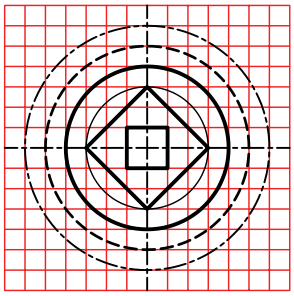

جدول ابزار

نام ابزار	مشخصات فنی	نام ابزار	مشخصات فنی
پرگار	ساده	تراش	معمولی
خط کش تی	ثابت	کاغذ	A۴
گونیا	۶۰° - ۳۰° و ۴۵°	برس	مویی
چسب	نواری	قیچی	کوچک
پاک‌کن	نرم	لباس کار	روپوش سفید
مداد	HB - F		

CarGeek.Live

CarGeek.Live

مراحل ترسیم

۱.

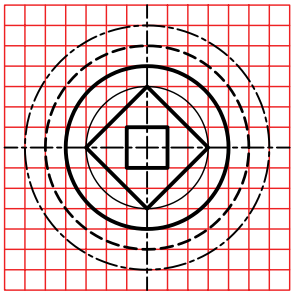

کاغذ A۴ را بچسبانید.

– کادر را به فاصله‌های ۱۰ تا لبه‌های سمت چپ، راست و بالا ترسیم کنید.

– فاصله‌ی کادر تا لبه‌ی، پایینی کاغذ ۲۰ باشد.

– طرح زیر را بررسی کنید.

– شـــکل را با در نظر گرفتن هر مربع برابر ۱۲ رسم کنید.

۲.

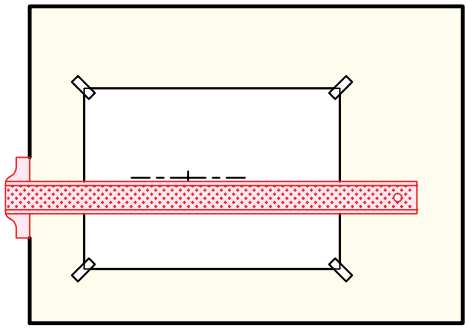

ابتدا مرکز شـــکل را به فاصله‌ی ۹۰ تا خط کادر بالا و سمت چپ انتخاب کنید.

– خط نقطه‌ی (خط محور) افقی را ترسیم کنید. طول هر تکه خط بلند برابر ۱۲ و فاصله‌ها و نقطه هر کدام ۱.

–برای ترسیم محور بالا، ابتدا نقطه‌ی ۱ میلی‌متری را در مرکز بگذارید و سپس به سمت راست و چپ، خط را ادامه دهید.

۳.

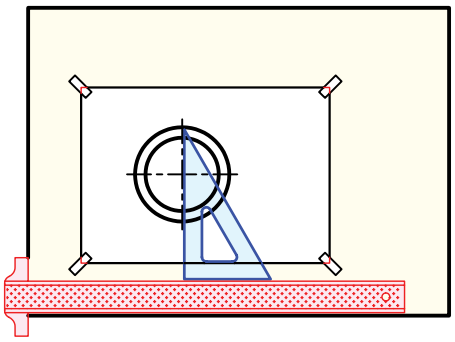

اکنون می‌توانید کار را ادامه دهید.

– خط محور عمودی را ترسیم کنید (با همان شرایط خط نقطه‌ی افقی و به کمک گونیا)

– دایره‌ای با خط نازک به قطر ۷۲ را ترسیم کنید.

–دایره‌ای به قطر ۹۶(دایره‌ی دوم) را با خط اصلی ترسیم کنید.

۴.

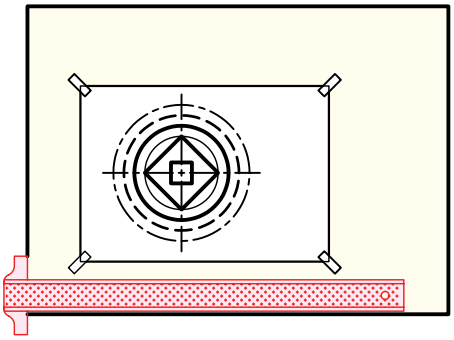

دایره‌ی سوم با خط چین ترسیم می‌شود.

– طول هر تکه خط ۳ و فاصله‌ی ۱ مناسب است.

– برای هدایت درســـت پـــرگار با هنرآمـــوز محترم خود مشورت کنید.

– دایره‌ی بعدی با خط نقطه اســـت که با شرایط گفته‌شده برای محورها، آن را ترسیم کنید.

– دو مربع موجود را نیز رسم کنید.

توجه: مقدار خروج خط محور از شکل ۱/۵ تا ۳ مناسب است (استاندارد حدود ۳).

۵. نقشه‌ی کامل‌شـــده را برای تأیید و ارزشیابی به هنرآموز محترم خود ارائه دهید.

CarGeek.Live

CarGeek.Live

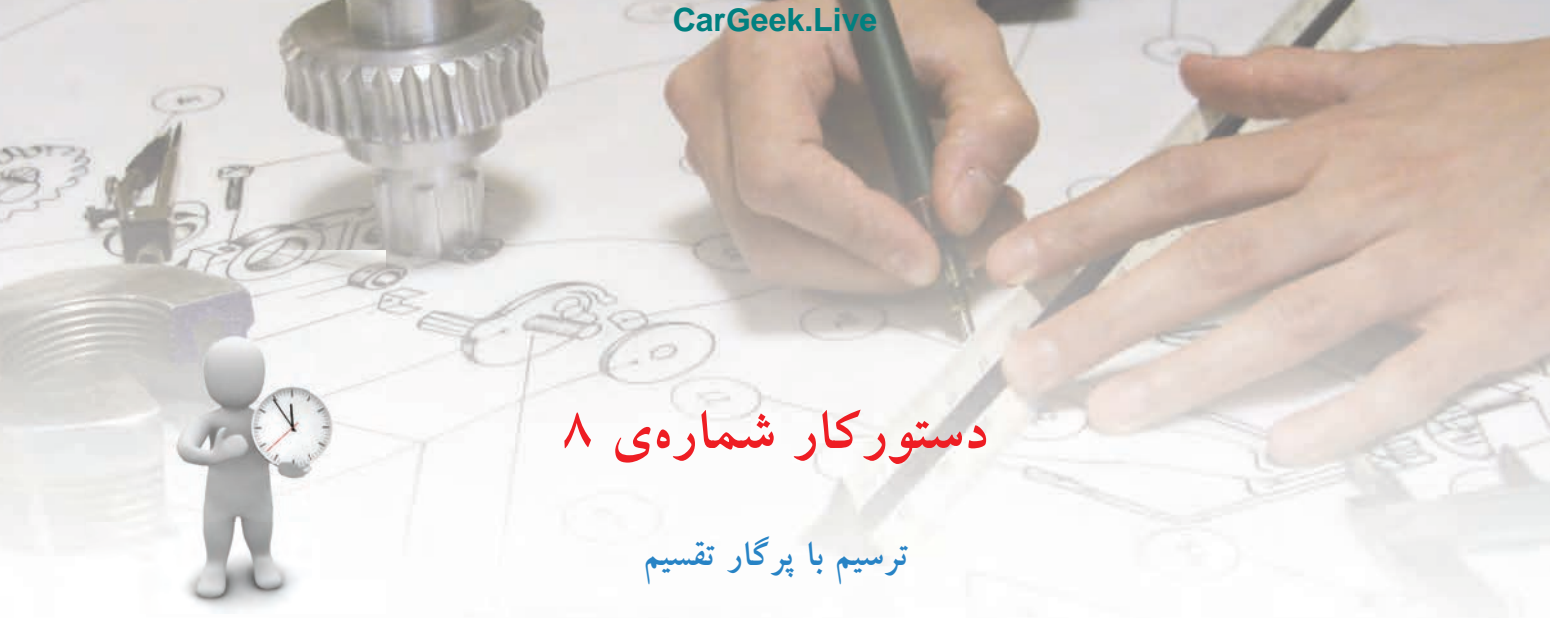

دستورکار شماره‌ی ۸

ترسیم با پرگار تقسیم

(دقیقه ۳۰)

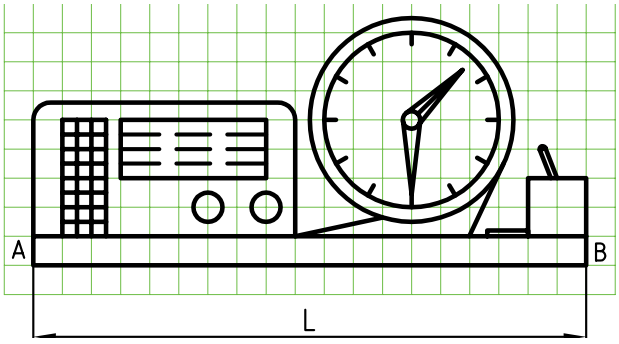

جدول ابزار

نام ابزار	مشخصات فنی	نام ابزار	مشخصات فنی
پرگار	ساده	تراش	معمولی
پرگار	تقسیم	مداد	HB - F
خط‌کش تی	ثابت	کاغذ	A۴
دوگونیا	۶۰° - ۳۰° و ۴۵°	برس	مویی
چسب	نواری	قیچی	کوچک
پاک‌کن	نرم	لباس کار	روپوش سفید

CarGeek.Live

CarGeek.Live

مراحل ترسیم

۱.

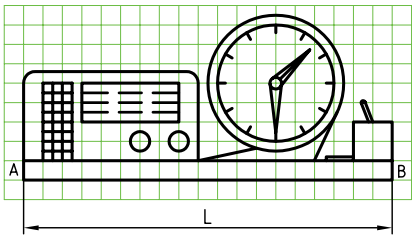

کاغذ A۴ را بچسبانید.

– کادر را به فاصله‌های ۱۰و ۲۰ ترسیم کنید.

– طرح زیر را بررسی کنید.

– شکل باید با در نظر گرفتن هر مربع برابر ۱۰ ترسیم شود.

– نقطه‌ی A را برای شروع کار انتخاب کنید.

۲.

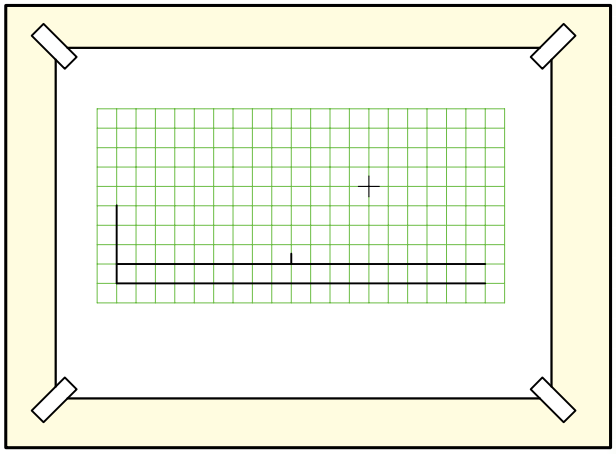

نقطه‌ی A را به فاصله‌ی ۲۰ از سمت چپ کادر و به فاصله‌ی ۱۲۰ تا خط بالای کادر در نظر بگیرید.

– خط افقی، شروع از A را خیلی نازک و کم‌رنگ ترسیم کنید (طول آن فعلاً مشخص نیست)

– خط بلند دوم را موازی با آن و نازک ترسیم کنید.

– مرکز ساعت را مشخص کنید.

۳.

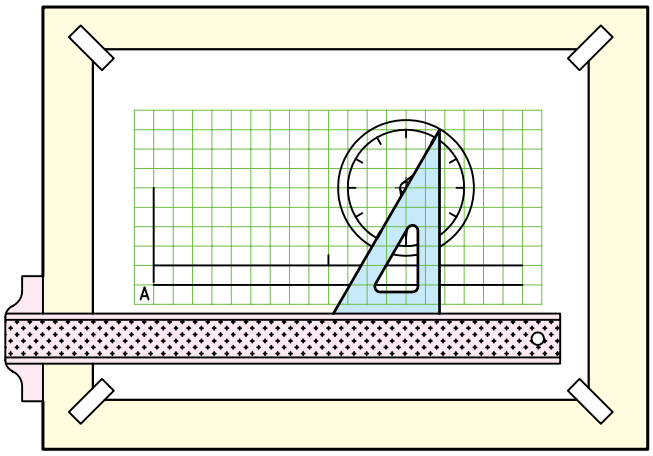

دایره‌های ساعت را ترسیم کنید.

– به کمک گونیای ۶۰°–۳۰°، جای شماره‌های ساعت را مشخص کنید.

– برای این کار کافی است که گونیا را طوری روی خط‌کش تی بگذارید که امتداد وتر گونیا از مرکز ساعت بگذرد.

– ساعت و عقربه‌های آن را کامل کنید.

۴.

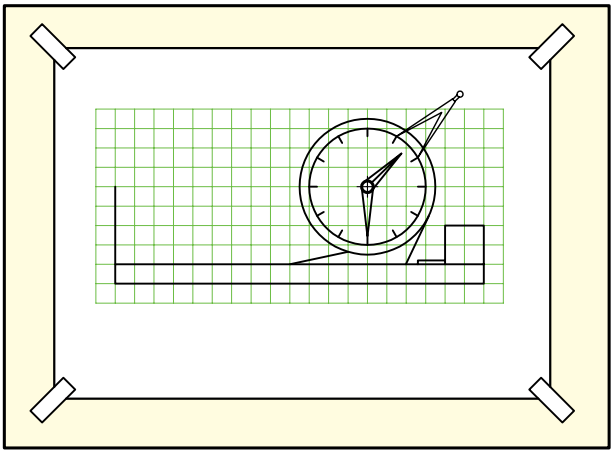

دهانه‌ی پرگار تقسیم را به اندازه‌ی یکی از تقسیمات ساعت، مثلاً فاصله‌ی ۱ تا ۱۲ (شماره‌های ساعت) روی دایره‌ی داخلی باز کنید.

CarGeek.Live

CarGeek.Live

۵.

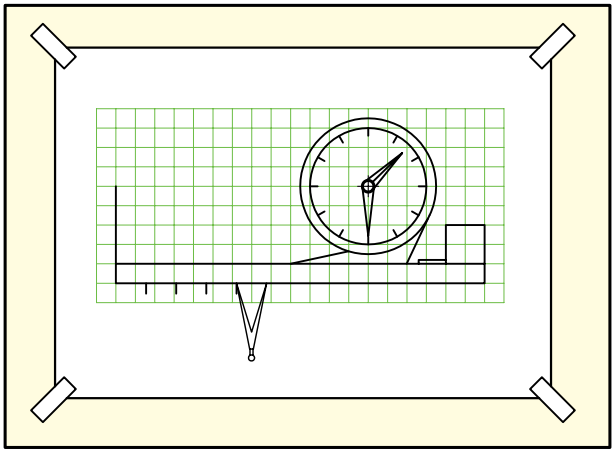

L برابر محیط این دایره اســت، پس با پرگار تقســیم تنظیم شده، ۱۲ بار روی خط افقی، از نقطه‌ی شروع A، علامت بزنید.

– AB، برابر محیط دایره به دست آمده است.

۶.

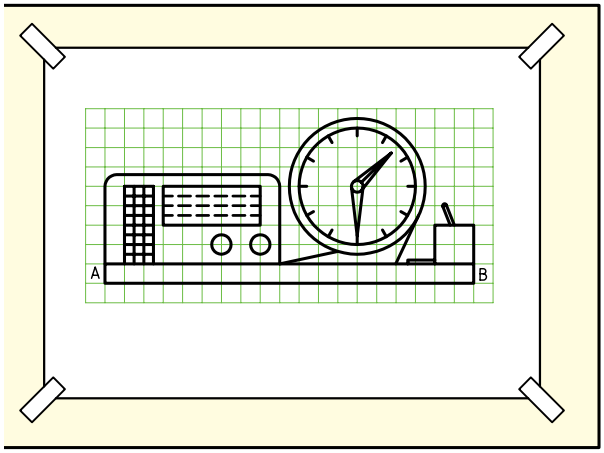

پایه را تکمیل کنید. لیوان، جامدادی و برگه‌های یادداشت کنار آن را هم اضافه کنید.

۷. با ترسیم رادیو و رسم جدول، نقشه کامل خواهد شد.

۸. نقشه‌ی کامل‌شده را برای تأیید و ارزشیابی به هنرآموز محترم خود ارائه دهید.

CarGeek.Live

CarGeek.Live

ارزشیابی پایانی

◄ نظری

۱. چگونگی آماده به کار بودن خط‌کش تی، گونیا و پرگارها را شرح دهید.

۲. چگونگی چسباندن کاغذ را توضیح دهید.

۳. چگونگی کار با پرگارها را توضیح دهید.

۴. چگونگی کشیدن زاویه‌های گوناگون به کمک دو گونیا و تی را بنویسید.

۵. خط‌های افقی و عمودی، چگونه ترسیم می‌شود؟

CarGeek.Live

CarGeek.Live

عملی

۱.

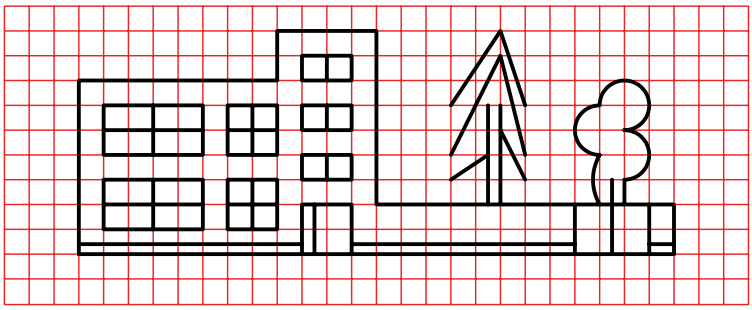

طرح زیر را با در نظر گرفتن هر مربع برابر ۱۰ و با رعایت دقیق تناسب خطها ترسیم کنید.

۲.

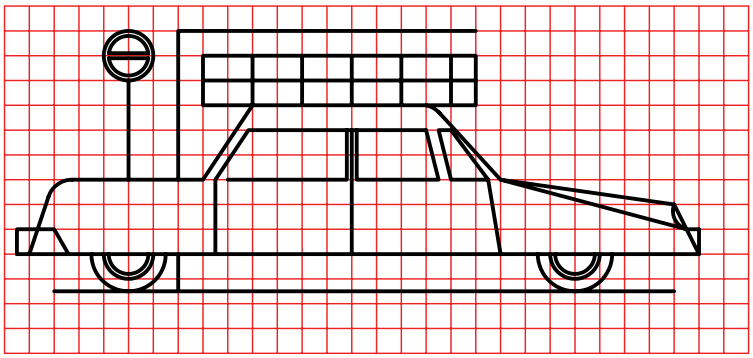

طرح زیر را با در نظر گرفتن هر مربع برابر ۱۰ و با رعایت دقیق تناسب خطها ترسیم کنید.

– در صورت تمایل می‌توانید در آن تغییراتی هم بدهید.

۳.

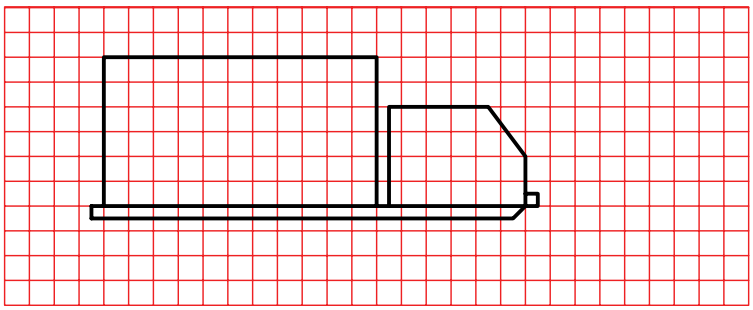

طرحی ناتمام از یک کامیون ترسیم شده است. یکی از دو کار را انجام دهید:

الف) طرح را تکمیل کنید.

ب) طرحی از خود ترسیم کنید. هر مربع برابر ۱۰، در نظر گرفته شود.

۴. نقشه‌ای دلخواه (با فکر خود) ترسیم کنید. در این نقشه رعایت تناسب خطها الزامی است. خطها تماماً باید با وسایل ترسیم شود. بهترین طرح با نظر خود هنرجویان برگزیده خواهد شد.

CarGeek.Live

CarGeek.Live

توانایی انجام ترسیم‌های هندسی

پس از آموزش این توانایی، از فراگیر انتظار می‌رود:

- مفهوم ترسیم هندسی را بیان کند.
- ترسیم‌های هندسی مهم را نام ببرد.
- ترسیم‌های هندسی را انجام دهد.
- از ترسیم هندسی در نقشه‌های صنعتی استفاده کند.

ساعات آموزش		
نظری	عملی	جمع
۳	۵	۸

CarGeek.Live

CarGeek.Live

پیش آزمون

۱. موازی بودن دو خط یعنی چه؟

۲. فاصله‌ی یک نقطه تا یک خط به چه معناست؟

۳. دو خط نسبت به هم چه حالت‌هایی می‌تواند داشته باشد؟

۴. زاویه یعنی چه؟

۵. مربع را چگونه تعریف می‌کنید؟

۶. یک مستطیل چگونه شکلی است؟

۷. آیا می‌توان مستطیل را نوعی متوازی‌الاضلاع دانست؟

۸. شکل خاص و معروف متوازی‌الاضلاع کدام است؟

۹. چگونه می‌توانید یک مربع بسیار دقیق ترسیم کنید؟

۱۰. چگونه می‌توانید تحقیق کنید که یک مستطیل دقیق است یا نه؟

۱۱. اصولاً، دقیق ساخته شدن یک شکل (مانند مربع یا مستطیل) چه ارزشی دارد؟

۱۲.

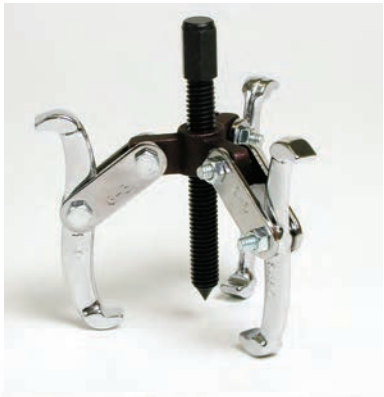

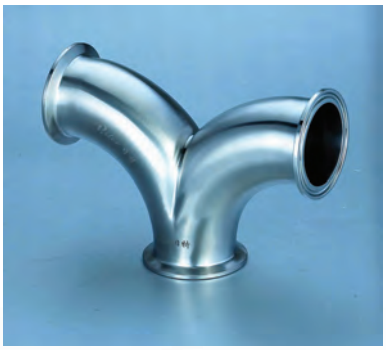

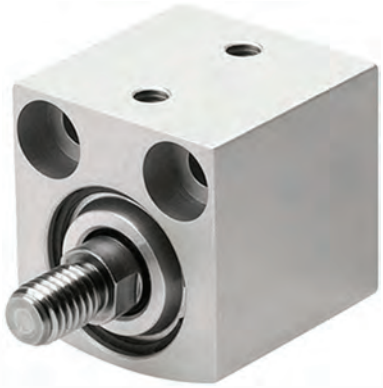

در قطعات صنعتی زیر کدام اشکال هندسی به کار رفته است؟

CarGeek.Live

CarGeek.Live

ترسیم‌های هندسی ساده

یک ترسیم هندسی در حقیقت نقشه‌ای است که در کشیدن آن باید از قضیه‌های هندسی استفاده کنیم. به عبارت دیگر، درستی هر کاری که انجام می‌شود باید از نظر هندسی ثابت شده باشد. شکل زیر دو نقشه‌ی هندسی را معرفی می‌کند. اکنون برخی از این روش‌های ترسیم هندسی را که اهمیت بیشتری دارد بررسی می‌کنیم.

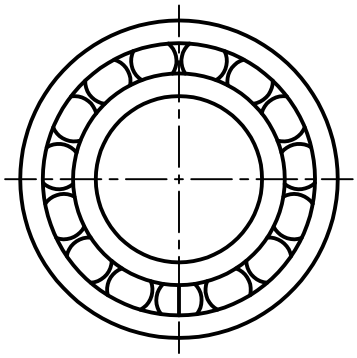

بلبرینگ

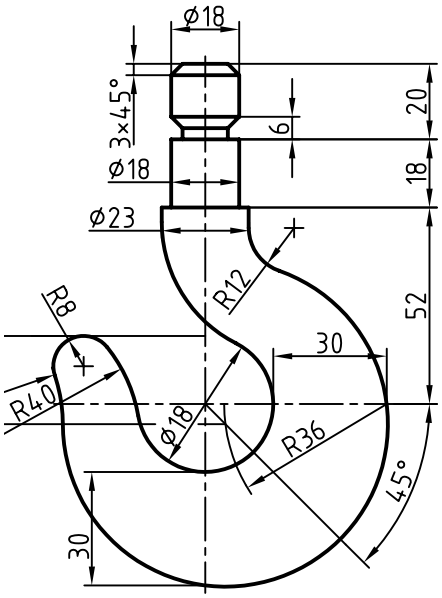

قلاب

ترسیم عمودمُنَصِّف

عمودمنصف AB خطی است که علاوه بر آنکه بر AB عمود است آن را نصف هم می‌کند.

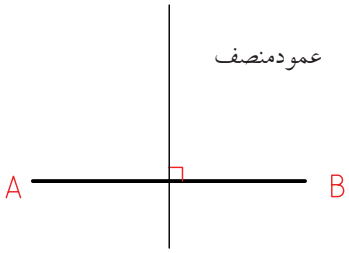

پرسش: پاره‌خط AB را به دو قسمت مساوی تقسیم کنید.

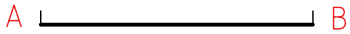

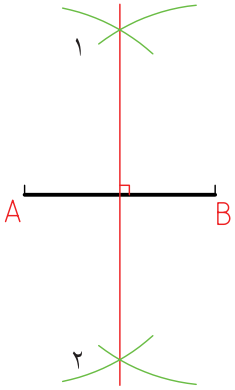

مراحل ترسیم:

– دهانه‌ی پرگار ساده را به اندازه‌ی دلخواه باز می‌کنیم. (بیشتر از نصف طول AB)

– به مرکز A کمان بزرگی ترسیم می‌کنیم.

– به مرکز B کمان دیگری ترسیم می‌کنیم. دقت داریم که دهانه‌ی پرگار ثابت باشد.

– از برخورد دو کمان، نقطه‌های ۱ و ۲ به دست می‌آید. خط $\overline{۱۲}$ عمودمنصف است.

ترسیم زاویه

پرسش: زاویه‌ی ۶۰ درجه‌ی دقیق را ترسیم کنید.

CarGeek.Live

CarGeek.Live

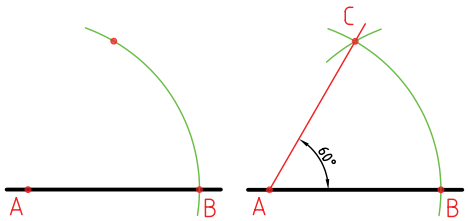

مراحل ترسیم:

۱. یک خط دلخواه ترسیم می‌کنیم.

– خط هر چه بلندتر باشد، بهتر است.

– نقطه‌ای را روی آن مشخص می‌کنیم، مانند A.

– به مرکز A کمان بزرگی ترسیم می‌کنیم. نقطه‌ی برخورد کمان را با خط، نقطه‌ی B می‌نامیم.

۲. با همان شعاع کمانی از B رسم می‌کنیم تا کمان اول را در C قطع کند.

– A را به C وصل می‌کنیم.

– $C\hat{A}B$ یک زاویه‌ی دقیق ۶۰° است.

ترسیم نیمساز زاویه

نیمساز خطی است که زاویه را نصف می‌کند.

پرسش : نیمساز زاویه‌ی $B\hat{A}C$ را ترسیم کنید.

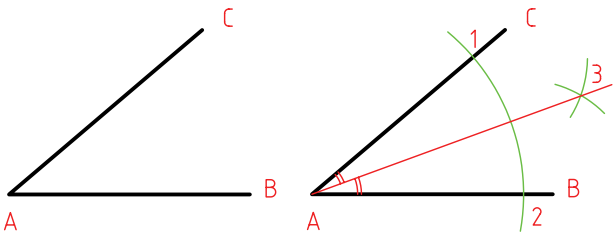

مراحل ترسیم:

– دهانه‌ی پرگار را به اندازه‌ی دلخواه باز می‌کنیم.

– به مرکز A، یک کمان ترسیم می‌کنیم تا نقاط ۱ و ۲، روی دو ضلع زاویه مشخص شود.

– به مرکزهای ۱ و ۲، دو کمان رسم می‌کنیم تا نقطه‌ی ۳ به دست آید.

– از A به ۳ وصل می‌کنیم. $\overline{A۳}$، نیمساز است.

ترسیم خطی موازی با یک خط معین

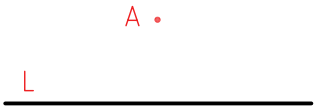

پرسش: خط L و نقطه‌ی A را داریم.از A خطی موازی با L ترسیم کنید.

مراحل ترسیم:

نظر به اهمیت زیاد این مسئله، سه روش برای حل آن پیشنهاد می‌شود.

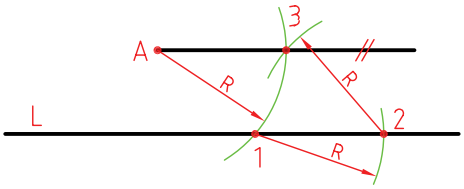

روش اول

– دهانه‌ی پرگار را به اندازه‌ی دلخواه باز و کمانی به مرکز A رسم می‌کنیم تا نقطه‌ی ۱ به دست آید.

– به مرکز ۱ و با همان شعاع، کمان دیگری رسم می‌کنیم تا ۲ مشخص شود.

–به مرکز ۲ و با همان شعاع کمانی رسم می‌کنیم تا ۳ به دست آید.

– A را به ۳ وصل می‌کنیم. این خط موازی با L است.

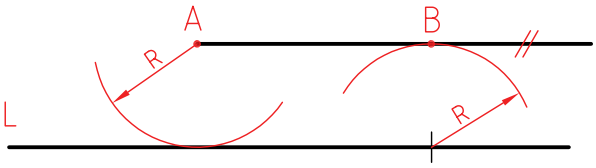

روش دوم

– سوزن پرگار را روی A قرار داده و دهانه‌ی پرگار را آن‌قدر باز می‌کنیم که بتوانیم کمانی مماس بر L رسم کنیم (R).

– با این اندازه، سوزن پرگار را روی L قرار می‌دهیم و کمانی ترسیم می‌کنیم.

–از A بر این کمان مماس می‌کنیم. خط AB با L موازی است.

CarGeek.Live

CarGeek.Live

روش سوم، روش دو گونیا

شاید یکی از مهم‌ترین ترسیمات همین روش است که به آن «روش دوگونیا» می‌گویند.

۱.

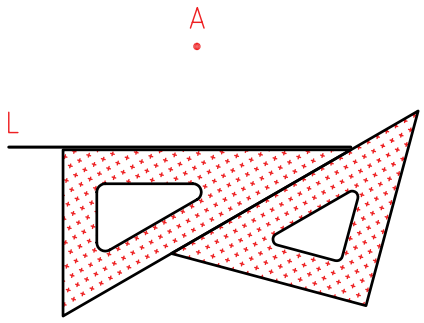

ابتدا یک ضلع از یک گونیا را دقیقاً با L، مطابق می‌کنیم.

– در حالی که این گونیا را با دست چپ، ثابت نگه‌داشته‌ایم، گونیای دوم را به آن تکیه می‌دهیم.

۲.

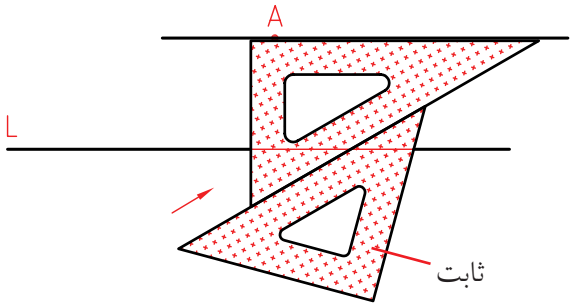

اکنـون در حالی که گونیای دوم را ثابت نگه می‌داریم، گونیای اول را حرکت می‌دهیم.

– ضلـع گونیای متحرک، می‌تواند خط‌های موازی با L را ارائه دهد.

– زمانی که لبه‌ی گونیا با A هماهنگ شده، خط مورد نظر را ترسیم می‌کنیم.

ترسیم خطی عمود بر خط دیگر

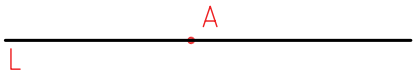

پرسـش: خط عمـود بر L از نقطه‌ی A را ترسـیم کنید.

(حالت اول A روی خط)

مراحل ترسیم:

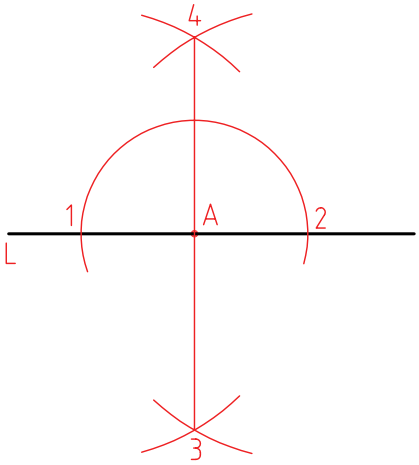

– دهانه‌ی پرگار را به اندازه‌ی دلخواه باز کرده به مرکز A دایره‌ای رسم می‌کنیم تا ۱ و ۲ به دست آید.

– بـه مرکزهـای ۱و۲ دو کمـان با شـعاع برابر ترسـیم می‌کنیم.

– سـپس دو نقطه‌ی ۳ و ۴ را مشخص و ۳ را به ۴ وصل می‌کنیم. $\overline{۳۴}$ بر L عمود است.

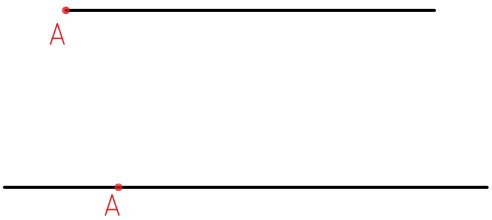

(حالت دوم، A در انتهای L)

برای حل مسـئله، کافی است L را کمی ادامه دهیم تا حالت مسئله‌ی قبل به دست آید.

– اکنون می‌توانیم آن را به روش پیشین حل کنیم.

CarGeek.Live

CarGeek.Live

ترسیم یک مثلث با داشتن سه ضلع

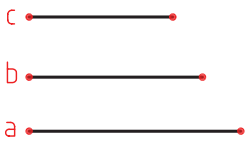

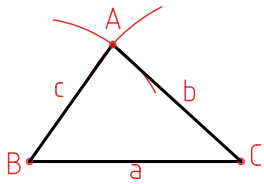

پرسش: مثلث با سه ضلع معلوم a و b و c را ترسیم کنید.

مراحل ترسیم:

– یکی از اضلاع مثلاً a را در جایی دلخواه ترسیم می‌کنیم.

– دهانه‌ی پرگار را به اندازه‌ی b باز و به مرکز یک سر خط، یعنی c کمان می‌زنیم.

– دوباره دهانه‌ی پرگار را به اندازه‌ی c باز می‌کنیم و به مرکز B، کمان می‌زنیم تا A مشخص شود.

– مثلث ABC را کامل می‌کنیم.

ترسیم چندضلعی‌های منتظم

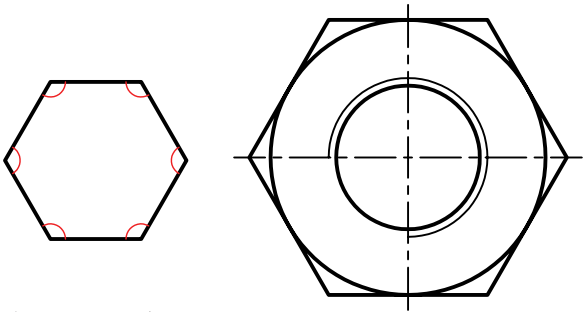

به شکلی که دارای ضلع‌های مساوی و زاویه‌های برابر باشد، «چندبر» یا «چندضلعی منتظم» گویند، آن‌ها کاربردهای صنعتی بی‌شمار دارند. شکل زیر نمونه‌ای را نشان می‌دهد.

مهره — چندبر (چندضلعی منتظم)

در نمونه‌هایی دیگر، برای تعیین مرکز سوراخ‌ها و یا جای تیغه‌ها، از خواص چندبرها استفاده شده است.

معمول است که برای ترسیم یک چندضلعی منتظم، دایره‌ای ترسیم شود و آنگاه، تقسیمات مساوی در آن انجام پذیرد و سپس چندبر ساخته شود.

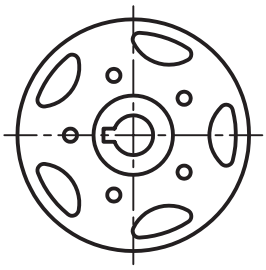

چرخ لنگر

اکنون چگونگی ترسیم چندضلعی‌های پیچیده‌تر را بررسی می‌کنیم.

در همه‌ی موارد، ابتدا دایره‌ی محیطی چندضلعی ترسیم می‌شود. به‌طور معمول، منظور از عبارت مثلاً پنج‌ضلعی همان پنج‌ضلعی منتظم است (بنابراین معمولاً کلمه‌ی منتظم را به کار نمی‌بریم).

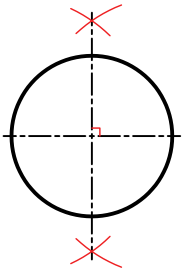

ترسیم قطر به روش عمودمنصف

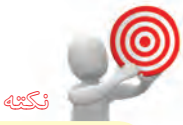

در همه‌ی موارد باید دو خط عمود بر هم، به روش عمودمنصف ترسیم شود (نه با گونیا!). آن‌ها دو قطر عمود بر هم دایره‌اند. دقت کنید که هر چه خط‌ها را نازک‌تر ترسیم کنید، نتیجه‌ی بهتری می‌گیرید.

CarGeek.Live

CarGeek.Live

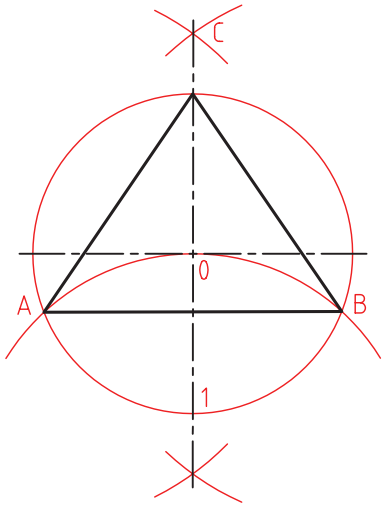

سه‌ضلعی

ترسیم سه‌ضلعی منتظم در دایره

مراحل ترسیم:

– خطی افقی ترسیم و به روش عمودمنصف خطی بر آن عمود می‌کنیم. محل تقاطـــع را مرکز دایره قرار می‌دهیم. دایره را ترسیم می‌کنیم.

– بدون تغییر شـــعاع، به مرکز ۱ کمان رسم می‌کنیم. نقاط A و B، دو گوشه‌ی سه‌ضلعی هستند.

– نقطه‌ی C، گوشه‌ی سوم است.

چهارضلعی

ترسیم چهارضلعی منتظم (مربع) در دایره

مراحل ترسیم (بررسی در دو حالت):

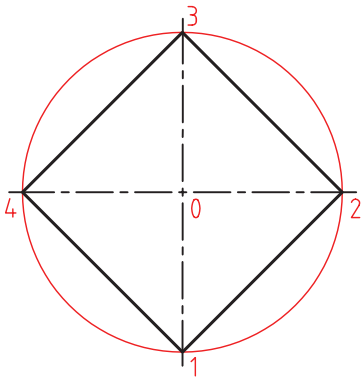

الف) دایره را رسم می‌کنیم.

– کافی است، نقاط ۳،۲،۱ و ٤ را به هم وصل کنیم.

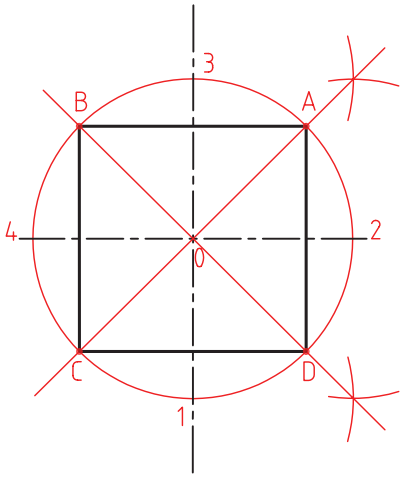

ب) می‌توان ابتدا نیمســـازها را ترسیم کرد و پس از تعیین نقاط A، B، C، و D آن‌ها را به هم وصل کرد.

پنج‌ضلعی

ترسیم پنج‌ضلعی منتظم در دایره

مراحل ترسیم:

۱.

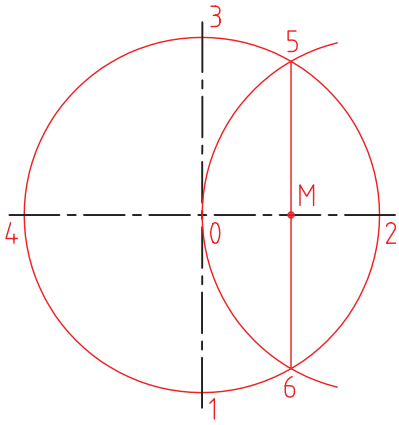

دایره را رسم می‌کنیم.

– به مرکز ۲ و با همان شـــعاع کمانـــی می‌زنیم تا نقاط ۵ و ٦ به دســـت آید. آن‌ها را به هم وصل می‌کنیم، به این ترتیب، $\overline{M}$ وسط ۲O مشخص می‌شود.

(در حقیقت خط $\overline{٥٦}$ عمود منصف $\overline{٢O}$ است.)

CarGeek.Live

CarGeek.Live

۲.

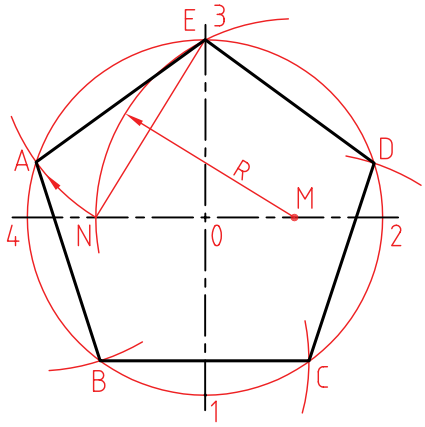

به مرکز M و به شعاع R = M۳ یک کمان رسم می‌کنیم تا N مشخص شود.

– پاره‌خط $\overline{N۳}$ برابر ضلع پنج‌ضلعی است.

– دایــره را با طول $\overline{N۳}$ تقســیم و گوشــه‌ها را نام‌گذاری می‌کنیم. (ABCDE).

شش‌ضلعی

ترسیم شش‌ضلعی منتظم در دایره

مراحل ترسیم:

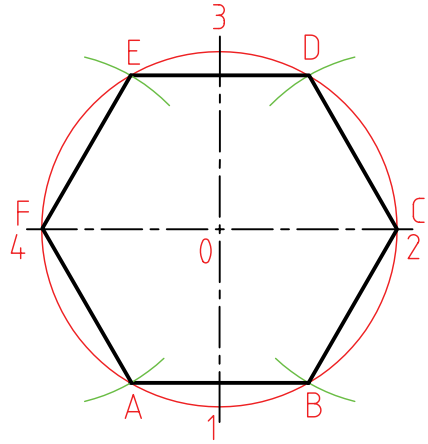

– دایره را رسم می‌کنیم.

– بدون تغییر دهانه‌ی پرگار، دایره را با همان اندازه تقسیم می‌کنیــم (زیرا طول ضلع شــش‌ضلعی با شــعاع دایره‌ی محیطی آن مساوی است).

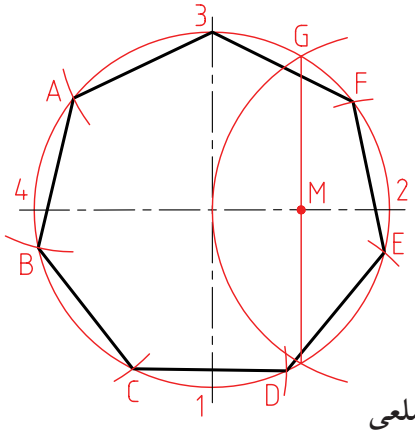

هفت‌ضلعی

ترسیم هفت‌ضلعی منتظم در دایره.

باید دانســت که: این مسئله راه‌حل دقیق ندارد. روشی که گفته می‌شود تقریبی است.

مراحل ترسیم:

– ابتدا نقطه‌ی M را به روش پنج‌ضلعی تعیین می‌کنیم.

– طول ضلع هفت‌ضلعی تقریباً برابر $\overline{MG}$ است. پس دایره را با آن تقسیم می‌کنیم.

– نقطه‌ی شروع تقسیم را ۳ در نظر می‌گیریم.

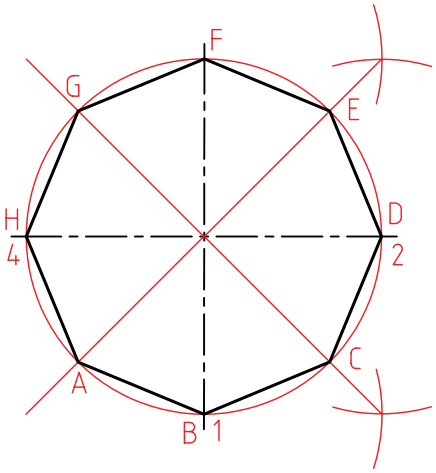

هشت‌ضلعی

ترسیم هشت‌ضلعی منتظم در دایره.

مراحل ترسیم:

– دایره را رسم می‌کنیم.

– نیمساز را رسم می‌کنیم.

– نقاط حاصل را به هم وصل می‌کنیم.

CarGeek.Live

CarGeek.Live

مماس‌ها

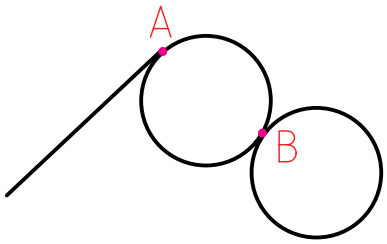

اگر خط L فقط یک نقطه‌ی اشـتراک با دایره داشته باشد، می‌گویند خط بر دایره مماس است. به همین صورت اگر دو دایره یک نقطه‌ی مشترک داشته باشند، بر هم مماس هستند.

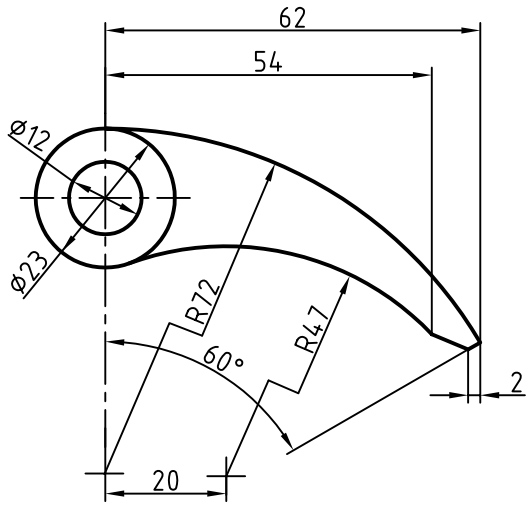

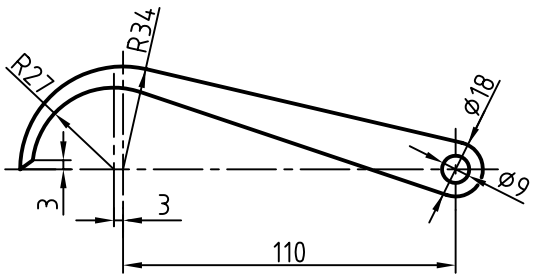

شکل نمونه‌هایی از قطعات صنعتی را نشان می‌دهد که در آن‌ها ، خط‌ها و دایره‌های مماس زیادی دیده می‌شود. برای ترسیم دقیق آن‌ها باید اطلاعاتی درباره‌ی مماس‌ها داشته باشید. در حل مسائل مماس‌ها، همواره فرض آن است که می‌خواهیم دایره‌ای به شعاع R را بر دو خط، ... مماس کنیم.

ترسیم دایره، مماس بر دو خط معلوم

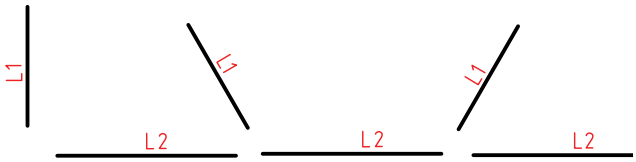

پرسـش: دایره‌ای به شـعاع R مماس بر دو خط L۱ و L۲ رسـم کنید. برای این مسئله سه حالت ممکن است که در شکل مشخص شده‌اند.

مراحل ترسیم:

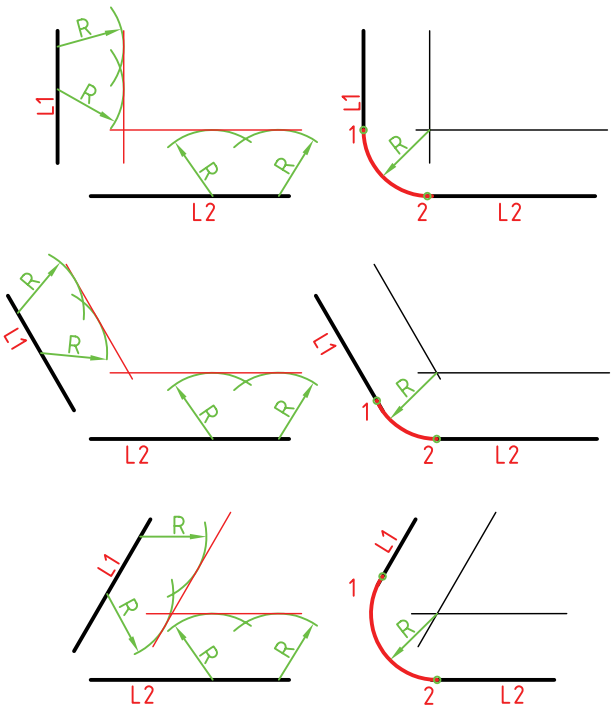

– در هر سه حالت، کافی است که دو خط، یکی موازی با L۱ و یکی موازی با L۲ و به فاصله‌ی R از آن‌ها رسم کنیم. نقطه‌ی برخورد آن‌ها ، مرکز دایره به شعاع R خواهد بود. خط‌هـای موازی را با کمک پرگار و زدن قوس به شـعاع R ترسـیم می‌کنیم، یا روش دو گونیـا را به کار می‌بریم. شـکل، اسـتفاده از روش کمـان زدن را نشـان می‌دهد.

در هر حال، تعیین نقاط دقیق تماس لازم است.

CarGeek.Live

CarGeek.Live

ترسیم دایره‌ی مماس بر یک خط و یک دایره

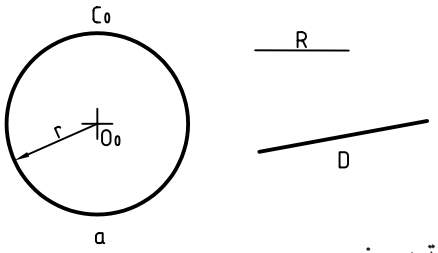

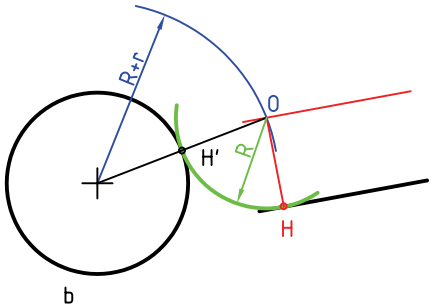

پرسش: دایره به شعاع معلوم R را بر خط D و دایره‌ی C_0 به شعاع r، مماس کنید.

مراحل ترسیم:

– به شعاع «r+R» کمانی رسم می‌کنیم که مرکز آن O_0 باشد.

– به فاصلهٔ R، خطی موازی با D رسم می‌کنیم.

– خط رسم شده و کمان، یکدیگر را در O قطع می‌کنند. O مرکز دایره‌ی مورد نظر است.

ترسیم دایره‌ی مماس بر یک دایره که از یک نقطه‌ی معلوم می‌گذرد

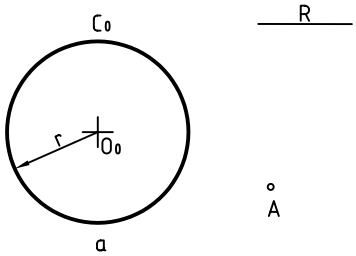

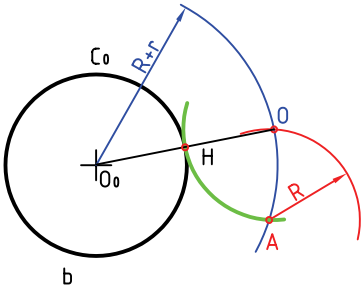

پرسش: دایره به شعاع R را رسم کنید به گونه‌ای که از A بگذرد و بر دایره‌ی C_0 به شعاع r مماس شود.

مراحل ترسیم:

– کمانی به شعاع R و به مرکز A رسم می‌کنیم.

– کمانی به مرکز دایره یعنی O_0 و به شعاع «R+r» رسم می‌کنیم.

– دو کمان رسم شده، یکدیگر را در O، یعنی مرکز دایره‌ی مورد نظر قطع می‌کنند.

– H، نقطه‌ی دقیق تماس است.

ترسیم دایره‌ی، مماس بر دو دایره (مماس خارجی)

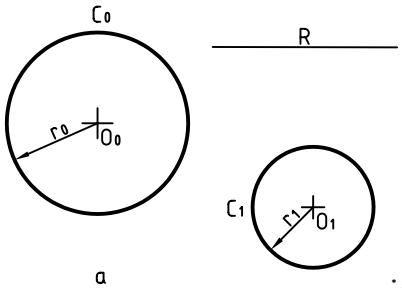

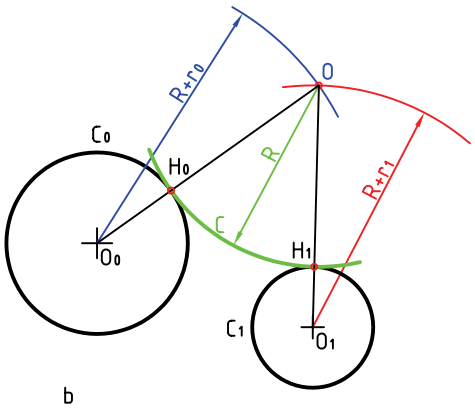

پرسش: دایره‌ای به شعاع R رسم کنید که بر دو دایره به مرکزهای O_0 و O_1 مماس شود. شعاع‌های دو دایره r_0 و r_1 هستند.

مراحل ترسیم:

– کمانی به شعاع «$R + r_0$» و به مرکز O_0 رسم می‌کنیم.

– کمانی به شعاع «$R + r_1$» و به مرکز O_1 رسم می‌کنیم.

– از برخورد این دو کمان، مرکز O به دست می‌آید.

CarGeek.Live

CarGeek.Live

ترسیم دایره، مماس بر دو دایره (داخلی و خارجی)

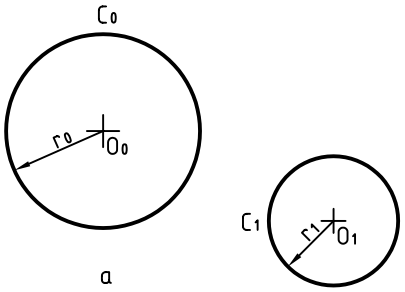

پرسش: دایره‌ای به شعاع R رسم کنید که بر دایره C_0 مماس خارج بر دایره‌ی C_1 مماس داخل باشد.

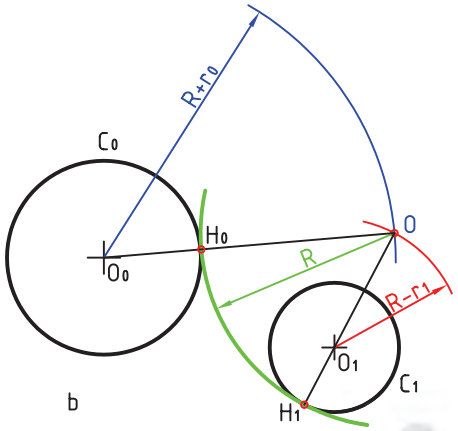

مراحل ترسیم:

- کمانی به شعاع «$R - r_1$» رسم می‌کنیم. (به مرکز O_1)
- کمانی به شعاع «$R + r_0$» به مرکز O_0 ترسیم می‌کنیم.
- از برخورد دو کمان مرکز O مشخص می‌شود.
- H_0 و H_1، نقاط دقیق تماس هستند.

ترسیم دایره‌ی مماس بر دو دایره (هر دو داخل)

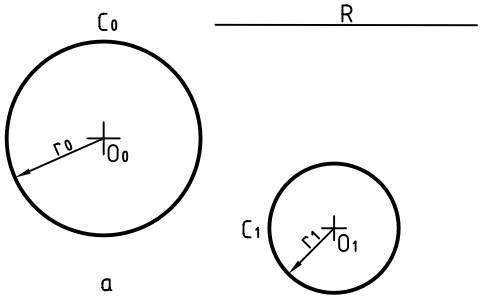

پرسش: دایره‌ی به شعاع R چنان بر دو دایره‌ی C_0 و C_1 مماس رسم کنید که هر دو داخل آن باشند.

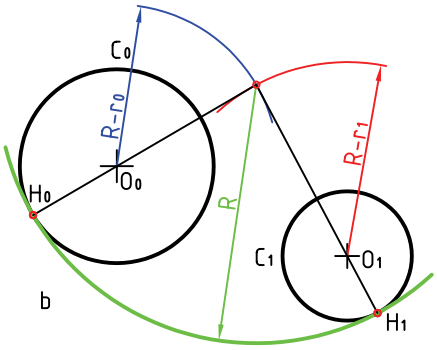

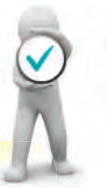

مراحل ترسیم:

- کمانی با شعاع «$R - r_0$» و به مرکز دایره‌ی C_0 رسم می‌کنیم.
- کمانی با شعاع «$R - r_1$» و به مرکز O_1 رسم می‌کنیم.
- نقطه‌ی O یعنی محل برخورد دو کمان، مرکز دایره‌ی مورد نظر است.

چکیده‌ی مطالب

۱. یک نقشه‌ی هندسی، نقشه‌ای است که در ترسیم آن، از قضیه‌های هندسی استفاده می‌شود.
۲. عمودمنصف یک پاره‌خط، خطی است که هم آن را نصف می‌کند، هم بر آن عمود است.
۳. نیمساز یک زاویه، خطی است که زاویه را به دونیمه‌ی مساوی تقسیم می‌کند.
۴. چندضلعی منتظم شکلی است که در آن زاویه‌ها با هم و اضلاع با هم مساوی هستند.
۵. در ترسیم دقیق چندضلعی‌ها، ترسیم اولیه‌ی قطرهای عمود برهم، یک اصل است.

CarGeek.Live

CarGeek.Live

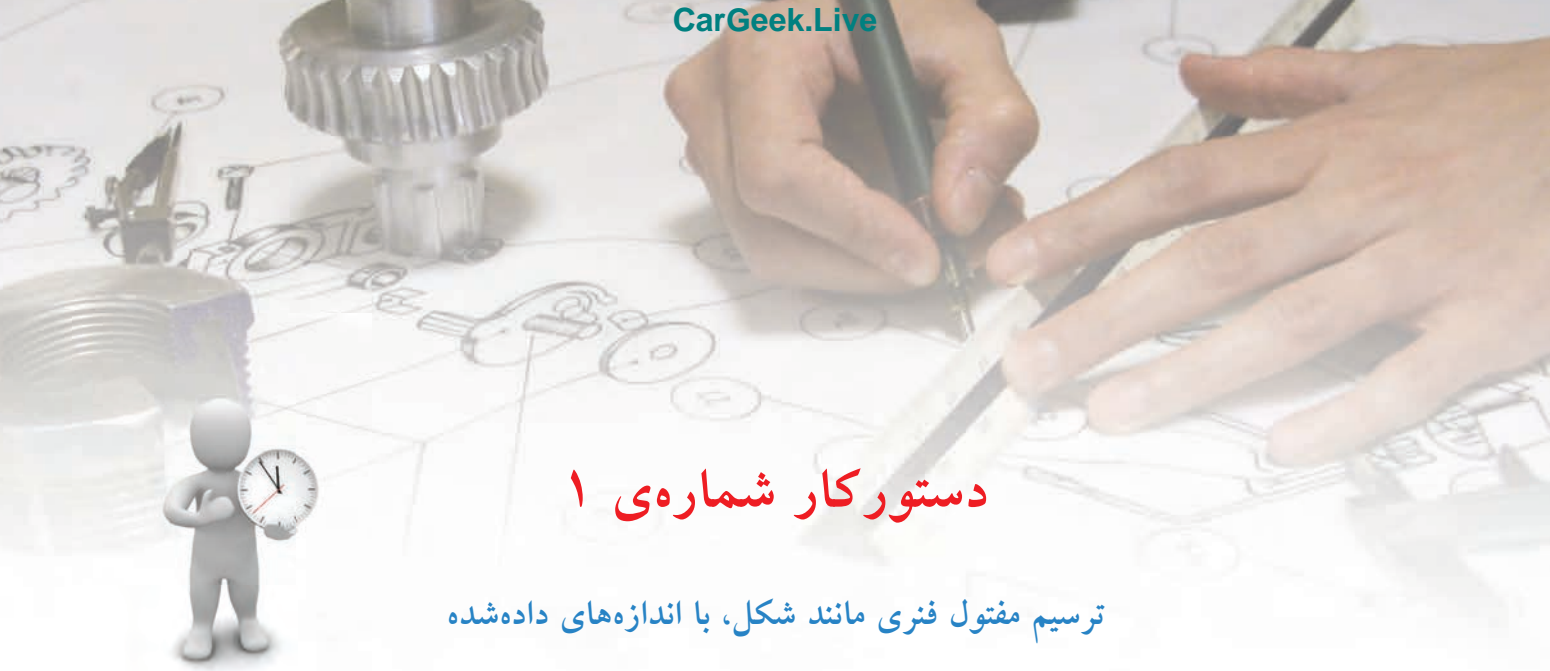

دستورکار شماره‌ی ۱

ترسیم مفتول فنری مانند شکل، با اندازه‌های داده‌شده

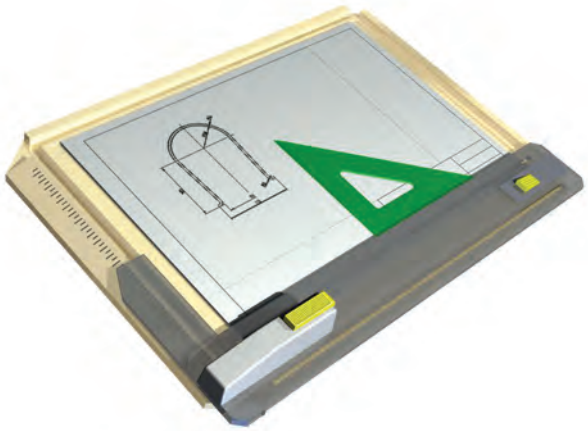

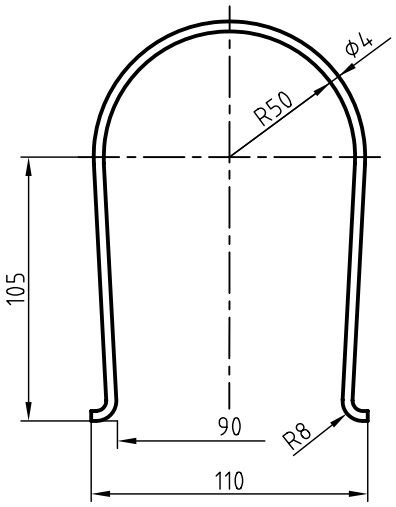

(۳۰ دقیقه)

جدول ابزار

نام ابزار	مشخصات فنی	نام ابزار	مشخصات فنی
خط‌کش تی	ثابت	تراش	معمولی
دوگونیا	۶۰° – ۳۰° و ۴۵°	کاغذ	A۴
چسب	نواری	برس	مویی
پاک‌کن	نرم	پرگار	بازویی
مداد	HB	لباس کار	روپوش سفید

CarGeek.Live

CarGeek.Live

مراحل ترسیم

۱. کاغذ A۴ را به صورت عمودی بچسبانید.

– کادر و جدول را رسم کنید (در حالت موجود).

– خطی افقی با خط‌کش تی در فاصله‌ی ۷۰ از خط کادر بالا بکشید.

– نقطه‌ی O را روی آن به فاصله‌ی ۸۰ تا خط کادر سمت چپ انتخاب کنید.

۲.

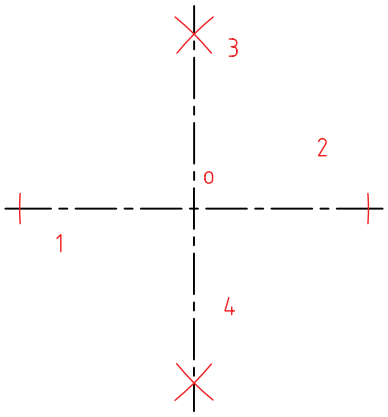

با روش عمودمنصف، خط $\overline{۳۴}$ را در O بر آن عمود کنید.

– می‌توانید خط را در سمت پایین ادامه دهید.

۳.

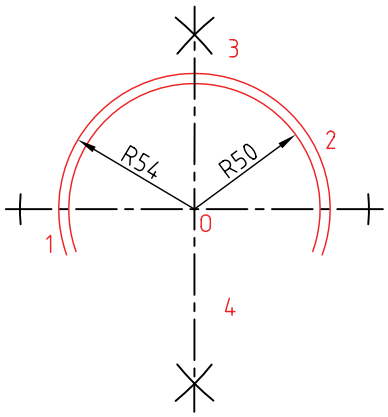

دو کمان (بیشتر از نصف دایره) بزنید.

– کمان اول به شعاع ۵۰ و کمان دوم به شعاع ۵۴ خواهد بود.

۴.

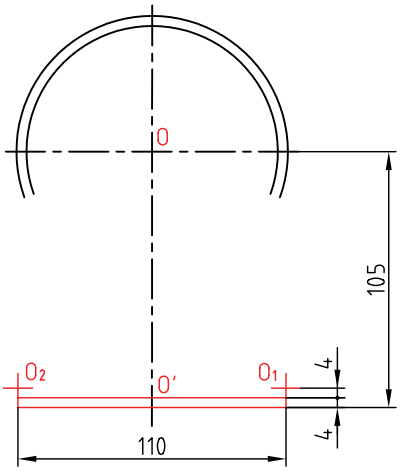

به فاصله‌ی ۱۰۵ نسبت به O، نقطه‌ی O′ را انتخاب کنید.

– در O′، خطی بر OO′ عمود کنید (به روش هندسی).

– دو اندازه‌ی ۴ را، مطابق شکل مشخص کنید.

– دقت کنید که فاصله‌ی نقاط انتخابی ۱۱۰ باشد.

۵.

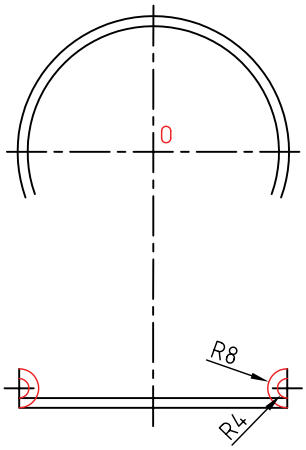

دایره‌ها (کمان‌ها) به شعاع‌های ۴ و ۸ را ترسیم کنید (همه‌ی خط‌ها تا اینجا، کم‌رنگ هستند).

– کمان‌های کوچک کمی بیشتر از $\frac{۱}{۴}$ دایره هستند.

CarGeek.Live

CarGeek.Live

۶.

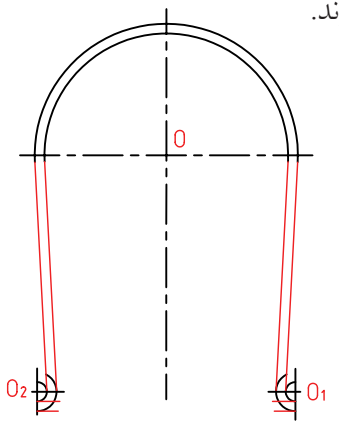

در هر طرف دو خط بر دایره‌ها مماس کنید.

– نقشه را کامل کنید.

– خط‌های محور را با دقت ترسیم کنید.

– دقت کنید که خطوط محور فقط ۳ میلی‌متر از شکل خارج شوند.

۷ .

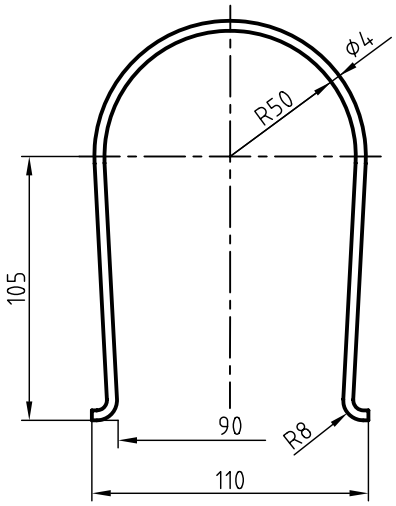

خطوط اضافی را پاک کنید.

– نقشه را پررنگ کنید.

۸. نقشه‌ی کامل‌شده را برای تأیید و ارزشیابی به هنرآموز محترم خود ارائه دهید.

ابوالوفا بوزجانی

ابوالوفا محمدبن یحیی بن اسماعیل ابن عباس بوزجانی، مشهور به حاسب (متولد ۳۲۸ هجری قمری در روستای بوزجان خراسان، وفات ۳۸۷ هجری قمری در بغداد)، ریاضی‌دان و ستاره‌شناس برجسته‌ی ایرانی منشأ نوآوری‌ها و پژوهش‌های زیادی به ویژه در هندسه و ریاضیات و نجوم بوده است.

از جمله آثار او می‌توان:

المجسطی (درباره‌ی ریاضی و هیئت)،

استفاده از هندسه

استفاده از حساب

تفسیر کتاب خوارزمی در جبر و مقابله و ... را نام برد.

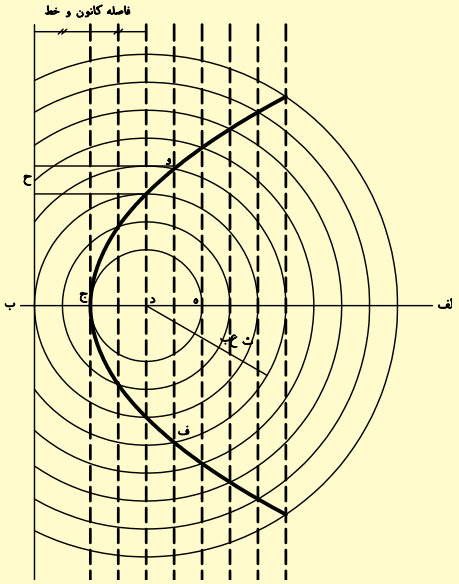

ترسیم منحنی سهمی به روش ابوالوفا بوزجانی: روش رسم این منحنی آن است که ابتدا خطی به موازات خط عمود به محور اصلی با فاصله‌ی معینی رسم می‌کنیم و سپس به همان فاصله دایره‌ای به مرکز کانونی می‌کشیم تا آن خط را قطع کند و دو نقطه از منحنی به دست آید. و به همین ترتیب دیگر نقاط منحنی را مشخص و به یک‌دیگر وصل و منحنی را کامل می‌کنیم.

CarGeek.Live

CarGeek.Live

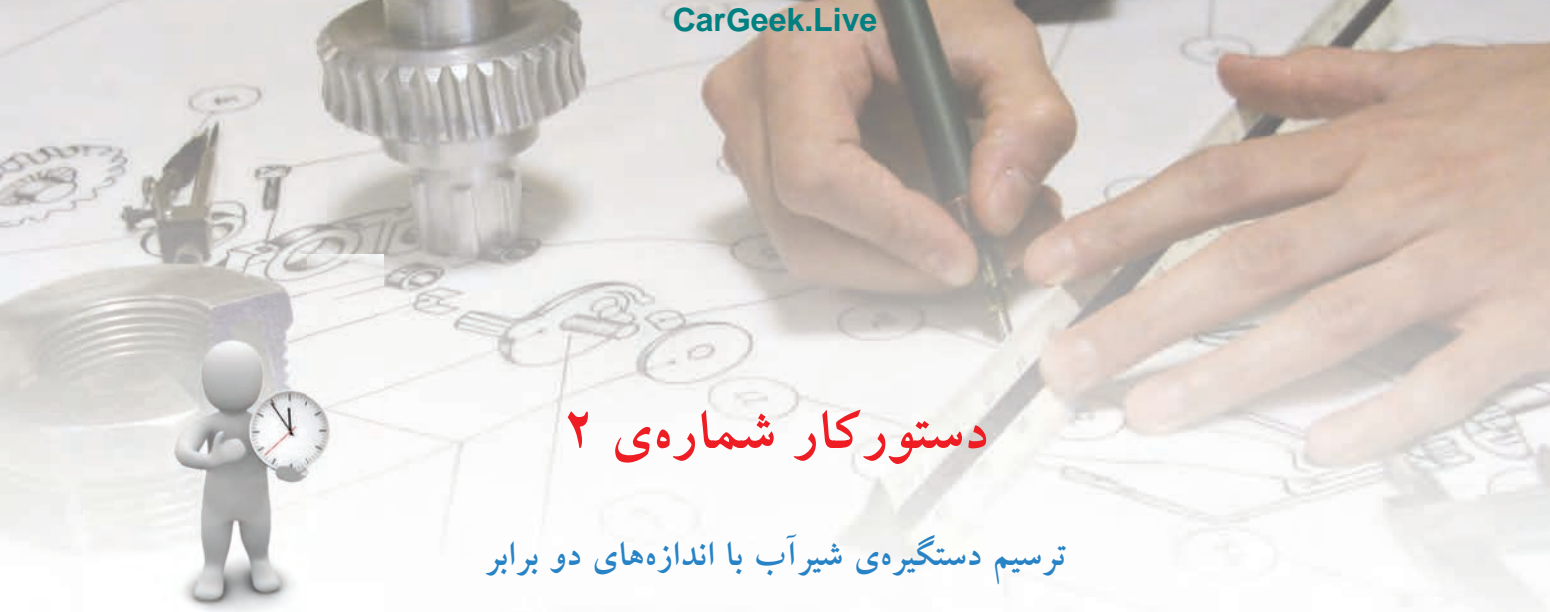

دستورکار شماره‌ی ۲

ترسیم دستگیره‌ی شیرآب با اندازه‌های دو برابر

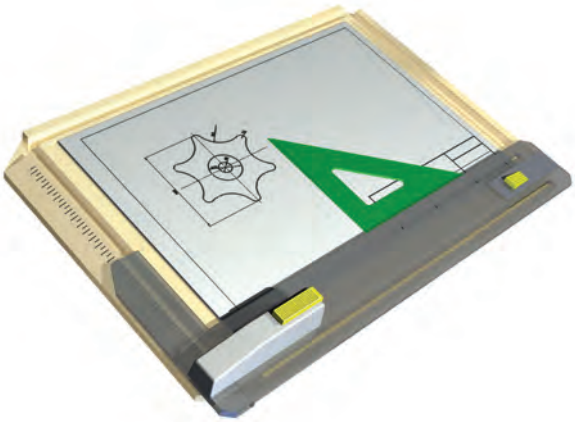

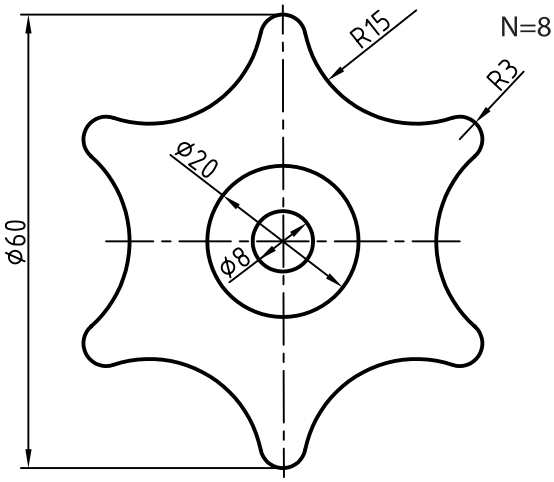

(۳۰ دقیقه)

جدول ابزار

نام ابزار	مشخصات فنی	نام ابزار	مشخصات فنی
خط‌کش تی	ثابت	تراش	معمولی
دوگونیا	۶۰° - ۳۰° و ۴۵°	کاغذ	A۴
چسب	نواری	برس	مویی
پاک‌کن	نرم	پرگار	بازویی
مداد	HB - F	لباس کار	روپوش سفید

CarGeek.Live

CarGeek.Live

مراحل ترسیم

۱.

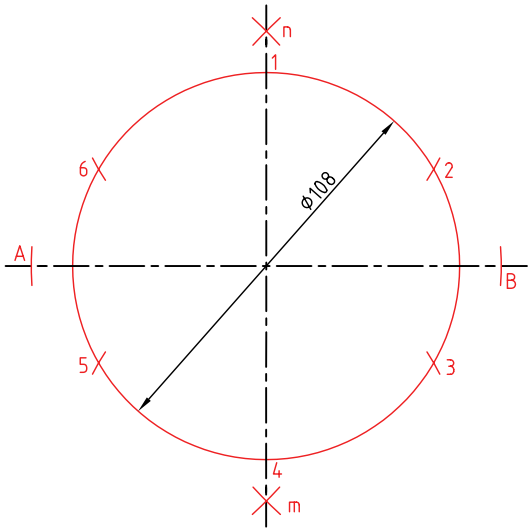

کاغذ A۴ را افقی بچسبانید.

– به کمک خط‌کش تی، خط افقی ترسیم و O را انتخاب کنید.

– O باید تقریباً در وسط کاغذ باشد.

– خطی عمود بر خط موجود، در نقطه‌ی O رسم کنید.

– این کار باید به روش عمودمنصف انجام شود (که برای این کار می‌توانید با زدن کمان، نقطه‌های A و B را به دست آورید و سپس با استفاده از آن‌ها نقاط m و n، برای ترسیم عمودمنصف را به دست آورید.

– دایره به قطر ۱۰۸ (دوبرابر ۵۴) را با خط خیلی کم‌رنگ رسم کنید. (مرکز همه‌ی کمان‌های کوچک روی این دایره‌اند.)

– دایره را به ۶ قسمت مساوی تقسیم کنید.

۲.

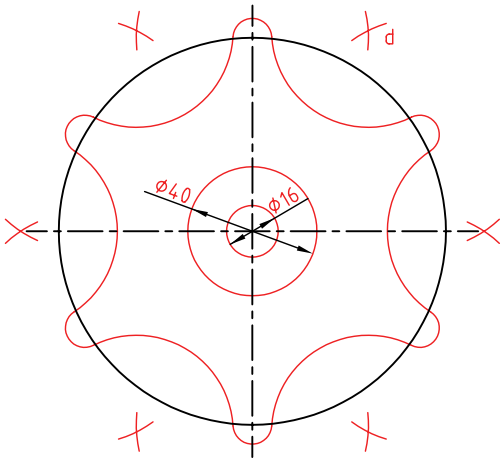

کمان‌های کوچک را به شعاع ۶ بزنید.

– کمان‌هایی به شعاع ۳۶ (چرا؟) و به مرکزهای کمان‌های کوچک بزنید.

– نقاط به دست آمده (مانند d)، مرکز کمان‌های دیگر هستند.

– با زدن کمان‌ها به شعاع ۳۰، شکل را کامل کنید.

۳.

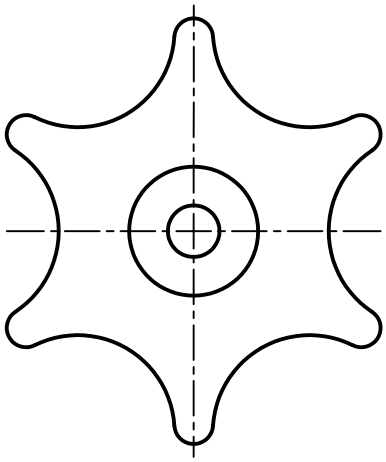

خطوط اضافی را پاک و نقشه را پررنگ کنید.

۴. نقشه‌ی کامل شده را برای تأیید و ارزشیابی به هنرآموز محترم خود ارائه دهید.

CarGeek.Live

CarGeek.Live

ارزشیابی پایانی

◄ نظری

۱. ترسیم هندسی را تعریف کنید.

۲. عمودمنصف یک پاره‌خط چگونه ترسیم می‌شود؟

۳. کاربردهای عمودمنصف را مشخص کنید؟

۴. چگونه نیمساز یک زاویه را ترسیم می‌کنید؟

۵. چگونگی ترسیم خطی موازی با خط دیگر (از نقطه‌ای خارج آن) را توضیح دهید.

۶. روش دو گونیا، در ترسیم خط‌های موازی را با ترسیم شکل توضیح دهید.

۷. چگونگی ترسیم خطی عمود بر یک خط، از نقطه‌ای روی خودش، را توضیح دهید.

۸ . اگر سه ضلع یک مثلث معلوم باشد، مثلث چگونه ساخته می‌شود؟

۹. چگونگی ترسیم چندضلعی‌ها را با داشتن قطر دایره‌ی محیطی توضیح دهید.

۱۰. چگونه دایره‌ای با شعاع معلوم را بر دو خط معلوم مماس می‌کنند؟

۱۱. با رسم شکل، چگونگی ترسیم دایره‌ای را که از یک نقطه می‌گذرد و بر یک دایره مماس است، توضیح دهید.

۱۲. با رسم شکل، چگونگی ترسیم دایره‌ای را که بر یک خط و یک دایره مماس است را توضیح دهید.

۱۳. چگونگی رسم دایره‌ای مماس بر دو دایره را در شرایط مختلف توضیح دهید.

CarGeek.Live

CarGeek.Live

عملی

۱. همه‌ی ترسیمات هندسی داده‌شده در متن باید با دقت کامل و با اندازه‌های مناسب، روی دو برگه کاغذ A۴ ترسیم شود. در هر مورد، ترسیم کادر و جدول لازم است و خطوط باید در نهایت دقت ترسیم شوند.

۲.

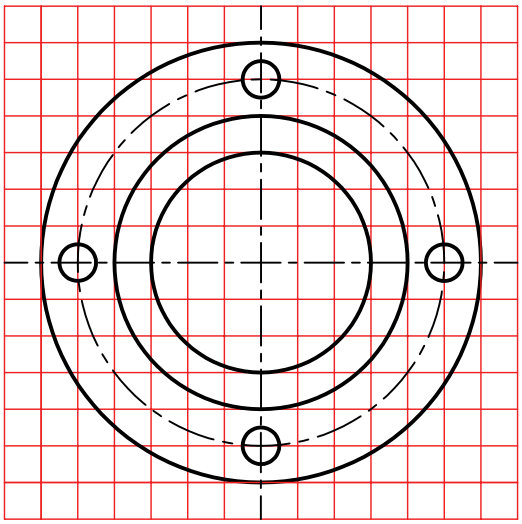

شکل مربوط به یک پیوست یا فلانچ (نوعی وسیله‌ی اتصال‌دهنده) است. با در نظر گرفتن هر مربع برابر ۱۰، آن را رسم کنید.

پیوست (فلانچ)

۳.

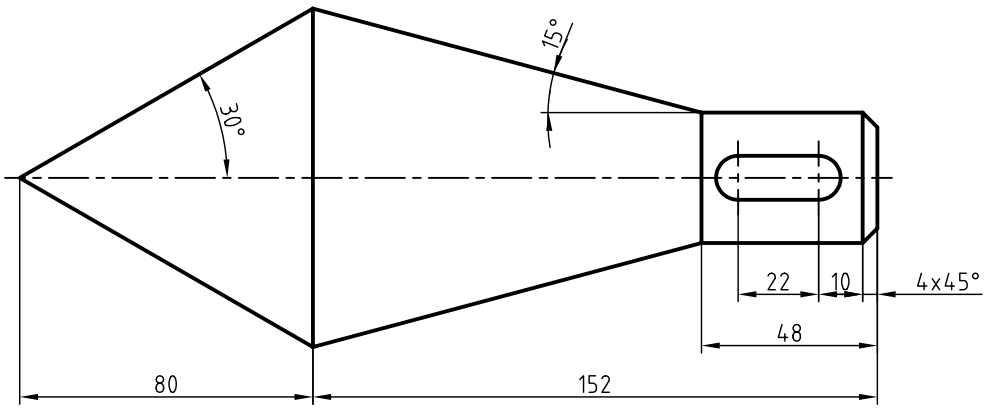

نقشه مربوط به یک مخروط است. آن را به روش هندسی (با دقت زیاد) رسم کنید. اشکالی که رسم می‌کنید، به هیچ وجه اندازه‌گذاری نشود.

قطعه‌ی مخروطی فولادی

CarGeek.Live

CarGeek.Live

۴.

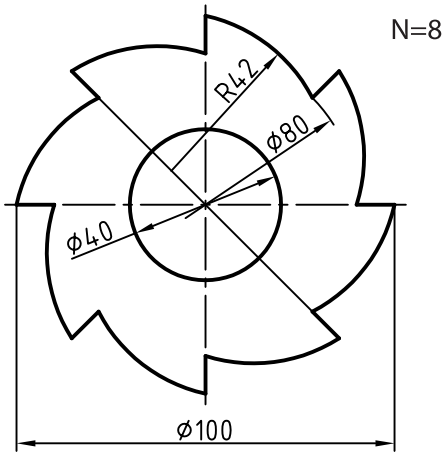

برای تیغه‌ی برش فولادی، نمای موجود را رسم کنید.

– تعداد دندانه‌ها (N) برابر ۸ است. آیا می‌توانید پیش از آغاز به کار، فهرستی از ابزارهای مورد نیاز را بنویسید.

تیغه‌ی برش، فولاد

۵.

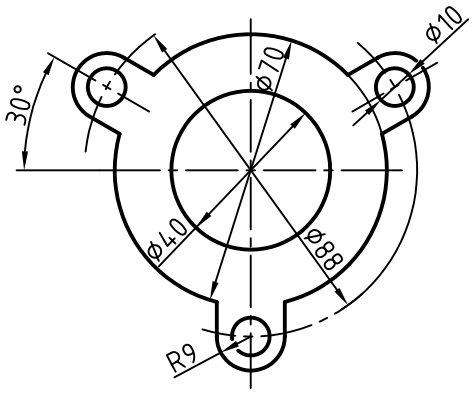

یک واشر مقوایی با طرح روبه‌رو را مجدداً رسم کنید.

توجه: سوراخ داخلی به قطر ۴۰، می‌تواند یک میلی‌متر کوچک‌تر یا یک میلی‌متر بزرگ‌تر ساخته شود. این اختلاف اندازه‌ی مجاز را «رواداری» یا «تولرانس» می‌گویند.

واشر، مقوا روغنی

۶.

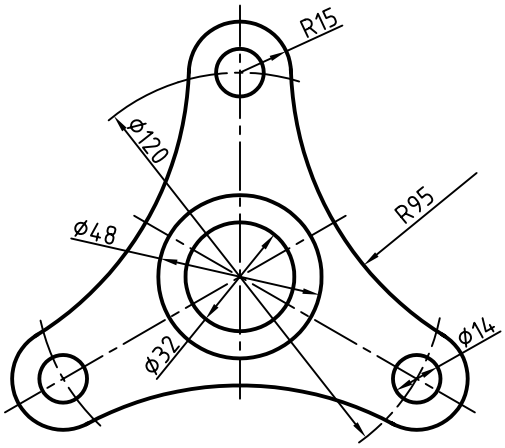

نمای موجود مربوط به یک بدنه‌ی فولادی است.

– این بدنه را دوباره و با حداکثر دقت و رعایت پهنای خط‌ها، ترسیم کنید.

بدنه، فولاد

CarGeek.Live

CarGeek.Live

۷.

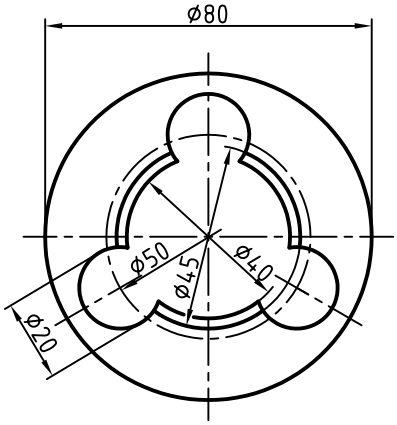

در شکل یک حدیده دیده می‌شود.(حدیده برای ایجاد دندانه روی یک میله یا ساختن پیچ است).

– روی یک برگ A۴ ، آن را ترسیم کنید. (بدون نوشتن اندازه‌ها)

حدیده، فولاد

۸.

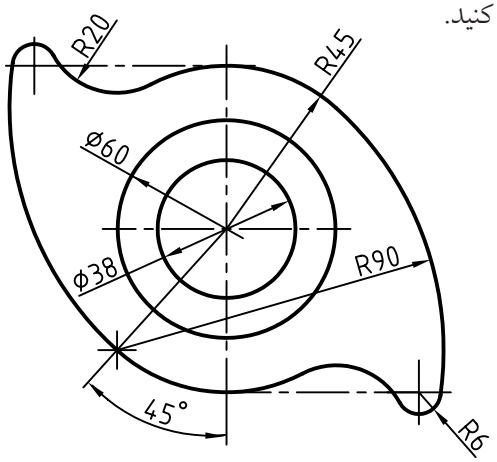

شکل، نماینده‌ی یک بادامک فولادی است (بادامک وسیله‌ای است برای به‌وجود آوردن حرکت‌های نامنظم). آن را مجدداً روی کاغذ A۴ افقی، ترسیم کنید.

بادامک، فولاد

۹.

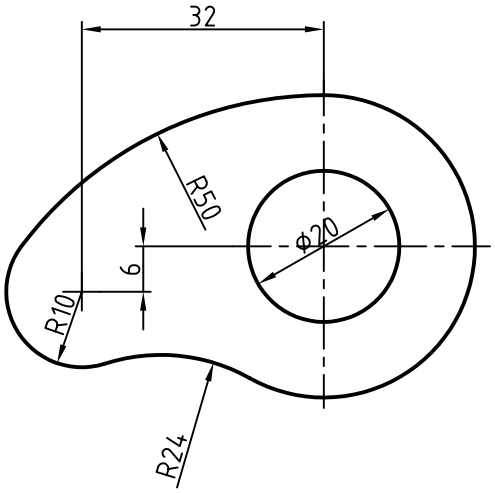

نمونه‌ای دیگر از بادامک در شکل داده شده است.

– آن را روی یک کاغذ A۴ افقی، ترسیم کنید. اندازه‌ها را دو برابر در نظر بگیرید.

بادامک، فولاد؛ رسم دوبرابر

CarGeek.Live

CarGeek.Live

توانایی ترسیم احجام هندسی

پس از آموزش این واحد کار، از فراگیر انتظار می‌رود:

- احجام مهم هندسی را نام ببرد.
- کاربرد احجام هندسی را شرح دهد.
- منشور و ویژگی‌های آن را توصیف کند.
- هرم و ویژگی‌های آن را توصیف کند.
- استوانه و خواص آن را شرح دهد.
- مخروط و خواص آن را شرح دهد.
- کره و قسمت‌های آن را شرح دهد.
- احجام نام‌برده را ترسیم کند.

ساعات آموزش		
نظری	عملی	جمع
۱/۵	۳	۴/۵

CarGeek.Live

CarGeek.Live

پیش آزمون

۱. مکعب چگونه حجمی است؟ آیا می‌توانید چند خاصیت مهم آن را بگویید؟

۲. یک مکعب‌مستطیل چند قطر دارد؟

۳. سطح جانبی یک جسم یعنی چه؟

۴. به نظر شما یک حجم را چرا هندسی می‌گویند؟

۵. آیا حجم غیرهندسی هم وجود دارد؟

۶. آیا شناسایی احجام هندسی برای یک فرد فنی لازم است؟

۷. چند حجم هندسی را می‌توانید نام ببرید؟

۸. از مواردی که نام برده می‌شود، کدام را می‌توان حجم هندسی دانست؟

خودرو، دوچرخه، چرخ‌گوشت، تلویزیون، تلفن، بشکه، ساعت.

۹.

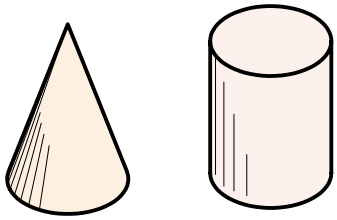

قاعده‌های استوانه و مخروط نشان داده شده و همچنین ارتفاع آن‌ها برابر است. حجم آن‌ها چه نسبتی با هم دارند؟

CarGeek.Live

CarGeek.Live

احجام هندسی

احجام ساده هندسی

بخشی از فضا که با چند صفحه محدود شده باشد، «جسم» نامیده می‌شود. به مقدار فضایی که این جسم اشغال می‌کند «حجم» یا «گُنج» می‌گویند.

احجام، شکل‌های گوناگونی دارند، ولی برخی معروف‌تر و پرکاربردتر هستند.

ساده‌ترین و در عین حال پرکاربردترین احجام عبارت‌اند از: «منشور» ، «هرم»، «استوانه»، «مخروط» و «کره» که در شکل می‌بینید.

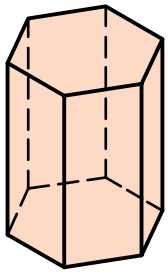

منشور

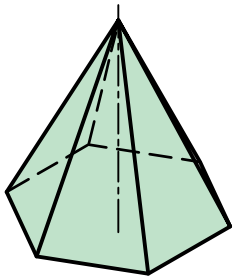

هرم

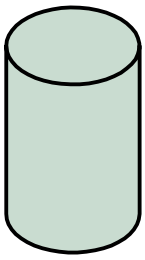

استوانه

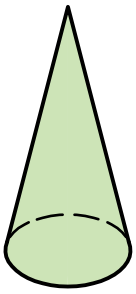

مخروط

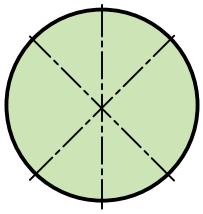

کره

منشور

منشور ساده حجمی است که سطوح جانبی آن (دیواره‌ها)، مستطیل و قاعده‌ها دو چندضلعی منتظم باشد. اجزای منشور در شکل نشان داده شده است. ساده‌ترین منشورها، مکعب و مکعب‌مستطیل نام دارد.

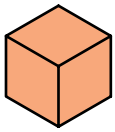

مکعب

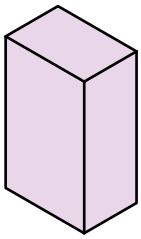

مکعب‌مستطیل

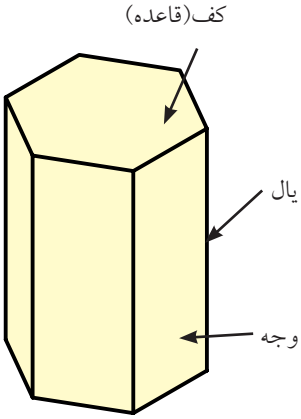

منشور شش‌بر

نام منشور از قاعده‌ی آن گرفته می‌شود. مثلاً اگر قاعده‌ی منشور شش‌ضلعی منتظم باشد، به آن، «شش‌بر» می‌گویند.

اگر قاعده‌ی آن پنج‌ضلعی منتظم باشد؛ آن را منشور «پنج‌بر» نامند.

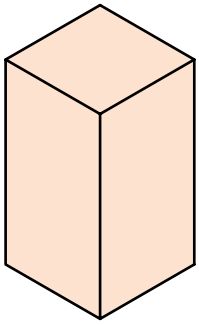

منشور چهاربر یا مربع‌القاعده
«مکعب‌مستطیل»

CarGeek.Live

CarGeek.Live

کاربرد منشور

منشور کاربردهای فراوان دارد. برای نمونه، ساخت انواع جعبه، فضاهای مسکونی، کانال‌ها، شمش‌ها، مخازن، پروفیل‌ها و... در شکل نمونه‌هایی را می‌بینید.

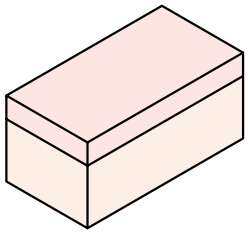

جعبه

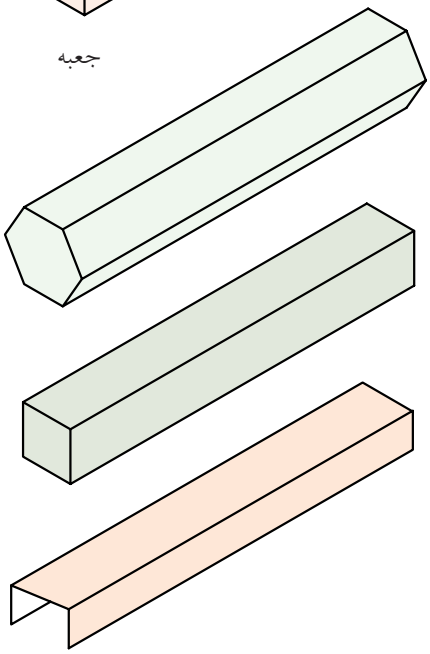

شمش

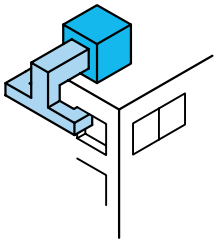

کولر و کانال

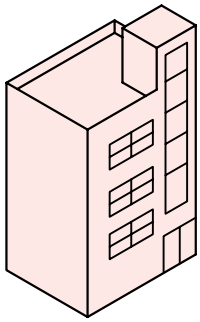

ساختمان

هرم

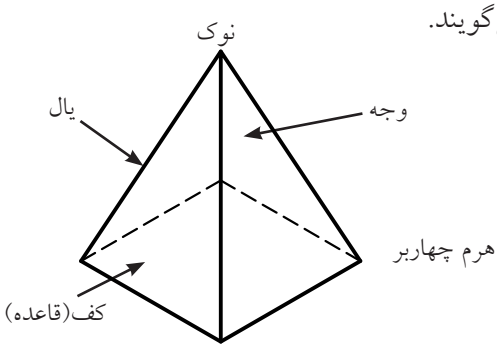

هرم ساده حجمی است که دارای قاعده‌ای به شکل چندضلعی منتظم و سطوح جانبی به شکل مثلث‌های متساوی‌الساقین باشد. اجزای هرم در شکل نشان داده شده است. ساده‌ترین هرم‌ها چهاروجهی منتظم (ساخته‌شده از چهار مثلث متساوی‌الاضلاع) است و دیگری هرم با کف(قاعده‌ی مربع). اگر کف هرم چندضلعی منتظم باشد، نام هرم از آن گرفته می‌شود. نوک هرم را «سر» و «رأس» هم می‌گویند.

کاربرد هرم

هرم کاربرد فراوانی دارد. برای نمونه، در ساخت دودکش‌ها، قیف‌ها، بناها، تراشه‌های تزیینی (مانند شیشه یا الماس)، ظروف و... از آن‌ها استفاده می‌شود.

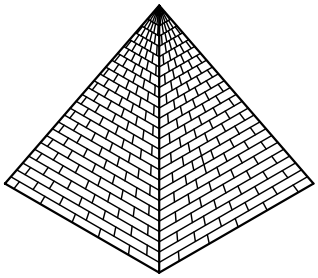

یکی از اهرام مصر

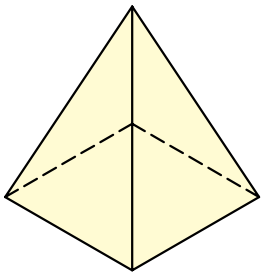

چهاروجهی منتظم

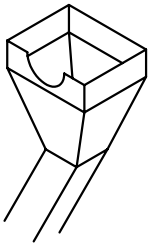

قیف (برای ریختن مواد)

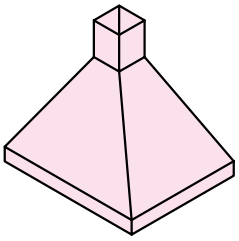

دودکش

CarGeek.Live

CarGeek.Live

استوانه

استوانه‌ی ساده از چرخش یک مستطیل به دور یکی از اضلاعش به وجود می‌آید. به آن «استوانه‌ی دوّار» یا به‌طور خلاصه، «استوانه» می‌گویند. خط‌های فرضی عمودی روی استوانه را «مولّد» می‌نامند. استوانه دو کف دایره‌ای دارد.

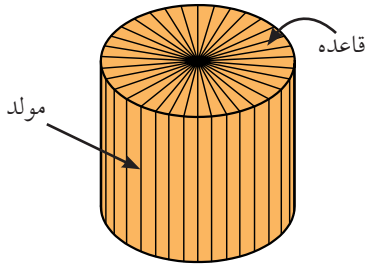

استوانه‌ی دوّار

کاربرد استوانه

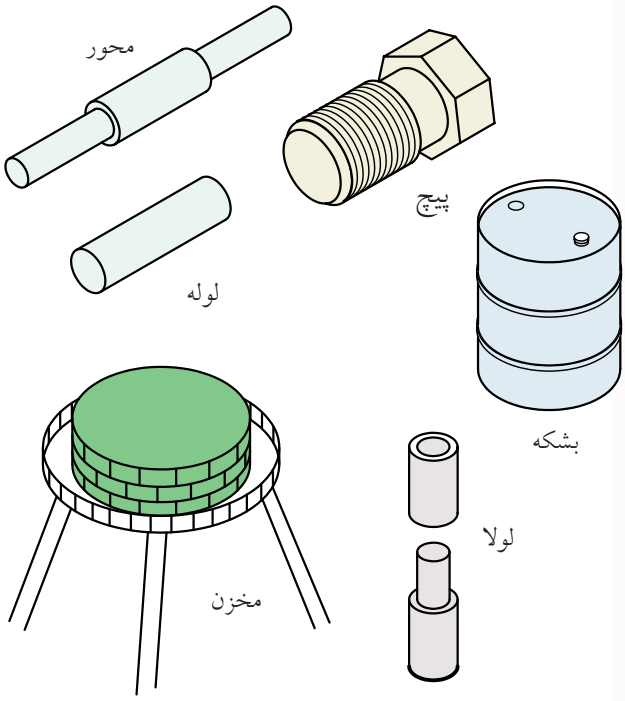

استوانه پرکاربردترین حجم هندسی است و در کار ساخت و تولید هم اهمیت فراوان دارد؛ زیرا به‌سادگی روی دستگاه‌های براده‌برداری قابل ساخت است. انواع و اقسام مفتول‌ها و میله‌های تولیدی صنعتی، استوانه‌ای هستند. نمونه‌هایی را در شکل می‌بینید.

مخروط

مخروط ساده از چرخش یک مثلث راست‌گوشه (قائم‌الزاویه) به دور یکی از اضلاع زاویه‌ی قائمه به‌وجود می‌آید. این مخروط را «مخروط دوّار» می‌گویند. به طور معمول، منظور از مخروط، همان مخروط دوار است. مخروط دارای یک قاعده و نوک است. خط‌های فرضی روی آن را «مولّد» می‌نامند. تعداد مولدهای مخروط بی‌شمار است. مخروط را می‌توان از مواد توپر یا از ورق به سادگی ساخت. از این رو کاربردهای مخروط بی‌شمار است.

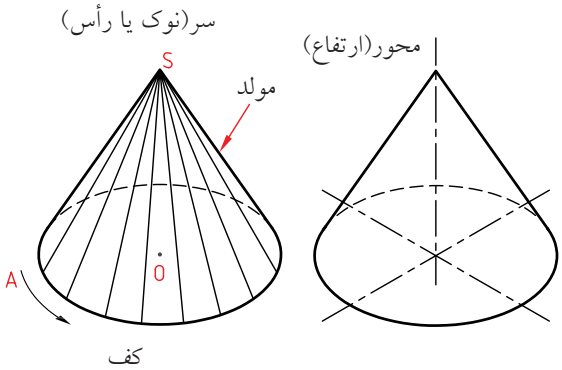

مخروط دوار

از برش مخروط و استوانه، منحنی‌های معروفی به وجود می‌آید که کاربرد فراوانی در هندسه دارد. یکی از این منحنی‌ها بیضی است. شاید مطالبی راجع به سهمی و هذلولی شنیده باشید. آن‌ها از برش مخروط به دست می‌آید. اگر سر (نوک) مخروط، موازی با قاعده بریده شود، آن را مخروط ناقص گویند.

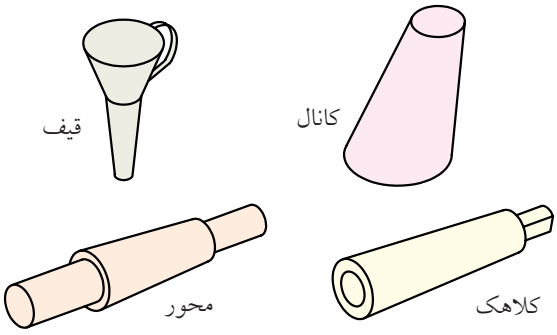

(مخروط ناقص)

CarGeek.Live

CarGeek.Live

کره (گوی)

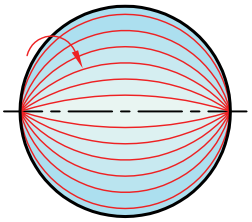

کره از چرخش یک نیم‌دایره به دور قطر خود، به وجود می‌آید. نظر به اهمیت این حجم، قسمت‌های مهم آن در شکل مشخص شده است. ساخت دقیق آن چه از ورق و چه از مواد دیگر مشکل است.

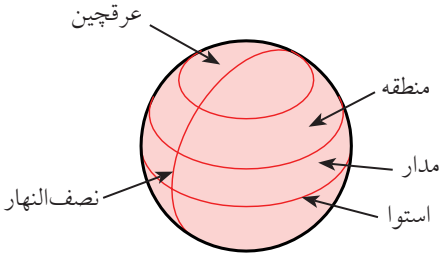

بخش‌های کره

کاربرد کره

از کره با وجود مشکل بودن ساخت، در موارد بی‌شمار استفاده می‌شود. کره در هر جهت که بریده شود، دایره به دست می‌آید. بزرگ‌ترین دایره‌ی موجود روی کره، از نظر جغرافیایی «استوا» و از نظر هندسی «دایره‌ی بزرگ» نامیده می‌شود. کاربردهایی از آن را در شکل می‌بینید.

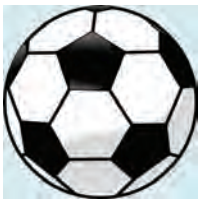

توپ

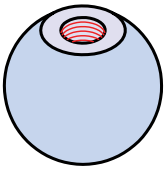

دسته‌دنده

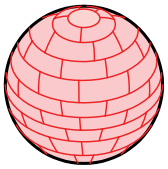

مخزن

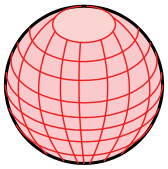

کره جغرافیایی

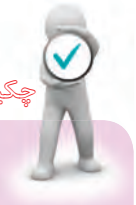

چکیده‌ی مطالب

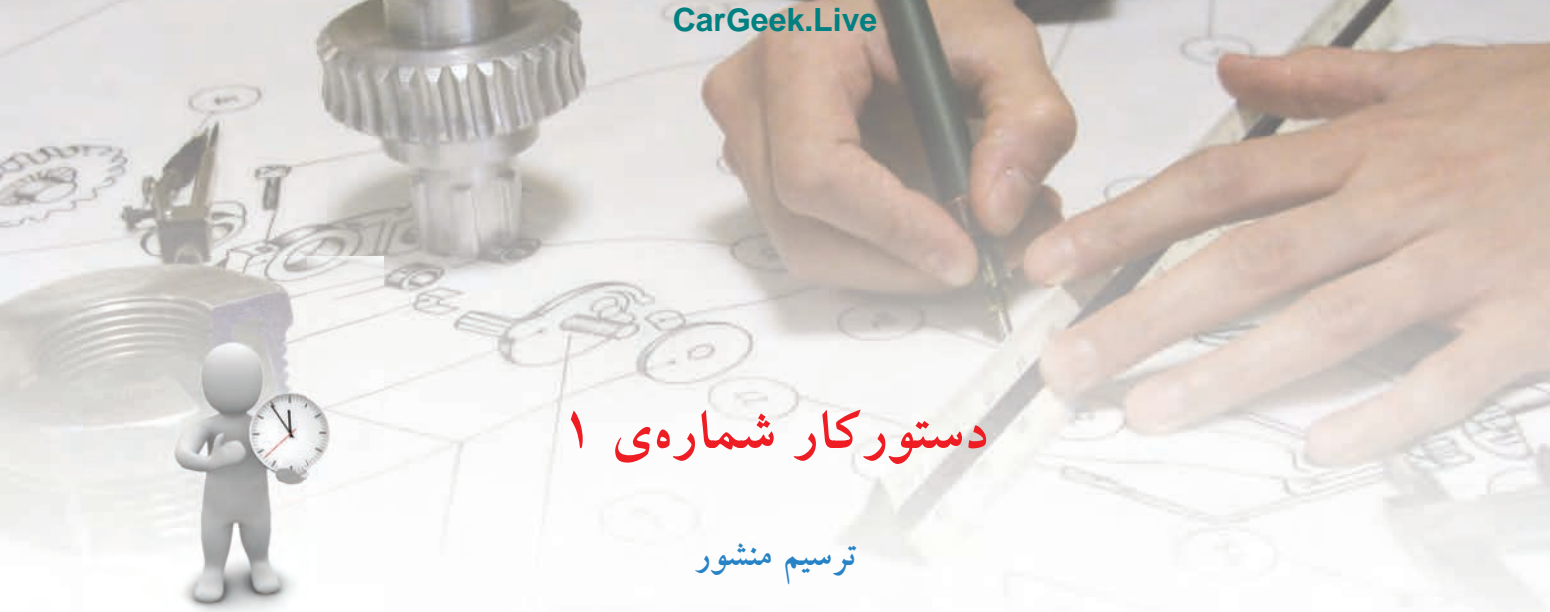

۱. بخش محدودی از فضا که با چند صفحه محدود شده باشد را، جسم گویند.

۲. مقدار فضایی که یک جسم اشغال می‌کند، حجم نام دارد.

۳. منشور، هرم، استوانه، مخروط و کره، پرکاربردترین احجام هستند.

۴. منشور را می‌توان با دیواره‌های مستطیل و قاعده‌های چندبَر ساخت.

۵. یک هرم را می‌توان با دیواره‌های مثلث و قاعده‌ای چندبر ساخت.

۶. استوانه‌ی دوّار را می‌توان از چرخاندن مستطیل به دور یکی از اضلاع آن، ساخت.

۷. مخروط دوّار را می‌توان از چرخاندن یک مثلث راست‌گوشه، به دور یکی از اضلاع زاویه‌ی قائمه ساخت.

۸. یک کره از چرخش نیم‌دایره، به دور قطرش به‌وجود می‌آید.

CarGeek.Live

CarGeek.Live

دستورکار شماره‌ی ۱

ترسیم منشور

(۱۵دقیقه)

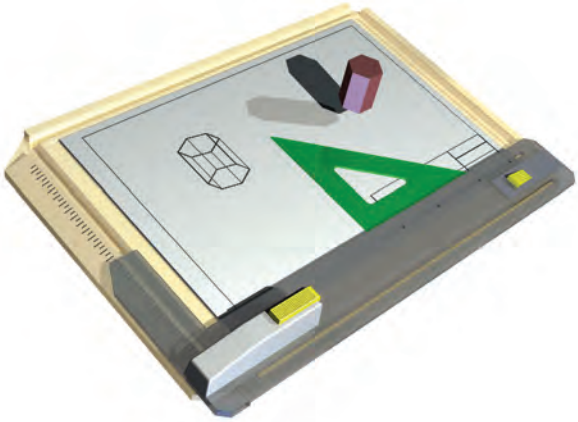

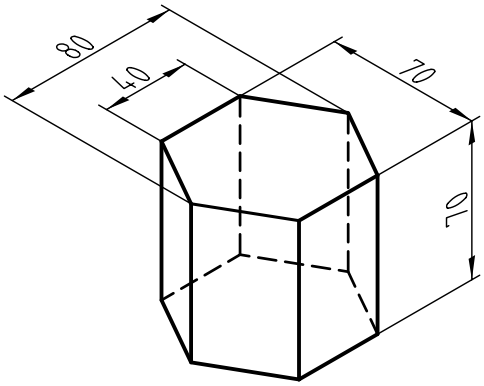

جدول ابزار

نام ابزار	مشخصات فنی	نام ابزار	مشخصات فنی
خط‌کش تی	ثابت	تراش	معمولی
گونیا	۳۰°	کاغذ	A۴
چسب	نواری	برس	مویی
پاک‌کن	نرم	لباس کار	روپوش سفید
مداد	HB		

CarGeek.Live

CarGeek.Live

مراحل ترسیم

۱.

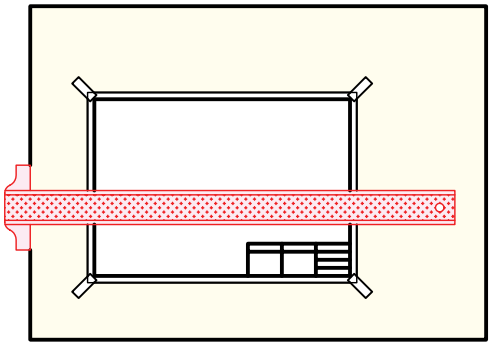

کاغذ A۴ را به صورت افقی بچسبانید.

– کادر و جدول را رسم کنید.

– در فاصله‌ی ۳۰ از کادر بالا و ۹۰ تا لبه‌ی سمت چپ، نقطه‌ی A را انتخاب کنید.

۲.

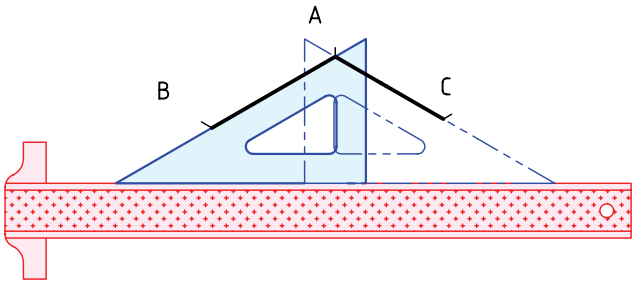

با تکیه دادن گونیای ۳۰ درجه بر خط‌کش تی، دو خط ۳۰ درجه به سمت چپ و راست ترسیم کنید.

– AB=۸۰ و AC=۷۰ را تعیین کنید.

۳.

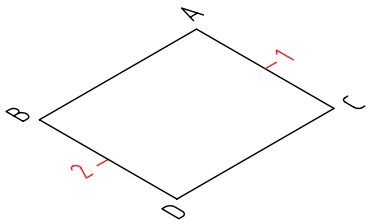

متوازی‌الاضلاع ABCD را با دقت کامل کنید.

– نقاط ۱ و ۲ را در وسط AC و BD مشخص کنید.

۴.

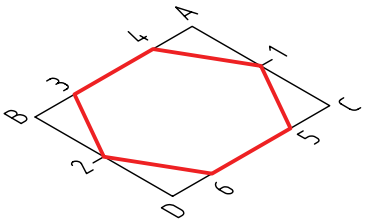

یک شش‌ضلعی را به گونه‌ای بسازید که ۴۰= $\overline{۳۴}$ باشد (و همچنین ضلع روبه‌روی آن).

۵.

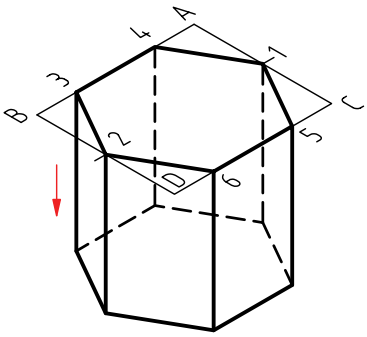

از هر نقطه‌ی شش‌ضلعی خطی به سمت پایین ترسیم کنید.

– روی این شش خط، شش طول، برابر ۷۰ (ارتفاع منشور جدا کنید).

– شکل را کامل کنید. (قسمت‌هایی را که دیده می‌شود با خط اصلی و جاهایی که دیده نمی‌شود با خط‌چین).

۶. نقشه‌ی کامل‌شده را برای تأیید و ارزشیابی به هنر آموز محترم خود ارائه دهید.

CarGeek.Live

CarGeek.Live

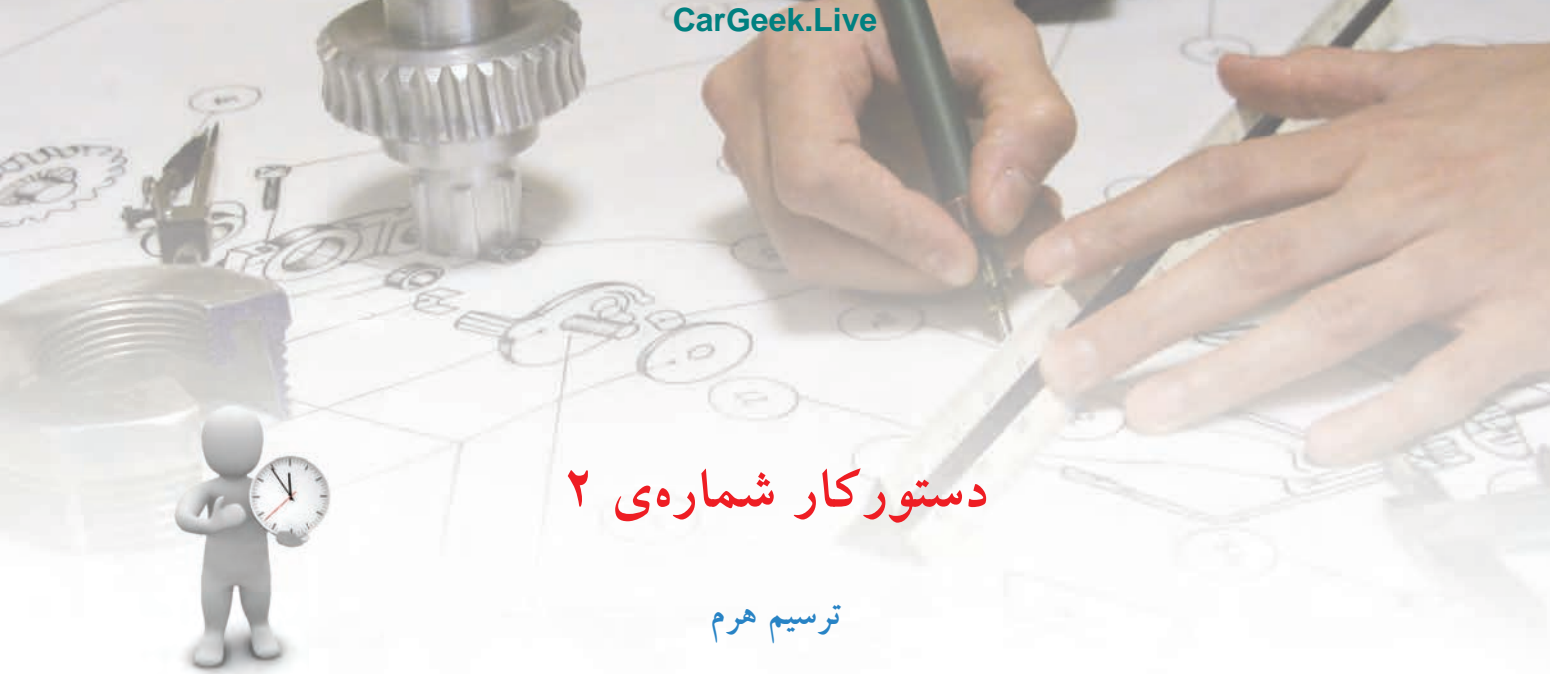

دستورکار شماره‌ی ۲

ترسیم هرم

(۱۵دقیقه)

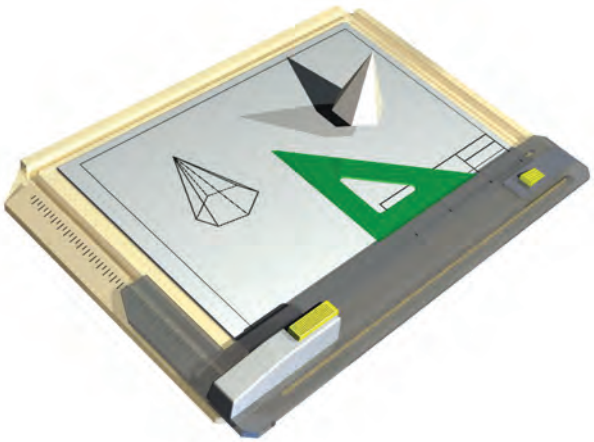

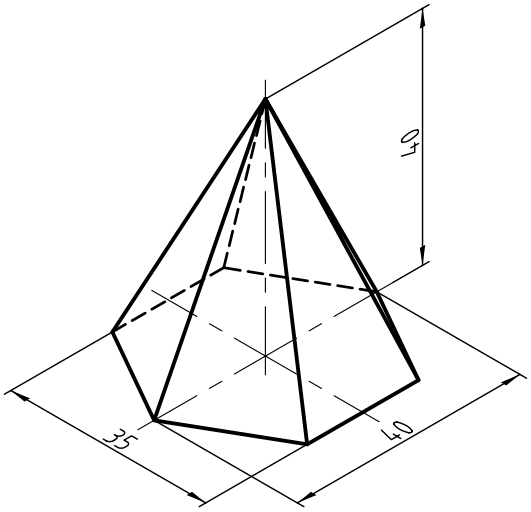

جدول ابزار

نام ابزار	مشخصات فنی	نام ابزار	مشخصات فنی
خط‌کش تی	ثابت	تراش	معمولی
گونیا	۳۰°	کاغذ	A۴
چسب	نواری	برس	مویی
پاک‌کن	نرم	لباس کار	روپوش سفید
مداد	HB		

CarGeek.Live

CarGeek.Live

مراحل ترسیم

۱.

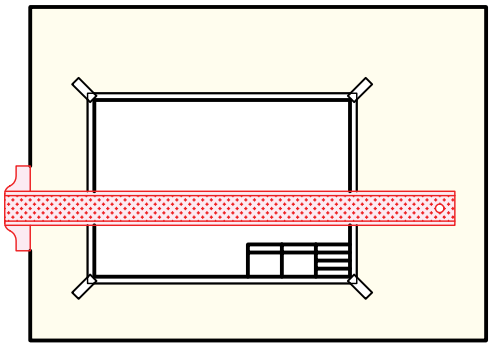

کاغذ A۴ را افقی بچسبانید.

– کادر و جدول را رسم کنید.

۲.

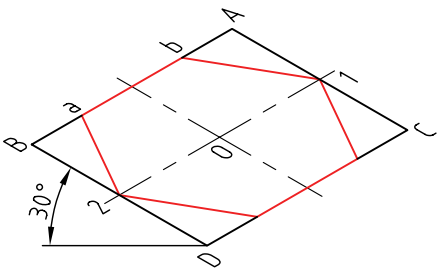

یک خط افقی به فاصله‌ی ۸۰ از خط بالای کادر ترسیم کنید (به کمک خط‌کش تی) نقطه‌ای مانند D را انتخاب کنید.

– دو زاویه‌ی ۳۰ درجه در دوطرف D بسازید.

– با DC=۴۰ و DB=۳۵ یک متوازی‌الاضلاع ترسیم کنید.

– مطابق شکل، در آن یک شش‌ضلعی بسازید.

– دقیقاً ضلع $\overline{ab}$ و ضلع روبه‌روی آن برابر ۲۰ هستند.

۳.

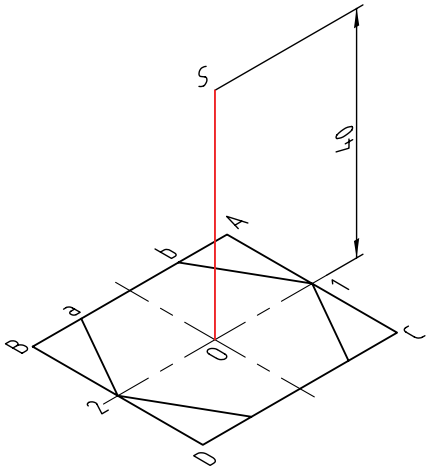

به کمک قطرهای این متوازی‌الاضلاع، نقطه‌ی O، یعنی مرکز آن را تعیین کنید.

–فاصله‌ی O به‌سمت بالا را به‌اندازه ۴۰ جدا کنید.(ارتفاع هرم).

– نقطه‌ی S یعنی نوک هرم را مشخص کنید.

۴.

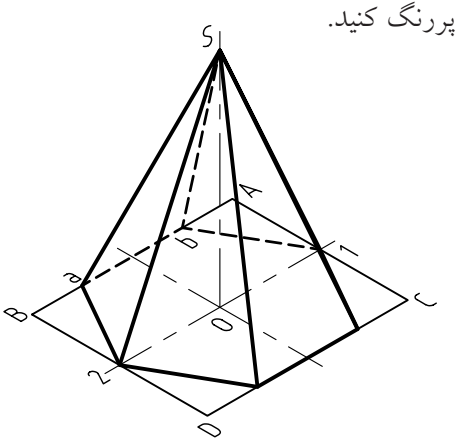

از S به گوشه‌های شش‌ضلعی وصل کنید. این خط‌ها، یال‌های هرم هستند.

– روشن است که برخی از این یال‌ها ممکن است، دیده نشود، یال‌های ندید را با خط‌چین ترسیم کنید. قسمتی از قاعده هم دیده نمی‌شود که آن را هم در نظر بگیرید. شکل را پررنگ کنید.

۵. نقشه‌ی کامل‌شده را برای تأیید و ارزشیابی به هنرآموز محترم خود ارائه دهید.

CarGeek.Live

CarGeek.Live

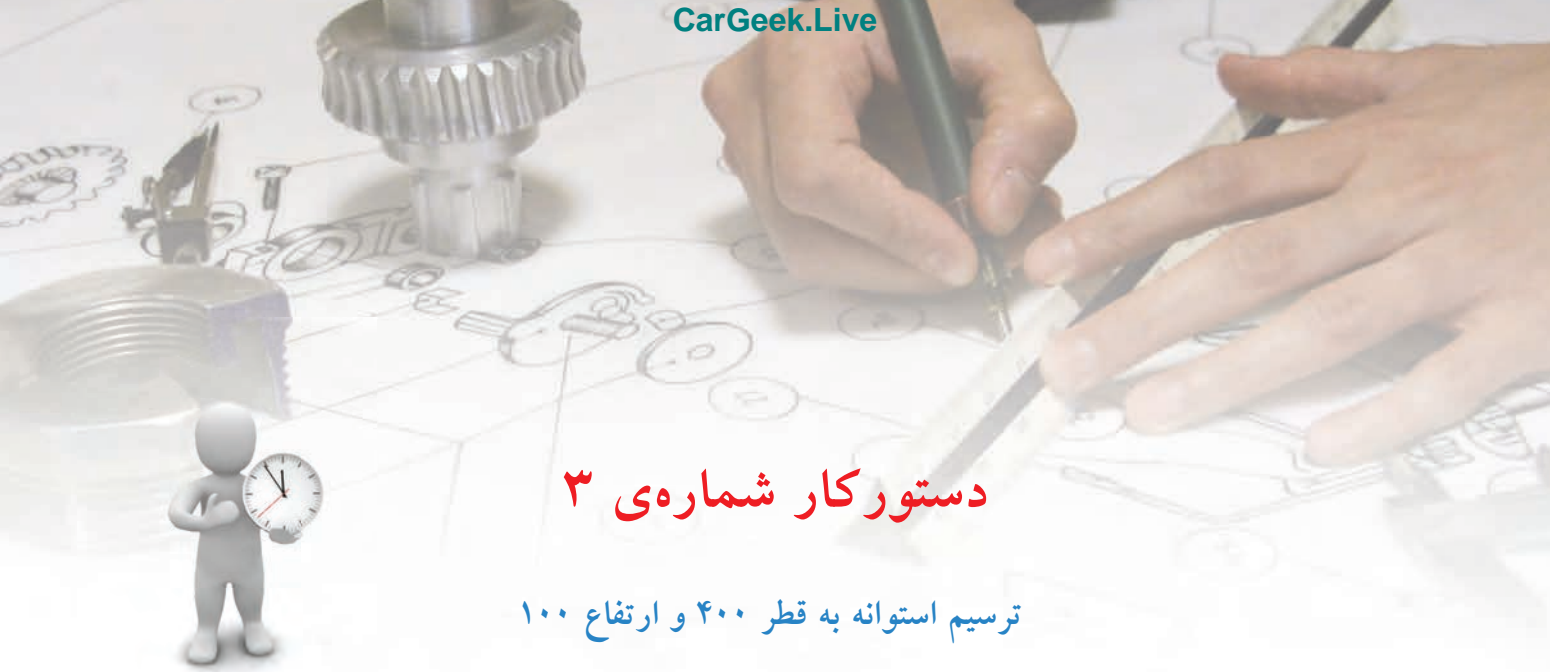

دستورکار شماره‌ی ۳

ترسیم استوانه به قطر ۴۰۰ و ارتفاع ۱۰۰

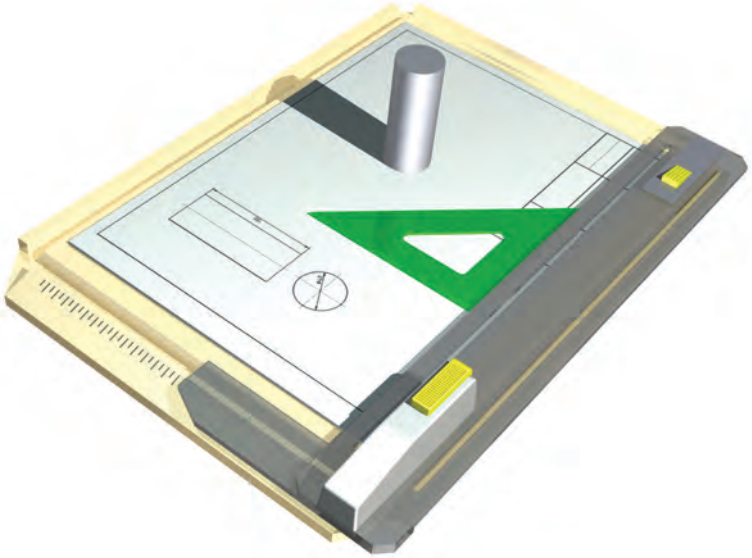

(۱۰دقیقه)

جدول ابزار

نام ابزار	مشخصات فنی	نام ابزار	مشخصات فنی
خط‌کش تی	ثابت	تراش	معمولی
گونیا	۳۰°	کاغذ	A۴
چسب	نواری	برس	مویی
پاک‌کن	نرم	لباس کار	روپوش سفید
مداد	HB		

CarGeek.Live

CarGeek.Live

مراحل ترسیم

۱.

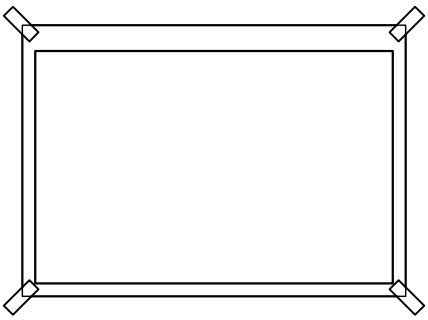

کاغذ A۴ را، افقی بچسبانید.

– کادر و جدول را بکشید.

۲.

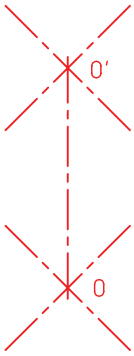

خطی عمودی به کمک خط‌کش تی و گونیا در فاصله‌ی ۱۰۰ نسبت به لبه‌ی سمت چپ رسم کنید (بسیار نازک و کم‌رنگ).

– روی این خط دو نقطه‌ی O و O′ را به فاصله ۶۰ جدا کنید.

–چهار خط با زاویه‌ی ۴۵ درجه، مطابق شکل، در رسم O و O′ کنید.

۳.

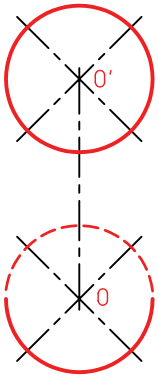

دو دایره به مرکزهای O و O′ رسم کنید. شعاع این دو دایره برابر ۲۰ خواهد بود (به قطر ۴۰).

– همان‌گونه که می‌بینید، دایره به مرکز O، نیمی با خط اصلی و نیمی به صورت خط‌چین است.

۴.

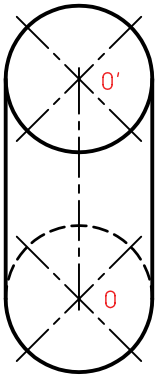

دو خط به کمک گونیا و خط‌کش تی بر این دو دایره مماس کنید.

– خطوط محور را مشخص کنید. به‌گونه‌ای که حدود ۳ میلی‌متر از دایره‌ها بیرون بیاید. خطوط اضافی را پاک کنید.

۵. نقشه‌ی کامل‌شده را برای تأیید و ارزشیابی به هنر آموز محترم خود ارائه دهید.

CarGeek.Live

CarGeek.Live

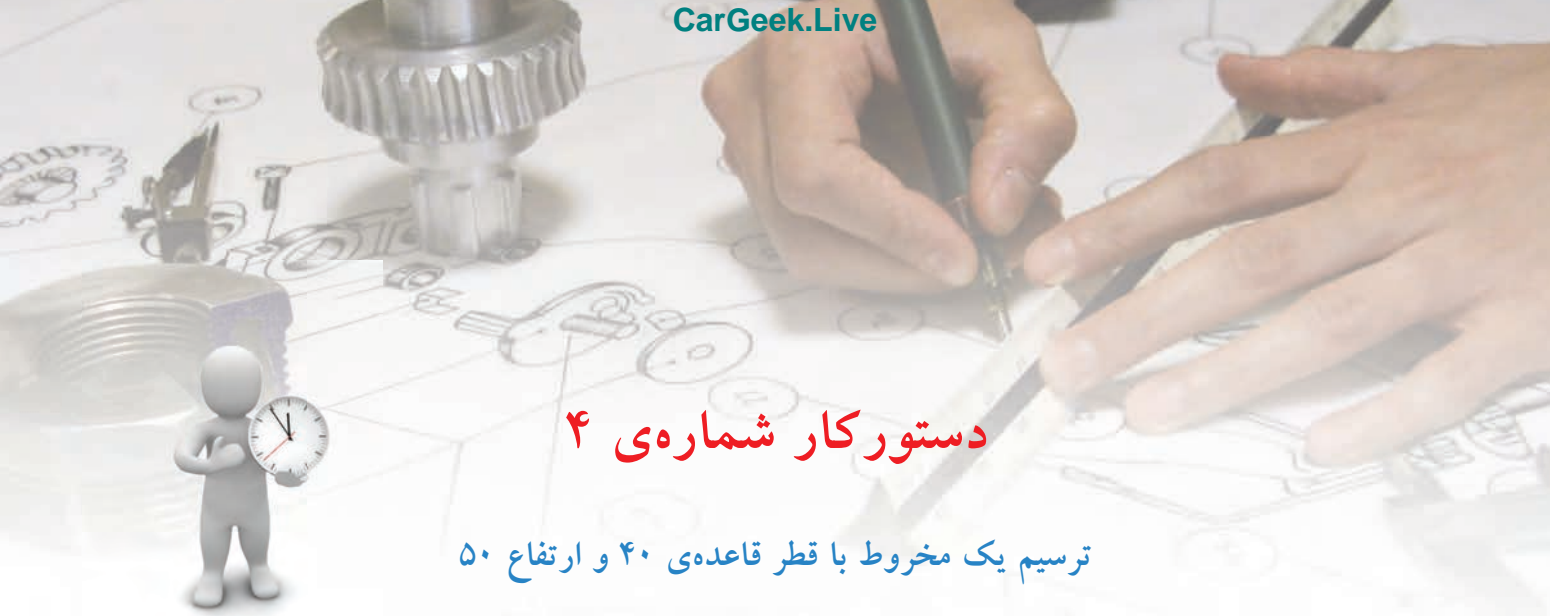

دستورکار شماره‌ی ۴

ترسیم یک مخروط با قطر قاعده‌ی ۴۰ و ارتفاع ۵۰

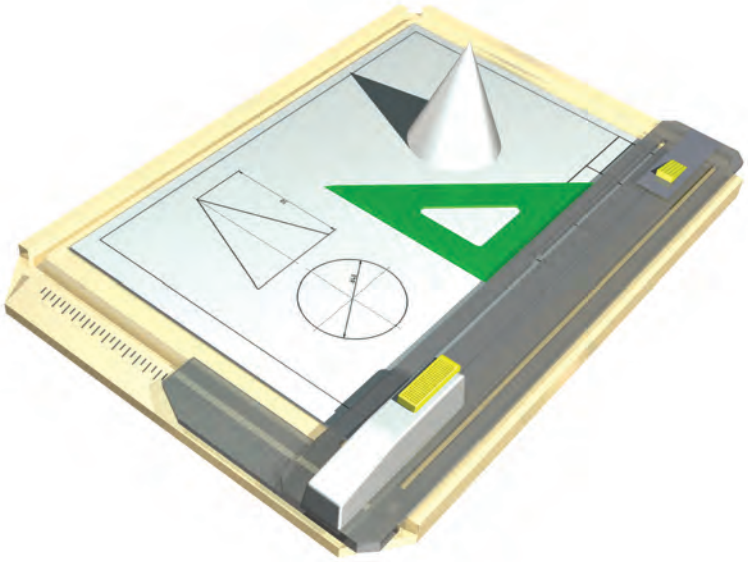

(۱۰دقیقه)

جدول ابزار

نام ابزار	مشخصات فنی	نام ابزار	مشخصات فنی
خط‌کش تی	ثابت	تراش	معمولی
گونیا	۴۵°	کاغذ	A۴
چسب	نواری	برس	مویی
پاک‌کن	نرم	پرگار	
مداد	HB	لباس کار	روپوش سفید

CarGeek.Live

CarGeek.Live

مراحل ترسیم

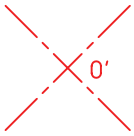

۱.

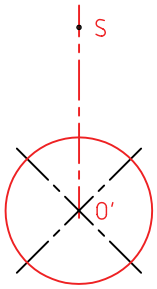

کاغذ A۴ را به‌صورت، افقی بچسبانید.

– کادر و جدول را بکشید.

– نقطه‌ی O′ را در جای مناسبی انتخاب کنید.

– دو خط متقاطع ۴۵ درجه از O′ رسم کنید (بسیار نازک و کم‌رنگ).

۲. از نقطه‌ی O′ به بالا، ۵۰ میلی‌متر جدا کنید.

– نقطه‌ی S یعنی نوک مخروط را نشانه‌گذاری کنید.

– دایره‌ای به قطر ۴۰ و به مرکز O′ بکشید. (بسیار کم‌رنگ و نازک)

۳.

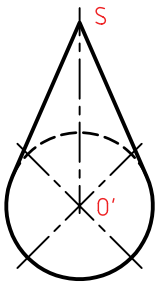

از S بر دایره دو مماس بکشید.

– آن مقدار از دایره که داخل این دو خط در بالا قرار می‌گیرد، دیده نمی‌شود، پس با خط‌چین رسم کنید.

– بقیه‌ی دایره را پررنگ کنید.

– خط‌های محور را به صورت «خط نقطه» رسم کنید. دقت داشته باشید که مقدار خارج شدن خط‌های محور از دایره بیشتر از ۳ میلی‌متر نباشد.

۴. نقشه‌ی کامل‌شده را برای تأیید و ارزشیابی به هنر آموز محترم خود ارائه دهید.

CarGeek.Live

CarGeek.Live

ارزشیابی پایانی

نظری

۱. جسم را تعریف کنید.

۲. گُنج (حجم) را تعریف کنید.

۳. آشناترین احجام کدام‌اند؟

۴. منشور را تعریف کنید. آیا منشور شکل‌های گوناگون دیگری هم دارد؟

۵. هرم را تعریف کنید. (با رسم شکل)

۶. استوانه را تعریف کنید. (با رسم شکل).

۷. مخروط را با رسم شکل، تعریف کنید.

۸ . کره را با رسم شکل تعریف کنید.

۹. اجزای کره را با رسم شکل تعریف کنید.

۱۰. در مورد کاربردهای هر یک از احجام گفته‌شده، نمونه‌هایی را نام ببرید.

CarGeek.Live

CarGeek.Live

عملی

۱. چهار شــکلی را که در دســتور کارها رســم کرده‌اید، دوباره رسم کنید. «البته این بار آن‌ها را با دست آزاد و هر کدام را چهار بار» . باید بدانید که در هر مورد، چهارمین شکل ترسیم‌شده، باید خیلی بهتر باشد.

۲. چهار قطعه را با دست آزاد رسم کنید که در هر یک از آن‌ها ، دو جسم از پنج جسم معرفی شده (منشور، هرم، استوانه، مخروط، کره) به کار رفته باشد.

۳. شکل‌های زیر را روی یک برگ A۴ رسم کنید. (برای دودکش، اندازه‌ها به نسبت یکدهم)

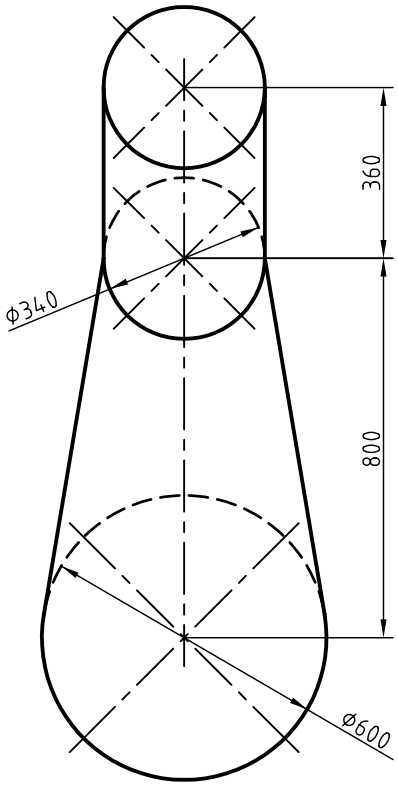

دودکش

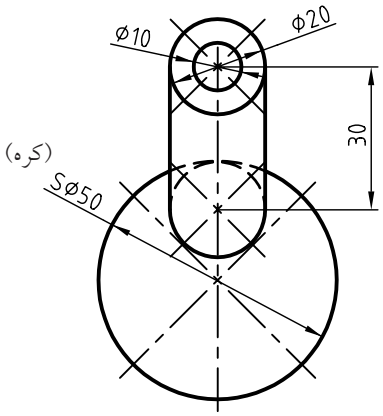

دسته دنده

CarGeek.Live

CarGeek.Live

واحدکاردوم: رسم نما و اندازه‌گذاری

◄ **هدف کلی: خواندن نقشه‌های ساده‌ی مکانیکی و اندازه‌گذاری**

عنوان توانایی	زمان		
	نظری	عملی	جمع
رسم نما	۳	۸	۱۱
ترسیم تصویر مجسم ایزومتریک	۳	۵	۸
خواندن نقشه‌های ساده‌ی مکانیکی	۲	۱۵	۱۷
اندازه‌گذاری	۲	۴	۶

CarGeek.Live

CarGeek.Live

توانایی رسم نما

◄ پس از آموزش این توانایی، از فراگیر انتظار می‌رود:

۱. تصویر را تعریف کند.

۲. فرجه‌ی اول و مشخصات آن را توصیف کند.

۳. اصول ترسیم سه نما در فرجه‌ی اول را شرح دهد.

۴. سه نما را در فرجه‌ی اول رسم کند.

۵. جعبه‌ی تصویر را توصیف کند.

۶. چگونگی ارتباط میان نماها را شرح دهد.

۷. نماها را با استفاده از رابطه‌ی میان آن‌ها رسم و تکمیل کند.

۸. نقشه‌های فرجه‌ی سوم را به فرجه‌ی اول تبدیل کند.

ساعات آموزش		
نظری	عملی	جمع
۳	۸	۱۱

CarGeek.Live

CarGeek.Live

پیش آزمون

۱. به نظر شما تصویر چیست؟

۲. آیا می‌توانید تعریفی برای تصویر ارائه کنید؟

۳. برای آنکه تصویری از یک جسم داشته باشید، نیاز به چه چیزهایی هست؟

۴.

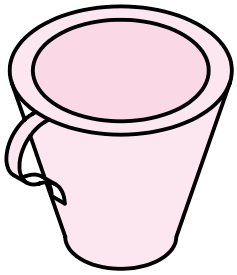

آیا می‌توانید دو نمای دوبعدی از لیوان را بکشید؟ این دو نما را چگونه قرار می‌دهید؟

۵. آیا می‌توانید معنی کلمات نما، تصویر و فرجه را بگویید؟

۶.

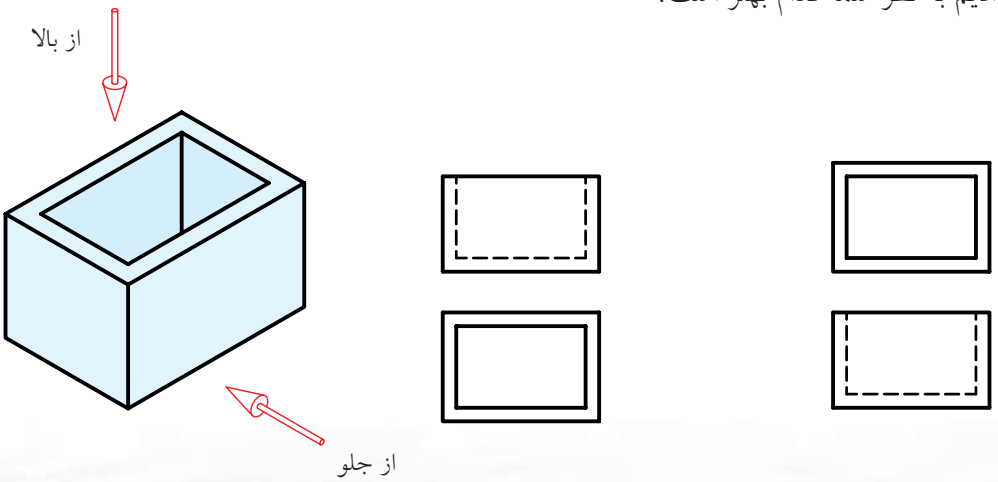

به جسم مقابل، یک بار از جلو و یک بار از بالا نگاه کردیم و آنچه دیدیم کشیدیم. این دو شکل را در دو حالت کنار هم قرار دادیم به نظر شما کدام بهتر است؟

۷. آیا می‌توانید میان نماهای بالا، ارتباطی پیدا کنید؟

CarGeek.Live

CarGeek.Live

رسم نما

جعبه‌ی تصویر

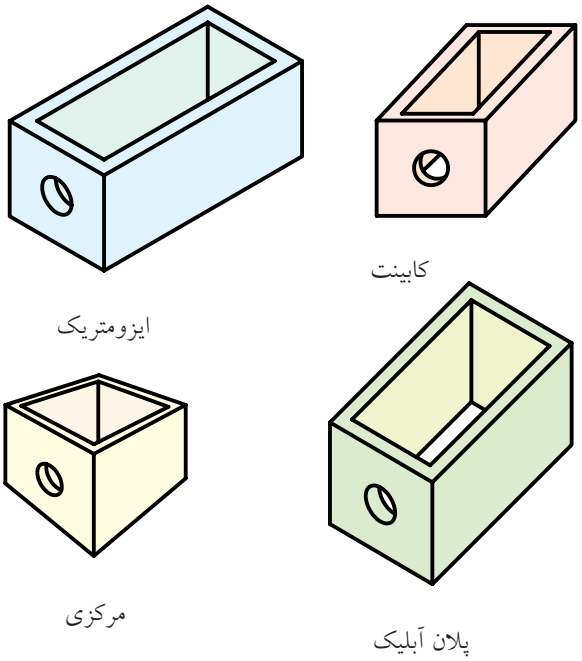

از جملــه‌ی اهداف مهم نقشه‌کشــی صنعتی، رســیدن به توانایی نمایش اجســام به صورت نقشــه اســت. فرض کنید می‌خواهیم نقشــه‌ای برای ساخت یک جعبه بکشیم. ایــن کار به صورت‌های مختلف ممکن اســت. هریک از شکل‌های زیر می‌تواند این کار را انجام دهد.

این روش‌ها، جعبه‌ی مورد نظر را به شکلی سه‌بعدی نشان می‌دهد (نام هر روش هم نوشته شده است).

به دو دلیل این شکل‌ها چندان مناسب و کارآمد نیستند.

الف) اندازه‌های آن‌ها غیر واقعی است.

ب) ترسیم آن‌ها مشکل است.

همین دو دلیل کافی است که طراحان و مهندسان، از تصاویر و نقشه‌های دوبعدی استفاده کنند. دلایل آن هم روشن است:

الف) آن‌ها دقیق هستند (اندازه‌های واقعی را می‌دهند).

ب) کشیدن آن‌ها ساده و آسان است.

تصاویر دوبعدی چگونه تهیه می‌شود؟

اگــر جعبــه را در جهت‌های خاص نــگاه کنیم، دیدهای دوبعدی به دســت خواهیم آورد. برای نمونه، جعبه را از دو ســمت روبه‌رو و بالا نگاه می‌کنیم و هر بار آنچه را که می‌بینیم می‌کشیم.

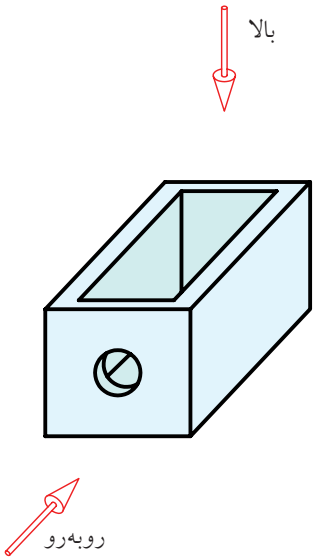

هر یک از شــکل‌های به‌دســت آمده را تصویــر یا «نما» می‌نامیم.

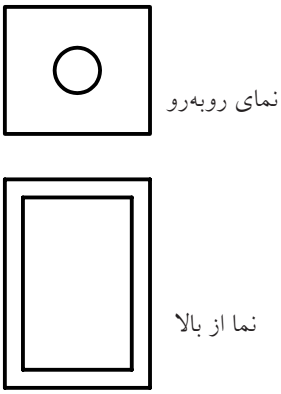

بســیار روشــن اســت که اندازه‌ها در این نماها، درست همان اندازه‌های جعبه هســتند. اگر لازم باشد، می‌توان از جهت‌های دیگر هم نگاه کرد و نما به دست آورد.

CarGeek.Live

CarGeek.Live

برای آنکه موضوع تهیه‌ی نما دقیق‌تر بررسی شود، لازم است تعریفی برای تصویر یا نما داشته باشیم.

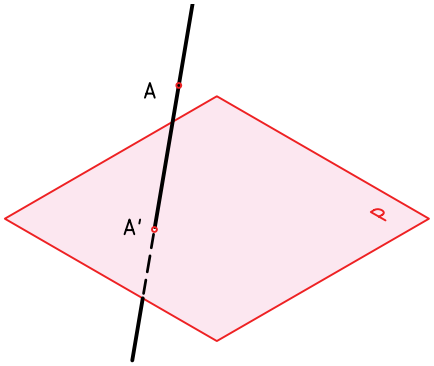

تعریف: اگر خطی از نقطه‌ی A بگذرد و صفحه‌ی P را در A' قطع کند، A' را تصویر A نامند.

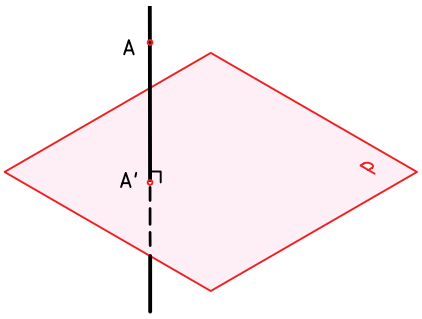

خط AA' شعاع تصویر، P صفحه‌ی تصویر و A' تصویر است. اگر خط AA' بر صفحه‌ی P عمود باشد، می‌گوییم تصویر عمودی است. آنچه پس از این خواهد آمد، همه بر اساس عمود بودن شعاع تصویر خواهد بود. به طور خلاصه، برای داشتن یک تصویر، صفحه‌ی تصویر، شعاع تصویر و جسم (A) لازم است. A جزئی از یک جسم است.

پاره‌خط $\overline{AB}$ را در نظر بگیرید، نمای از بالای آن، پاره‌خط $\overline{A'B'}$ است که تصویر $\overline{AB}$ از وصل کردن تصویر دو نقطه‌ی A' و B' حاصل می‌شود.

چون $\overline{AB}$ با صفحه‌ی P موازی نیست، پس نمای آن از $\overline{AB}$ کوچک‌تر خواهد شد.

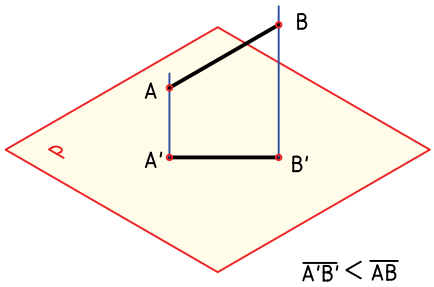

اگر $\overline{AB}$ با P موازی باشد، $\overline{A'B'}$ برابر $\overline{AB}$ خواهد شد.

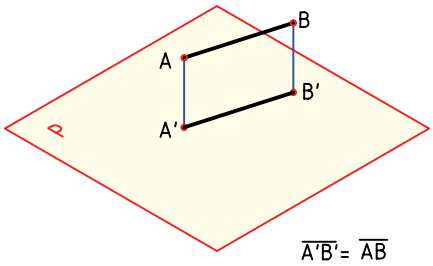

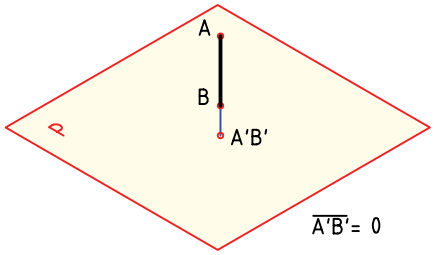

اگر $\overline{AB}$ عمود بر P باشد، نمای آن یعنی $\overline{A'B'}$ برابر صفر خواهد شد. پس در این شرایط $\overline{A'B'}=0$ است.

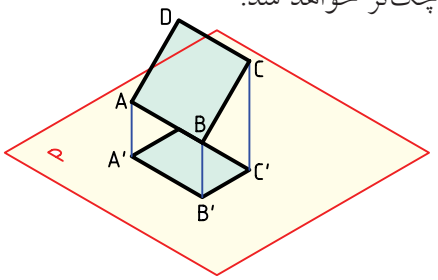

اکنون یک صفحه‌ی ABCD را در نظر می‌گیریم. این صفحه با P موازی نیست، بنابراین نمای آن از خودش کوچک‌تر می‌شود. پس مستطیل $A'B'C'D'$ از مستطیل اصلی کوچک‌تر خواهد شد.

CarGeek.Live

CarGeek.Live

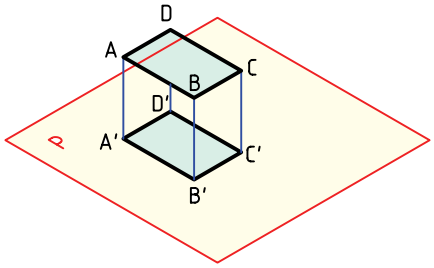

اگر سطح مستطیل با P موازی باشد، روشن است که تصویرش یعنی A′ B′ C′ D′ با ABCD مساوی خواهد بود. این بهترین شرایطی است که یک صفحه نسبت به P خواهد داشت.

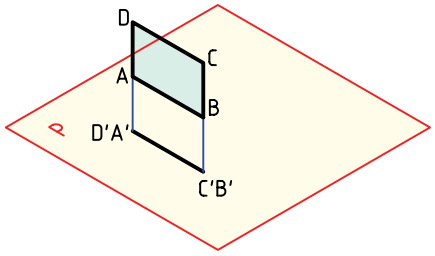

اگر صفحه‌ی مستطیل بر P عمود باشد، روشن است که تصویرش تبدیل به یک خط خواهد شد. یعنی مساحت نما صفر است. آیا می‌توانید با در دست گرفتن یک برگ کاغذ، سه حالت گفته‌شده را نسبت به میز خود بررسی کنید؟

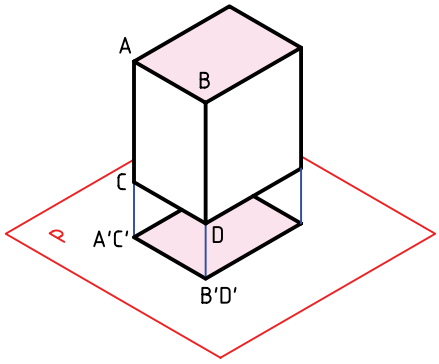

اکنون یک مکعب‌مستطیل را در نظر بگیرید. نمای از بالای آن یک مستطیل است. البته توجه دارید که مکعب‌مستطیل را در شرایط کاملاً خاص نسبت به صفحه‌ی P قرار داده‌ایم.

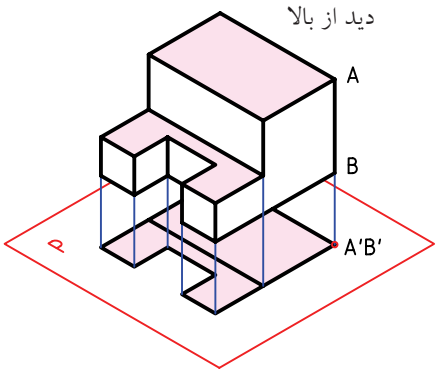

اکنون جسم پیچیده‌تری را انتخاب می‌کنیم. با ترسیم خط‌های تصویر (شعاع‌های تصویر)، نمای از بالای کامل را به دست می‌آوریم. دیده می‌شود که همه‌ی بلندی‌های جسم صفر شده‌اند، ولی خط‌هایی که با P موازی‌اند، اندازه‌های واقعی خود را دارند.

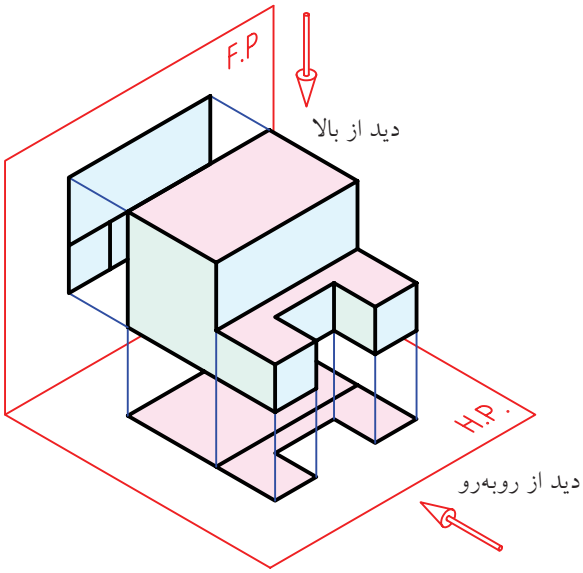

در اینجا یک صفحه‌ی دیگر به تصویر اضافه می‌کنیم. صفحه‌ی P قبلی را با H.P. (صفحه‌ی افقی تصویر) نام‌گذاری می‌کنیم. صفحه‌ی دوم و جدید را که عمودی است با F.P. (صفحه‌ی روبه‌روی تصویر) مشخص می‌کنیم. هر دو نمای روبه‌رو و افقی را رسم می‌کنیم.

CarGeek.Live

CarGeek.Live

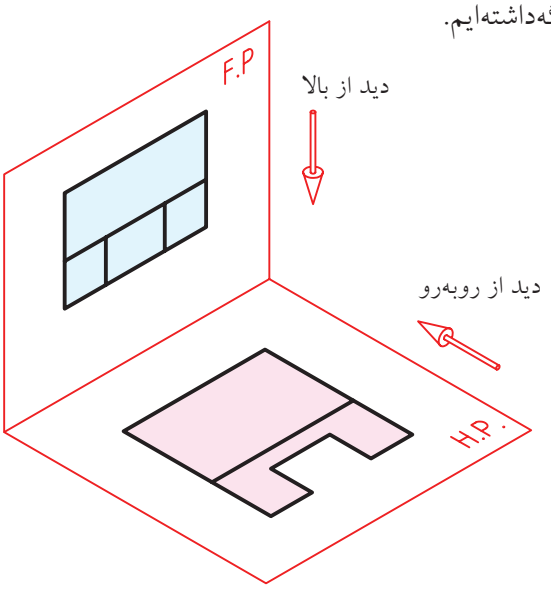

در مرحله‌ی بعدی جسم را برداشته‌ایم و فقط نماها را نگه‌داشته‌ایم.

این نماها دوبعدی‌اند:

آن‌ها ساده‌تر هستند.

آن‌ها آسان‌تر رسم می‌شوند.

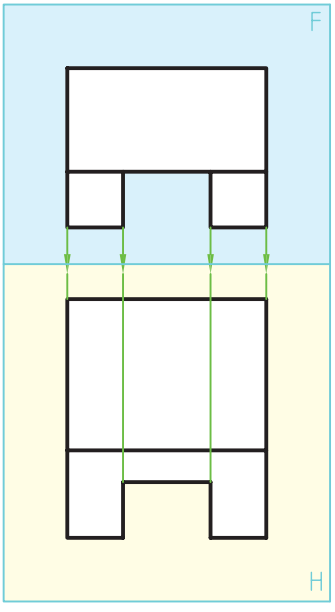

با چرخاندن H.P. در جهت عقربه‌ی ساعت، به اندازه‌ی ۹۰ درجه، به شکل کاملاً دوبعدی خواهیم رسید.

توجه کنید که F.P. و H.P. را هم به ترتیب فقط با F و H مشخص کردیم (برای ساده‌تر شدن). ضمناً به هم‌راستا بودن نماها، کاملاً توجه داشته باشید.

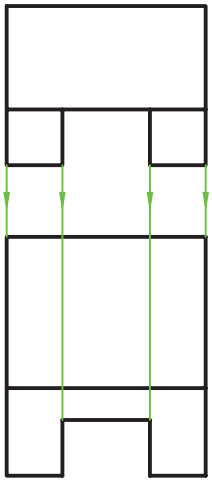

دیده می‌شود که خطوط دور تصویر (که همان لبه‌ی صفحه‌های تصویر هستند)، در نماهای موجود نقشی ندارد، پس برای هرچه ساده‌تر شدن نماها، آن‌ها را هم حذف کردیم (حتی F و H را هم ننوشته‌ایم!). این دو نما یک نقشه از جسم موردنظر هستند.

به این ترتیب، اصول ساده‌ی زیر برای ترسیم نماها (نقشه) مشخص می‌شود.

الف) جسم را در بهترین شرایط قرار می‌دهیم (تا حد ممکن سطوح آن با F و H موازی باشند.)

ب) نمای جسم را از دید روبه‌رو می‌کشیم.

پ) نمای جسم را از دید بالا می‌کشیم. دید از بالا (نمای افقی) را دقیقاً در راستای نمای روبه‌رو، قرار می‌دهیم.

کسی که با نقشه‌کشی آشنایی دارد، با توجه به این نماهای دوبعدی، می‌تواند شکل حقیقی جسم را درک می‌کند.

CarGeek.Live

CarGeek.Live

فرجه

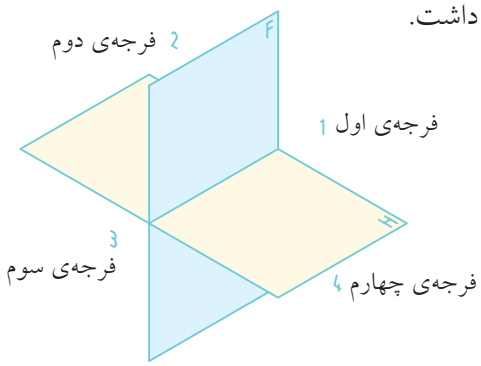

فضای موجود میان دوصفحه‌ی F و H را «فرجه» یا «بازه» گویند. در این فضا (یا ناحیه)، جسم را قرار می‌دهیم و نماهای آن را به‌دست می‌آوریم. اگر F و H را نامحدود در نظر بگیریم، چهار فرجه‌ی اول، دوم، سوم و چهارم را خواهیم داشت.

امروزه دو روش نقشه‌کشی وجود دارد.

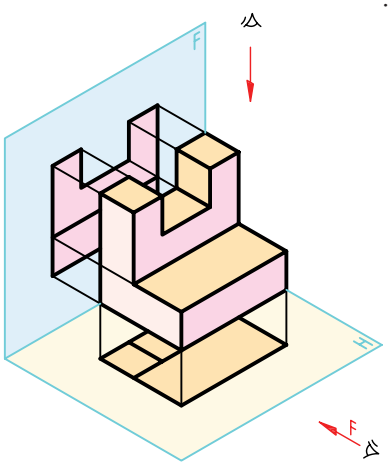

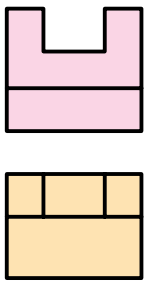

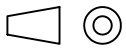

◀ **روش فرجه‌ی اول**، که به روش اروپایی معروف است. جسم در فرجه‌ی اول قرار می‌گیرد و از آن نما تهیه می‌شود.

نقشه به روش اروپایی

به این ترتیب، هنگامی که نماهای نهایی رسم می‌شود، نمای افقی (یا از بالا) درست زیر نمای روبه‌رو قرار می‌گیرد. برای نقشه‌کشی به روش اروپایی نشانه‌ی ◎ یا E را در نظر گرفته‌اند که در صورت نیاز، به کار برده می‌شود.

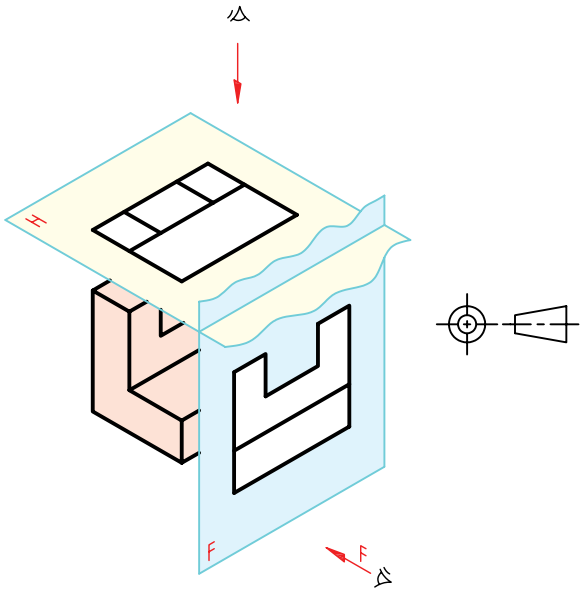

◀ **روش فرجه‌ی سوم:** در این روش جسم در بازه‌ی سوم قرار داده می‌شود. نشانه‌ی این روش ◎ یا A است.

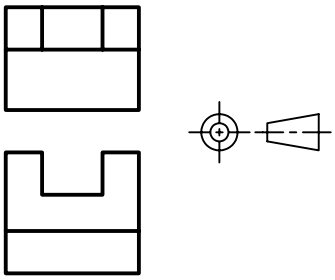

اگر هم‌چنان برای دوبعدی کردن فرجه، صفحه‌ی H را در جهت عقربه‌ی ساعت بچرخانیم، نمای از بالا (نمای افقی) در بالای نمای روبه‌رو قرار می‌گیرد.

CarGeek.Live

CarGeek.Live

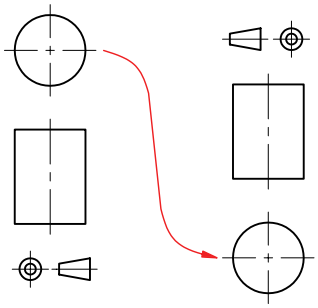

یادداشت: به سادگی می‌توان نقشه‌ای را که در فرجه‌ی سوم ترسیم شده است به نقشه‌ی فرجه‌ی اول تبدیل کرد. برای این کار کافی است که نمای از بالا را به زیر نمای روبه‌رو منتقل کنید. نقشه‌کشی در ایران بر اساس فرجه‌ی اول است.

فرجه‌ی سوم　　فرجه‌ی اول

نمای سوم

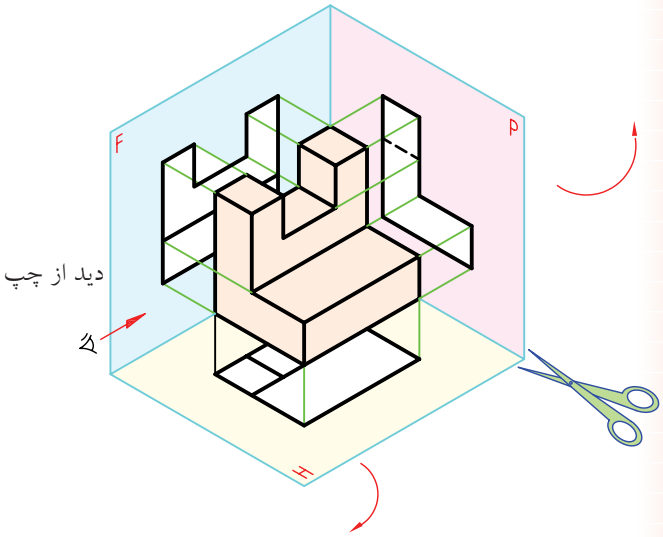

در بسیاری موارد دیده می‌شود که تنها دو نما، برای درک کامل جسم، کافی نیست. در این صورت، می‌توان از نمای سوم که به آن نمای «نیمرخ» هم می‌گویند، استفاده کرد.

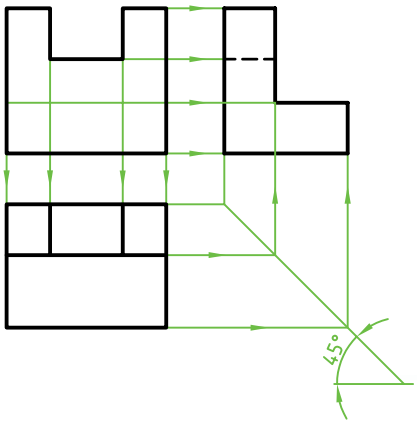

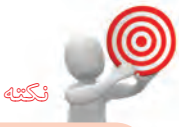

در این صورت، یک صفحه‌ی تصویر سوم با نام P هم اضافه خواهد شد. با ثابت نگه‌داشتن F و چرخاندن H در جهت حرکت عقربه‌های ساعت و P در جهت عکس حرکت عقربه‌های ساعت، نقشه را با سه نما خواهیم داشت. در شکل چگونگی رابطه‌ی این سه نما دیده می‌شود.

نکته

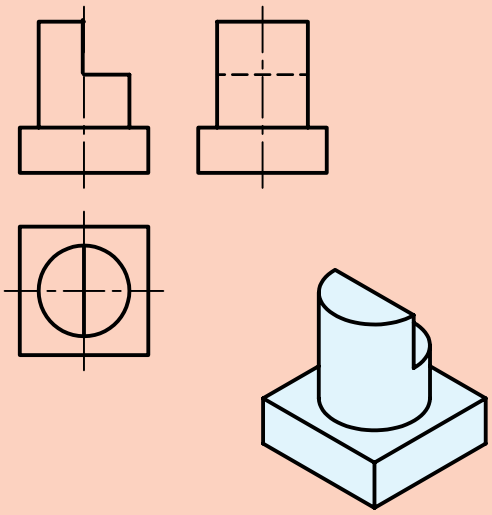

در ترسیم نمای نیمرخ، خطی وجود دارد (کف شیار) که در راستای دید ما قرار دارد که، آن را نمی‌بینیم ولی پشت خط دیگری مخفی نمی‌شود. در چنین مواردی، خط را به صورت «خط‌چین» رسم می‌کنیم و به آن «خط ندید» می‌گوییم. به یک نمونه توجه کنید.

CarGeek.Live

CarGeek.Live

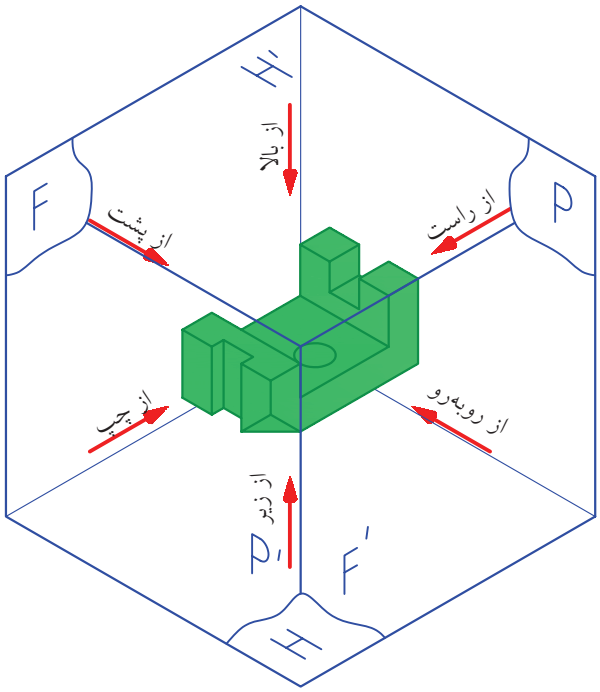

جعبه‌ی تصویر

چون یک جسم در حالت معمولی دارای شش طرف است. پس، می‌توان شش نما از آن ترسیم کرد. در این صورت، می‌توان شش صفحه تصویر در نظر گرفت که جمعاً یک جعبه را به‌وجود می‌آورند. به این جعبه، جعبه‌ی تصویر، می‌گویند. به کمک این جعبه می‌توان شش نمای معمولی از جسم را کشید.

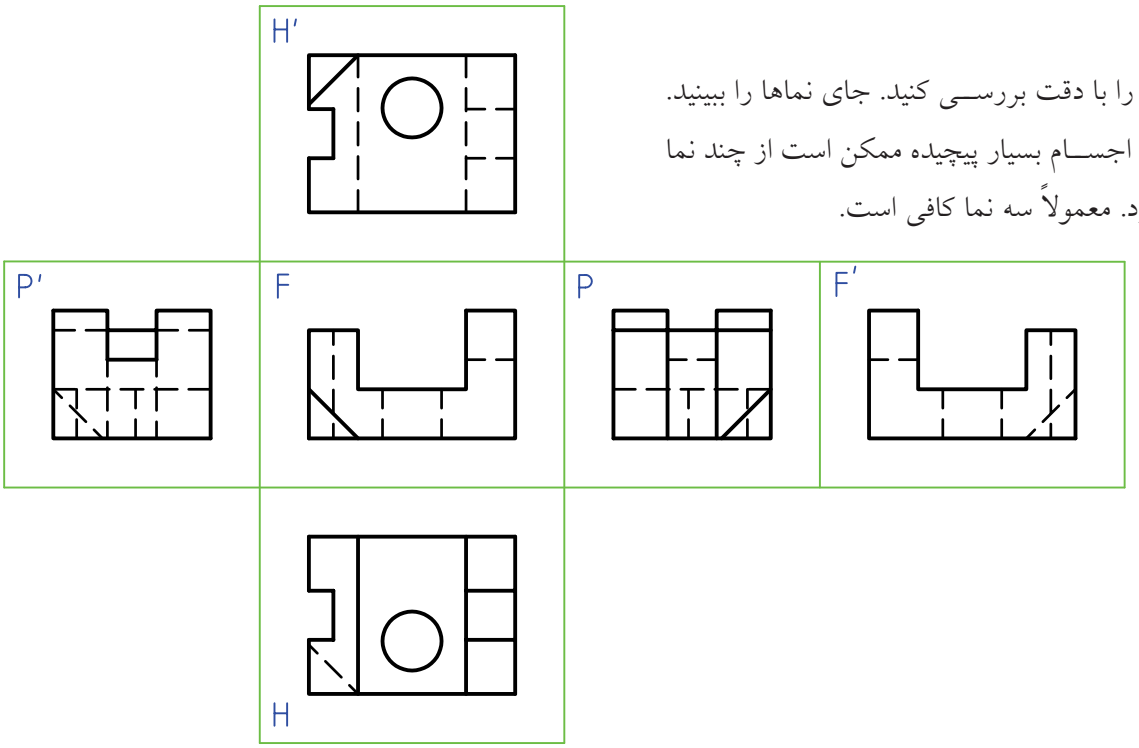

این نقشه را با دقت بررسی کنید. جای نماها را ببینید. گاهی برای اجسام بسیار پیچیده ممکن است از چند نما استفاده شود. معمولاً سه نما کافی است.

ارتباط بین نماها

همان‌گونه که دیده‌اید، ارتباط ساده‌ای بین نمای روبه‌رو و افقی و همچنین بین نمای روبه‌رو و نیمرخ وجود دارد که با خط‌های رابط (خط نازک) مشخص می‌شود.

CarGeek.Live

CarGeek.Live

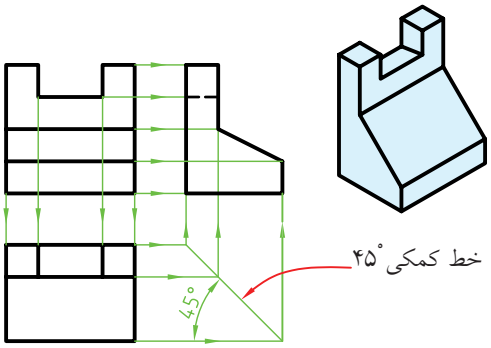

همین ارتباط را می‌توان با خط کمکی ۴۵ درجه، بین نمای افقی و نمای از چپ، برقرار کرد.

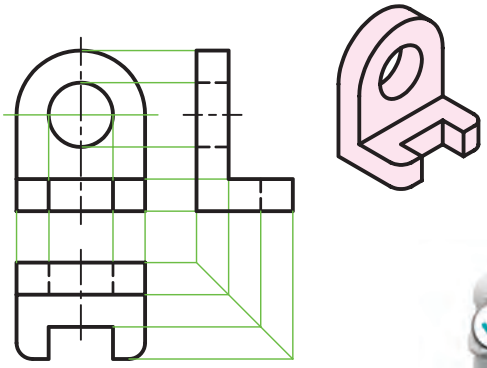

بـه نمونه‌ای دیگر نگاه کنید. همـواره باید این ارتباط بین نماها را در نظر داشـته باشـید تا از اشـتباهات احتمالی جلوگیری شود.

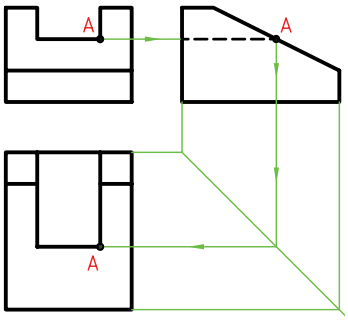

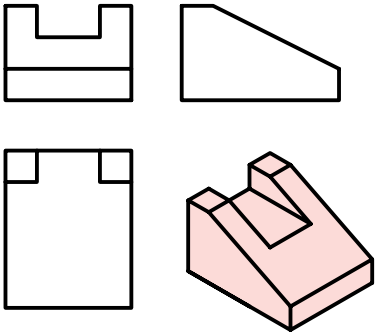

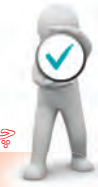

شـما همیشـه نمی‌توانید هر نما را بـه تنهایی کامل کنید. گاهی لازم اسـت برای تکمیل نماها، از ارتباط بین نماها اسـتفاده کنید. به نمونه‌ی مقابـل توجه کنید.در این موارد نمای افقی با استفاده از خط‌های رابط کامل می‌شود. زیرا نقطه‌ی A را در نمای افقی، نمی‌توان مستقیماً تعیین کرد.

چکیده‌ی مطالب

۱. در شـکل‌های سـه‌بعدی، اندازه‌ها غیر واقعی‌اند و ترسیم آن‌ها مشکل است.

۲. در نقشه‌های دوبعدی، اندازه‌ها واقعی‌اند و ترسیم آن‌ها ساده است.

۳. برخـورد خطی که از A می‌گـذرد با صفحه‌ی P یعنی A′، تصویر A است.

۴. اگر شـعاع تصویر بـر صفحه‌ی تصویر عمود باشـد، تصویر عمودی است.

۵. برای به‌وجود آمدن تصویر، سـه عامل جسـم، شـعاع تصویر و صفحه‌ی تصویر لازم است.

۶. نمـای یک پاره‌خط می‌تواند با خودش مسـاوی، کوچک‌تر یا صفر شود.

۵. نمای یک صفحه می‌تواند با خودش برابر، کوچک‌تر یا خط شود.

۶. یک جسم را می‌توان با دقت کافی، از نماهای دوبعدی درک کرد.

۷. بازه یا فرجه، فضای بین دو صفحه را گویند.

۸. نقشه‌کشـی در دو بازه‌ی اول (اروپایی) و بازه‌ی سوم، انجام می‌شود.

۹. از یک جسم می‌توان در شرایط عادی از ۱ تا ۶ نما ترسیم کرد.

۱۰. می‌تـوان نماها را با خطوطی به هم ارتباط داد. این ارتباط می‌تواند در تکمیل نماها کمک کند.

CarGeek.Live

CarGeek.Live

در جدول ۱ سه نما از چند جسم مهم هندسی داده شده است. آن‌ها را با دقت بررسی کنید.

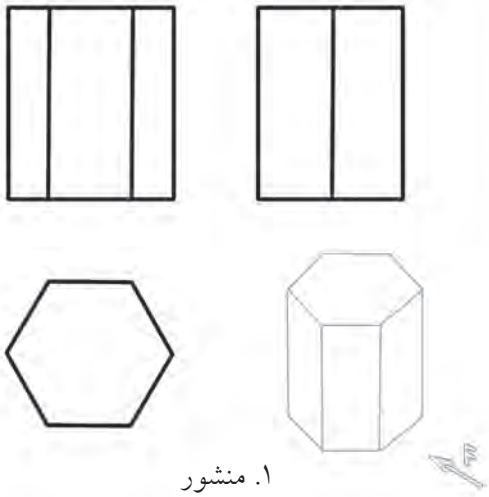

۱. منشور

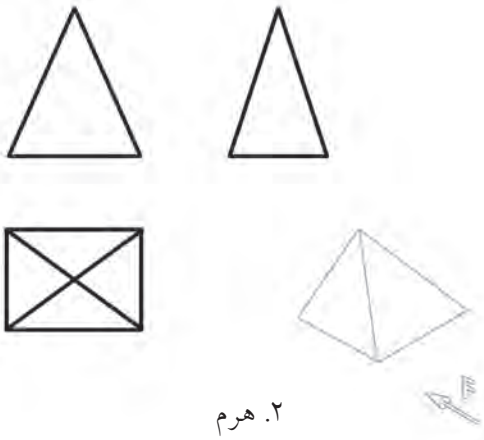

۲. هرم

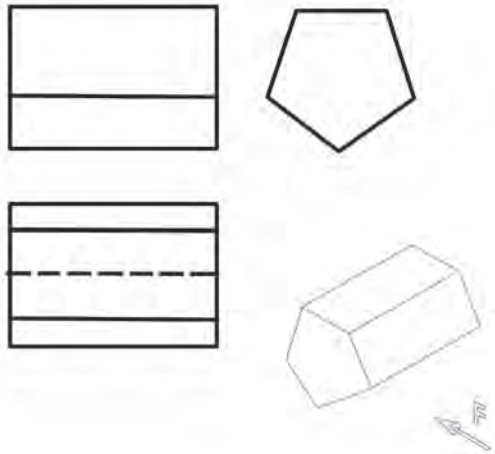

۳. منشور

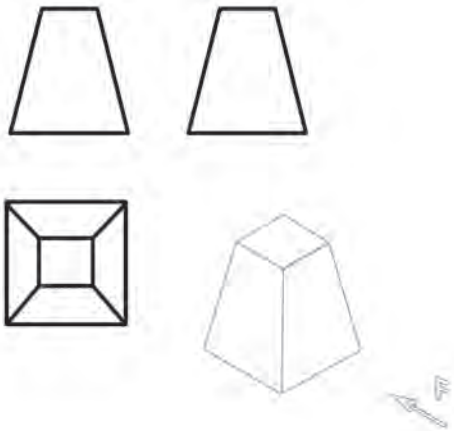

۴. هرم ناقص

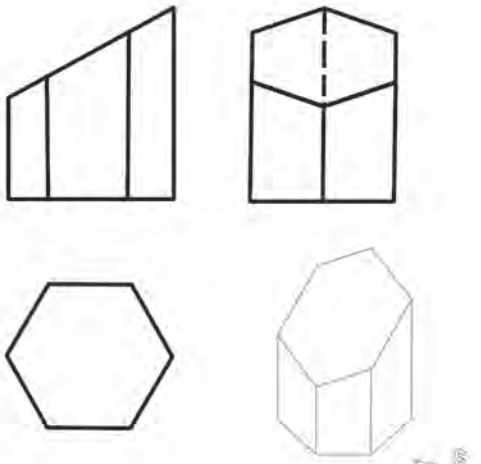

۵. منشور برش‌دار

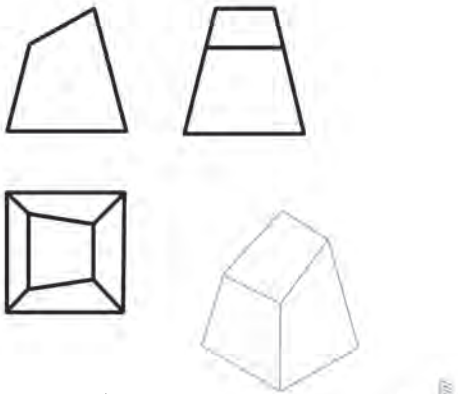

۶. هرم برش‌دار

CarGeek.Live

CarGeek.Live

در جدول ۲ به استوانه و مخروط توجه شده است.

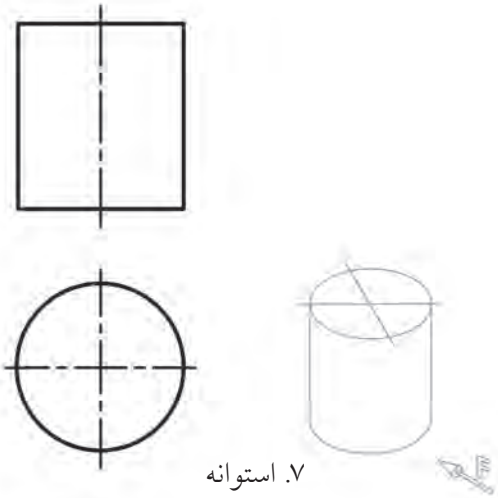

۷. استوانه

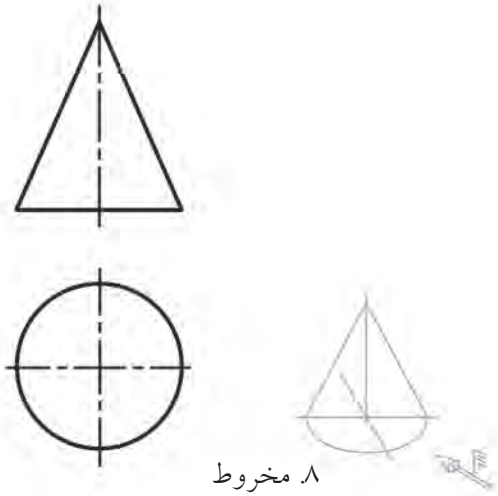

۸. مخروط

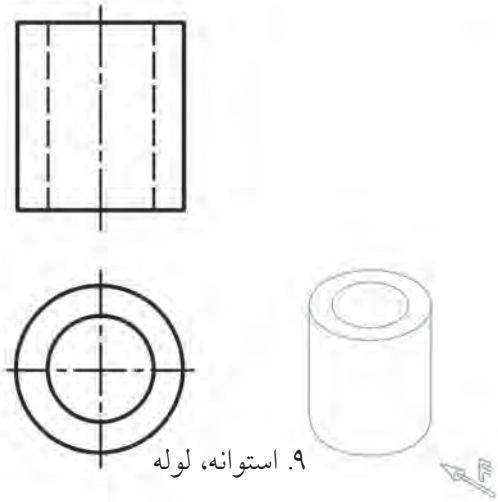

۹. استوانه، لوله

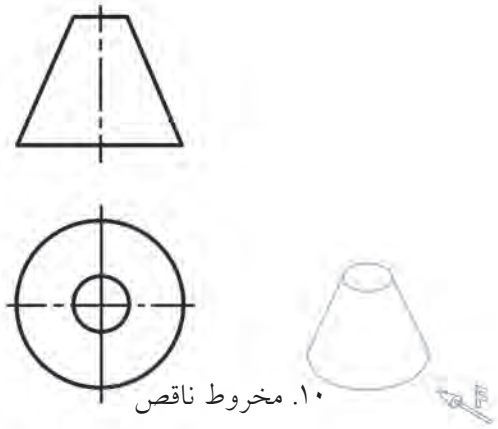

۱۰. مخروط ناقص

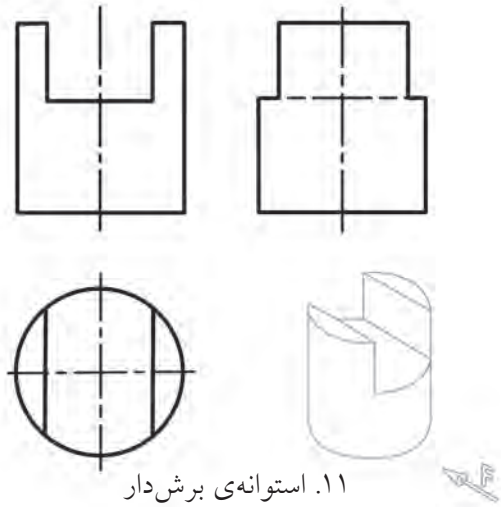

۱۱. استوانه‌ی برش‌دار

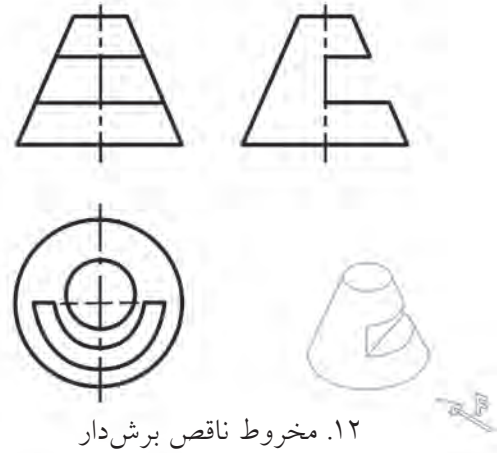

۱۲. مخروط ناقص برش‌دار

CarGeek.Live

CarGeek.Live

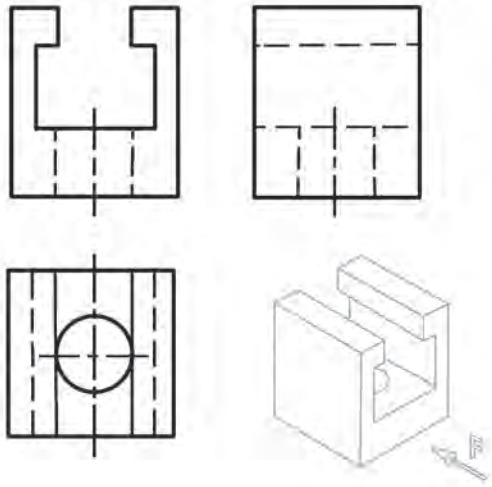

در جدول ۳ حالت‌هایی از اجسام، همراه برش‌هایی در آن‌ها دیده می‌شود.

۱۳.

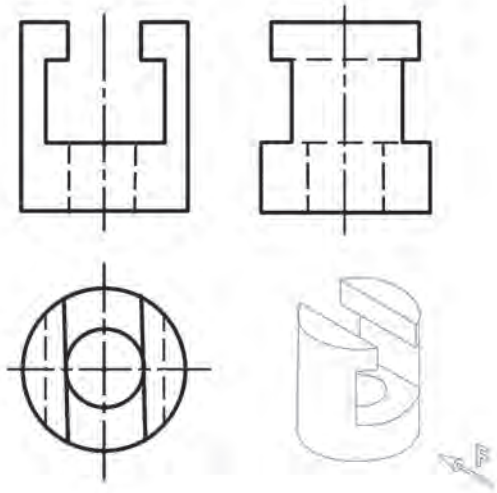

منشور

۱۴.

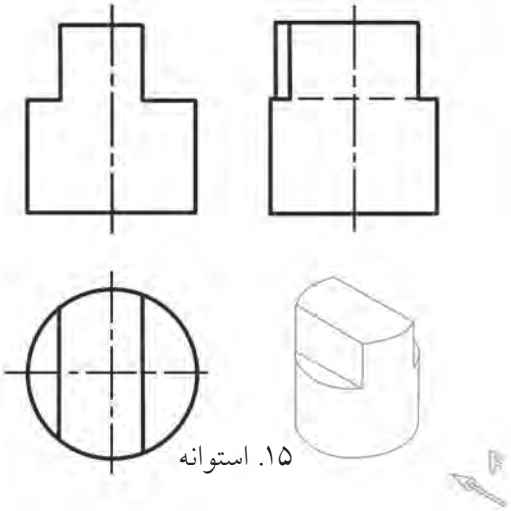

استوانه

۱۵.

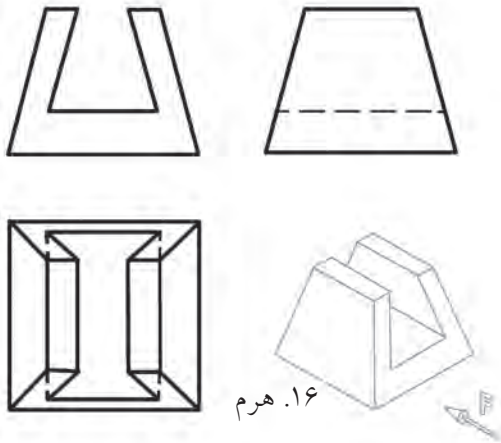

استوانه

۱۶. هرم

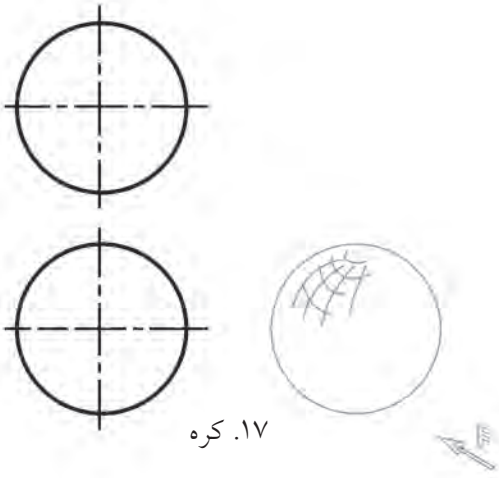

۱۷. کره

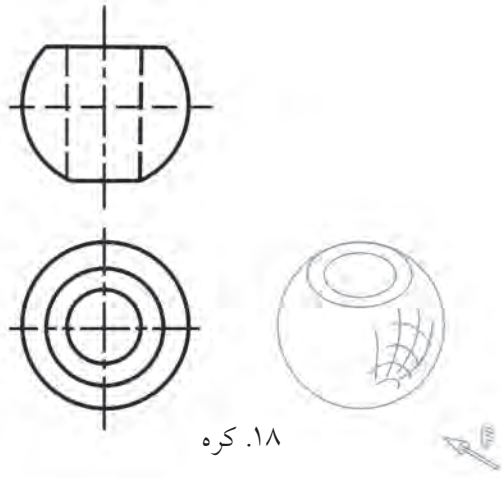

۱۸. کره

CarGeek.Live

CarGeek.Live

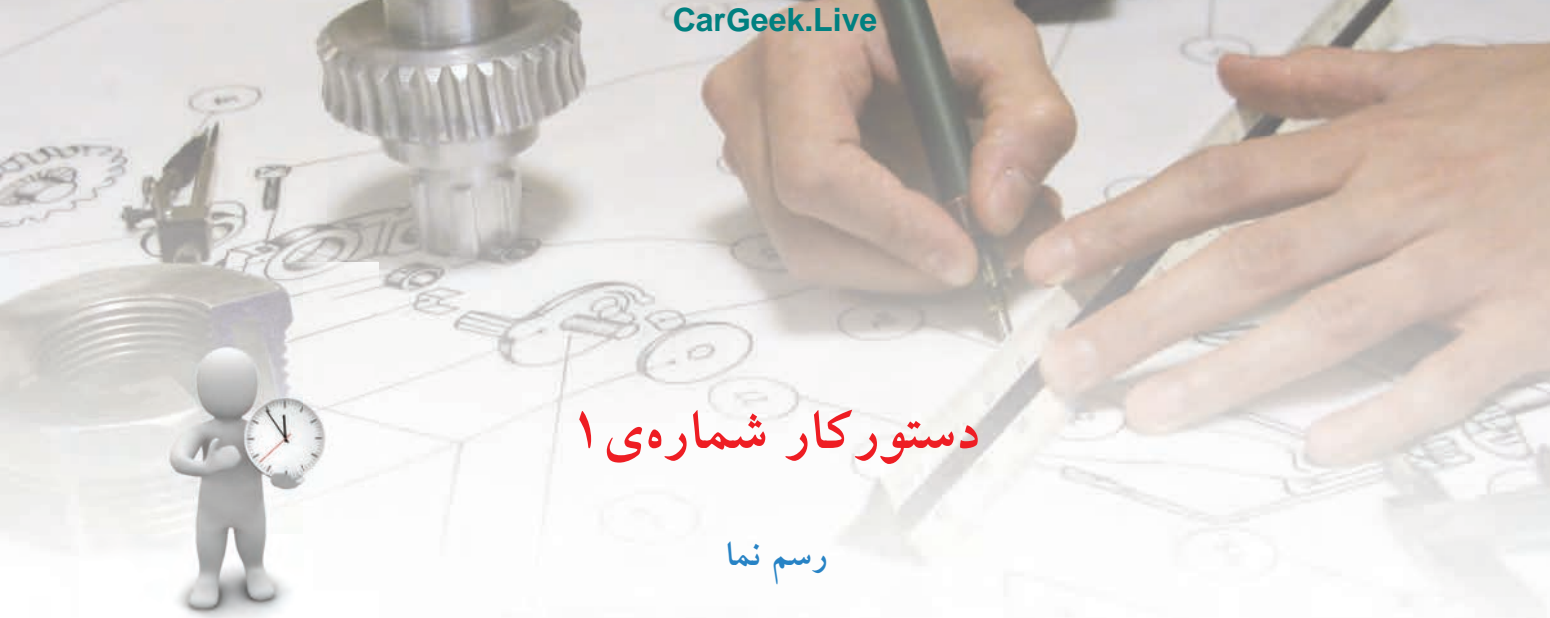

دستورکار شماره‌ی ۱

رسم نما

(۳۰ دقیقه)

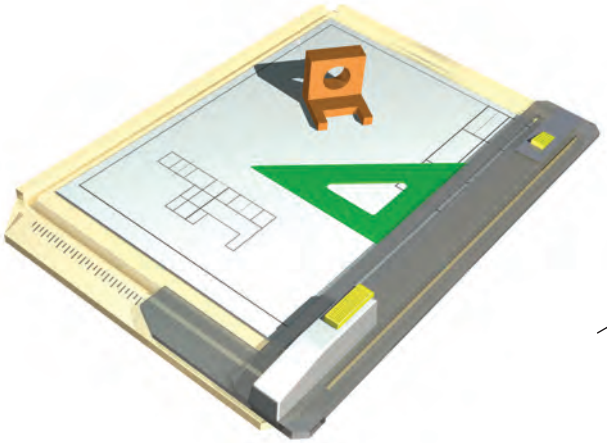

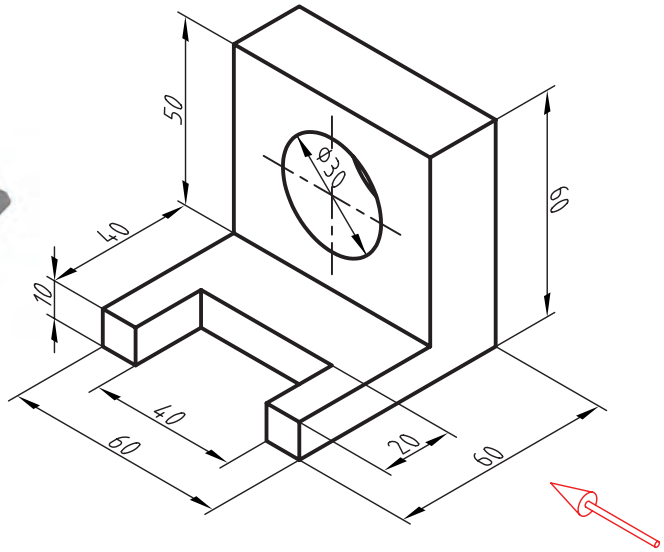

جدول ابزار

نام ابزار	مشخصات فنی	نام ابزار	مشخصات فنی
میز نقشه‌کشی	حداقل ۷۰ × ۵۰	تراش	معمولی
خط‌کش تی	ثابت	کاغذ	A۴
گونیا	۶۰° - ۳۰° و ۴۵°	برس	مویی
پاک‌کن	نرم	قیچی	کوچک
مداد	HB	لباس کار	روپوش سفید
چسب	نواری		

CarGeek.Live

CarGeek.Live

مراحل ترسیم

۱.

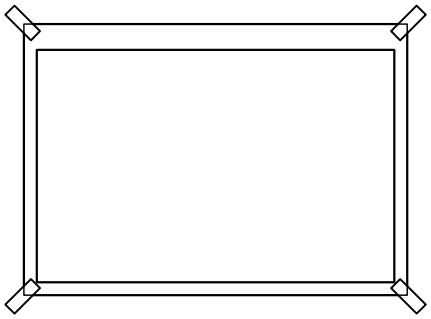

کاغذ A۴ را افقی بچسبانید.

۲.

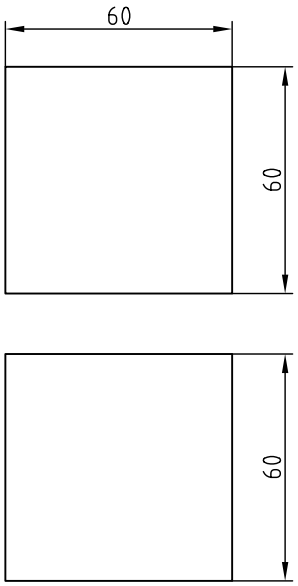

ابتـدا محدوده‌ی نمای روبه‌رو را که یک مربع ۶۰×۶۰ است رسم کنید:

– محدوده‌ی نمای افقی هم یک مربع ۶۰ × ۶۰ خواهد بود که باید دقیقاً در راستای نمای روبه‌رو قرار گیرد.

– فاصله‌ی دو نما دلخواه است.

۳.

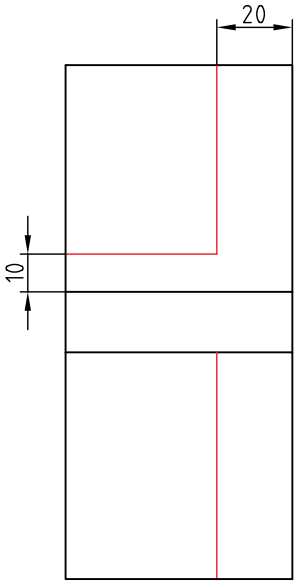

مطابـق نمـای روبه‌رو باید یک قسـمت از محدوده‌ی رسم‌شده در نمای روبه‌رو برداشته شود.

– سپس مستطیلی به عرض ۲۰ و مستطیل دیگر به عرض ۱۰ را ترسیم کنید.

– مستطیل کوچک در نمای افقی را نیز ترسیم کنید.

۴.

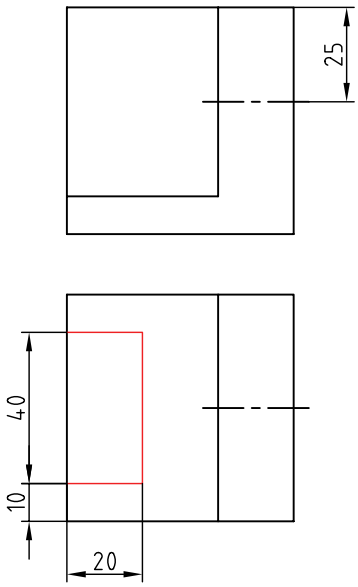

در نمای افقی باید شکاف ۴۰×۲۰ کم شود.

– مستطیل ۴۰×۲۰ را در نمای افقی بسازید.

CarGeek.Live

CarGeek.Live

۵.

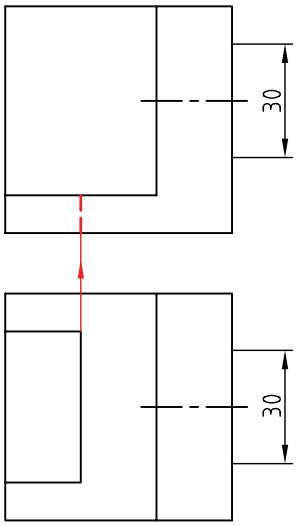

بـه کمک خط رابط، خط‌چین مربوط به شـکاف را در نمای روبه‌رو بگذارید.

– یک خط محور برای سـوراخ اسـتوانه‌ای، هم در نمای افقی و هم در نمای روبه‌رو رسم کنید.

– قطر سوراخ‌ها را مشخص کنید (برابر ۳۰).

۶.

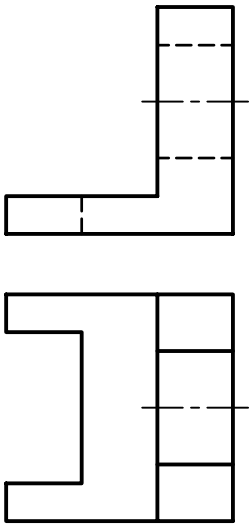

خط‌چین‌ها را برای نشان دادن سوراخ‌ها ترسیم کنید.

– خطوط اضافی را پاک کنید.

– نقشه را پررنگ کنید.

۷. نقشه‌ی کامل‌شـده را برای تأیید و ارزشیابی به هنرآموز محترم خود ارائه دهید.

حکیم عمر خیام

حکیم ابوالفتـح عمر خیام نیشـابوری (متولد حدود ۴۳۹ هجری قمری، وفات حدود ۵۲۶ هجری قمری)، حکیم، فیلسـوف، شـاعر و ریاضی‌دان بـزرگ و از چهره‌های درخشـان ایران و جهان است. او مطالعات زیادی در معادلات جبـری به طور مثال در معادلات درجه سوم، انجام داد و با استفاده از مقاطع مخروطی به حل این معادلات پرداخت.

ضمناً با طبقه‌بندی معادلات برای آن‌ها روش‌های هندسی پیشـنهاد کرد. هم‌چنین خیام به پژوهش‌های متعـددی درباره‌ی اصول موضوعه دسـت زد. اصول موضوعه مجموعه‌ی قوانین در هندسـه هستند که در این علم بدون برهان و استدلال پذیرفته می‌شوند.

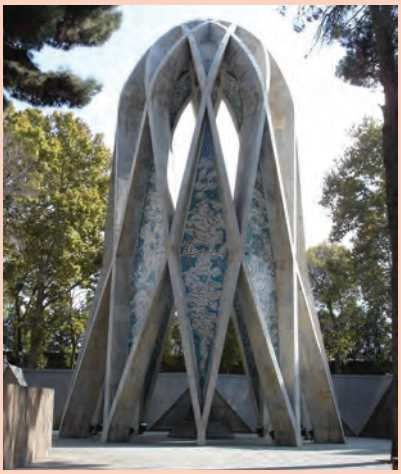

خیام درباره‌ی اصل پنجم از اصول موضوعه اقلیدس بـا این مضمون که از یک نقطـه در خارج از یک خط راسـت تنها یک خط می‌توان موازی با آن رسـم کرد پژوهش کرد و مانند بسیاری از دانشمندان یونانی پیش از خود در درستی این اصل تردید کرد و نتایج حاصل از تردیدهای خیام مقدمه‌ای برای پایه‌گذاری هندسـه نااقلیدسی توسط ریاضی‌دان غربی به شمار می‌آید.

CarGeek.Live

CarGeek.Live

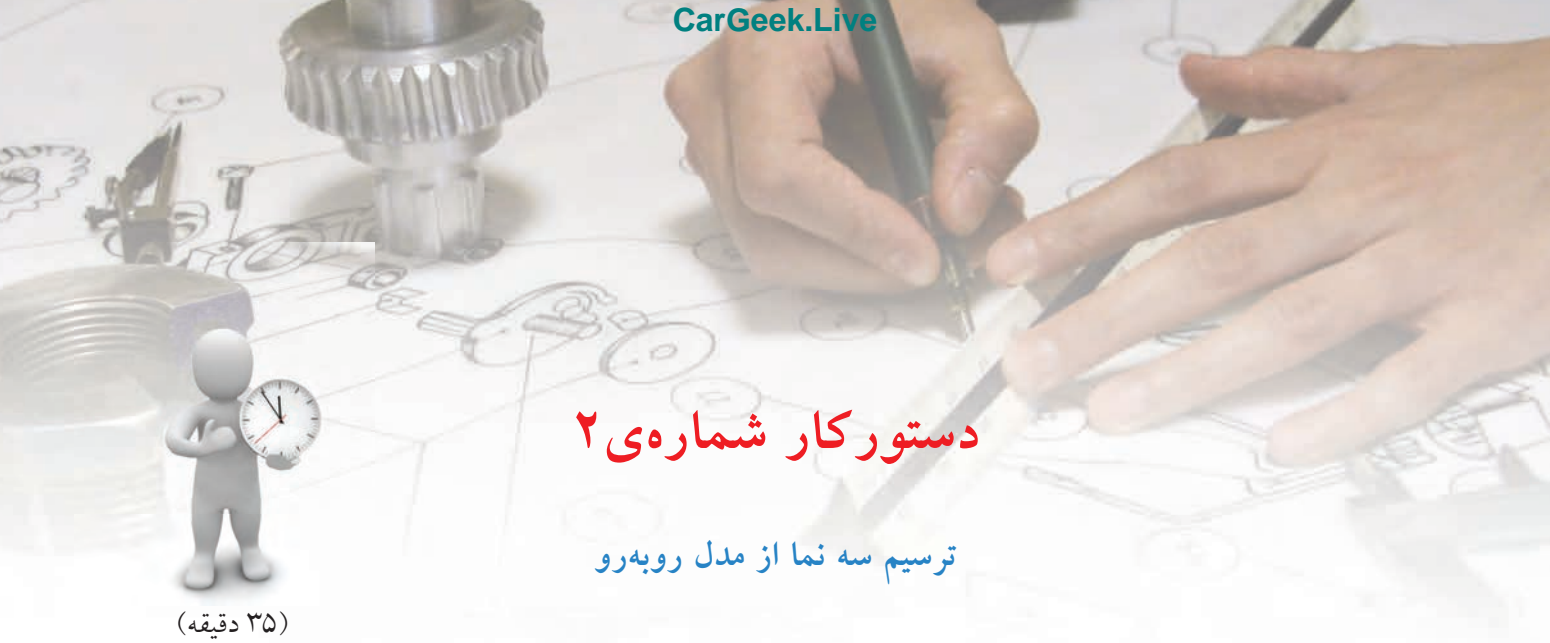

دستورکار شماره‌ی ۲

ترسیم سه نما از مدل روبه‌رو

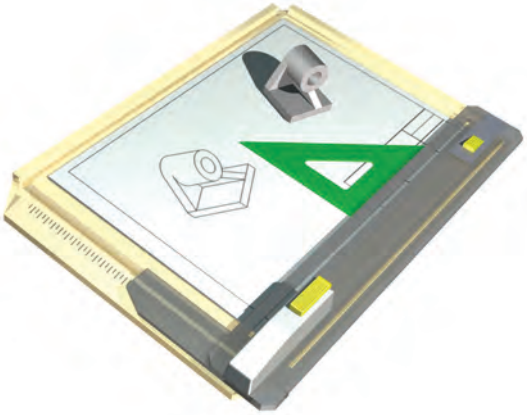

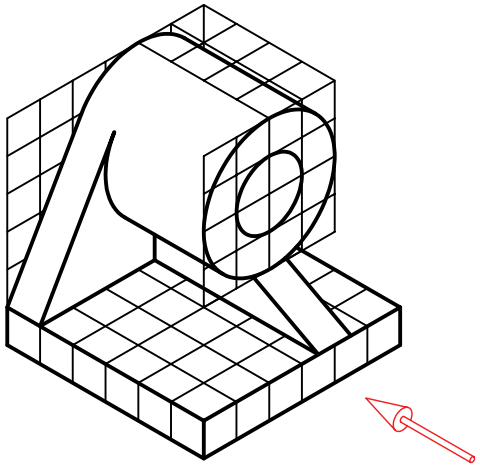

(۳۵ دقیقه)

جدول ابزار

نام ابزار	مشخصات فنی	نام ابزار	مشخصات فنی
میز نقشه‌کشی	حداقل ۷۰ × ۵۰	تراش	معمولی
خط‌کش تی	ثابت	کاغذ	A۴
گونیا	۶۰° - ۳۰° و ۴۵°	برس	مویی
پاک‌کن	نرم	قیچی	کوچک
مداد	HB	لباس کار	روپوش سفید
چسب	نواری	پرگار	

CarGeek.Live

CarGeek.Live

مراحل ترسیم

۱.

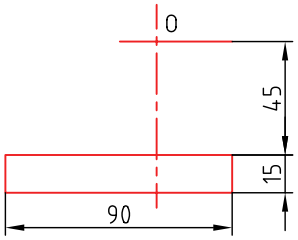

کاغذ A۴ را، افقی بچسبانید.

– هر مربع را برابر ۱۵ در نظر بگیرید.

– مستطیلی به طول ۹۰ و ارتفاع ۱۵ ترسیم کنید.

– در فاصله‌ی ۳۰ (از لبه‌ی سمت راست مستطیل) یک خط محور عمودی رسم کنید. نقطه‌ی O را در ارتفاع کلی ۶۰ تعیین کنید.

۲.

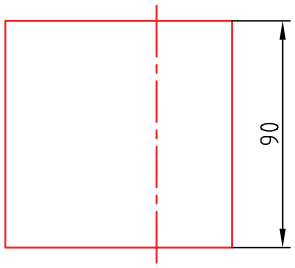

در نمای افقی مربعی به ضلع ۹۰ بکشید.

– فاصله‌ی این مربع از نمای روبه‌رو دلخواه است.

– خط محور را روی این نما هم بکشید.

– دقت کنید که نماها، دقیقاً در راستای هم باشد.

۳.

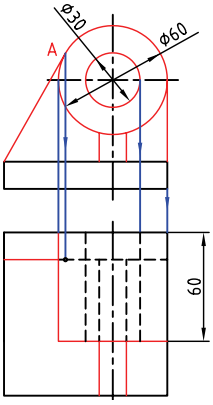

دو دایره به قطرهای ۳۰ و ۶۰ و به مرکز O بزنید.

– خطی از گوشه‌ی مستطیل ۹۰ × ۱۵ بر دایره‌ی بزرگ مماس کنید (تا A مشخص شود).

– به کمک خط‌های رابط، نمای استوانه به طول ۶۰ را تکمیل کنید. سوراخ در نمای افقی به صورت دو خط‌چین در می‌آید. پایه و تیغه را کامل کنید.

– نقطه‌ی A در نمای افقی را به کمک رابط به دست آورید.

۴.

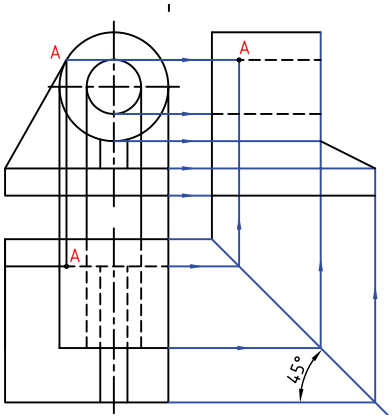

با کمک خط‌های رابط و خط کمکی ۴۵ درجه، نمای نیمرخ را کامل کنید. خطوط را پررنگ کنید.

۵.

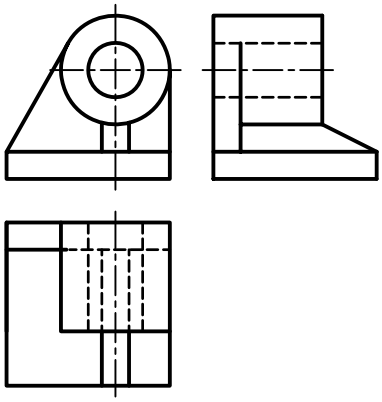

نقشه‌ی کامل‌شده را برای تأیید و ارزشیابی به هنرآموز محترم خود ارائه دهید.

CarGeek.Live

CarGeek.Live

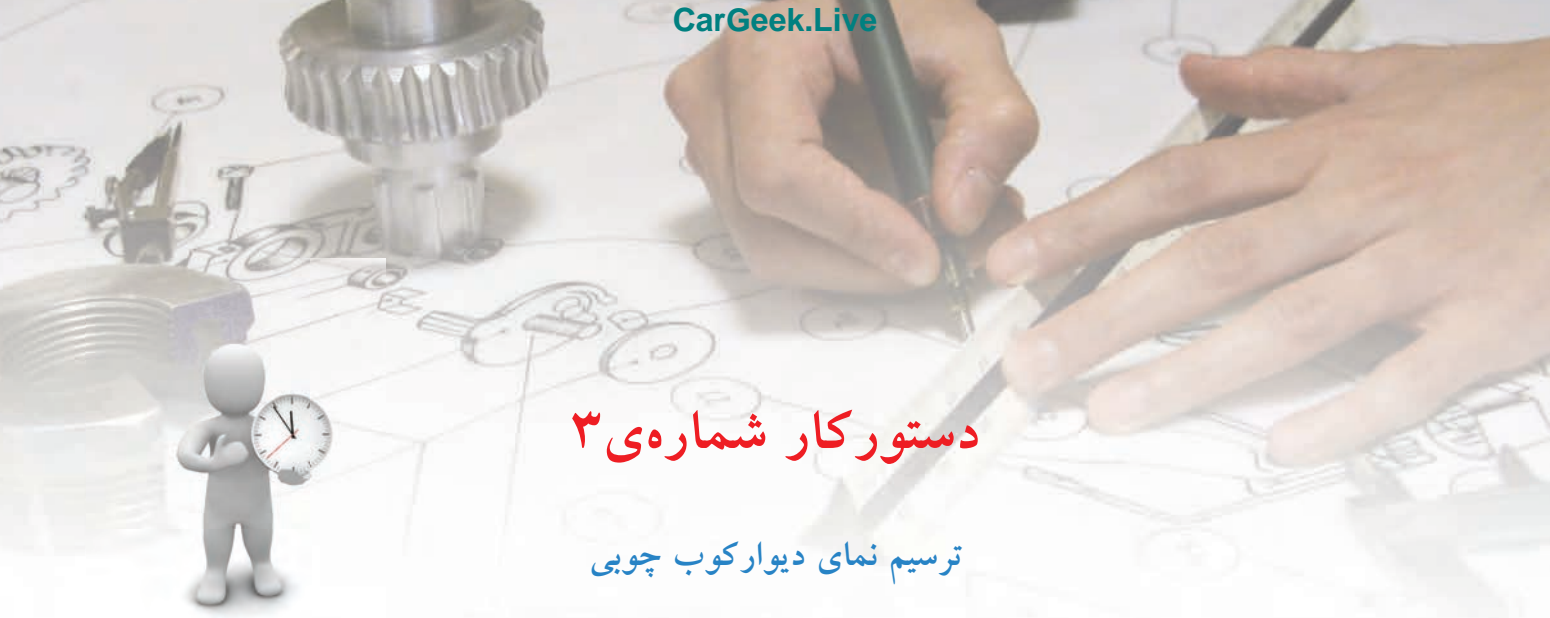

دستورکار شماره‌ی ۳

ترسیم نمای دیوارکوب چوبی

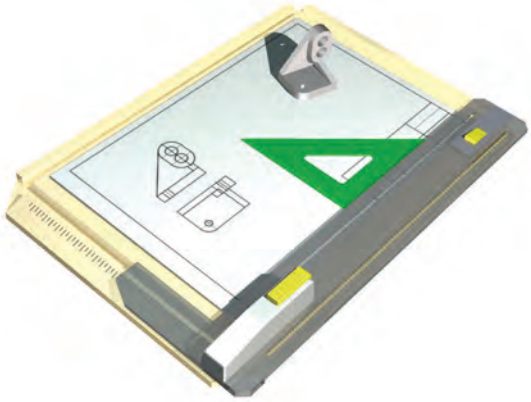

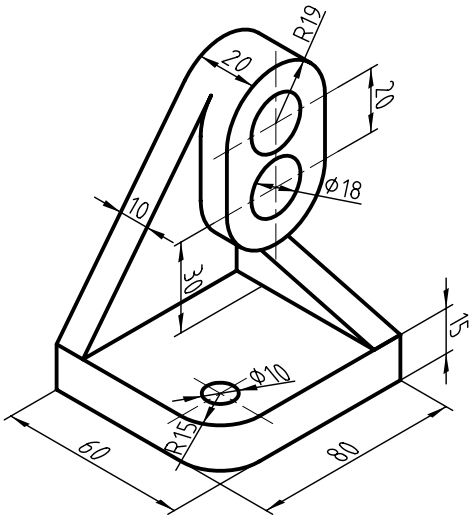

(۵۰ دقیقه)

جدول ابزار

نام ابزار	مشخصات فنی	نام ابزار	مشخصات فنی
میز نقشه‌کشی	حداقل ۷۰ × ۵۰	تراش	معمولی
خط‌کش تی	ثابت	کاغذ	A۴
گونیا	۶۰° – ۳۰° و ۴۵°	برس	مویی
پاک‌کن	نرم	قیچی	کوچک
مداد	HB	لباس کار	روپوش سفید
چسب	نواری	پرگار	بازویی

CarGeek.Live

CarGeek.Live

مراحل ترسیم

۱.

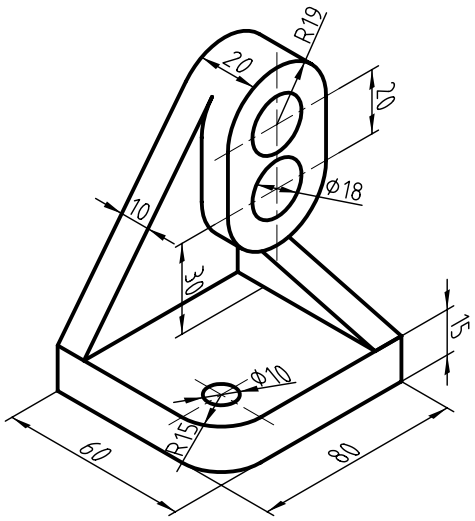

کاغذ A۴ را به صورت افقی بچسبانید . کادر را ترسیم کنید.

–مستطیل به ابعاد ۱۵×۸۰ را ترسیم کنید به گونه‌ای که گوشه‌ی پایین سمت چپ به فاصله‌ی ۹۵ از بالا و ۳۰ از چپ باشد.

– خط محور عمودی را به فاصله‌ی ۵ نسبت به لبه‌ی سمت راست مستطیل بکشید..

۲.

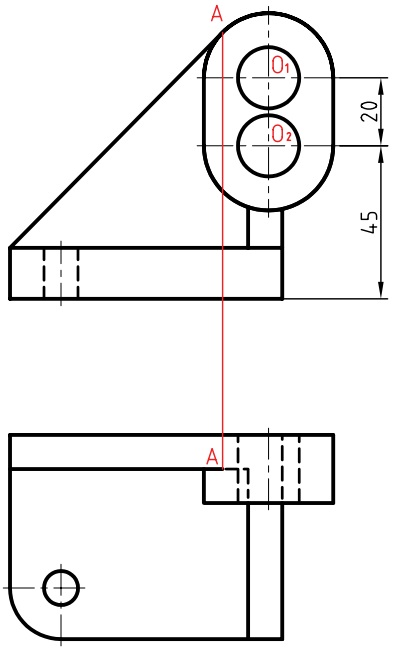

مراکز O_1 و O_2 را روی خط محور معین کنید.

– طبق اندازه‌های ۴۵ و ۲۰، دو مرکز O_1 و O_2 را تعیین کنید.

– دو نیم‌دایره به شعاع‌های ۱۹ و دو دایره به شعاع ۹ را به مرکزهای O_1 و O_2 بزنید.

– مماس در نقطه‌ی A را مشخص کنید و نقطه‌ی تماس را به نمای افقی منتقل سازید.

– نمای افقی را کامل کنید.

۳.

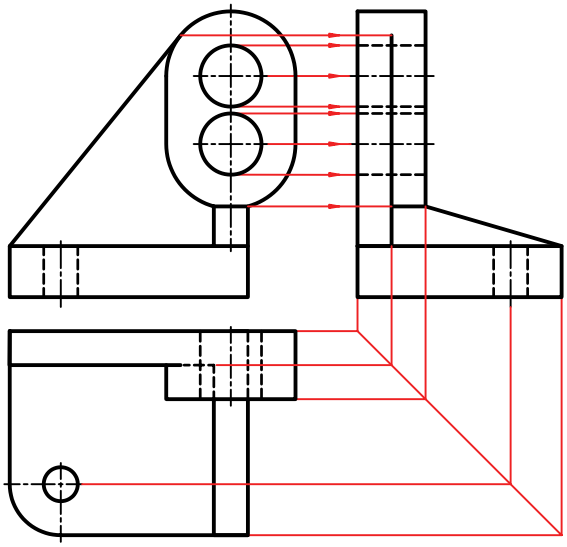

به کمک خط‌های رابط، نمای جانبی را رسم و تکمیل کنید.

۴. نقشه‌ی کامل‌شده را برای تأیید و ارزشیابی به هنرآموز محترم خود ارائه دهید.

CarGeek.Live

CarGeek.Live

ارزشیابی پایانی

نظری

۱. عیب‌های نقشه‌ی سه‌بعدی چیست؟

۲. برتری‌های نقشه‌ی دوبعدی کدام‌اند؟

۳. تصویر را تعریف کنید.

۴. منظور از تصویر عمودی چیست؟ با ترسیم شکل توضیح دهید.

۵. چه عواملی در ایجاد یک تصویر مهم هستند؟ آیا می‌توان جای عوامل را عوض کرد؟

۶. با ترسیم شکل، چگونگی تغییر اندازه‌ی تصویر یک پاره‌خط یا یک صفحه را شرح دهید.

۷. آیا می‌توان با توجه به نماهای دوبعدی، درکی از یک جسم سه‌بعدی به دست آورد؟

۸. منظور از بازه یا فرجه چیست؟

۹. نقشه‌کشی در کدام فرجه‌ها انجام می‌شود. به نظر شما کدام بهتر است؟

۱۰. نماهای یک جسم، حداکثر چندتاست؟ آیا همیشه این تعداد نما لازم است؟

۱۱. چگونگی استفاده از ارتباط بین نماها را در تکمیل نماها، با رسم شکل شرح دهید.

CarGeek.Live

CarGeek.Live

عملی

۱. شـکل‌های داده‌شده در جدول‌های ۱، ۲و۳ را، یک‌بار با دست آزاد رسم کنید.

برای نتیجه‌گیری بهتر می‌توانید:

الف) در هر مورد با پوشاندن پاسخ، سه نما را ترسیم کنید.

ب) بـا نگاه کردن به پاسـخ، اشـتباهات احتمالی خود را اصلاح کنید.

پ) با تکرار تمرین بالا می‌توانید مهارت بیشتری به‌دست آورید.

۲.

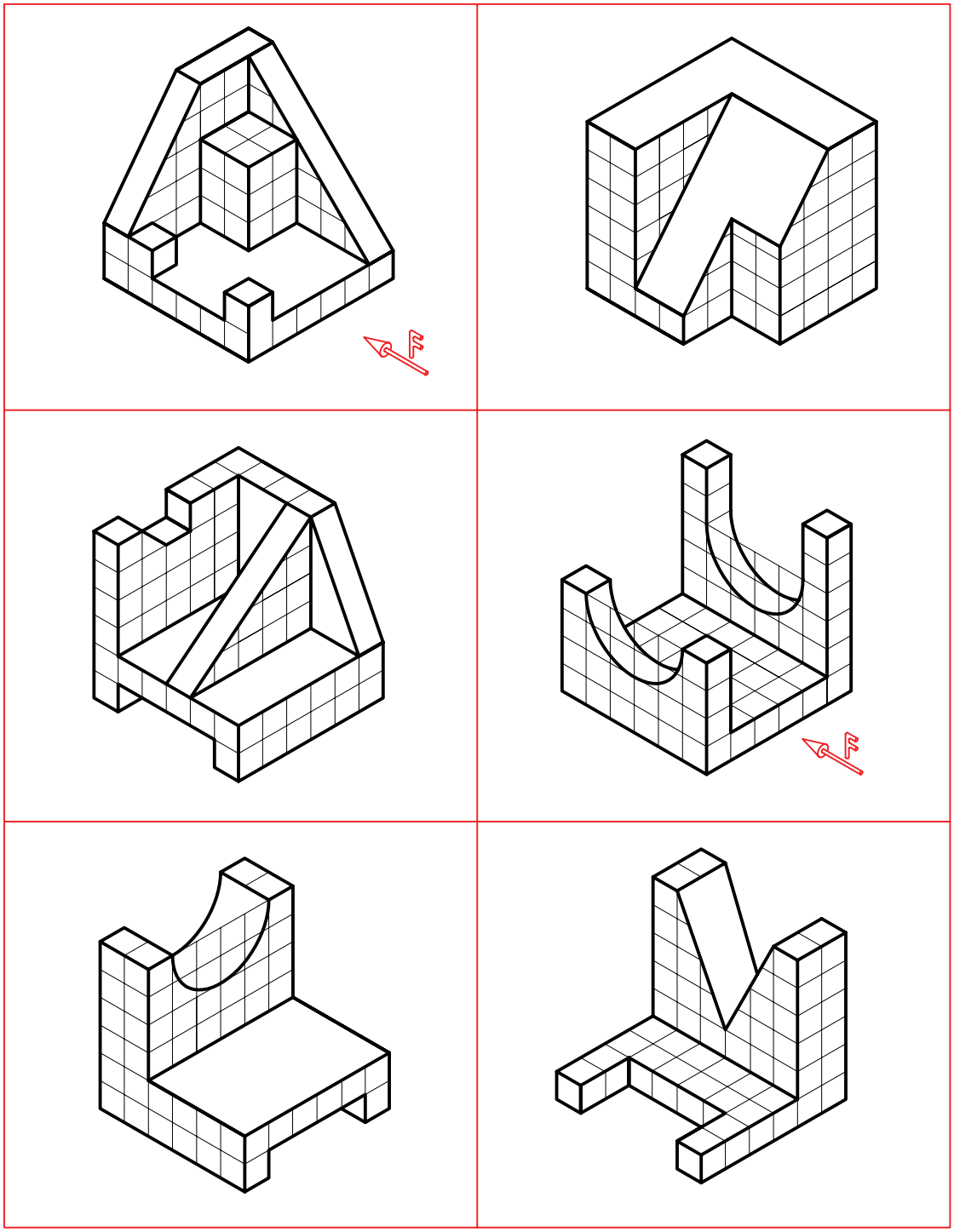

سه‌نما از هر مدل ترسیم کنید. هر مربع را برابر ۱۰ در نظر بگیرید.

CarGeek.Live

CarGeek.Live

۳.

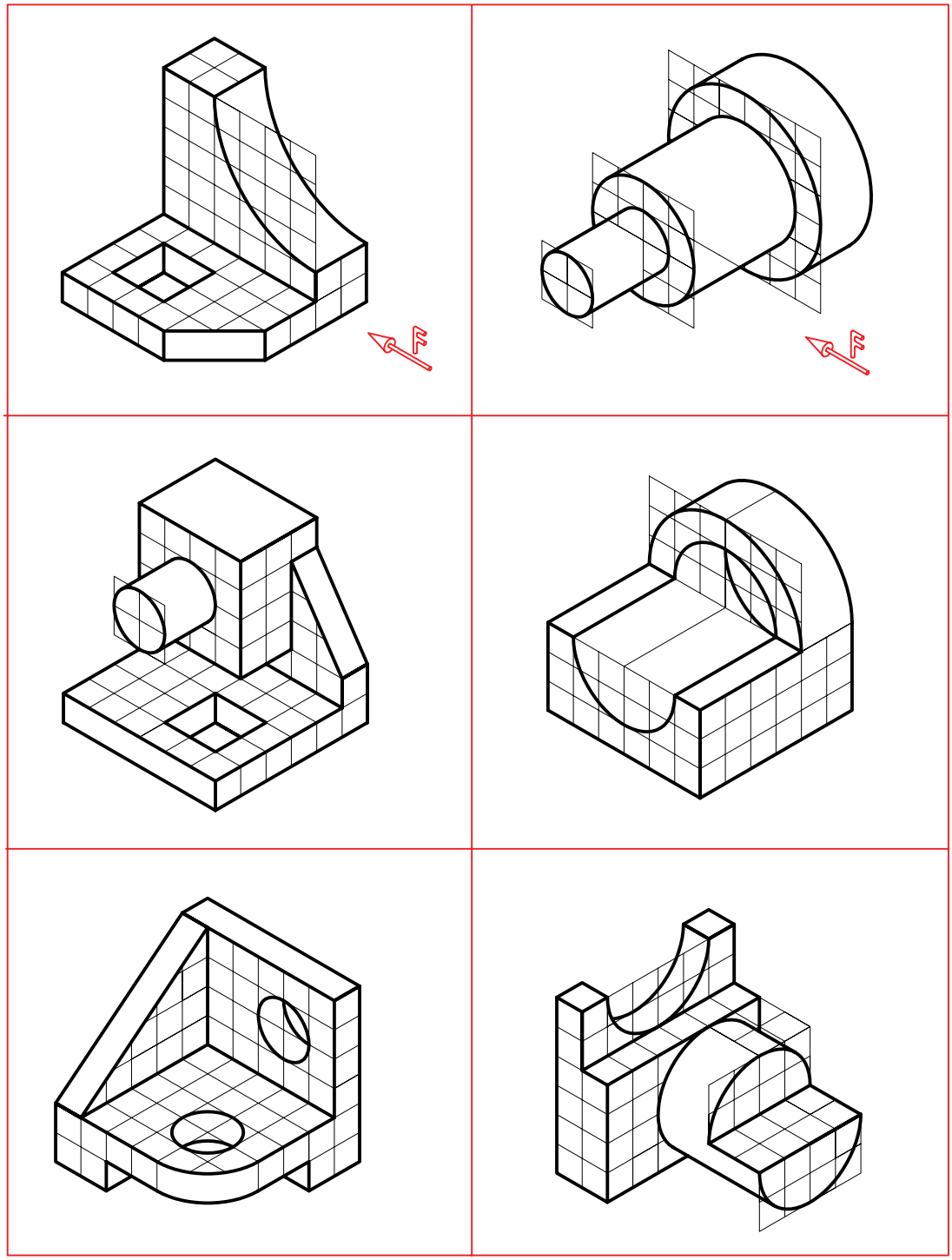

سه نما از هر مدل ترسیم کنید. هر مربع را برابر ۱۰ در نظر بگیرید.

CarGeek.Live

CarGeek.Live

۴.

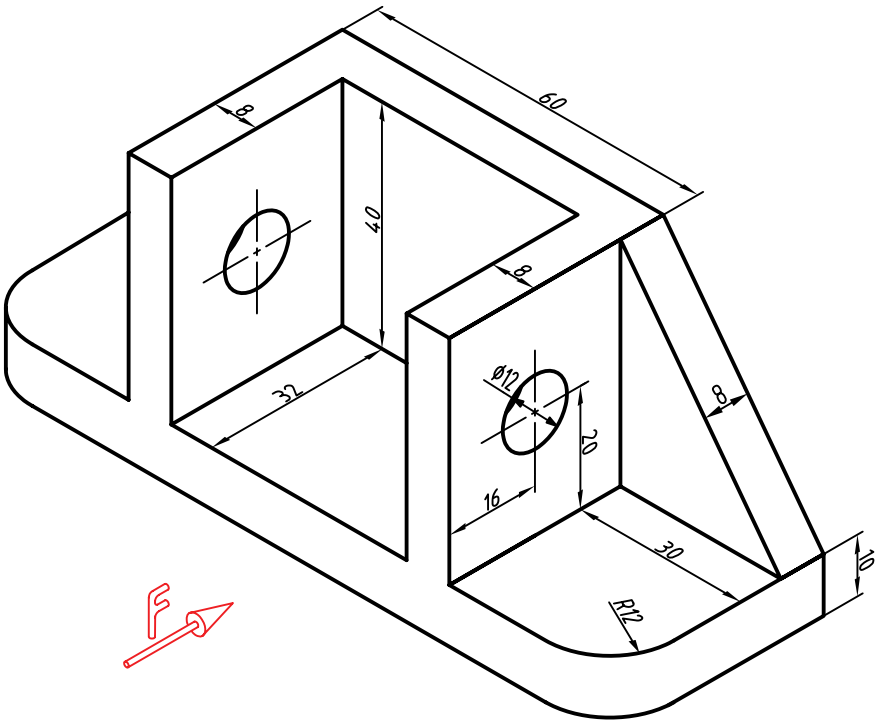

برای بدنه‌ی آلومینیم، سه نما ترسیم کنید. (بدون اندازه‌گذاری)

۵.

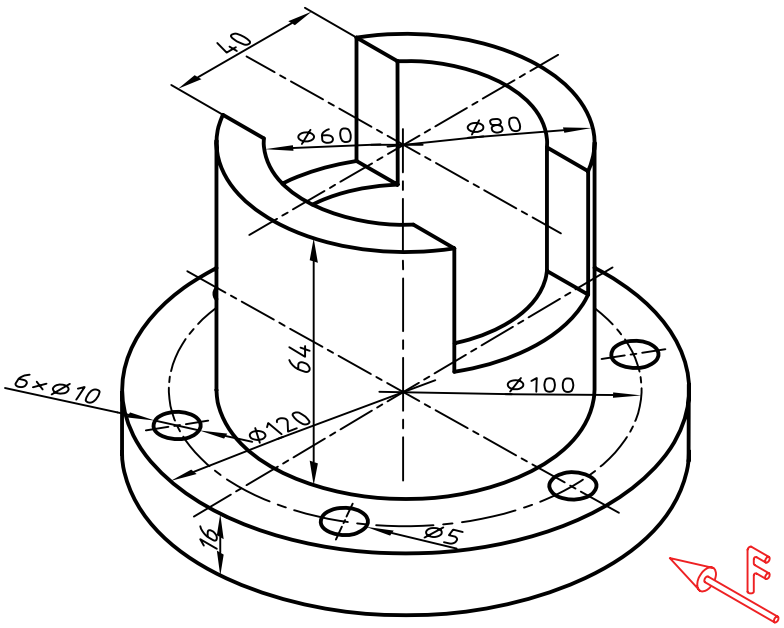

برای فلانچ چدنی سه نما ترسیم کنید.

CarGeek.Live

CarGeek.Live

۶.

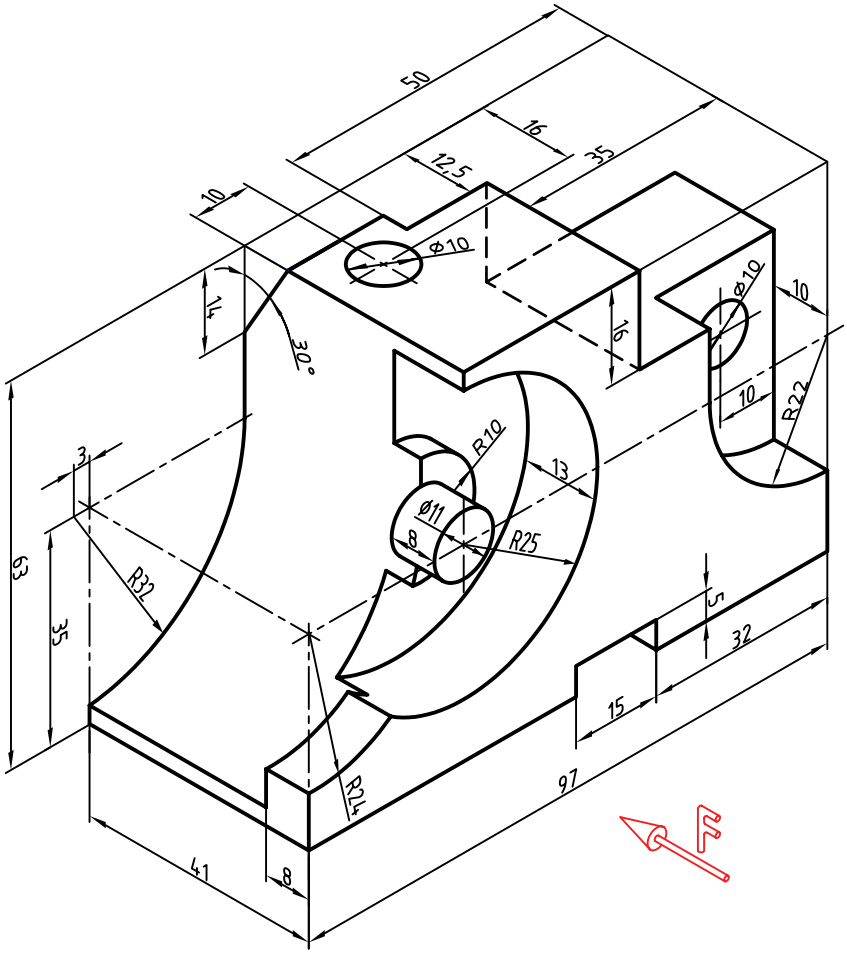

برای نگه‌دارنده‌ی ابزار، سه نما ترسیم کنید.

CarGeek.Live

CarGeek.Live

توانایی ترسیم تصویر مجسم ایزومتریک

پس از آموزش این توانایی، از فراگیر انتظار می‌رود:

۱. تصویر مجسم ایزومتریک را معرفی کند.

۲. محورها و جعبه‌ی محیطی را ترسیم کند.

۳. نمای ایزومتریک اجسام ساده را ترسیم کند.

۴. نمای ایزومتریک اجسام با سطوح شیب‌دار را ترسیم کند.

۵. دایره را در نمای ایزومتریک ترسیم کند.

۶. کاربردهای تصاویر مجسم را شرح دهد.

ساعات آموزش		
نظری	عملی	جمع
۳	۵	۸

CarGeek.Live

CarGeek.Live

پیش‌آزمون

۱. آیا می‌توانید یک مکعب را با دست آزاد ترسیم کنید.

۲. اگر بخواهید این مکعب خوب ترسیم شود به چه وسایلی نیاز دارید؟

۳. اگر بخواهید شکلی ساده، مانند یک سکوی مسابقه را ترسیم کنید، چگونه عمل می‌کنید؟

۴.

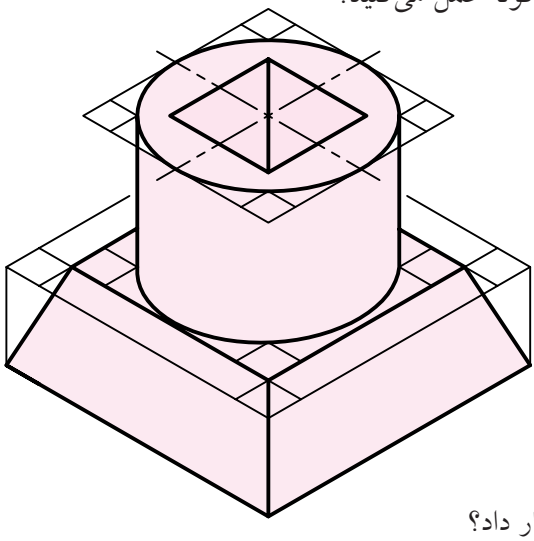

به نظر شما در شکل سه‌بعدی مقابل چه ویژگی‌هایی وجود دارد؟

۵. آیا هر قطعه یا مجموعه را می‌توان در یک جعبه‌ی مکعب‌مستطیلی قرار داد؟

۶. در صورت مثبت بودن پاسخ پرسش شماره‌ی ۵، اندازه‌های جعبه چگونه معین خواهد شد؟

۷. آیا نمایش یک جسم به صورت سه‌بعدی مزیتی دارد؟

۸. به نظر شما شکل سه‌بعدی بالا (پرسش شماره‌ی ۴) به همین صورت که هست، فرق زیادی با عکسی از آن که با دوربین گرفته شده باشد، دارد؟

۹. به نظر شما گودی سوراخ روی شکل بالا چه‌قدر است؟

۱۰. اگر در شکل بالا همه‌ی خط‌چین‌ها داده شود، شکل بهتر می‌شود؟

CarGeek.Live

CarGeek.Live

نمای ایزومتریک

تصویر مجسم

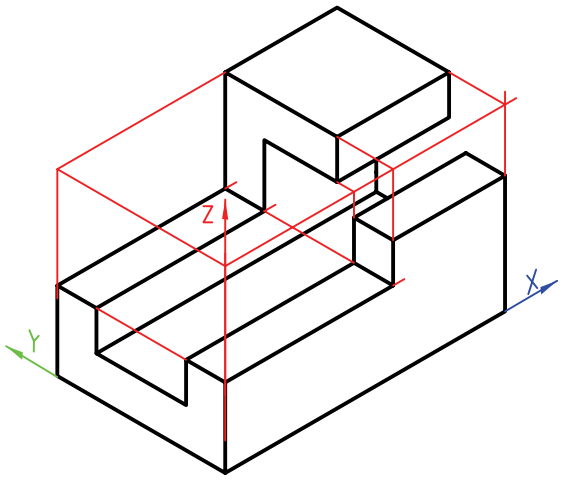

تصویر مجسم، نمایی است سه‌بعدی. در این شکل می‌توان جسم را به صورت واقعی دید (تقریباً شبیه به عکسی که با دوربین می‌گیرید.)

به دلیل توانایی زیاد، این نما به میزان گسترده‌ای ترسیم می‌شود. در این نمونه، همه‌ی خط‌های موجود، با سه خط اصلی، که آن‌ها را «محور» می‌نامیم، موازی هستند.

محورها

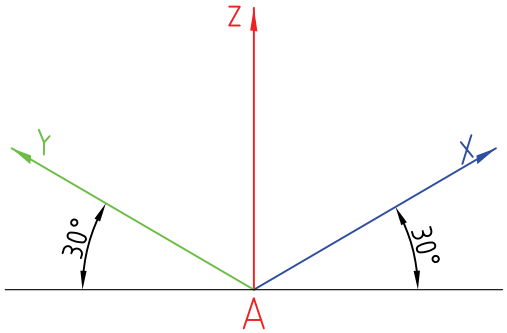

یکی از معروف‌ترین سه‌بعدی‌ها، «ایزومتریک» نام دارد. در این سه‌بعدی، محور X، Y، وZ وجود دارد که خط‌های معمولی جسم (بدون شیب) با آن‌ها موازی است. زاویه‌ی محورهای X و Y با خط مبنای افقی (که با خط‌کش تی کشیده می‌شود)، ۳۰° است.

جعبه‌ی محیطی

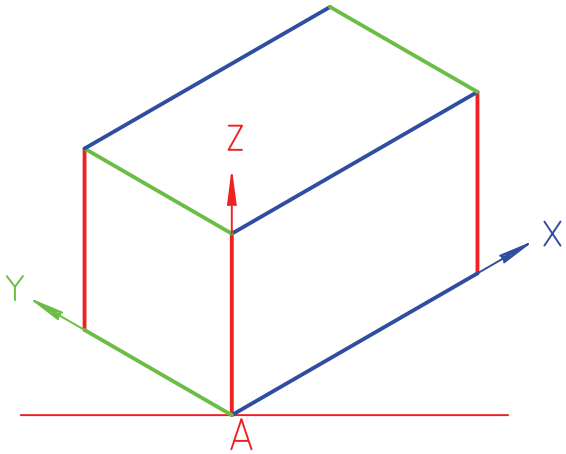

هر جسم را می‌توان درون یک جعبه فرض کرد. این جعبه را «**جعبه‌ی محیطی**» می‌نامند.

برای ترسیم تصویر مجسم، می‌توان از خطوط این جعبه استفاده کرد و به نقاط مختلف جسم دسترسی پیدا کرد. این جعبه با استفاده از ابعاد کلی جسم، رسم می‌شود.

ترسیم محورها

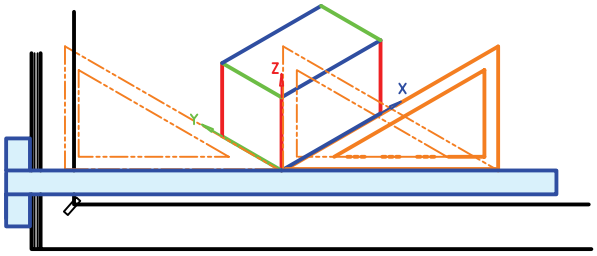

ترسیم محورها ساده است. نقطه‌ی A روی خط افقی انتخاب و به کمک زاویه‌ی ۳۰ درجه‌ی موجود روی گونیا، محورها رسم می‌شود.

CarGeek.Live

CarGeek.Live

ترسیم جسم ساده

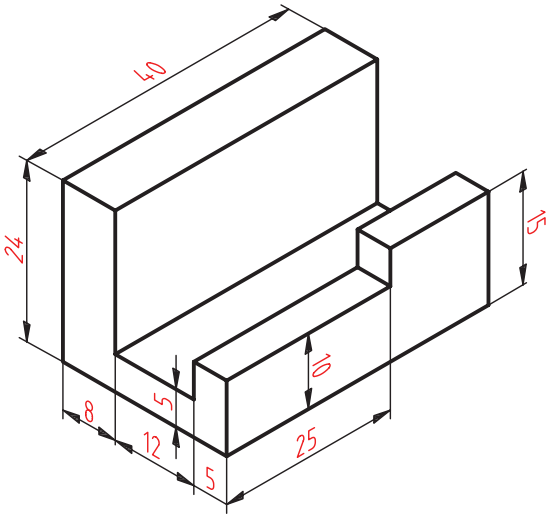

می‌خواهیم تصویر مجسم ایزومتریک قطعه‌ی زیر را رسم کنیم.

۱. ابعاد کلی جسم را در نظر می‌گیریم. این ابعاد ٤٠ برای محور X، ٢٥ برای محور Y و ٢٤ برای محور Z است.

۲.

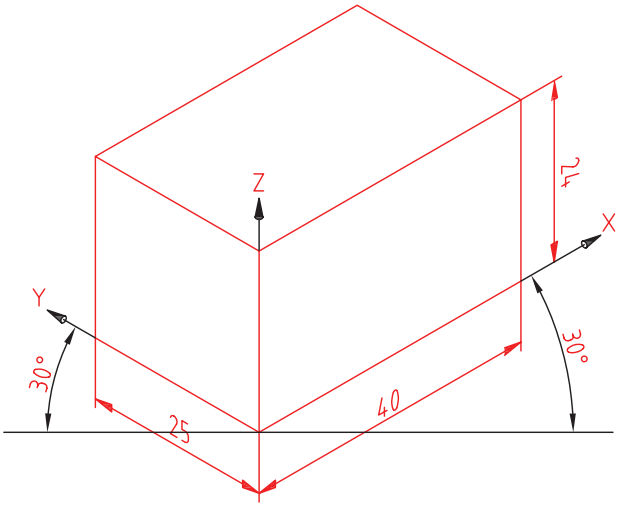

جعبه‌ی محیطی را با این اندازه‌ها رسم می‌کنیم.

– برای این کار پس از کشیدن محورها (شروع از A)، ٤٠ میلی‌متر روی X (از A به سمت راست) و ٢٥ میلی‌متر روی محور Y و سرانجام ٢٤ میلی‌متر روی محور Z جدا می‌کنیم.

–فقط با گونیای ۳۰° و با کمک خط‌کش تی، جعبه کامل می‌شود.

۳. طبق شکل زیر، اندازه‌ها را، با توجه به موازی بودن آن‌ها با محورها، جدا می‌کنیم و علامت می‌گذاریم. بهتر است همه‌ی خطوط را نازک و تا حد ممکن کم‌رنگ رسم کنیم تا بعداً بتوان به راحتی، خطوط اضافی را پاک کرد.

٤.

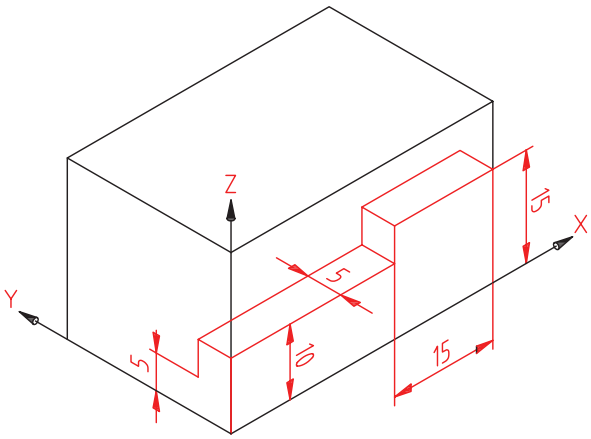

با ادامه‌ی کار، شکل زیر را داریم.

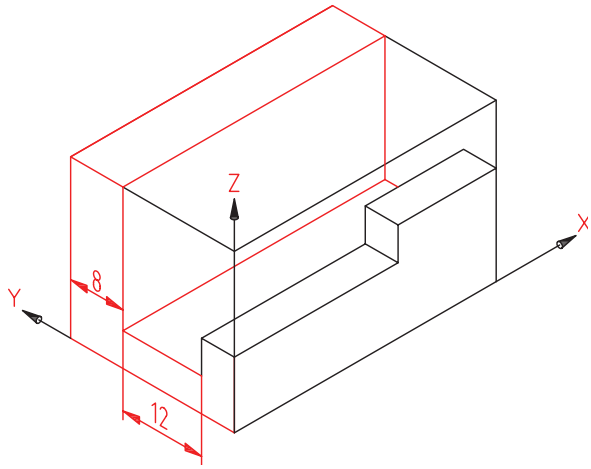

– اکنون می‌توان، به آرامی و دقت، خط‌های اضافه را پاک و خط‌های اصلی را (با ضخامت خط استاندارد) پررنگ کرد.

CarGeek.Live

CarGeek.Live

ترسیم جسم با شیب

اگر در جسم خطی وجود داشته باشد که با محورهای X، Y و Z موازی نباشد، آن خط را شیب‌دار می‌گویند.

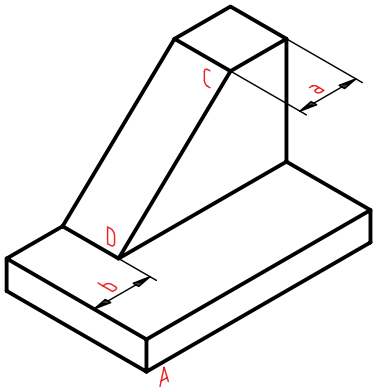

در شکل زیر، خط $\overline{CD}$ شیب‌دار است. برای ترسیم تصویر مجسم باید دو نقطه‌ی C و D را روی سه‌بعدی مشخص کنیم.

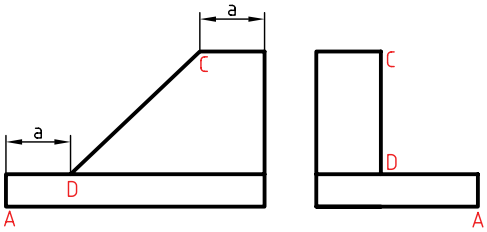

به نقشه‌ی این جسم دقت کنید. اندازه‌ی خود شیب داده نشده است ولی طبق اندازه‌های موجود، می‌توان به نقطه‌های C و D رسید.

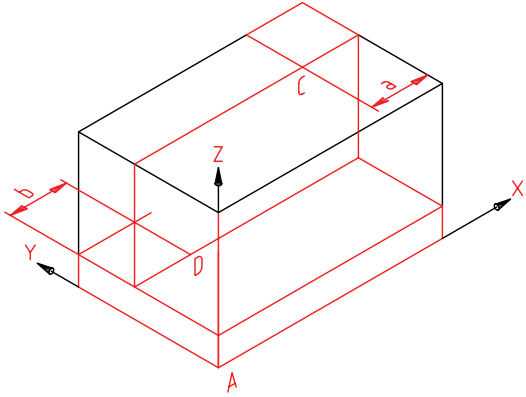

پس از ترسیم جعبه‌ی محیطی، با توجه به اندازه‌های a و b (که روی نقشه به ما داده می‌شود) موقعیت C و D را پیدا می‌کنیم.

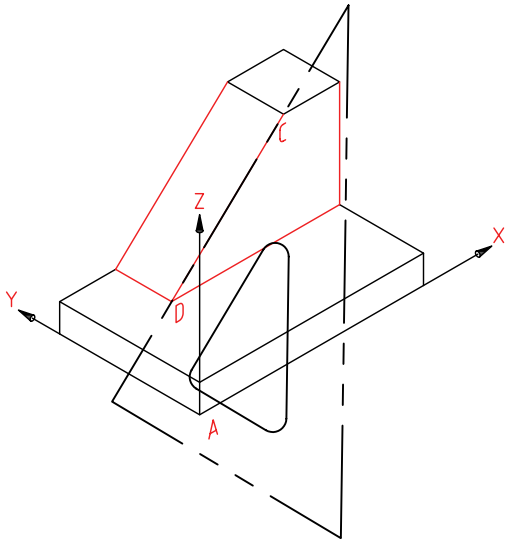

به کمک یک خط‌کش(لبه‌ی گونیا)، این دو نقطه به هم وصل می‌شود. طولی که برای شیب به دست می‌آید بستگی به موقعیت آن در جسم دارد. می‌توان نقشه را کامل کرد.

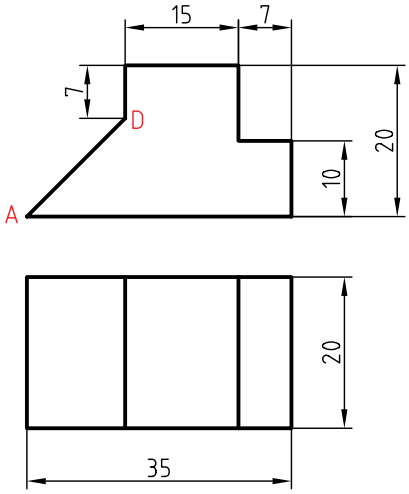

◀ **پرسش نمونه:** در جسم زیر پاره‌خط $\overline{AD}$ یک خط شیب‌دار است.

اگر A را مبدأ تصویر مجسم بگیریم، برای رسیدن به D باید به اندازه‌ی ۱۳ روی محور X به سمت راست برویم و سپس به اندازه‌ی ۱۳ بالا برویم (موازی Z).

CarGeek.Live

CarGeek.Live

به این ترتیب موقعیت D مشخص می‌شود. سطح جلوی جسم را با توجه به اندازه‌ها کامل می‌کنیم.

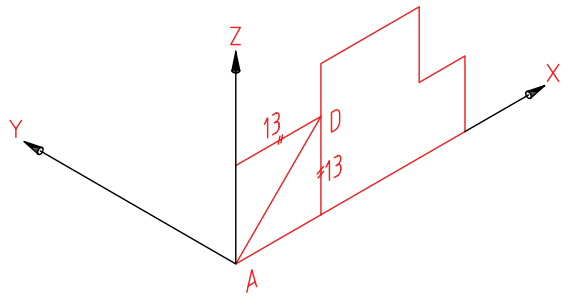

برای تمام کردن کار، لازم است موازی با محور Y، همه‌ی نقاط موجود را منتقل کنیم. پس، همه‌ی نقاط موجود را به اندازه‌ی ۲۰ جلو می‌بریم.

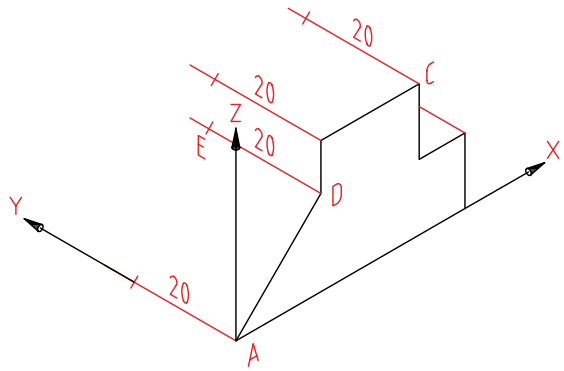

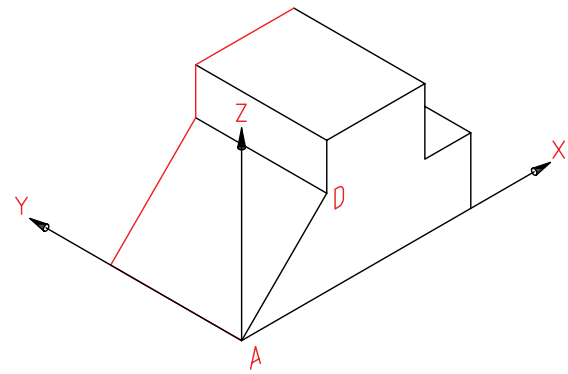

تصویر مجسم را کامل می‌کنیم.

می‌توان خطوط اضافی را پاک کرد.

ترسیم دایره در تصویر مجسم (رسم بیضی)

یک دایره در حالت ایزومتریک به صورت یک بیضی در می‌آید. این بیضی را می‌توان به طور تقریبی (شبیه به بیضی حقیقی) رسم کرد. این کار به کمک چهار کمان، با پرگار انجام می‌شود.

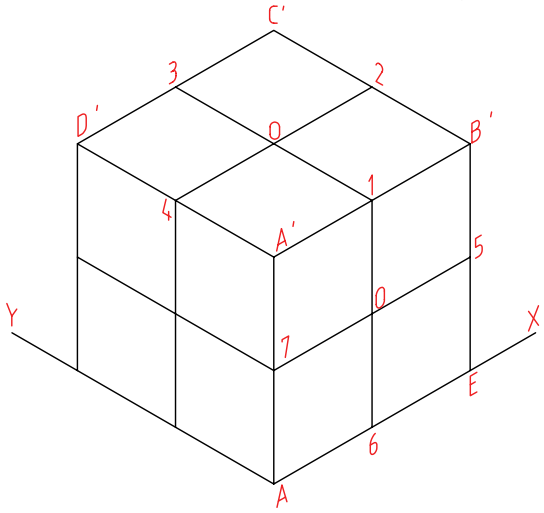

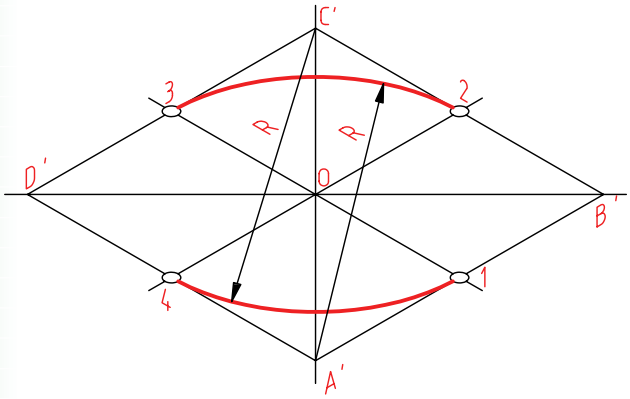

– سطح بالایی مکعب یعنی $A'B'C'D'$ را در نظر می‌گیریم.

– خط‌های $\overline{۴۲}$ و $\overline{۱۳}$ را ترسیم می‌کنیم. این خطوط اضلاع لوزی را نصف می‌کنند.

– سوزن پرگار را در A' قرار می‌دهیم و کمانی به شعاع $\overline{A'۲}$ می‌زنیم. همین کار را به مرکز C' هم انجام می‌دهیم. تقریباً نصف بیضی رسم شده است.

CarGeek.Live

CarGeek.Live

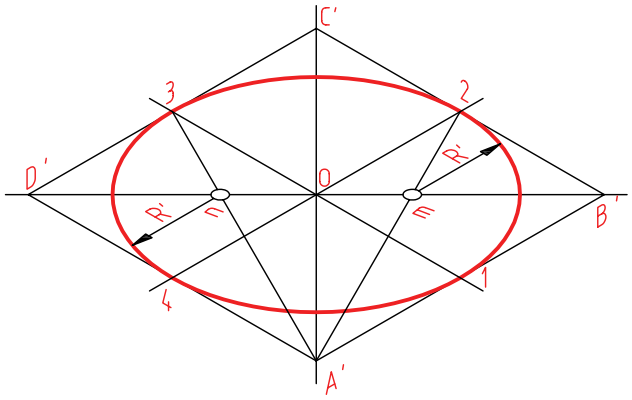

– از A′ بـه ۲ و ۳ وصل می‌کنیم. این دو خط قطر بزرگ لوزی یعنی D′ B′ را در m و n قطع می‌کنند.

– به مرکز m و به شعاع $\overline{m۲}$ کمان می‌زنیم.

– بـه همین ترتیـب به مرکز n و به شـعاع n۳ هم کمان می‌زنیم.

– شکلی شبیه بیضی (شبه‌بیضی) رسم شده است.

شبه بیضی چهار مرکزه

◀ **برای ترسـیم شبه‌بیضی در سطح جانبی مکعب، به همین ترتیب عمل خواهیم کرد.**

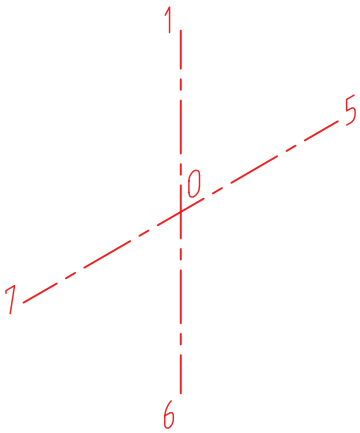

۱ ، ۵ ،۶، و ۷ وسط اضلاع لوزی هستند.

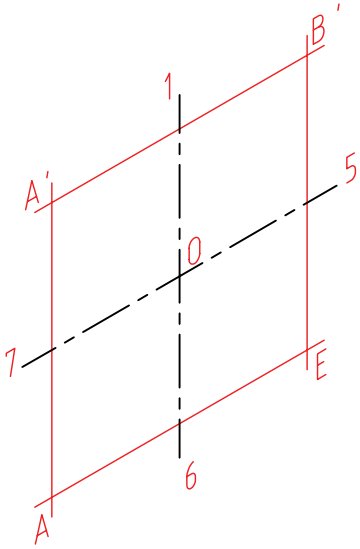

لوزی A′B′EA کامل شده است.

O مرکـز دایره‌ی واقعی اسـت و ضلع لـوزی برابر قطر دایره‌ی حقیقی است.

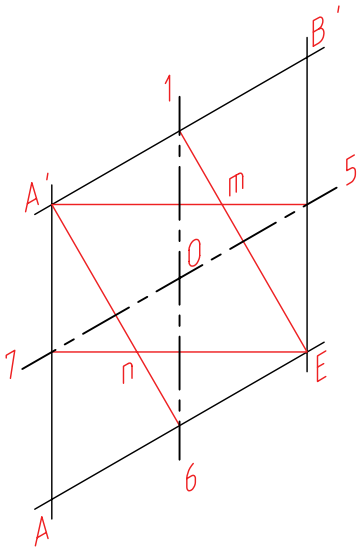

در شکل دیده می‌شود که نقاط m و n را به روش دیگری هـم می‌توان تعیین کرد. یعنی به جای ترسـیم قطر بزرگ لوزی، یک بار از A′ به وسـط ضلع‌های روبه‌رو (به ۵ و ۶) و یک بار هم از E به ۱ و ۷ وصل کرد.

CarGeek.Live

CarGeek.Live

طبق شکل، می‌توان در ترسیم خط صرفه‌جویی کرد. یعنی مراکز m و n را معین کرد.

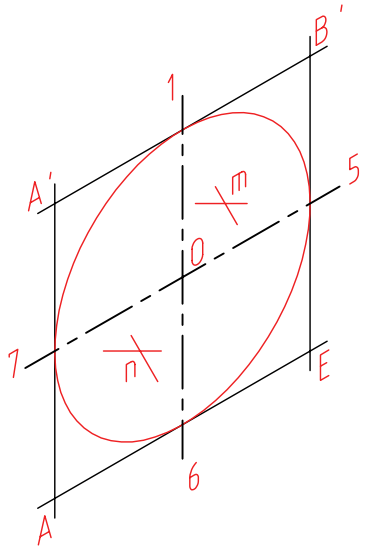

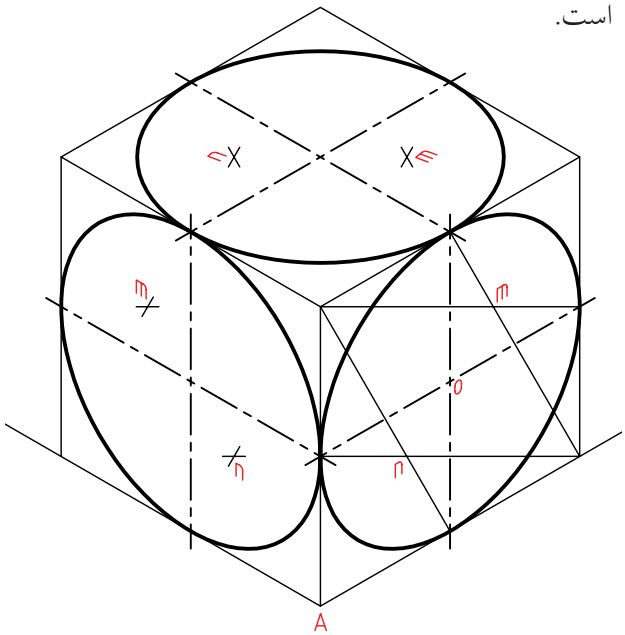

در شکل شبه‌بیضی در هر سه طرف مکعب کامل شده است. از برتری‌های تصویر مجسم ایزومتریک آن است که روش ترسیم شبه‌بیضی در هر سه سمت آن یکسان است.

اکنون به چگونگی ترسیم چند جسم شامل بیضی توجه کنید.

استوانه

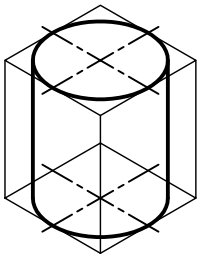

جعبه‌ی محیطی را ترسیم می‌کنیم.

– پس از ترسیم دو بیضی، دو مماس بر آن‌ها ترسیم می‌کنیم.

استوانه

استوانه با پایه‌ی منشور

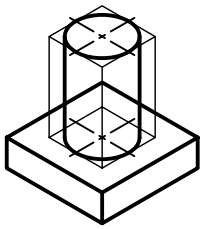

پایه مستقیماً ترسیم می‌شود.

– برای ترسیم استوانه جعبه‌ی محیطی به ترتیب بالا عمل می‌شود.

منشور استوانه

استوانه‌ی برش‌دار (شیاردار)

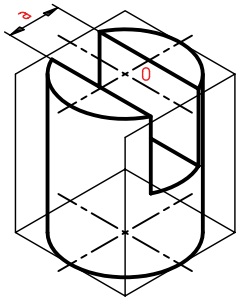

پس از ترسیم استوانه‌ی کامل، طبق اندازه‌ی عرض شیار، یعنی a و از نقطه‌ی O در دو سمت جدا می‌کنیم. آنگاه خطوط لبه‌ی شیار ترسیم می‌شود. ارتفاع شیار را هم تنظیم می‌کنیم.

استوانه برش‌دار

CarGeek.Live

CarGeek.Live

مخروط

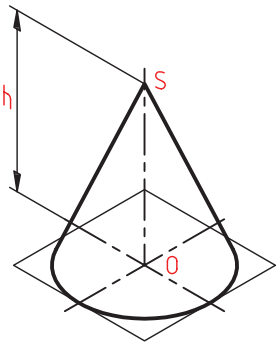

برای ترسیم تصویر مجسم، ابتدا بیضی قاعده رسم می‌شود.

– به اندازه‌ی ارتفاع مخروط (یعنی h)، از O بالا می‌رویم.

– از S یعنی سر مخروط دو خط بر بیضی کف مماس می‌کنیم. می‌توان خط‌چین‌های کف را هم ترسیم کرد.

مخروط کامل

مخروط ناقص

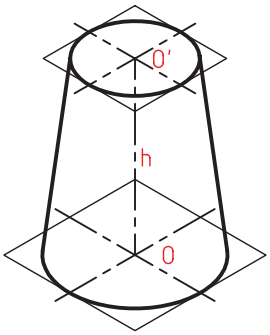

ابتدا جعبه‌ی محیطی که یک هرم ناقص است رسم می‌شود. لوزی‌ها به مرکزهای O و O′ اضلاعی برابر دوکف مخروط دارند. ارتفاع هم h است.

– پس از ترسیم دو بیضی (طبق اندازه)، دو خط بر آن‌ها مماس می‌شود.

مخروط ناقص

لوله

– جعبه‌ی محیطی رسم می‌شود.

– استوانه‌ی بزرگ رسم می‌شود.

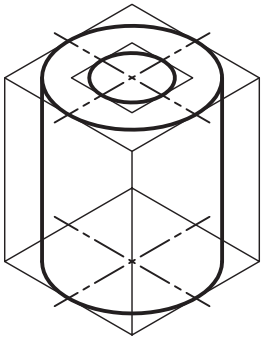

– برای دایره‌ی کوچک بالا (سوراخ)، باید یک لوزی رسم شود (طبق شکل).

– در این لوزی یک بیضی رسم می‌شود.

لوله

بست

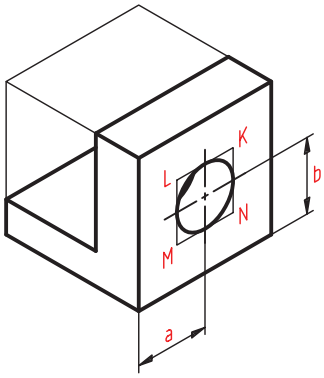

پس از ترسیم بدنه باید مرکز سوراخ مشخص شود. برای رسیدن به O (مرکز) باید از اندازه‌های a و b استفاده شود.

– با ساخت لوزی MNKL، می‌توان شبه‌بیضی مربوط به سوراخ را کشید.

بست فولادی

گوشه‌ی ۹۰ درجه

برای هر قسمت جعبه‌ی محیطی رسم می‌شود.

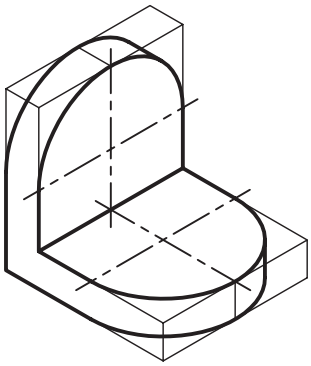

– یک راه آن است که چهار شبه‌بیضی جداگانه ساخته شود و از هرکدام نیمی مورد استفاده قرار گیرد.

گوشه‌ی نود درجه

CarGeek.Live

CarGeek.Live

کاربرد تصویر مجسم

از تصاویر سه‌بعدی، به‌ویژه ایزومتریک، در موارد بسیاری استفاده می‌شود.

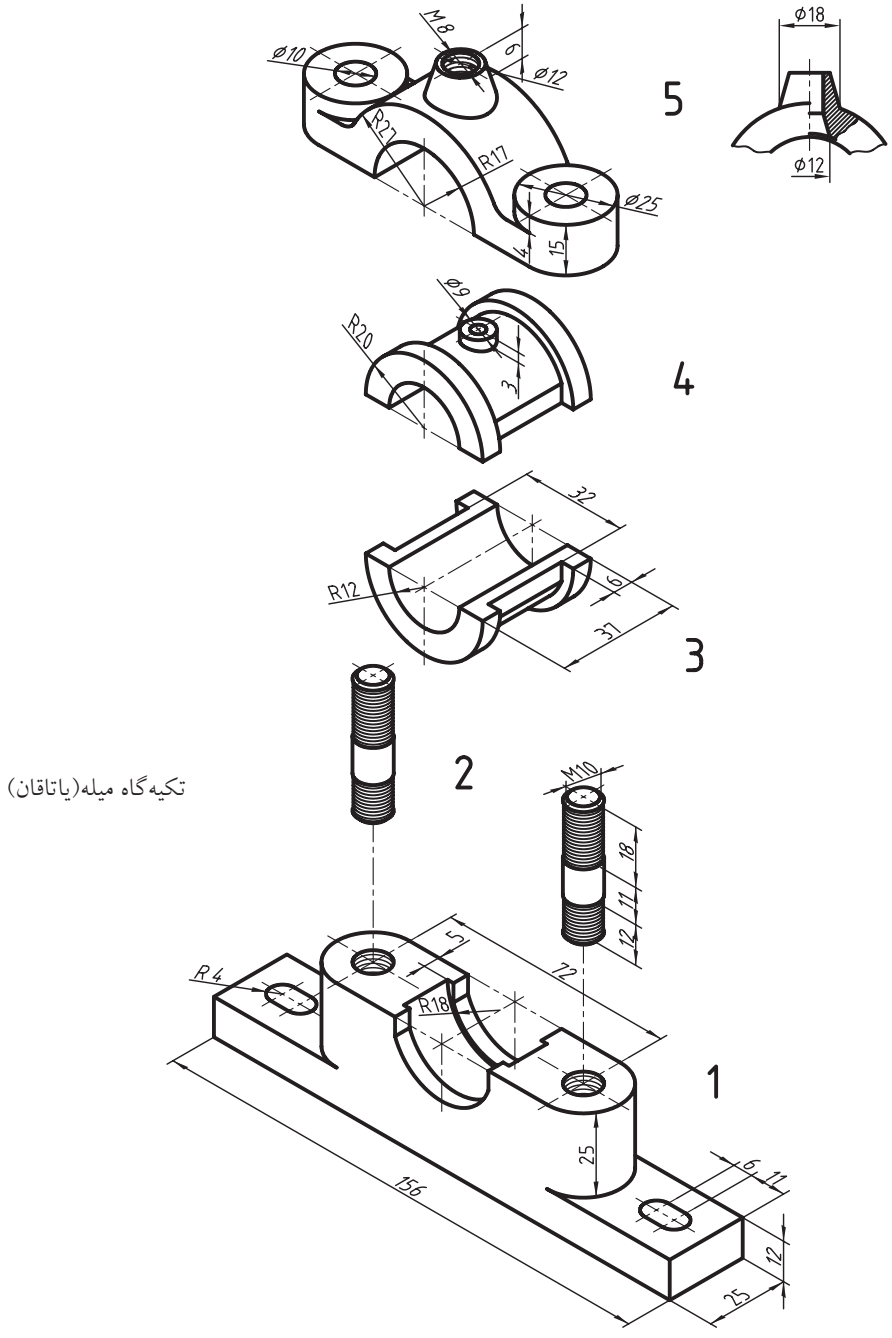

– نقشـــه‌های انفجاری: نقشه‌های تشکیل‌دهنده‌ی یک مجموعه را که به صورت سه‌بعدی و بازشده نشان می‌دهند، نقشه‌ی «انفجاری» می‌نامند.

– در کارخانه می‌توانند با توجه به این نقشه، قطعات را روی هم سوار کنند.

– یک تعمیرکار می‌تواند با توجه به نقشـــه‌ی انفجاری یک وســـیله (مانند جعبه‌دنده، موتور، وسایل برقی خانگی و...) آن‌را برای تعمیر و عیب‌یابی باز کند و مجدداً ببندد. البته بیشتر اوقات این نوع نقشه‌ها اندازه‌گذاری نمی‌شود.

تکیه‌گاه میله(یاتاقان)

CarGeek.Live

CarGeek.Live

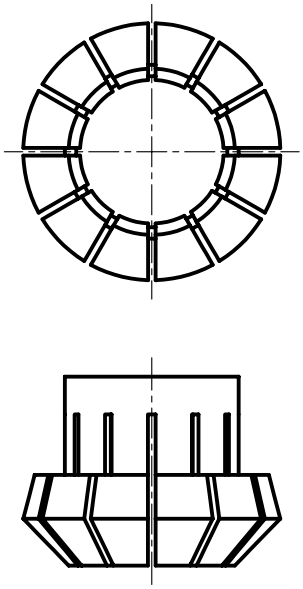

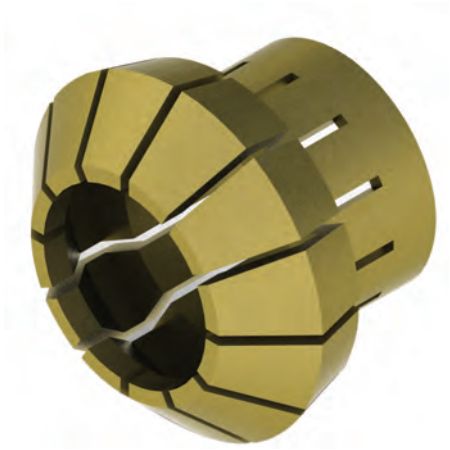

– گاهی یک قطعه پیچیدگی‌هایی دارد. در این صورت، نماهای سه‌بعدی را در کنار نماهای دوبعدی خواهند داد.

گیره‌ی فشنگی فولادی

– در شکل زیر یک جعبه‌دنده (موسوم به جعبه‌دنده‌ی حلزونی) را به صورت سه‌بعدی می‌بینید. برای درک بهتر قسمتی از پوسته‌ی آن برداشته شده است و نقشه‌ی چرخ و محور چرخ‌دنده‌ی حلزونی هم جداگانه داده شده است.

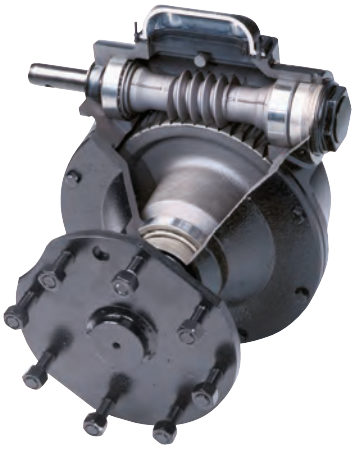

جعبه‌دنده‌ی حلزونی

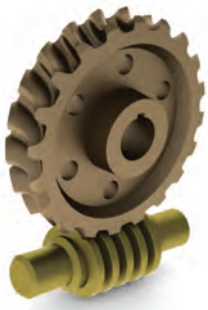

پیچ فولادی و چرخ دنده‌ی برنزی
مربوط به جعبه‌دنده

CarGeek.Live

CarGeek.Live

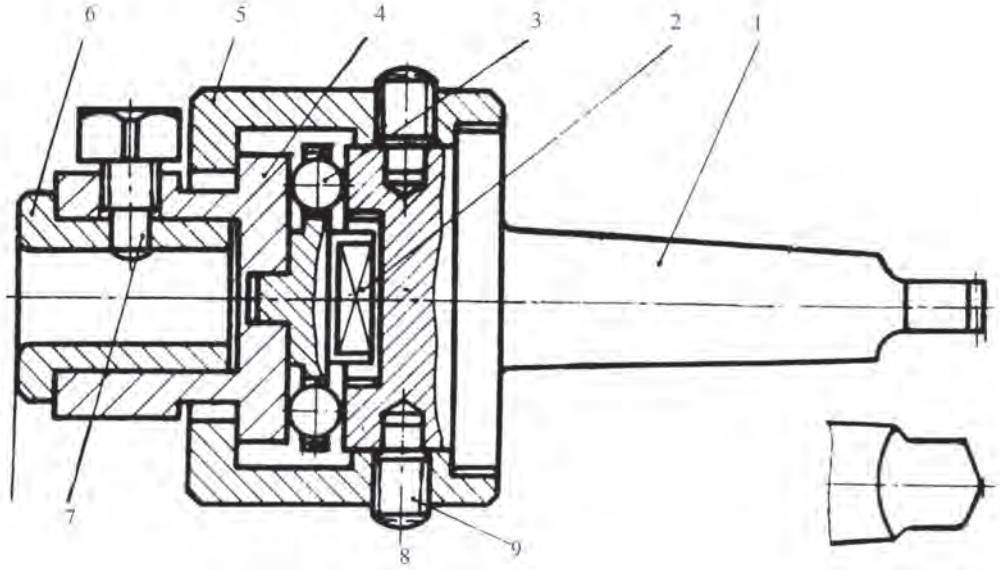

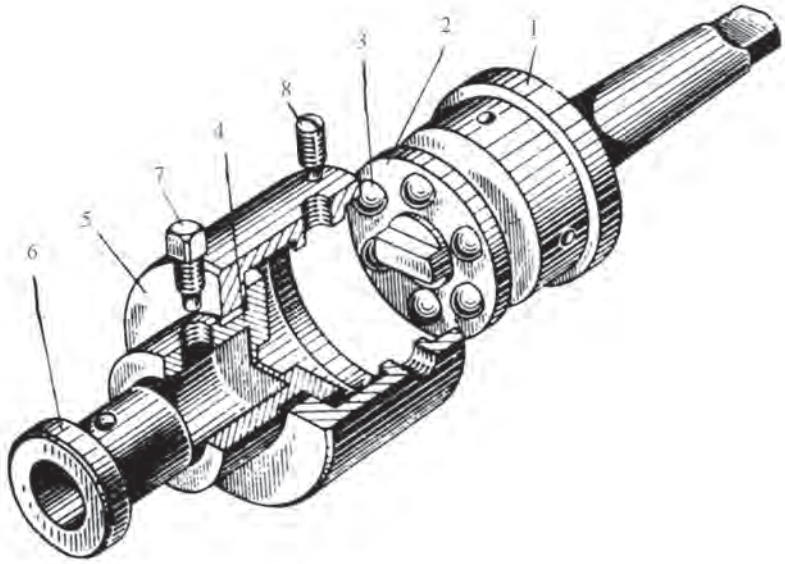

– شکل زیر یک ابزار مخصوص را نشان می‌دهد. برای درک بهتر مجموعه و رفع هرگونه اشتباه در ساخت، نمای سه‌بعدی مجموعه به صورت نقشــه‌ی انفجاری نشــان داده شده است. به کمک این دســتگاه و مته‌ی مخصوص آن می‌توان سوراخ چهارگوش ساخت.

مته‌گیر ویژه (اجزای چهارگوش تراش)

CarGeek.Live

CarGeek.Live

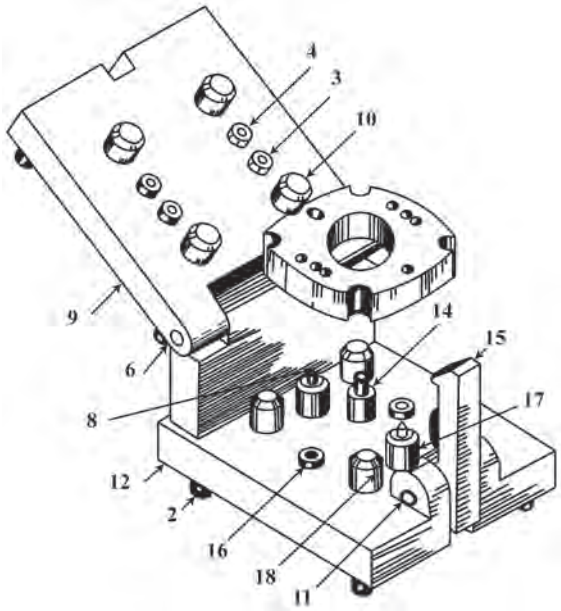

– شکل زیر مجموعه‌ای را که برای سوراخ‌کاری‌های متعدد روی یک قطعه کار، طراحی شده است نشان می‌دهد. به دلیل پیچیدگی وسیله، نمای سه‌بعدی آن نشان داده شده است.

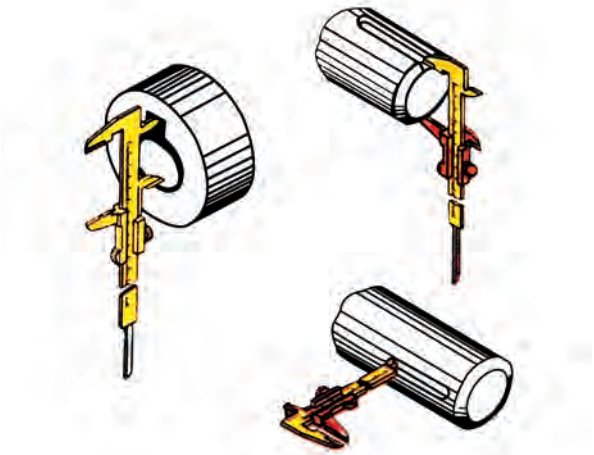

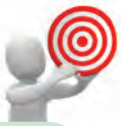

– در شکل زیر برای آنکه بتوان چگونگی اندازه‌گیری با کولیس را دید، از نماهای سه‌بعدی استفاده شده است.

نکته

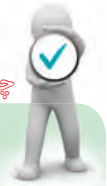

در صنعت برای طراحی و تولید قطعات، نقشه‌ی سه‌بعدی اجسام و نقشه‌ی نماهای قطعات تشکیل‌دهنده‌ی جسم داده می‌شود و در کنار آن نقشه‌ی انفجاری دستگاه به ترتیب سر هم کردن افزوده می‌شود. این نقشه مورد نیاز تعمیرکاران است.

چکیده‌ی مطالب

۱. تصویر مجسم تصویری است سه‌بعدی.
۲. محورها در نمای ایزومتریک، با خط مبنا زاویه‌ی ۳۰ درجه دارند.
۳. هر جسم را می‌توان درون یک جعبه به نام جعبه‌ی محیطی فرض کرد.
۴. ابعاد جعبه‌ی محیطی هر جسم، به اندازه‌ی ابعاد کلی همان جسم است.
۵. برای ترسیم خط شیب‌دار، باید دو نقطه‌ی ابتدا و انتهای آن را مشخص کرد.
۶. به جای بیضی حقیقی، یک شبه‌بیضی با چهار مرکز رسم می‌شود.

CarGeek.Live

CarGeek.Live

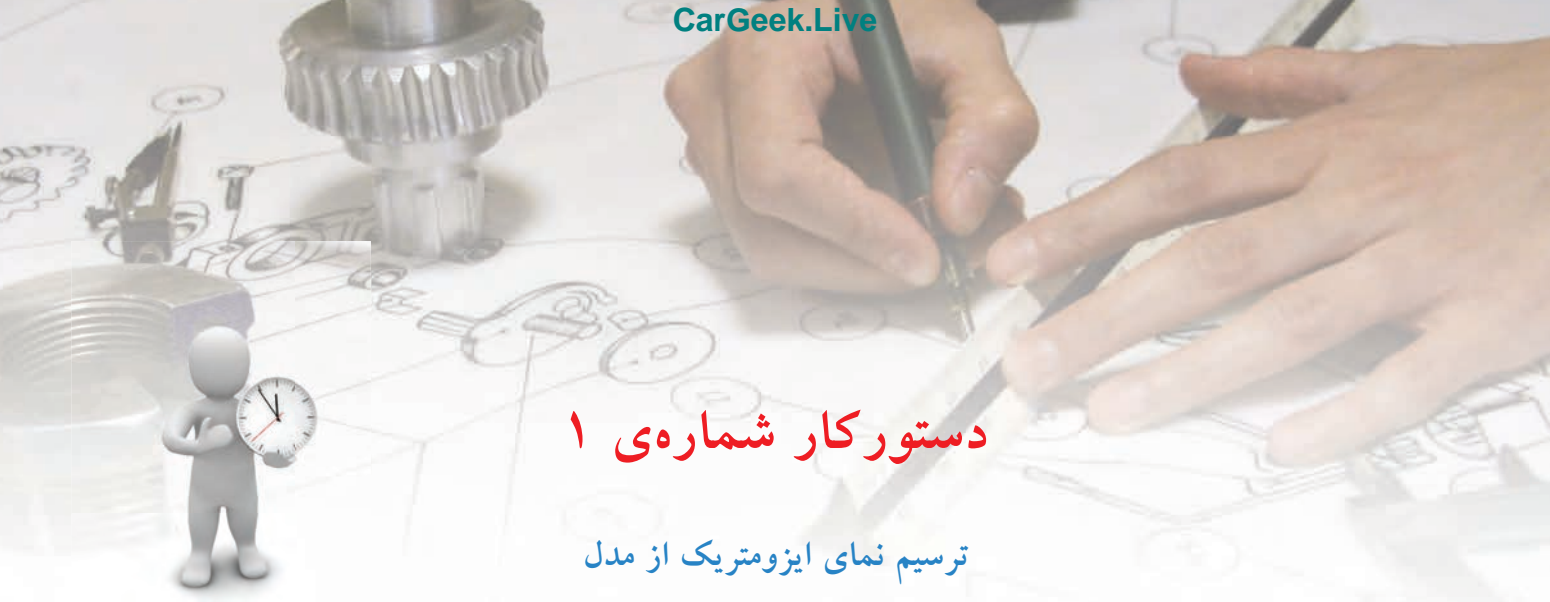

دستورکار شماره‌ی ۱

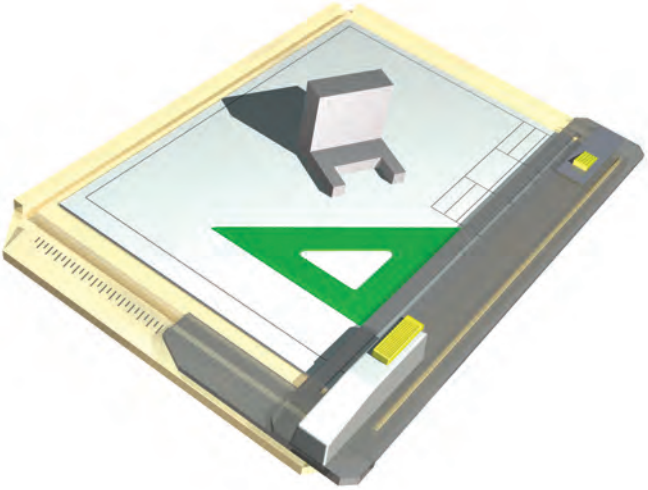

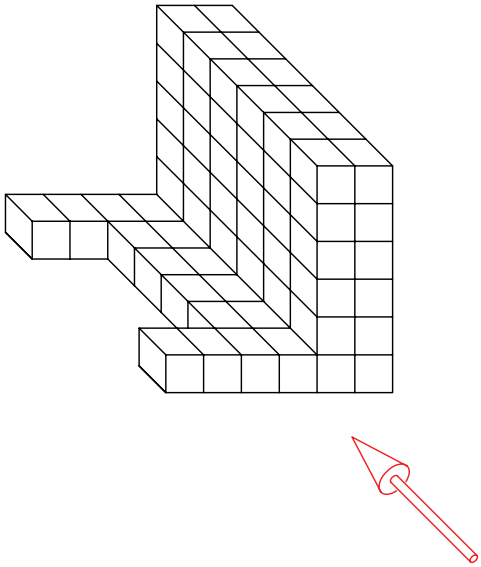

ترسیم نمای ایزومتریک از مدل

(۲۰ دقیقه)

جدول ابزار

نام ابزار	مشخصات فنی	نام ابزار	مشخصات فنی
میز نقشه‌کشی	حداقل ۷۰ × ۵۰	پاک‌کن	نرم
خط‌کش تی	ثابت	کاغذ	A۴
گونیا	۳۰°	برس	مویی
چسب	نواری	لباس کار	روپوش سفید
مداد	HB		

CarGeek.Live

CarGeek.Live

مراحل ترسیم

۱.

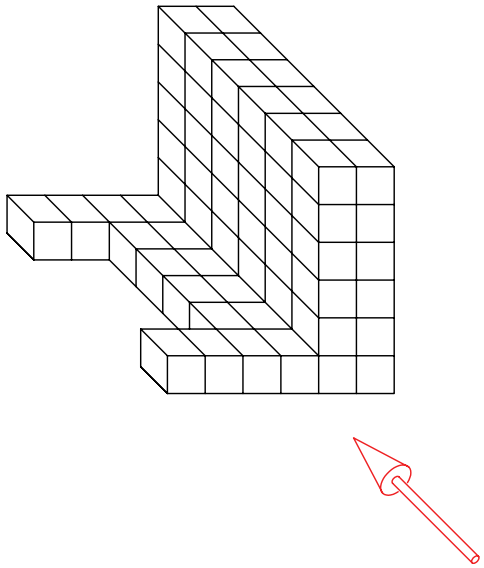

هر مربع را ۱۰ در نظر بگیرید.

– کاغذ A۴ را افقی بچسبانید و کادر و جدول را بکشید.

۲.

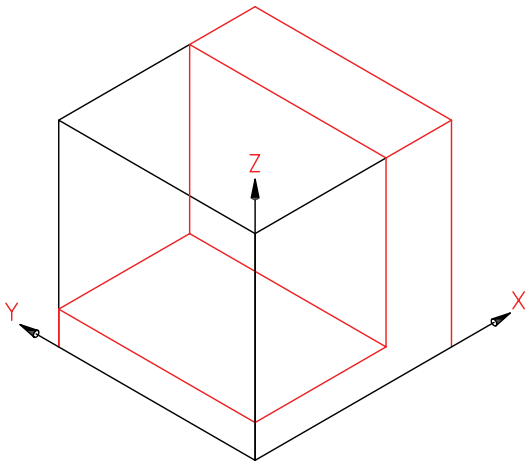

جعبه‌ی محیطی جسم را رسم کنید (مکعبی به یال ۶۰)

– پایه‌ی قطعه را به بلندی ۱۰ و دیواره را به طول ۲۰ بکشید. اکنون بدنه کامل است.

۳.

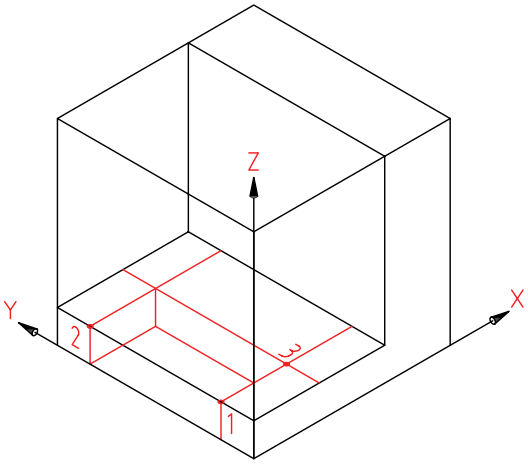

برای ترسیم شیار موجود در پایین، اندازه‌های آن یعنی ۲۰ و ۴۰ را مشخص کنید.

– سپس می‌توان نقطه‌هایی مانند ۱، ۲، و ۳ را مشخص کرد.

– به کمک ترسیم خط‌های موازی با X و Y، ابتدا مستطیل بالا و سپس مستطیل پایین را رسم کنید.

۴.

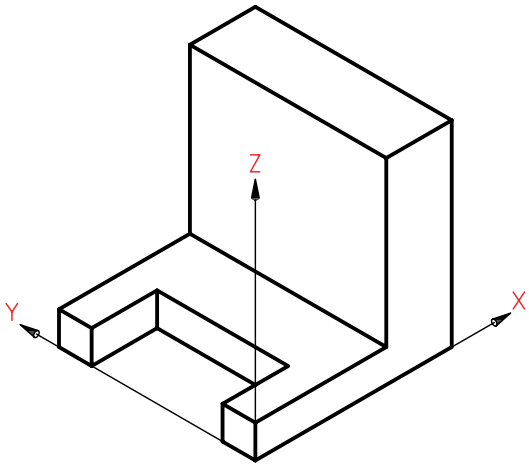

پس از پاک کردن خط‌های اضافی، نقشه را پررنگ کنید.

۵. نقشه‌ی کامل‌شده را برای تأیید و ارزشیابی به هنرآموز محترم خود ارائه دهید.

CarGeek.Live

CarGeek.Live

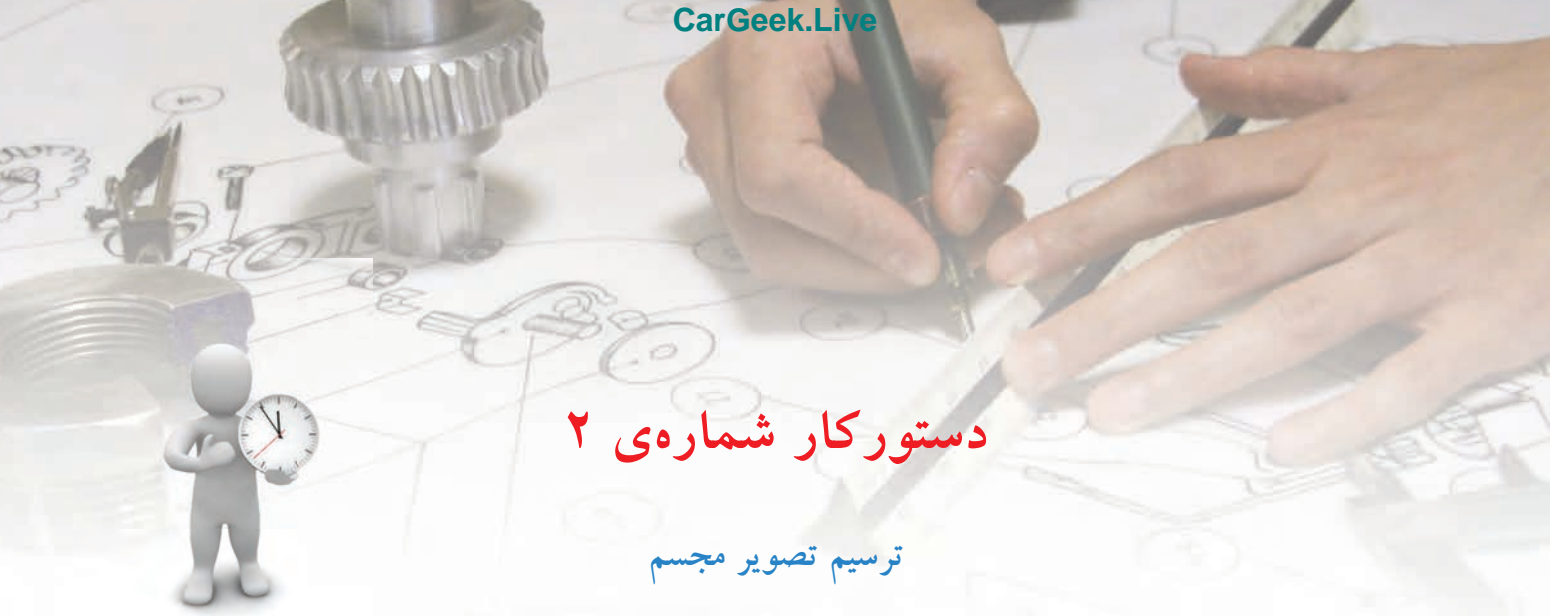

دستورکار شماره‌ی ۲

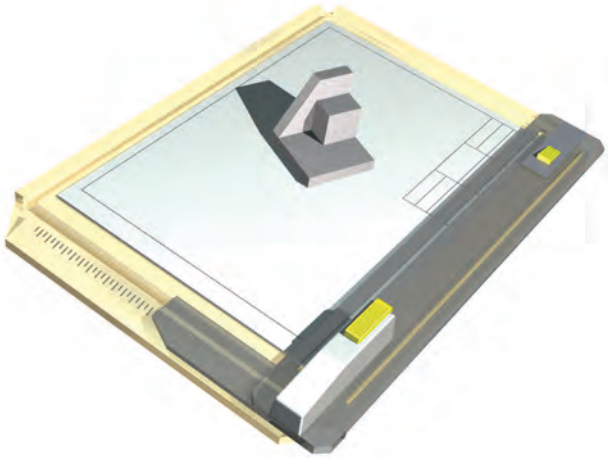

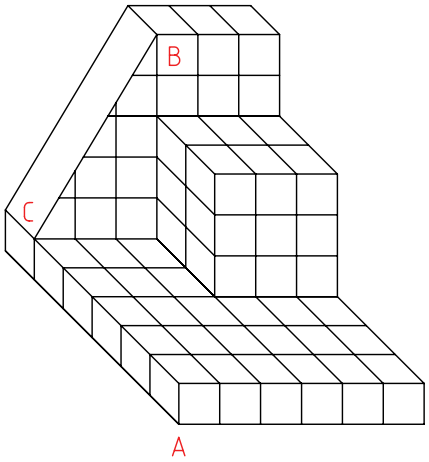

ترسیم تصویر مجسم

(۲۰ دقیقه)

جدول ابزار

نام ابزار	مشخصات فنی	نام ابزار	مشخصات فنی
میز نقشه‌کشی	حداقل ۷۰ × ۵۰	پاک‌کن	نرم
خط‌کش تی	ثابت	کاغذ	A۴
گونیا	۳۰°	برس	مویی
چسب	نواری	لباس کار	روپوش سفید
مداد	HB		

CarGeek.Live

CarGeek.Live

مراحل ترسیم

۱.

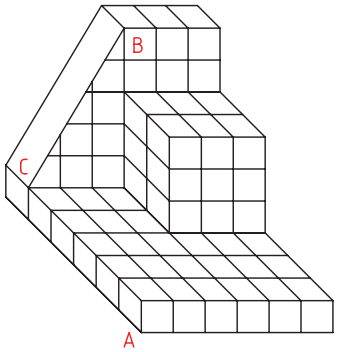

کاغذ A٤ را افقی بچسبانید. کادر و جدول را رسم کنید. از جسم زیر (یک مدل) نمای ایزومتریک رسم کنید. ضلع هر مربع را ۱۰mm در نظر بگیرید.

۲.

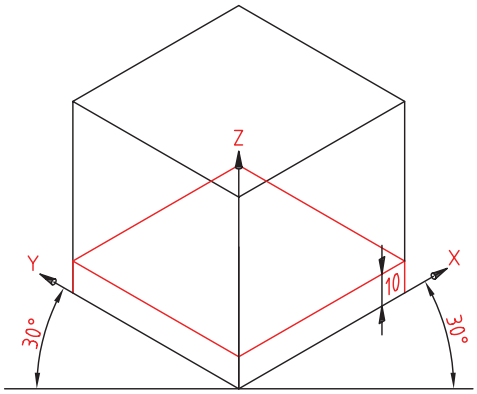

محورهای ایزومتریک را رسم و نقطه‌ی A را مشخص کنید (فاصله A از سمت چپ ۱۰۰ و از بالا ۱۳۰).

– جعبه‌ی محیطی را به اندازه‌های ٦۰ ×٦۰ ×٦۰ رسم کنید.

– قسمت پایه را به بلندی ۱۰ رسم کنید.

۳.

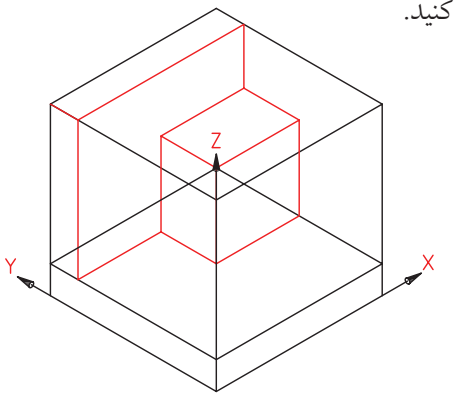

با توجه به اندازه‌هایی که از روی نقشه به دست می‌آورید، تا حدی که در شکل زیر می‌بینید، جلو بروید

– مکعب‌مستطیل به بلندی ۳۰ و عرض ۲۰ و طول ۳۰ را کامل کنید.

٤.

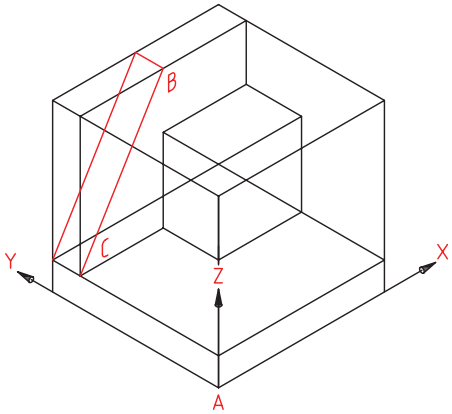

برای ترسیم قسمت شیب‌دار، با توجه به اندازه‌ها، نقطه‌ی B را مشخص کنید (از گوشه‌ی بالا، به اندازه‌های ۳۰ جدا کنید).

– نقطه‌ی C را درپایین و به عرض ۵۰ جدا کنید.

– اکنون با اتصال C و B ، خط شیب‌دار را رسم کنید.

۵.

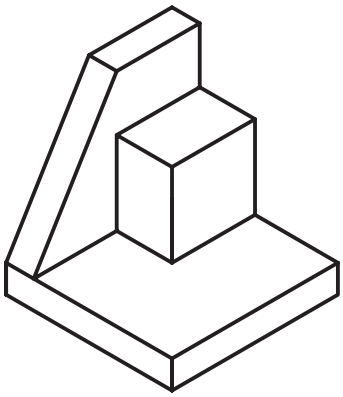

به همین ترتیب سطح شیب‌دار را کامل کنید.

– می‌توانید پس از پاک کردن خطوط اضافی، نقشه را پررنگ کنید.

– کادر و جدول کامل شود.

٦. نقشه‌ی‌کامل‌شده را برای تأیید و ارزشیابی به هنرآموز محترم خود ارائه دهید.

CarGeek.Live

CarGeek.Live

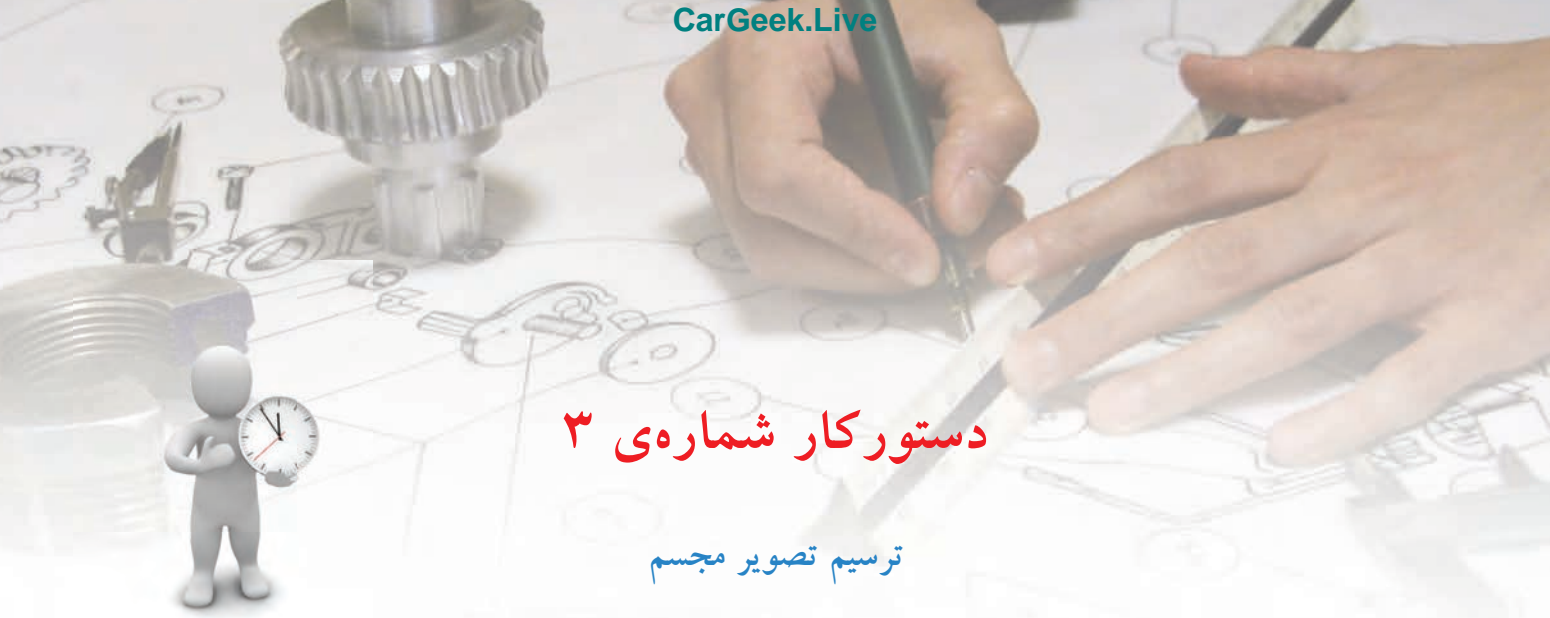

دستورکار شماره‌ی ۳

ترسیم تصویر مجسم

(۲۰ دقیقه)

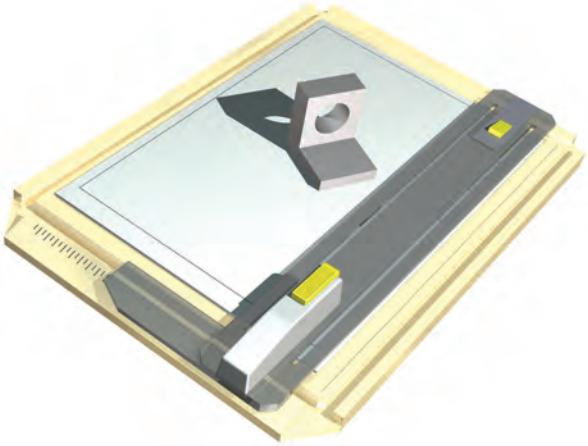

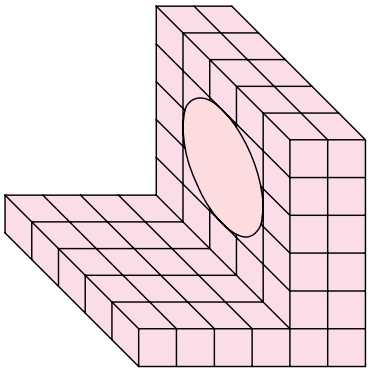

جدول ابزار

نام ابزار	مشخصات فنی	نام ابزار	مشخصات فنی
میز نقشه‌کشی	حداقل ۷۰ × ۵۰	پاک‌کن	نرم
خط‌کش تی	ثابت	کاغذ	A۴
گونیا	۳۰°	برس	مویی
چسب	نواری	لباس کار	روپوش سفید
مداد	HB		

CarGeek.Live

CarGeek.Live

مراحل ترسیم

۱.

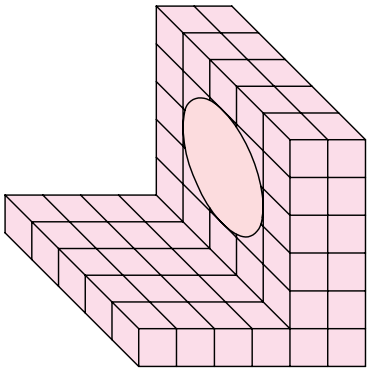

کاغذ A۴ را افقی بچسبانید و کادر و جدول را رسم کنید.

– باید از جسم زیر (مدل) یک نمای ایزومتریک رسم کنید.

۲.

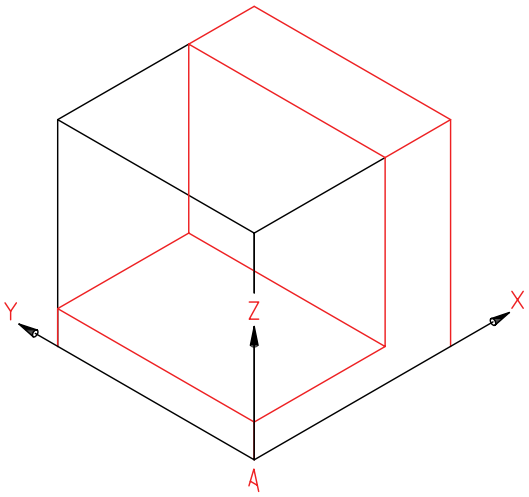

محورهای ایزومتریک را رسم و مبنای A را مشخص کنید. فاصله‌ی A تا سمت چپ ۸۰ و از بالا ۱۲۰.

– جعبه‌ی محیطی را به اندازه‌های ۶۰×۶۰×۶۰ رسم کنید.

– با توجه به اندازه‌ها، بدنه را کامل کنید. (همه‌ی کارها با خط نازک و کم‌رنگ)

۳.

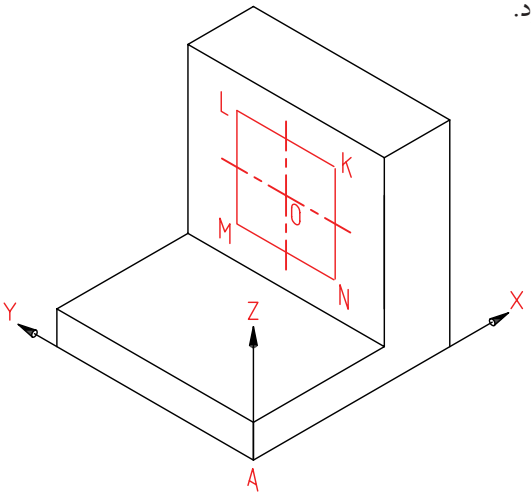

نقطه‌ی O (مرکز دایره) را با توجه به مختصات آن مشخص کنید (X=۴۰، Y= ۳۰ و Z=۳۵)

– لوزی محیطی دایره یعنی $\overline{LMNK}$ را ترسیم کنید.

– چون قطر دایره ۳۰ است، اضلاع لوزی هم ۳۰ خواهد بود.

۴.

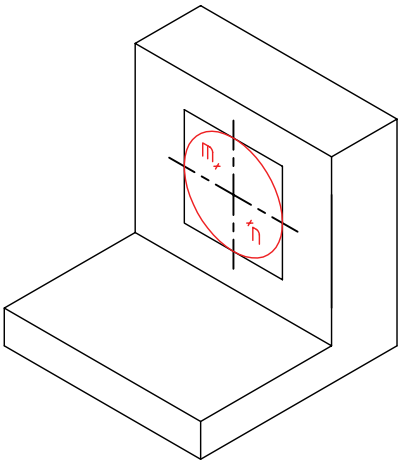

مراکز قوس‌ها یعنی m و n را تعیین و کمان‌ها را رسم کنید.

– می‌توانید با پاک کردن خطوط اضافی شکل را پررنگ کنید.

۵. نقشه‌ی کامل‌شده را برای تأیید و ارزشیابی به هنرآموز محترم خود ارائه دهید.

CarGeek.Live

CarGeek.Live

ارزشیابی پایانی

نظری

۱. تصویر مجسم چگونه نمایی است و چه توانایی‌هایی دارد؟

۲. محورهای ایزومتریک چه نام دارند و چگونه ترسیم می‌شوند؟

۳. برای ترسیم سه‌بعدی ایزومتریک جسم، چگونه شروع می‌کنید؟ با ترسیم شکل توضیح دهید.

۴. برای ترسیم یک خط شیب‌دار چگونه کار می‌کنید؟ با ترسیم شکل توضیح دهید.

۵. چگونگی ترسیم یک دایره در نمای ایزومتریک را شرح دهید.

CarGeek.Live

CarGeek.Live

عملی

۱. مکعبی به یال ۷۰ رسم کنید و بر سه سطح آن، سه شبه‌بیضی چهار مرکزه به قطرهای ۴۰، ۵۰ و ۷۰ رسم کنید (هرکدام روی یکی از سطوح).

۲. نمایی سه‌بعدی به دلخواه ترسیم کنید. بهترین سه‌بعدی ترسیم‌شده با نظر دوستان شما برگزیده خواهد شد.

۳.

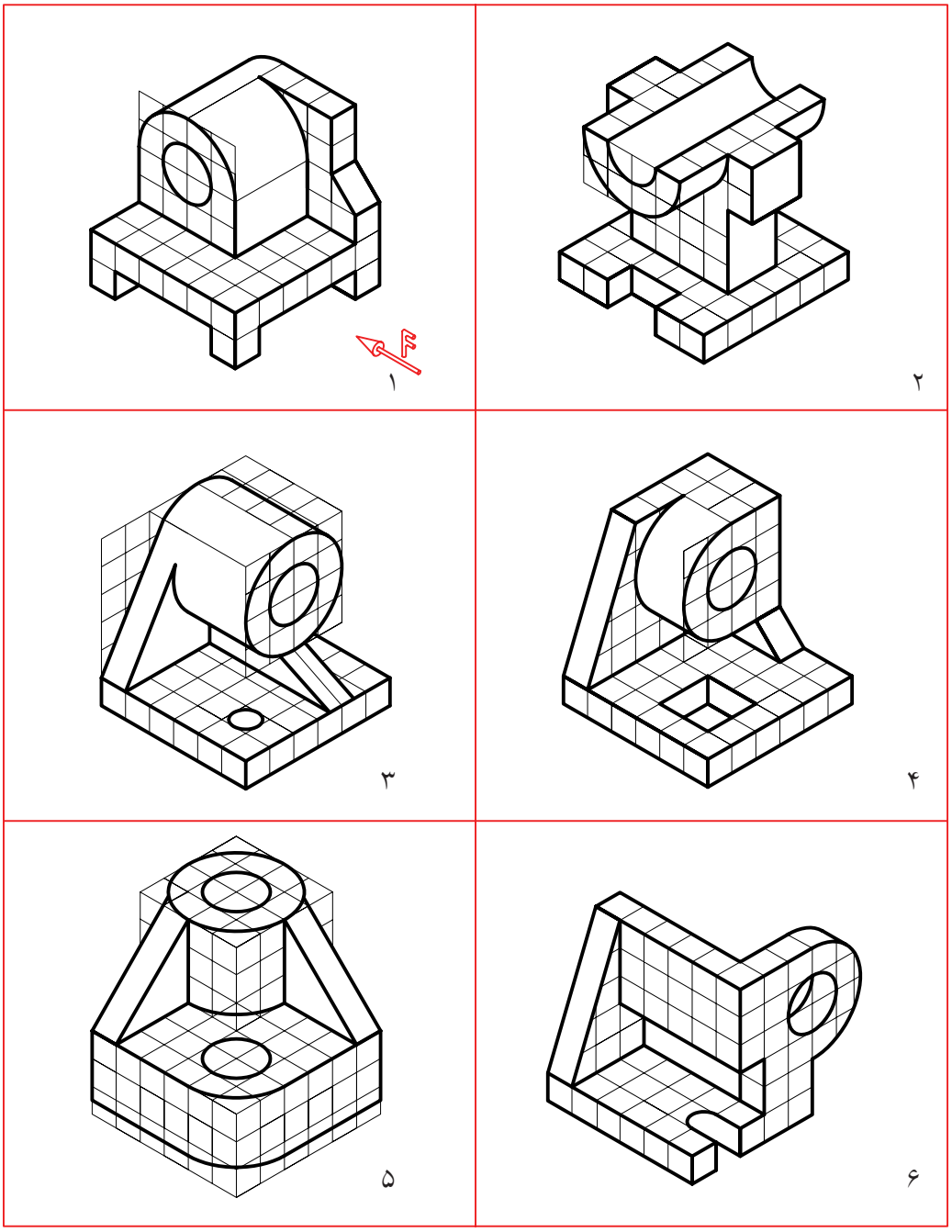

برای مدل‌های موجود در جدول:

با توجه به دید روبه‌روی مشخص‌شده، نمای ایزومتریک را رسم کنید. هر مربع را برابر ۱۰ در نظر بگیرید (هریک روی یک برگ A۴).

CarGeek.Live

CarGeek.Live

توانایی خواندن نقشه‌های ساده‌ی مکانیکی

در پایان آموزش این توانایی، از فراگیر انتظار می‌رود:

- اصول مجهول‌یابی را شرح دهد.
- همه‌ی نقاط مجهول را با خطوط کمکی به دست آورد.
- نمای مجهول را با روش‌های ذهنی ترسیم کند.
- نمای مجهول را به روش‌های علمی ترسیم کند.

ساعات آموزش		
نظری	عملی	جمع
۲	۱۵	۱۷

CarGeek.Live

CarGeek.Live

پیش آزمون

۱. آیا رابطه‌ای معین میان سه نما وجود دارد؟

۲.

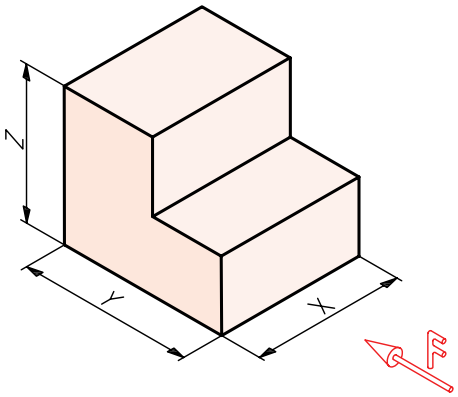

با توجه به شکل و نمای روبه‌روی مشخص‌شده، هر نما کدام‌یک از ابعاد جسم را مشخص خواهد کرد؟

۳. با ترسیم دست آزاد سه نما از جسم بالا، رابطه‌ی میان آن‌ها را مشخص کنید.

۴. نقش خط کمکی ۴۵ درجه در انتقال نماها چیست؟

۵. آیا خط کمکی ۴۵ درجه باید در جای معینی نسبت به نماهای روبه‌رو و افقی رسم شود؟

۶. آیا می‌توان فاصله‌ی نمای روبه‌رو و نمای نیمرخ را به دلخواه تعیین کرد؟

۷.

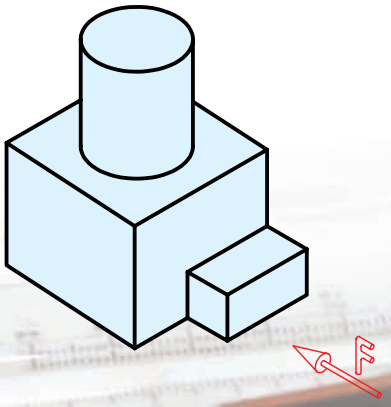

جسم روبه‌رو را به چه اجسام ساده‌تری می‌توان تجزیه کرد؟

CarGeek.Live

CarGeek.Live

۸.

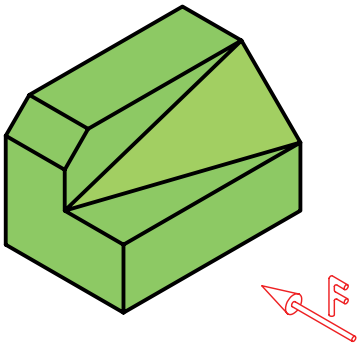

نمای روبه‌روی کدام‌یک از خط‌ها (جمعاً چند خط)، نقطه خواهند شد؟

۹. چند خط در نمای نیمرخ، نقطه خواهند شد؟

۱۰. آیا می‌توانیم بگوییم که همه‌ی خط‌های موجود یک حالت مشابه دارند؟

۱۱. کدام خط در نمای روبه‌رو به صورت نقطه دیده خواهند شد؟

۱۲. کدام خط در نمای افقی یک نقطه خواهد بود؟

۱۳. چگونه می‌توانید برای هر خط یک نام بگذارید؟

۱۴. کدام خط‌ها در نمای روبه‌رو اندازه‌ی واقعی دارد؟ در این صورت، نماهای دیگر آن‌ها چه وضعی خواهند داشت؟

۱۵. کدام خط‌ها در نمای افقی اندازه‌ی واقعی دارد؟ نماهای دیگر آن‌ها چطور؟

۱۶. کدام‌یک از صفحه‌ها در نمای روبه‌رو اندازه‌ی واقعی دارند؟ تصاویر دیگر آن‌ها چگونه است؟

۱۷. کدام‌یک از صفحه‌ها در نمای افقی اندازه‌ی واقعی دارند؟ نماهای دیگر آن‌ها چگونه است؟

۱۸. برای ساختن یک قطعه با یونولیت به چه ابزاری نیاز دارید؟

۱۹. چگونه می‌توانید از مقوای نازک مکعب بسازید؟

۲۰. چگونه می‌توانید از خمیر مجسمه‌سازی استوانه بسازید؟

CarGeek.Live

CarGeek.Live

اصول مجهول‌یابی (نقشه‌خوانی)

مجهول چیست؟

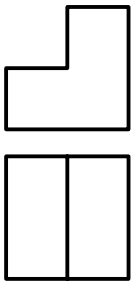

به نقشه‌ی زیر نگاه کنید. دو نما از جسمی پله‌ای داده شده است. ممکن است با نگاه کردن به آن‌ها بتوانید شکل حقیقی جسم را درک کنید. در این صورت می‌گوییم که شما نقشه را خوانده‌اید.

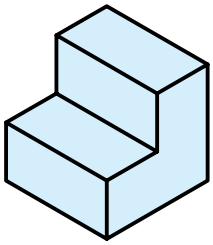

اگر تجسّم شما از نماهای بالا، جسمی مانند آنچه که در زیر می‌بینید باشد، کاملاً درست فکر کرده‌اید. اگر چنین تصوری نداشته‌اید، علت را جستجو کنید.

به این ترتیب می‌توان جمله‌ی زیر را بیان کرد:

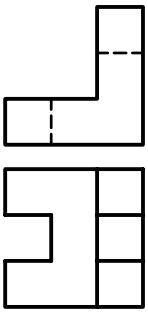

نقشه‌خوانی عبارت است از درک جسم سه‌بعدی، از روی نماهای دوبعدی. البته این کار نیاز به تمرین و کار زیاد دارد تا بتوان به مهارت لازم رسید. به دو نمای داده‌شده توجه کنید.

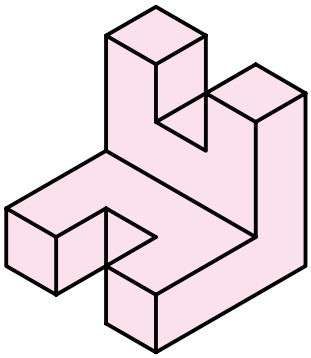

این نماها تا حدودی پیچیده‌تر از نمونه‌ی پیشین است و درک آن نیاز به تفکر بیشتری دارد. به هرحال، پس از مدتی بررسی و تفکر ممکن است به جسم زیر برسید. البته برای این کار به تفکر کامل و در نظرگرفتن نکته‌های مختلف و صبر و حوصله‌ی کافی نیاز دارید.

در نقشه‌خوانی برای تقویت فکر و ذهن در زمینه‌ی خواندن نقشه، اصطلاح "مجهول‌یابی" را به کار می‌برند.

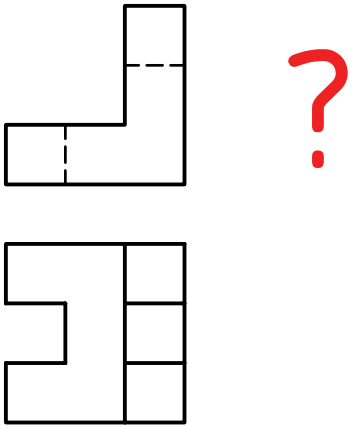

مجهول‌یابی یعنی:

الف) با توجه به نماهای موجود جسم را درک کنید.

ب) پس از درک جسم یک نمای دیگر از آن را ترسیم کنید (نمای اصطلاحاً مجهول).

CarGeek.Live

CarGeek.Live

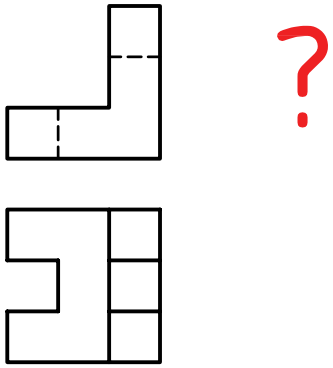

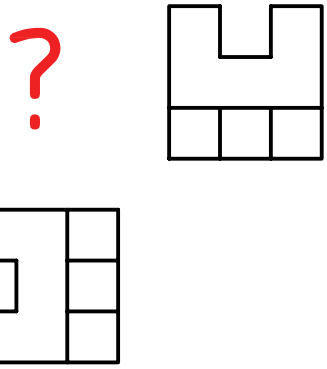

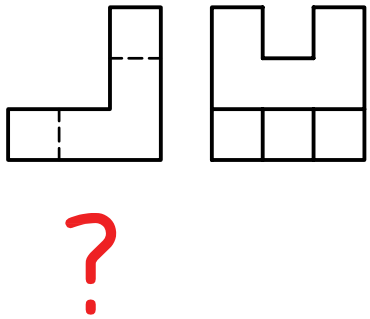

طبق نمونه‌های ارائه‌شـــده، نمای مجهول می‌تواند هر یک از نماهای ســـه‌گانه (به‌طور معمـــول) یعنی نمای روبه‌رو، نمای نیمرخ و یا نمای از بالا باشد.

پس به‌طور خلاصه در مجهول‌یابی:

۱. ابتدا نقشه را می‌خوانید.

۲. سپس با درک جسم، نمای دیگری را رسم می‌کنید.

چنین کاری، اگر پیوســـته انجام شود، تمرینی بسیار عالی برای تقویت توانایی نقشـــه‌خوانی است. **توانایی خواندن نقشه یکی از ویژگی‌های هر فرد فنی است.**

مجهول‌یابی

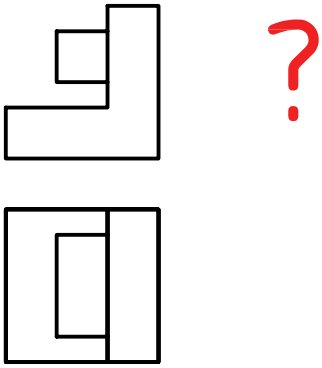

برای تمرین در مجهول‌یابی روشـــی کاملاً گویا و فرمولی وجود ندارد. اما از روش‌های ساده‌ای می‌توان استفاده کرد و به نتیجه‌ای دلخواه رســـید. به شـــکل زیـــر نگاه کنید. به فرض آنکه در این جسم هیچ‌گونه سطح شیب‌داری وجود نداشته باشد، می‌خواهیم نمای سوم آن را به دست آوریم. دراین راه، خط کمکی ۴۵ درجه که نماها را به هم ارتباط می‌دهد کمک بسیار مؤثری است.

CarGeek.Live

CarGeek.Live

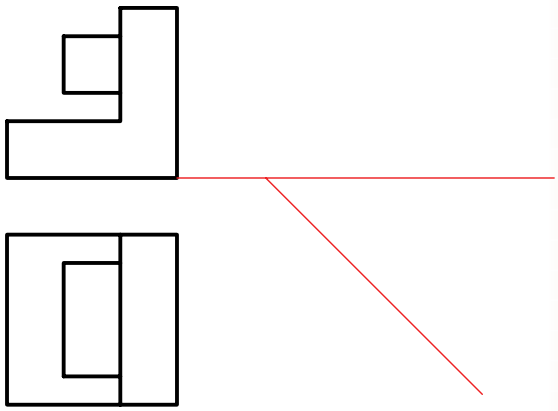

– خط ۴۵ درجه را در جایی دلخواه رسم می‌کنیم.

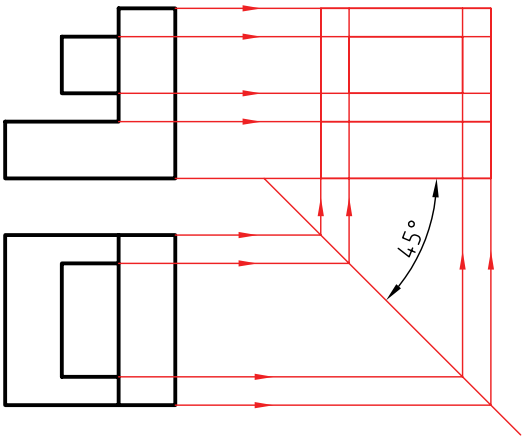

– از تمام نقاط موجود در نمای افقی خطوط رابط رسم می‌کنیم تا به خط ۴۵ درجه برسند. سپس از آن‌ها به سمت بالا خطوط رابط رسم می‌کنیم. همچنین باید از نمای روبه‌رو، رابط شود.

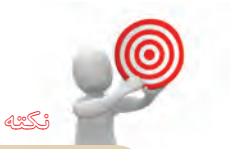

نتیجه مطابق شکل است. دیده می‌شود که همه‌ی نقطه‌های مربوط به نمای مجهول به سادگی به دست آمده‌اند. اما چگونگی اتصال آن‌ها به هم نیاز به درک شکل واقعی جسم دارد. در غیر این‌صورت، دچار اشتباه خواهیم شد.

نکته

با خط کمکی ۴۵ درجه و ترسیم خط‌های رابط می‌توان با سرعت و دقت به نقطه‌های مورد نیاز برای نمای مجهول دست یافت. اما چگونگی اتصال آن‌ها به هم مسئله‌ای است که نیاز به درک جسم دارد.

CarGeek.Live

CarGeek.Live

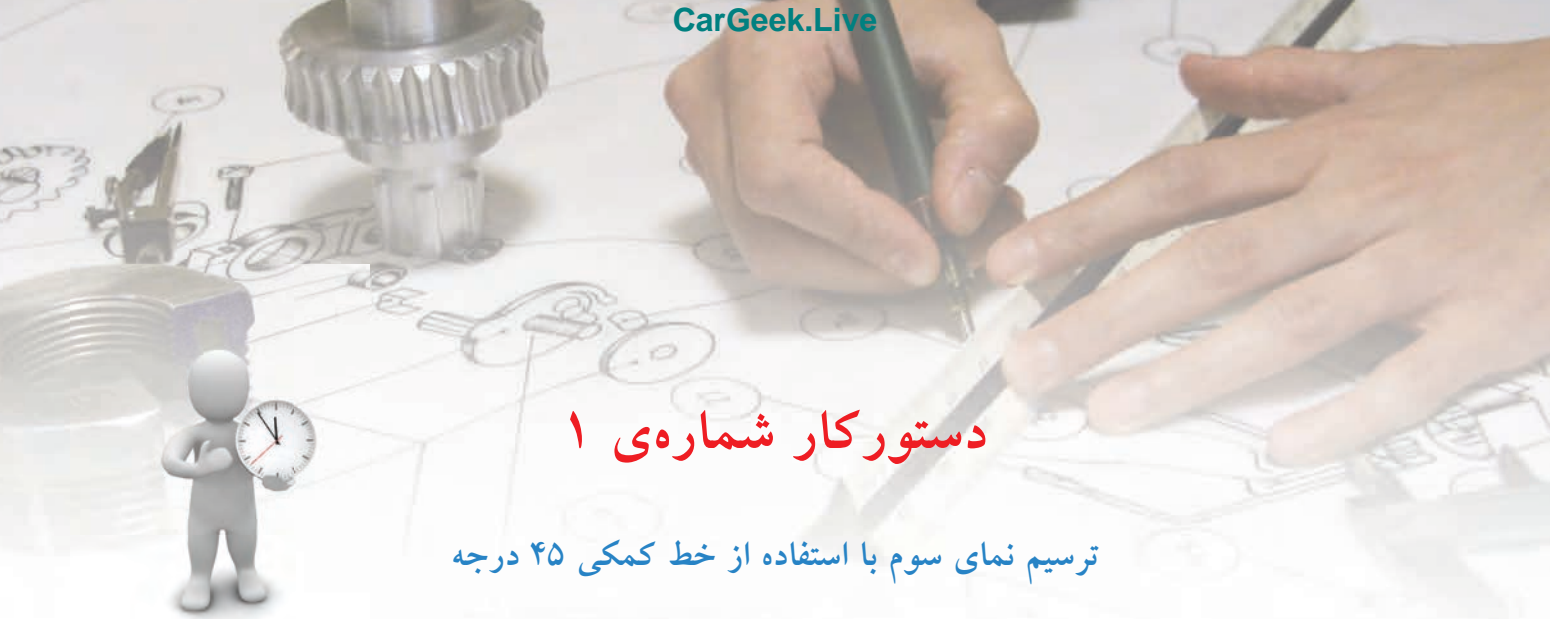

دستورکار شماره‌ی ۱

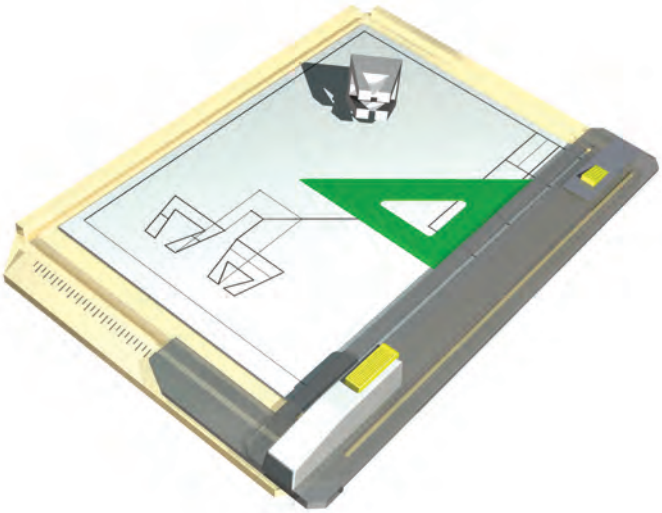

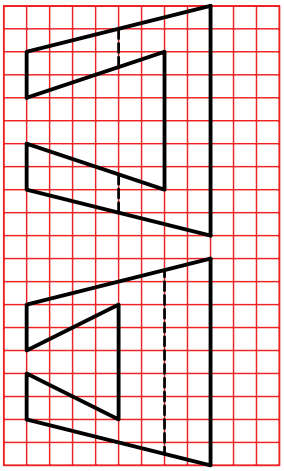

ترسیم نمای سوم با استفاده از خط کمکی ۴۵ درجه

(۲۰ دقیقه)

جدول ابزار

نام ابزار	مشخصات فنی	نام ابزار	مشخصات فنی
میز نقشه‌کشی	حداقل ۷۰ × ۵۰	پاک‌کن	نرم
خط‌کش تی	ثابت	کاغذ	A۳
گونیا	۶۰° – ۳۰° و ۴۵°	برس	مویی
چسب	نواری	لباس کار	روپوش سفید
مداد	HB	مدادنوکی	۰/۵
تراش	معمولی		

CarGeek.Live

CarGeek.Live

مراحل ترسیم

۱.

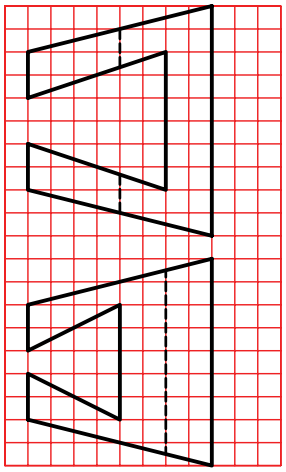

با رعایت اندازه‌ها، نقشــه‌ی زیر را روی کاغذ A۳ افقی رسم کنید.

توجه: هر مربع را برابر ۱۰ در نظر بگیرید.

– به نظر شما بدنه‌ی کلی این جسم چیست؟

۲.

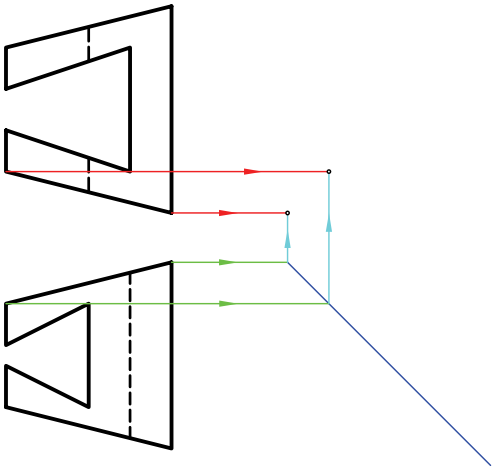

خط کمکی ۴۵ درجه را در جایی دلخواه رسم کنید.

– از همــه‌ی نقاط موجود در نمای روبه‌رو رابط کنید. (به سمت راست).

–ازهمه‌ی نقاط موجوددرنمای افقی به‌سمت‌راست‌رابط کنید.

– پس از رسیدن به خط ۴۵ درجه به سمت بالا بروید.

۳.

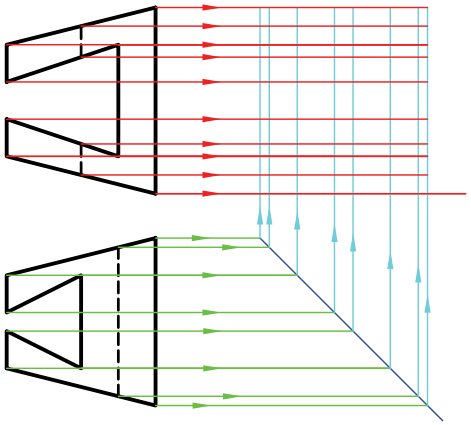

همه‌ی نقاط به‌وجود آمده از برخورد خط‌های رابط در نمای نیمرخ را مشخص کنید.

– تعداد این نقطه‌ها چند تا است؟

آیــا فکر می‌کنیــد همه‌ی این نقطه‌ها جــزء نمای نیمرخ است؟

۴.

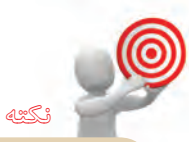

نقشه‌ی کامل‌شده را برای تأیید و ارزشیابی به هنرآموز محترم خود نشان دهید.

نکته

در صورتی که کارهای ترســیمی شــما دقیق نباشند، نقشه بی‌ارزش است.

CarGeek.Live

CarGeek.Live

روش‌های مجهول‌یابی

این روش‌ها به دو دسته تقسیم می‌شود:

- **الف) روش‌های ذهنی**
- **ب) روش‌های علمی**

روش‌های ذهنی خود سه دسته هستند.

۱. تجسم جسم با توجه به یک نما

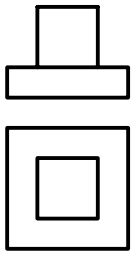

در ایـــن روش تنها با نگاه کردن به یکی از نماها، مانند نمای روبه‌رو، باید اجسامی را تصور کنید که نمای روبه‌روی آن‌ها با نمای موجود مطابقت کند. ســـپس با نگاه کردن به نمای دوم (که در اینجا نمای افقی است)، تصورات خود را بررسی کنید.

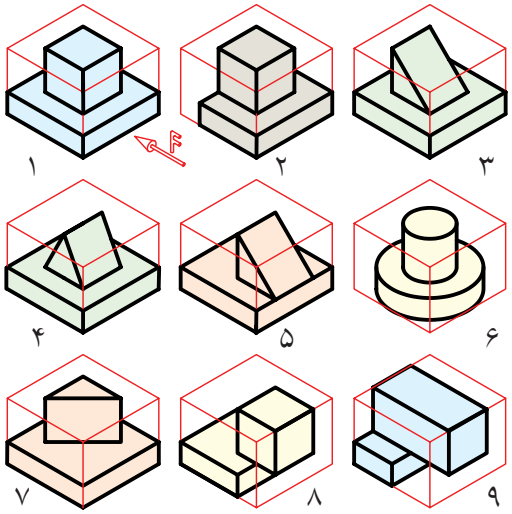

چند نمونه از آنچه که می‌توانید در نظر خود مجســـم کنید در شـــکل می‌بینید. اگر آمادگی ندارید اجسام را به خاطر بســـپارید، می‌توانید که سه‌بعدی آن‌ها را به صورت دست آزاد ترســـیم کنید. در این صورت، مقایسه و تصمیم‌گیری آسان‌تر خواهد شد.

تجسم قطعه فقط با توجه به نمای روبه‌رو

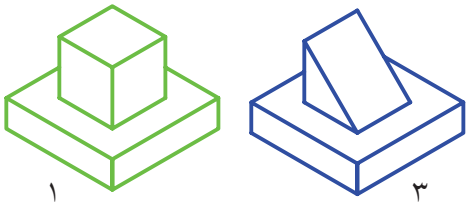

در شکل‌های ارائه‌شده، نه شکل از بی‌شمار اجسامی را که تنهـــا با در نظر گرفتن یک نمـــای آن می‌توان تصور کرد، می‌بینید. بـــا مطابقت آن‌ها با نمای افقـــی، در می‌یابید که چون شـــماره‌های ۱ و ۳ با نمای افقی سازگار است، پس آن‌ها، دوجواب درست خواهند بود.

بـــه این ترتیـــب، نمای مجهول، یعنی نمـــای نیمرخ، یکی از دو پاســـخ زیر خواهد بود. البته برای این نقشـــه‌ها تنها پاسخ‌های قابل تصور همین دو تصویر نخواهد بود.

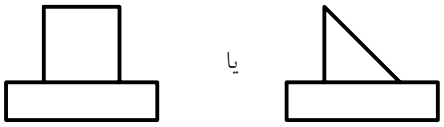

کامل‌شده‌ی نقشه، در شکل زیر دیده می‌شود.

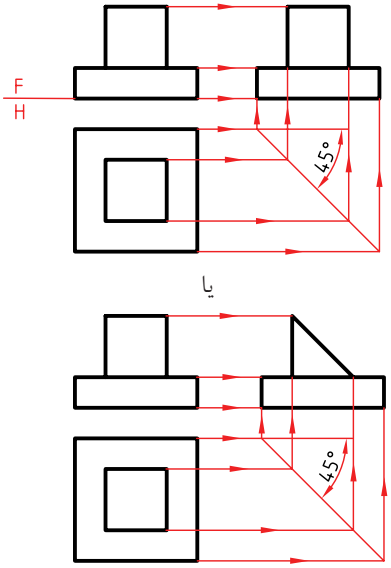

CarGeek.Live

CarGeek.Live

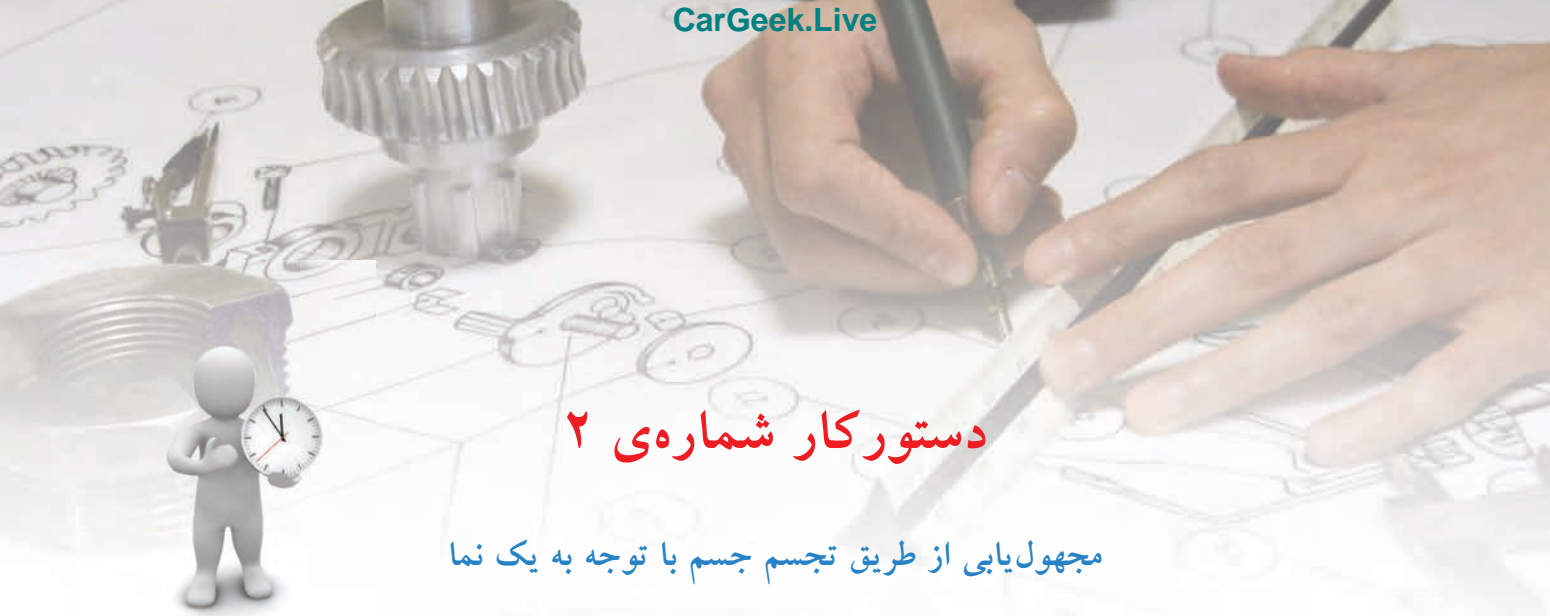

دستورکار شماره‌ی ۲

مجهول‌یابی از طریق تجسم جسم با توجه به یک نما

(۲۰دقیقه)

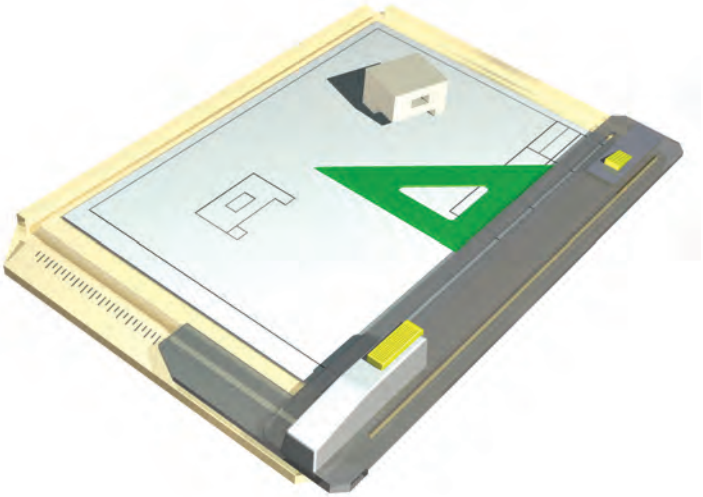

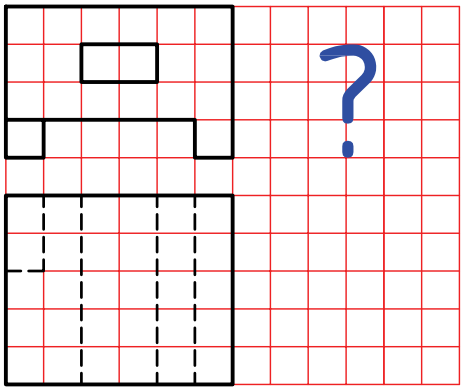

جدول ابزار

نام ابزار	مشخصات فنی	نام ابزار	مشخصات فنی
میز نقشه‌کشی	حداقل ۷۰ × ۵۰	پاک‌کن	نرم
خط‌کش تی	ثابت	کاغذ	A۳
گونیا	۶۰° - ۳۰° و ۴۵°	برس	مویی
چسب	نواری	لباس کار	روپوش سفید
مداد	HB	مدادنوکی	HB
تراش	معمولی		

CarGeek.Live

CarGeek.Live

مراحل ترسیم

۱.

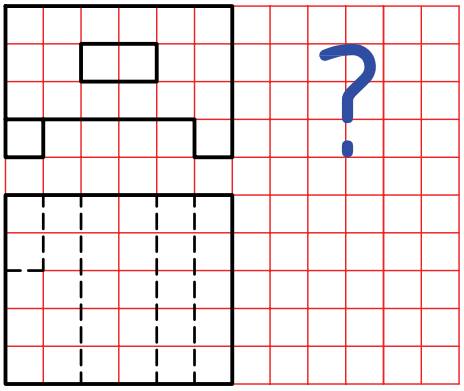

نقشه‌ی داده‌شده را روی یک برگ کاغذ A۴ افقی رسم کنید.

– هر مربع را برابر ۱۰ در نظر بگیرید.

۲.

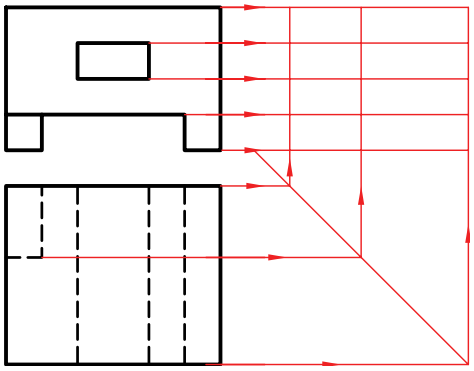

خط ۴۵ درجه‌ی کمکی را رسم کنید.

– از همه‌ی نقاط نمای زیر به سمت راست خطوط رابط رسم کنید.

– از همه‌ی نقاط نمای افقی به سمت راست خطوط رابط را رسم کنید تا به خط ۴۵ درجه برسید.

– از خط ۴۵ درجه به سمت بالا خطوط رابط رسم کنید.

۳.

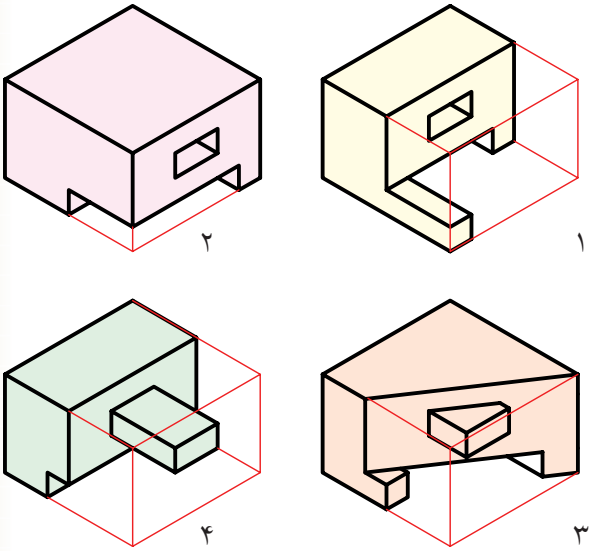

حال با توجه به نمای روبه‌رو (یا نمای افقی)، اجسامی را تصور کنید.

در شکل، چند نمونه از آنچه که می‌توانید در ذهن مجسم کنید می‌بینید.(با توجه به نمای روبه‌رو).

۴.

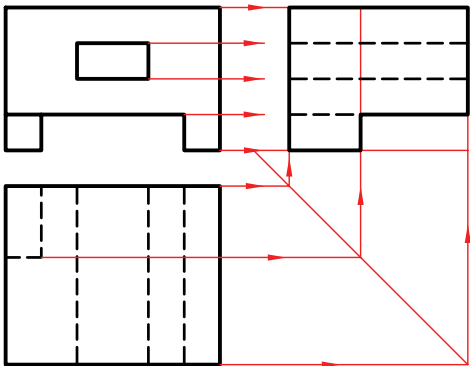

اکنون نمای افقی را با هریک از اجسام که در ذهن خود ساخته‌اید مطابقت دهید. می‌بینید که قطعه‌ی تصورشده در شکل شماره‌ی ۲ می‌تواند پاسخ درست باشد. پس نقشه را مطابق شکل کامل کنید.

CarGeek.Live

CarGeek.Live

۲. ساخت جسم

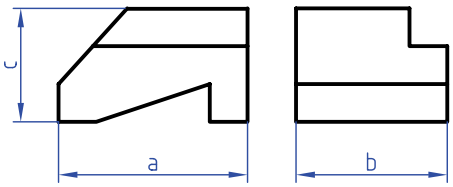

در این روش می‌توانید مستقیماً به ساختن جسم با توجه به نماهای موجود اقدام کنید. به شکل زیر نگاه کنید. نمای جانبی و روبه‌رو از جسمی داده شده است.

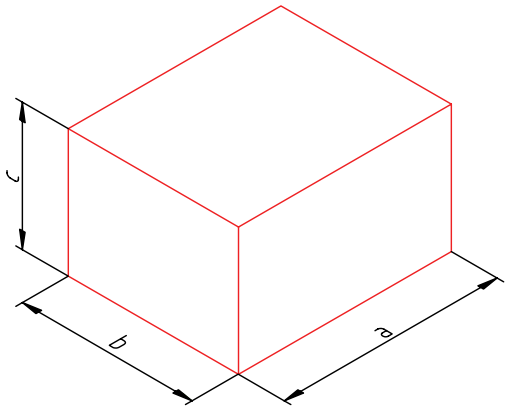

برای ساختن جسم می‌توانید از موادی مانند خمیر مجسمه‌سازی، فوم (یونولیت)، چوب،... و هر چیز دیگر که بتوانید به آن شکل دهید استفاده کنید. یک راه هم ترسیم تصویر مجسم (ایزومتریک) است که اغلب به آن بسنده می‌شود. برای نمونه، مکعب‌مستطیلی به ابعاد a، b و c از یونولیت آماده می‌کنیم.

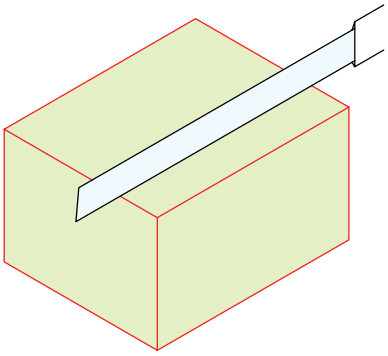

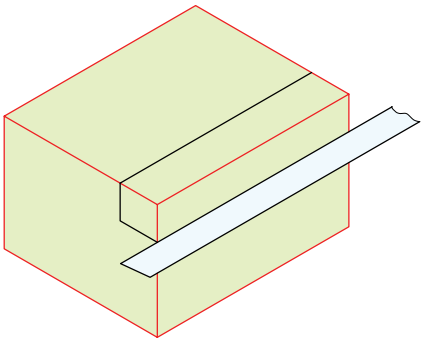

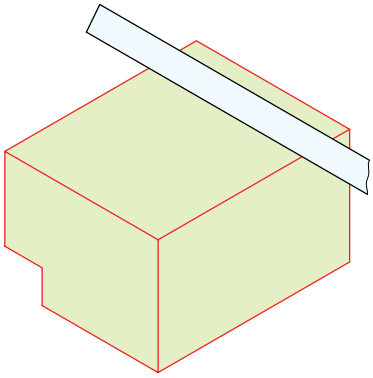

– به کمک ابزار برنده (مانند چاقوی موکت‌بری) شروع به جدا کردن قسمت‌های اضافی می‌کنیم[1]. این کار را به ترتیب شکل‌های داده‌شده انجام می‌دهیم.

۱. توجه، مراحل ساخت جسم، نباید روی میز نقشه‌کشی انجام شود، زیرا احتمال خراشیده شدن میز هست. می‌توانید کار را در جای دیگر انجام دهید یا زیر دستتان تخته‌ای قرار دهید.

CarGeek.Live

CarGeek.Live

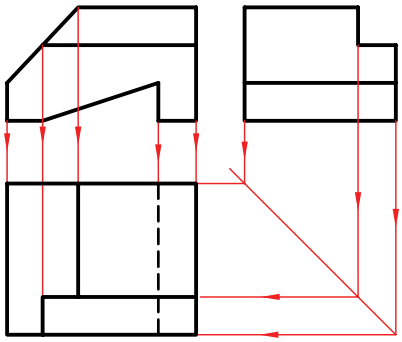

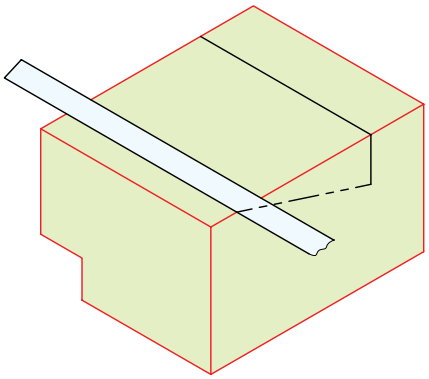

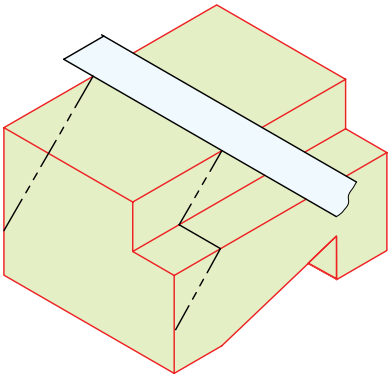

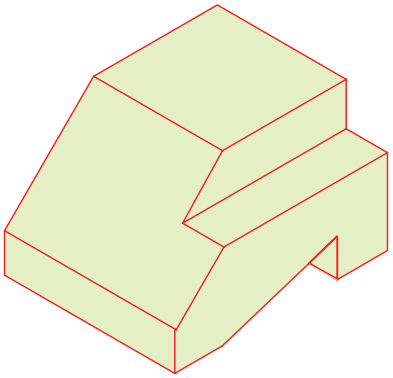

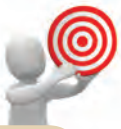

به این ترتیب با توجه به جسم ساخته شده، نمای افقی را ترسیم می‌کنیم. البته خطوط رابط هم، با دقت کافی، نقاط مربوط به نمای افقی را خواهند داد.

نکته

ممکن است در برش یونولیت بارها دچار اشتباه شوید و یا جسمی را که می‌سازید نادرست باشد، ولی پس از چند بار کوشش و خطا، سرانجام به نتیجه‌ی خوبی می‌رسید.

زمان‌هایی پیش می‌آید که شما نمای مجهول را یافته و ترسیم کرده‌اید، اما با ساختن جسم، کاملاً مطمئن می‌شوید که تجسم و کار ساخت درست بوده است. یا گاهی متوجه نکته‌ای می‌شوید که راهنمای شما همین جسم ساخته‌شده است. به‌علاوه می‌توانید آن را برای کسی توضیح دهید. در آن صورت ساختن جسم بسیار مفید خواهد بود.

همه‌ی این کارها، با ترسیم سه‌بعدی هم ممکن و ساده‌تر است. ولی به هر حال جسم حقیقی توانایی‌های زیادی دارد.

CarGeek.Live

CarGeek.Live

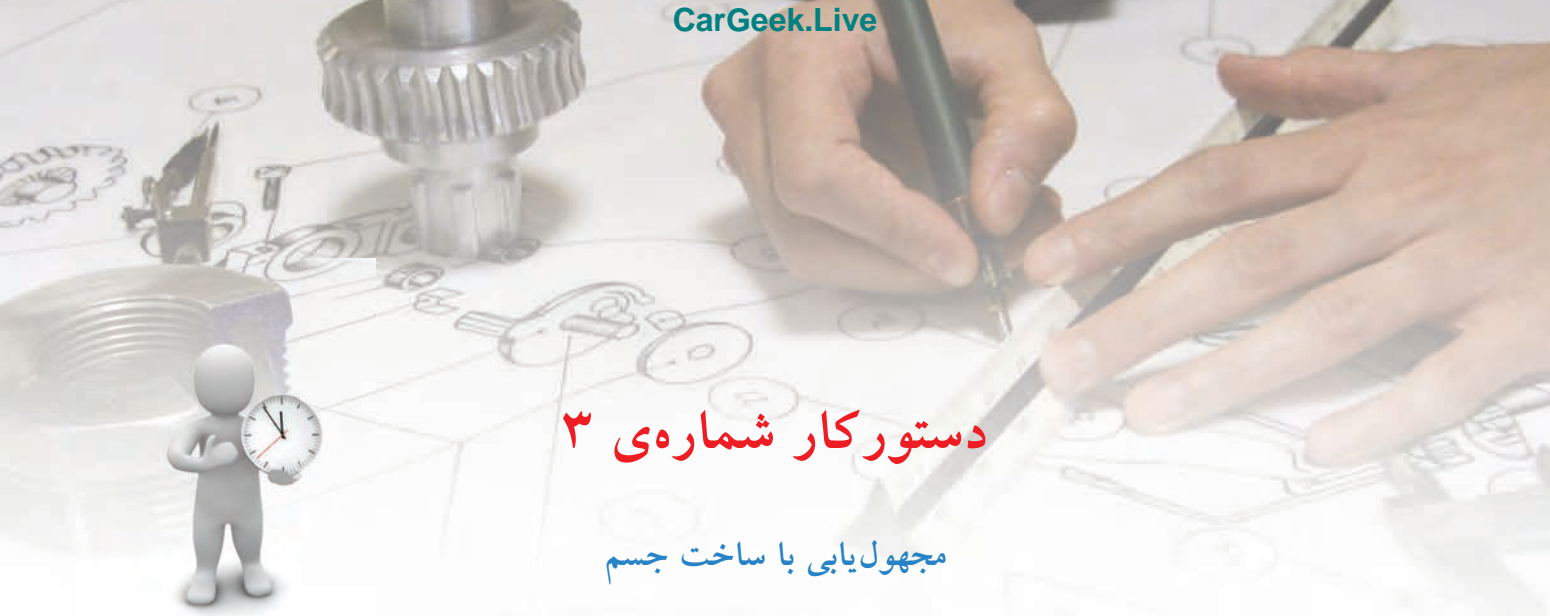

دستورکار شماره‌ی ۳

مجهول‌یابی با ساخت جسم

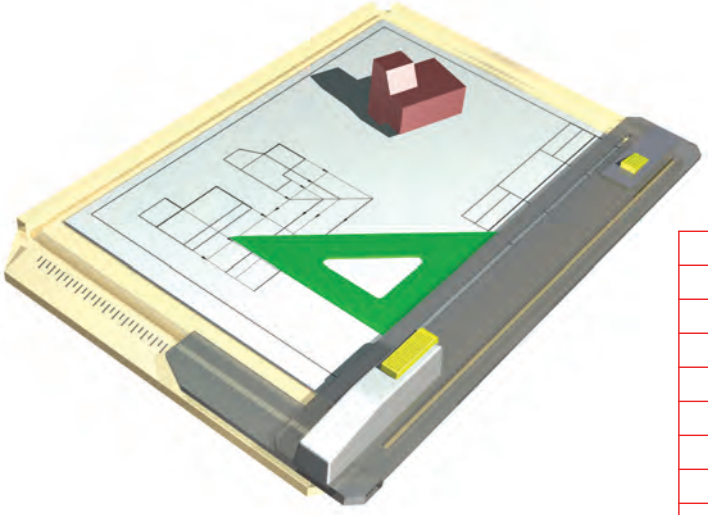

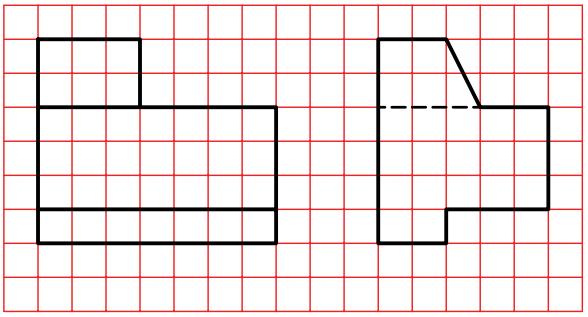

(دقیقه ۳۰)

جدول ابزار

نام ابزار	مشخصات فنی	نام ابزار	مشخصات فنی
یونولیت	۲۰۰×۶۰×۵۰	خط‌کش	فلزی کوچک
تیغ موکت‌بری	کوچک	گونیا	نجاری
تخته‌ی زیر کار	۱۰× ۲۰۰ × ۳۰۰	لباس کار	روپوش سفید

CarGeek.Live

CarGeek.Live

مراحل ترسیم

۱.

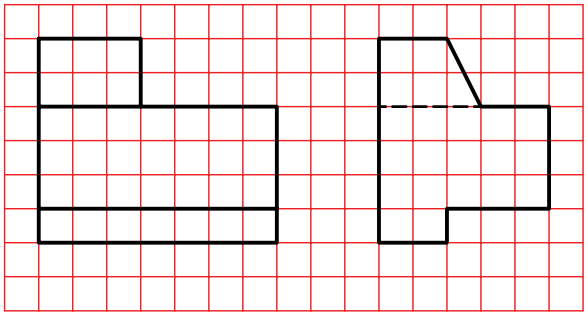

کاغذ A۴ را به صورت افقی بچسبانید.

– نماهــای موجود را با در نظــر گرفتن هر مربع برابر ۱۰ رسم کنید.

۲.

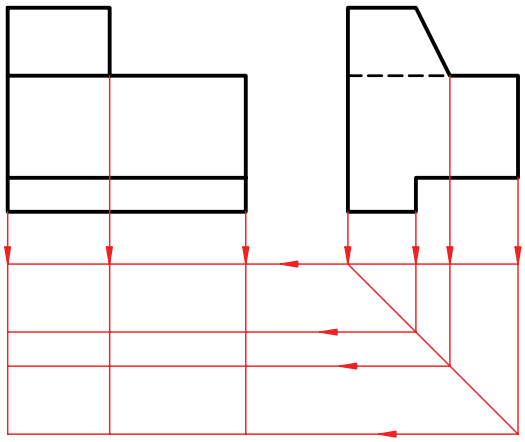

خط ۴۵ درجه بکشید.

– مجموعــه‌ی نقاط مربوط به مجهول را با کمک خط°۴۵ تعیین کنید.

اگر می‌توانید به کمک تجسم و آنچه که تاکنون انجام داده‌ایــد به نمای مجهول برســید کار را تمــام کنید، و به ساخت جسم دیگری بپردازید. در غیر این‌صورت، مراحل بعدی را ادامه دهید.

۳.

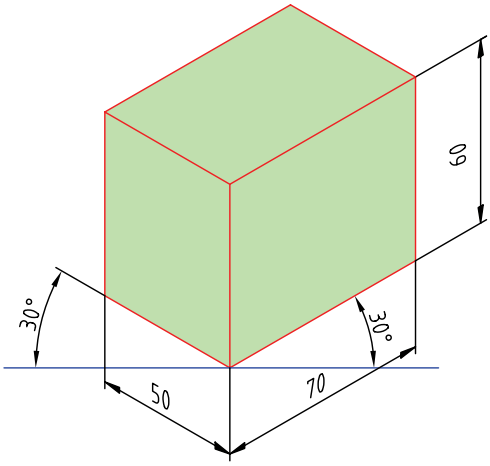

محورهای ۳۰ درجه‌ی ایزومتریک را ترسیم کنید.

– مکعب‌مستطیلی به ابعاد ۶۰ × ۵۰ × ۷۰ رسم کنید.

۴.

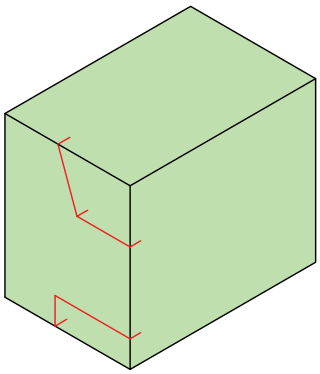

اکنــون باید با ترســیم خط‌های لازم کوشــش کنید که جسم مورد نظر را در این جعبه‌ی رسم‌شده بسازید. جزئی از کار در شکل انجام شده است.

۵.

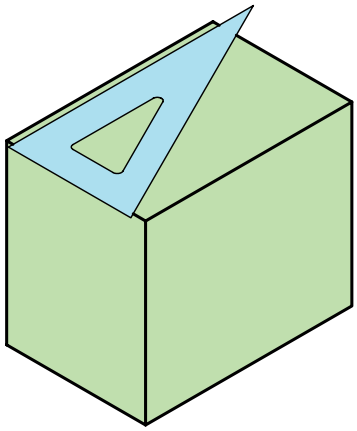

یک تکه یونولیت بردارید و به کمک گونیا طولی برابر ۷۰ مشخص کنید. برای این کار می‌توانید با مداد و با کمک گونیا خطوطی بسیار کمرنگ و نازک روی یونولیت و در

CarGeek.Live

CarGeek.Live

فاصله‌ی ۷۰ از سر آن ترسیم کنید. راه ساده آنکه دو بار، درازای ۷۰ را مشخص کنید و سپس آن‌ها را به هم وصل کنید. یا آنکه با نگه‌داشتن گونیا در شرایط شکل، به فاصله‌ی ۷۰ را ترسیم کنید.

– این کارها را با خط‌کش فلزی و گونیای نجاری هم می‌توانید انجام دهید.

– این خط را در چهار سمت یونولیت ترسیم کنید.

– یونولیت را روی تخته‌ی برش بگذارید.

– دقت کنید به هیچ عنوان روی میز نقشه‌کشی یا تخته‌رسم یونولیت را برش ندهید.

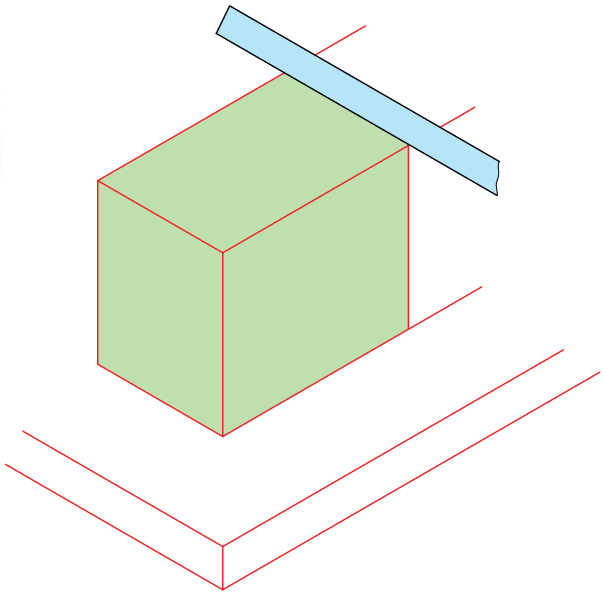

۶.

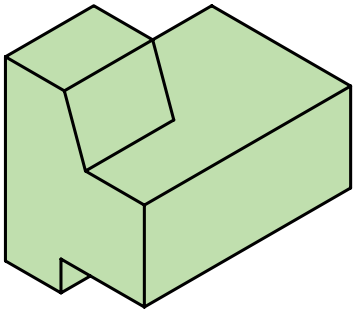

به کمک تیغه‌ی برش، با دقت کامل، مکعب‌مستطیلی به طول ۷۰ را جدا کنید.

– بر گونیایی بودن حرکت کردن تیغه کاملاً نظارت و دقت داشته باشید.

– اکنون می‌توانید با دقت شروع به برش یونولیت کنید.

– روشن است که باید با برش‌های مناسب جسم را بسازید. اما این ساخت باید با دقت و فکر انجام گیرد تا به قطعه‌ی مورد نظر برسید.

– هرگز برشی را بدون فکر کردن لازم انجام ندهید.

پس از اتمام مراحل برش، می‌توانید نمای افقی را از روی مدل به‌دست آمده ترسیم کنید.

۷.

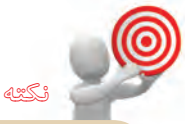

نقشه‌ی کامل‌شده را برای تأیید و ارزشیابی به هنرآموز محترم خود ارائه دهید.

نکته

هرگز کارهای برش را روی میز نقشه‌کشی انجام ندهید.

به هیچ عنوان هنگام برش از لوازم نقشه‌کشی استفاده نکنید و در صورت نیاز، تنها با خط‌کش فلزی و گونیای نجاری کار کنید.

CarGeek.Live

CarGeek.Live

۳.

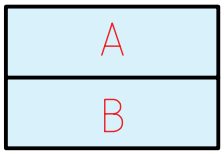

استفاده از اختلاف سطح

به شـــکل زیر نگاه کنید. شـــکل مستطیلی را نشان می‌دهد که خط میانی آن را به دو بخش تقسیم کرده است: بخش A و بخش B.

این خط چرا به وجود آمده است؟

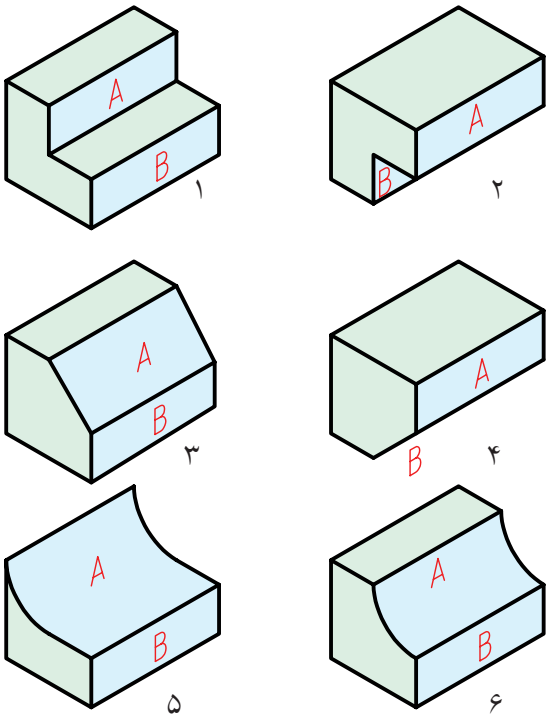

این خط به دلیل اختلافی که بین دو سطح A و B دیده می‌شـــود به وجود آمده است. به شکل‌های زیر نگاه کنید. هریک ازاین حالت‌ها ممکن است. بسیاری از حالت‌های دیگر هم وجود دارد.

به این ترتیب برای شـــکل موجود هریک از قطعات ممکن خواهد بود.

با نگاهی به نمای دوم متوجه خواهید شدکه کدام‌یک از گزینه‌ها درســـت اســـت. فرض کنید نمای دوم مطابق شکل است.

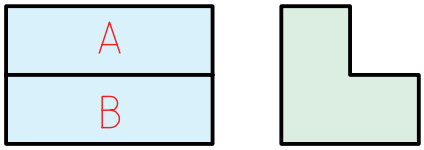

در این صورت تنها گزینه‌ی مناسب، شماره‌ی ۱ خواهد بود. پاسخ نیز داده شده است.

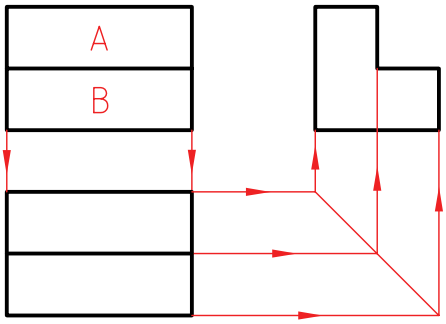

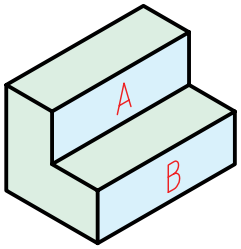

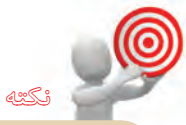

هر خط در نقشه، نماینده‌ی یک اختلاف است.

CarGeek.Live

CarGeek.Live

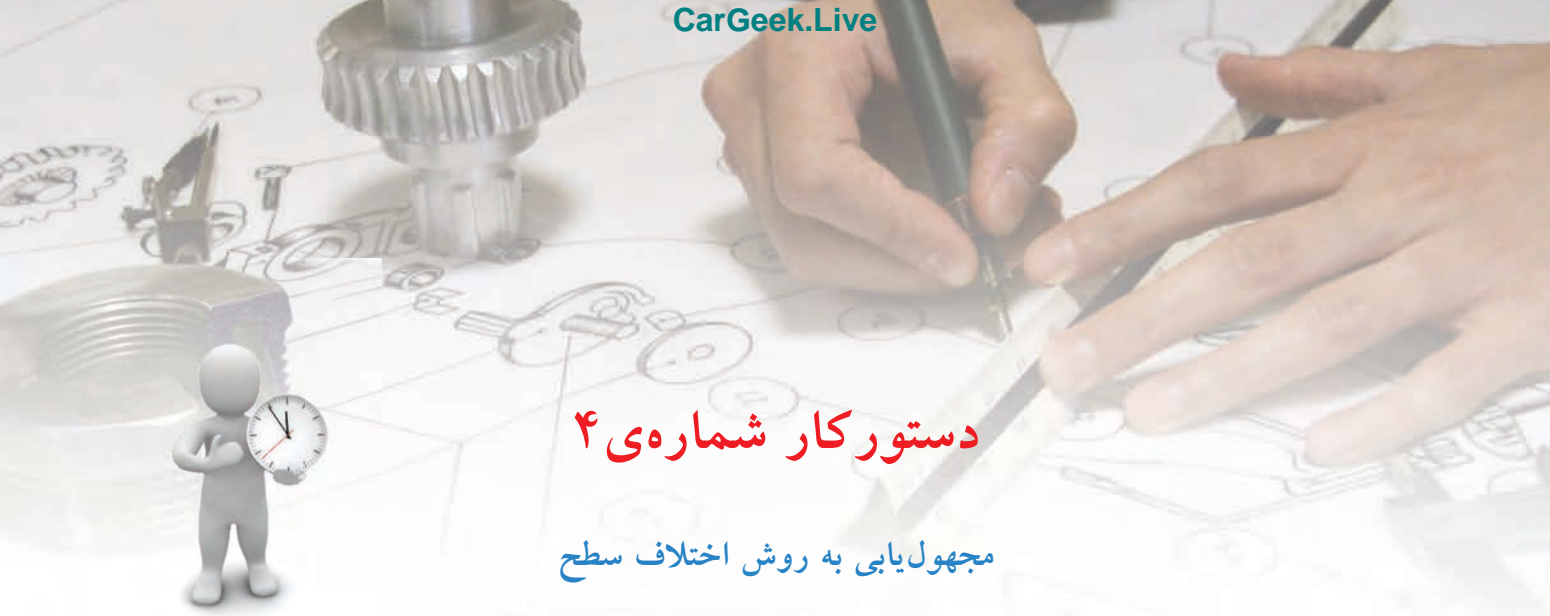

دستورکار شماره‌ی ۴

مجهول‌یابی به روش اختلاف سطح

(۱۵دقیقه)

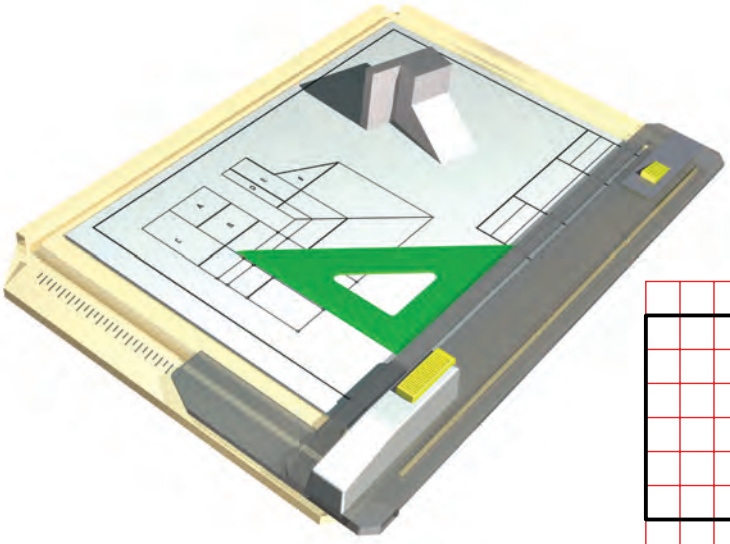

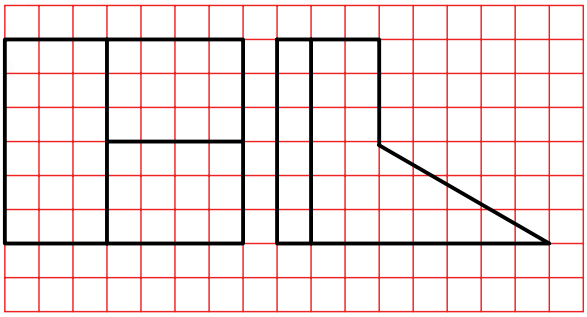

جدول ابزار

نام ابزار	مشخصات فنی	نام ابزار	مشخصات فنی
میز نقشه‌کشی	حداقل ۷۰ × ۵۰	تراش	معمولی
خط‌کش تی	ثابت	کاغذ	A۴
گونیا	۶۰° – ۳۰° و ۴۵°	برس	مویی
پاک‌کن	نرم	قیچی	کوچک
مداد	HB	لباس کار	روپوش سفید
چسب	نواری		

CarGeek.Live

CarGeek.Live

مراحل ترسیم

۱.

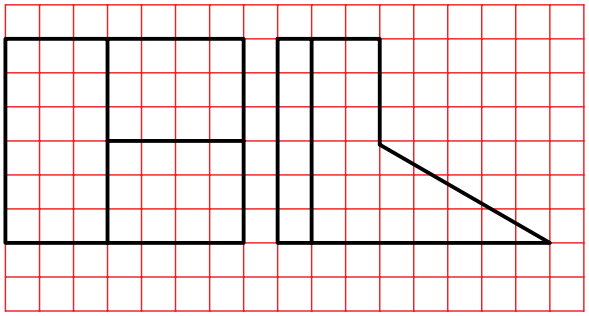

کاغذ A۴ را به صورت افقی بچسبانید. با درنظر گرفتن هر مربع برابر ۱۰، نقشه‌ی زیر را ترسیم کنید.

۲.

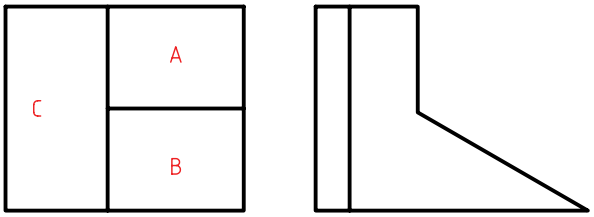

سطوح موجود در نمای روبه‌رو را نام‌گذاری کنید. برای نمونه شکل نام‌گذاری شده است. همان‌گونه که مشاهده می‌کنید رویه‌های A، B و C هر کدام اختلافی با دیگری دارند دلیل آن هم خطوط بین آن‌ها است.

۳.

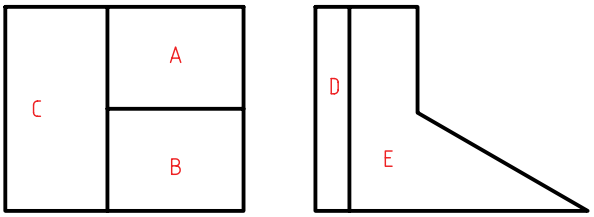

اکنون در نمای نیمرخ نام‌گذاری را ادامه دهید. در این نما هم به دلیل اختلافی که بین سطوح وجود دارد، خط‌ها به‌وجود آمده‌اند.

۴.

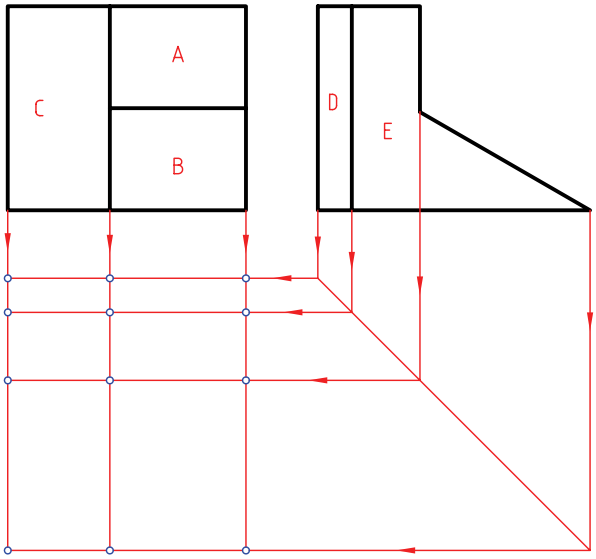

به کمک خط ۴۵ درجه، نقاط نمای مجهول را به‌دست آورید.

– آیا همه‌ی نقطه‌های مشخص‌شده جزء پاسخ هستند؟

– اکنون مجهول را به‌دست آورید و با هنرآموز محترم خود مشورت کنید.

۵. نقشه‌ی کامل‌شده را برای تأیید و ارزشیابی به هنرآموز محترم خود ارائه دهید.

CarGeek.Live

CarGeek.Live

روش‌های علمی، تجزیه

منظور از تجزیه آن است که اجزای سازنده‌ی یک جسم را بـه صورت جدا از هم در آوریم و آنگاه مجهول هر جزء را به تنهایی به دسـت آوریم. سپس از به هم پیوستن این تصاویر جزئی به نمای کلی برسیم.

به این ترتیب، یک جسم:

- **قابل تجزیه به خطوط تشکیل‌دهنده‌ی آن است.**
- **قابل تجزیه به صفحات سازنده‌ی آن است.**
- **قابل تجزیه به حجم‌های به وجود آورنده‌ی آن است.**

تجزیه‌ی خط

به دو نمای داده‌شده از یک جسم نگاه کنید.

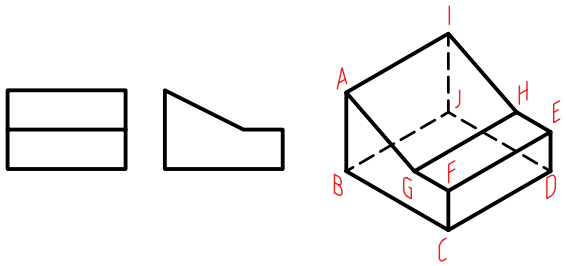

در این مورد جسـم به خط‌های تشکیل‌دهنده‌ی آن تجزیه می‌شود.

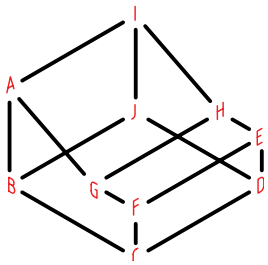

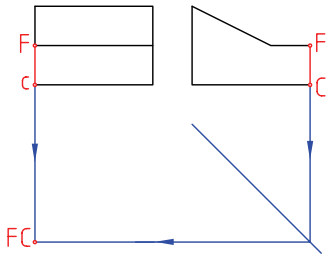

در شکل زیر یک مورد از خط‌ها در نظر گرفته‌شده است. نمـای افقی این خط یک نقطه اسـت که به کمک خط‌های رابط به‌دست آمده است.

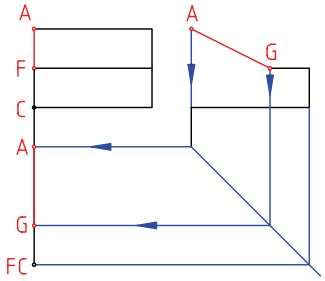

اکنون می‌توان یک خط دیگر را برگزید ونمای سوم آن را پیدا کرده به همین ترتیب می‌توان خط‌ها را یک به یک در نمای مجهول (نمای افقی) تعیین کرد.

تجزیه‌ی سطح

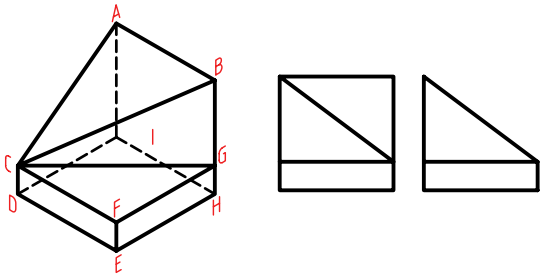

به دو نمای داده‌شده نگاه کنید.

این جسم را می‌توان به صفحه‌های تشکیل‌دهنده‌ی آن تجزیه کرد.

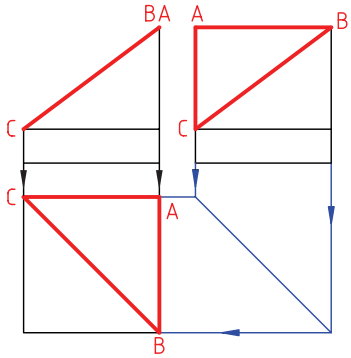

در شـکل زیر تنها یـک صفحه از مجموعـه صفحه‌های سـازنده‌ی جسـم را درنظر گرفته‌ایم. مشاهده می‌کنید که نمای افقی مثلث ABC به سادگی به‌دست می‌آید.

CarGeek.Live

CarGeek.Live

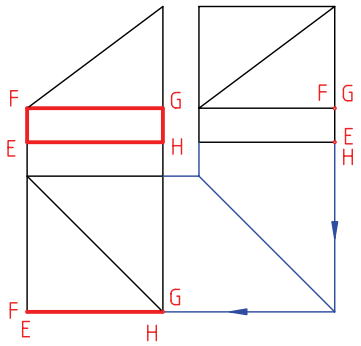

اکنون می‌توان سطح دیگری از جسم را درنظر گرفت و به همان ترتیب، نمای افقی را به‌دست آورد. این کار تا آخرین صفحه ادامه دارد.

تجزیه‌ی حجم

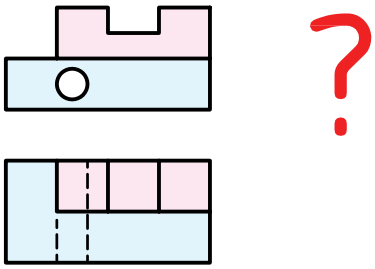

در این روش باید جسم مورد نظر را به حجم‌های جزئی تشکیل‌دهنده‌ی آن تجزیه کرد. به نظر می‌رسد که در مراحل ساده، این بهترین حالت تجزیه باشد. به جسم زیر نگاه کنید. آن را به دو قسمت تجزیه کرده‌ایم.

این دوقسمت در شکل زیر دیده می‌شود. به این ترتیب یک مسئله با جزئیات بیشتر را به دو مسئله با جزئیات کمتر تجزیه کرده‌ایم.

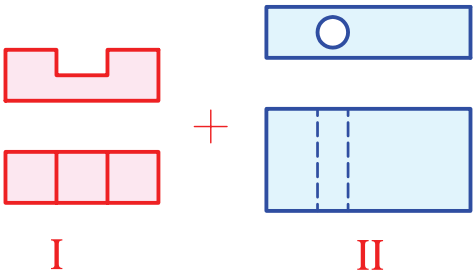

ابتدا دو نمای قسمت یک را در نظر می‌گیریم و نمای مجهول را به دست می‌آوریم.

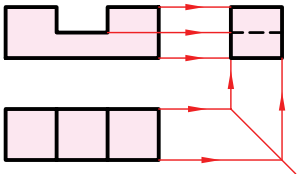

سپس برای بخش دوم کار را انجام می‌دهیم. نمای مجهول این قسمت را هم تعیین می‌کنیم.

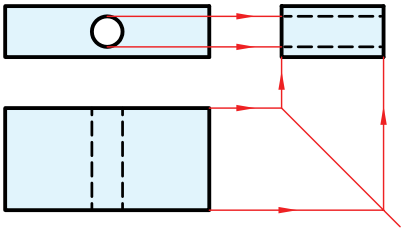

اکنون با ترکیب نماهای به‌دست‌آمده، نمای مجهول کامل را ترسیم می‌کنیم.

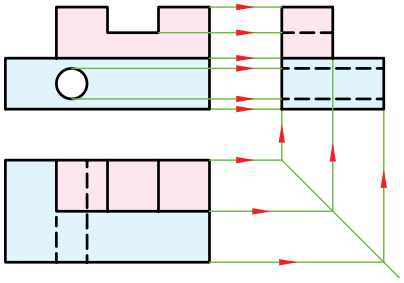

CarGeek.Live

CarGeek.Live

چکیده‌ی مطالب

اصول مجهول‌یابی

۱. ابتدا باید دو نمای موجود را با دقت بررسی کرد.

۲. کوشش شود که با توجه به این دو نما، شکل ساختمانی جسم درک شود. می‌توان برای درک جزئیات جسم، یکی از روش‌های ذهنی یا علمی و یا تلفیقی از هر دو روش را برگزید.

۳. در روش ذهنی تلاش می‌شود که با استفاده از توانایی تجسم و ابتکار شخصی، جسم را با توجه به:

الف) یک نما بسازیم.

ب) دو نما بسازیم.

ج) اختلاف سطح بسازیم.

۴. در روش علمی کوشش می‌شود که با تجزیه‌ی جسم به خط‌ها یا سطح‌ها یا احجام تشکیل‌دهنده‌ی آن، در مجموع نقشه‌های ساده‌تری به دست آورد و در واقع مسئله را جزءبه‌جزء حل کرد.

CarGeek.Live

CarGeek.Live

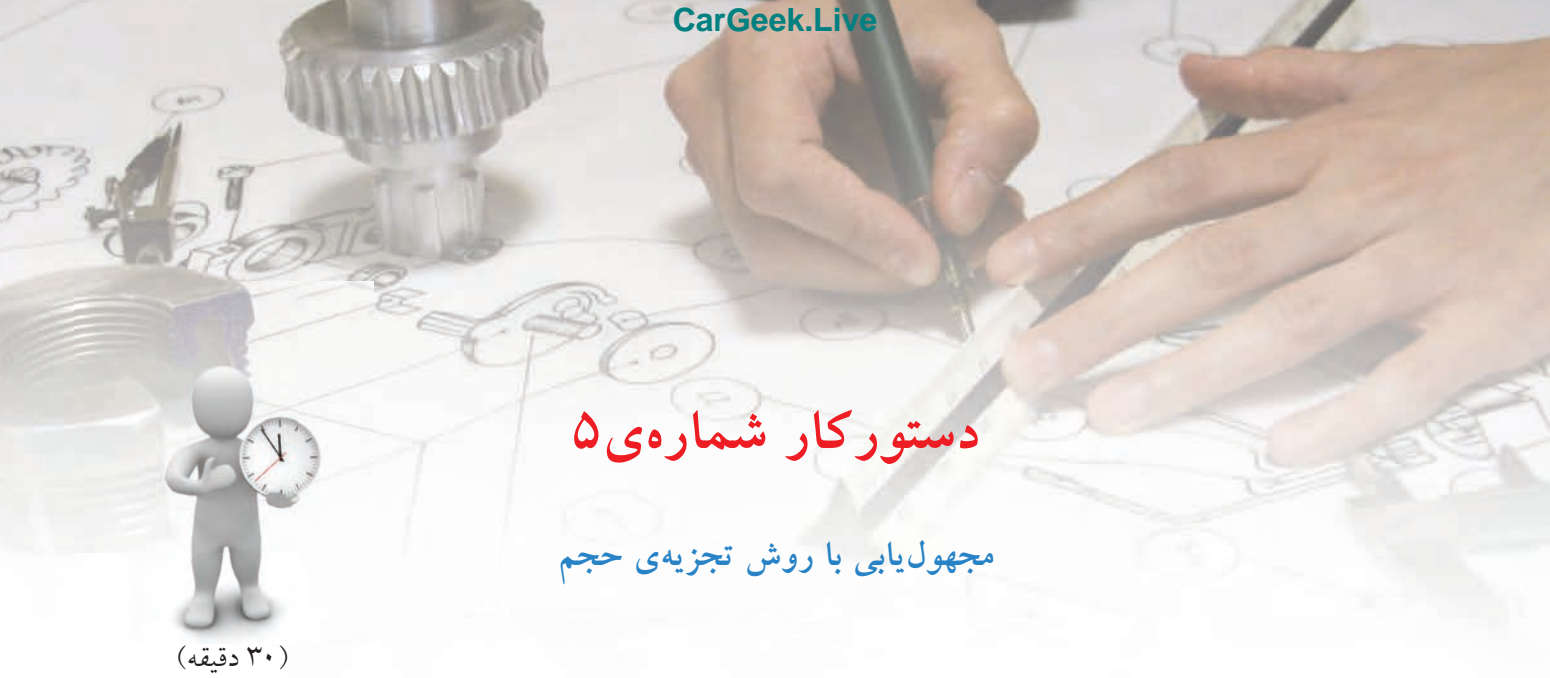

دستورکار شماره‌ی ۵

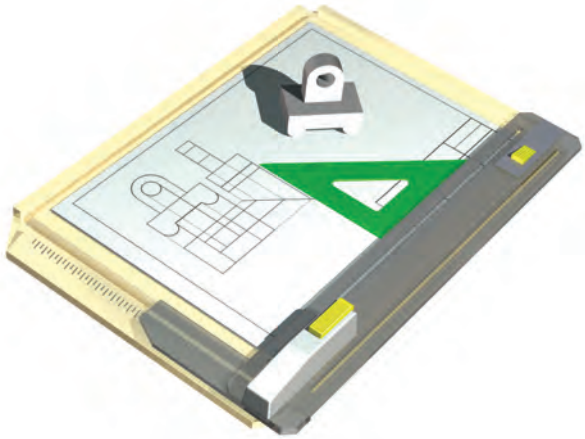

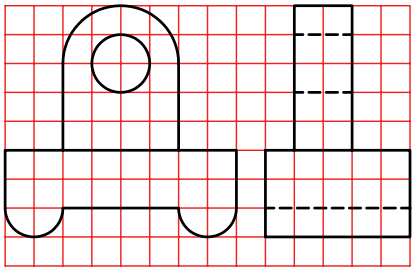

مجهول‌یابی با روش تجزیه‌ی حجم

(۳۰ دقیقه)

جدول ابزار

نام ابزار	مشخصات فنی	نام ابزار	مشخصات فنی
میز نقشه‌کشی	حداقل ۷۰ × ۵۰	تراش	معمولی
خط‌کش تی	ثابت	کاغذ	A۴
گونیا	۶۰° – ۳۰° و ۴۵°	برس	مویی
پاک‌کن	نرم	قیچی	کوچک
مداد	HB	لباس کار	روپوش سفید
چسب	نواری		

CarGeek.Live

CarGeek.Live

مراحل ترسیم

۱.

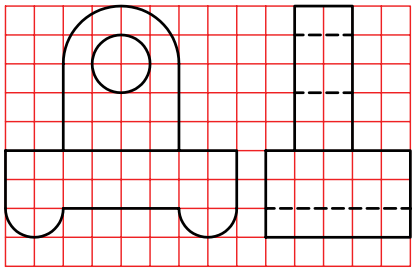

نمای داده‌شـــده را با در نظـــر گرفتن هر مربع برابر ۱۰ ترسیم کنید. کاغذ A۴ را به صورت افقی نصب کنید.

۲.

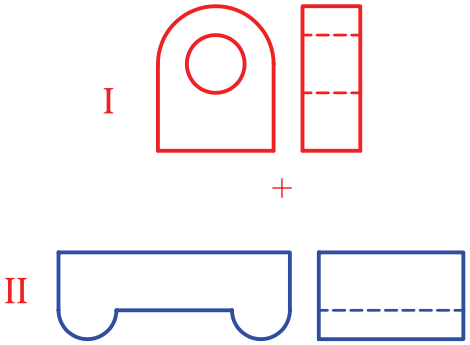

جسم را به دو بخش تقسیم کنید.

بهترین حالت آن اســـت که قســـمت بالا را یک جســـم و قسمت پایین را هم یک جسم در نظر بگیرید.

۳.

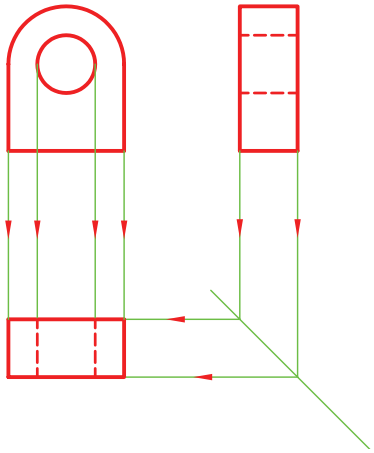

به این ترتیب، می‌توانید ابتدا نمای ســـوم بخش یکم را به کمک خط ۴۵ درجه به دست آورید.

۴ .

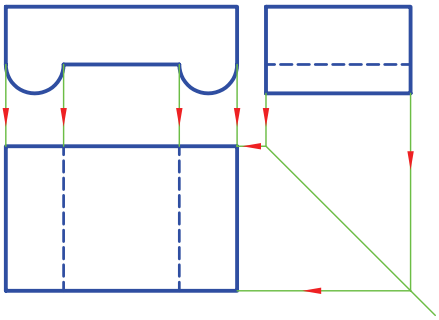

به همین ترتیب، نمای سوم بخش دوم را ترسیم کنید. نقاط لازم را به کمک خط ۴۵ درجه منتقل کرد.

۵. در این‌جا مجهول هر دو قسمت ترسیم شده است.

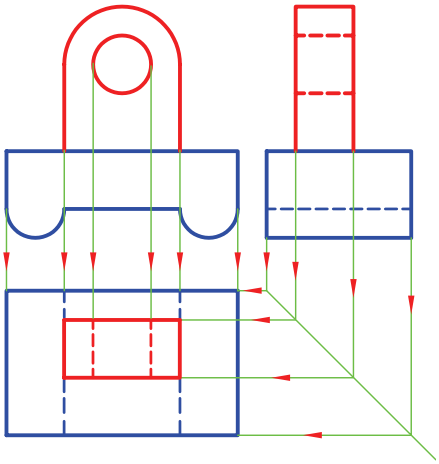

– نقشه را کامل کنید.

۶. نقشه‌ی کامل‌شده را برای تأیید و ارزشیابی به هنرآموز محترم خود ارائه دهید.

CarGeek.Live

CarGeek.Live

ارزشیابی پایانی

نظری

۱. منظور از مجهول‌یابی چیست؟

۲. مفهوم نقشه‌خوانی چیست؟

۳. روش‌های ذهنی در مجهول‌یابی کدام‌اند؟

۴. با ترسیم شکل با دست آزاد، چگونگی استفاده از یک نما در مجهول‌یابی را توضیح دهید.

۵. با ترسیم شکل دست آزاد، چگونگی استفاده از ساخت جسم را در مجهول‌یابی شرح دهید.

۶. با ترسیم شکل، چگونگی استفاده از اختلاف سطح را بیان کنید.

۷. روش‌های علمی کدام‌اند؟

۸. روش تجزیه‌ی خطوط را شرح دهید. (با ترسیم شکل دست آزاد)

۹. روش تجزیه‌ی سطوح را شرح دهید. (با ترسیم شکل دست آزاد)

۱۰. چگونگی تجزیه به حجم را با ترسیم شکل دست آزاد توضیح دهید.

CarGeek.Live

CarGeek.Live

عملی

۱.

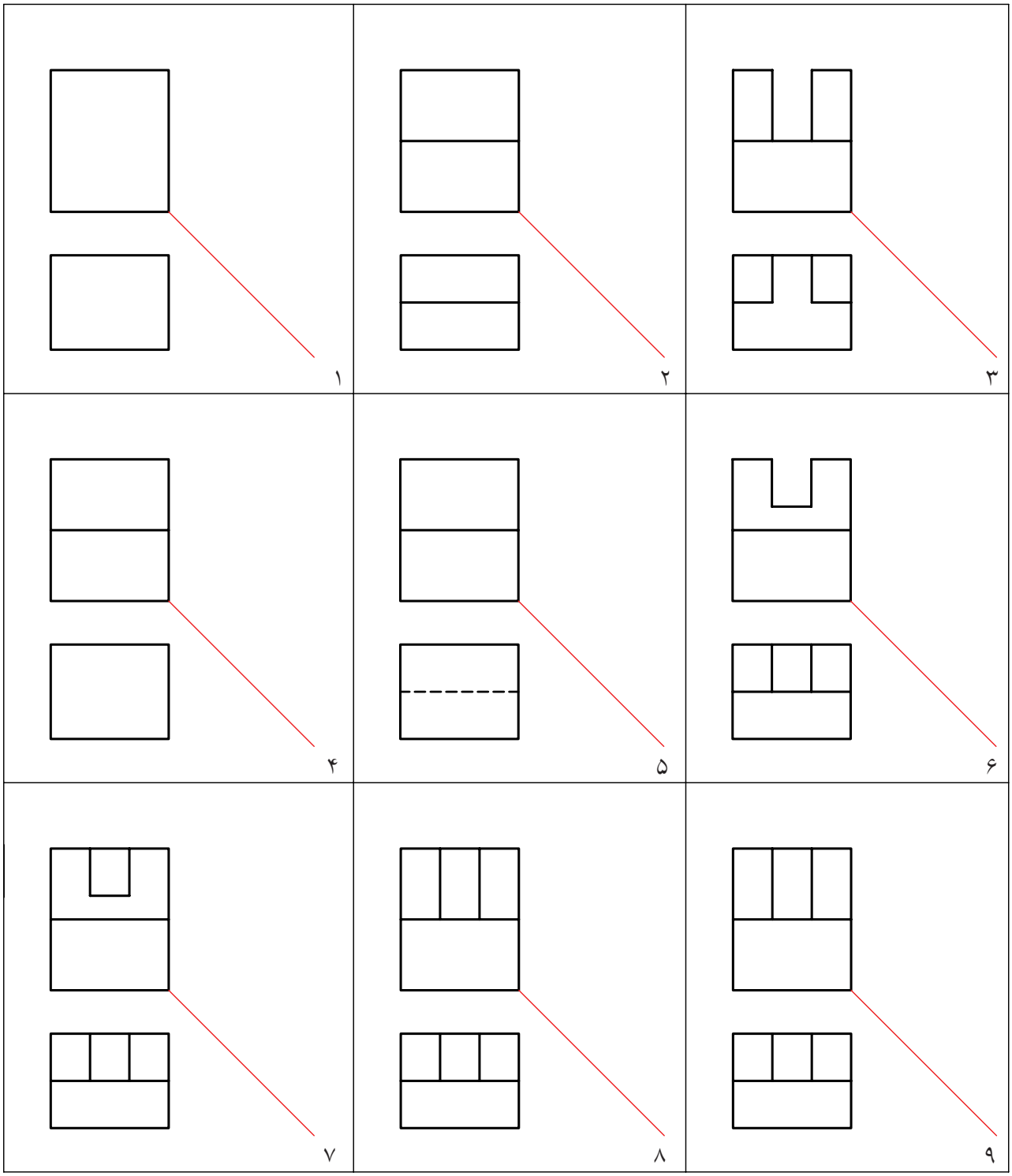

به هر روشی که مایل هستید نماهای مجهول را به دست آورید. (روی همین برگه)

CarGeek.Live

CarGeek.Live

۲.

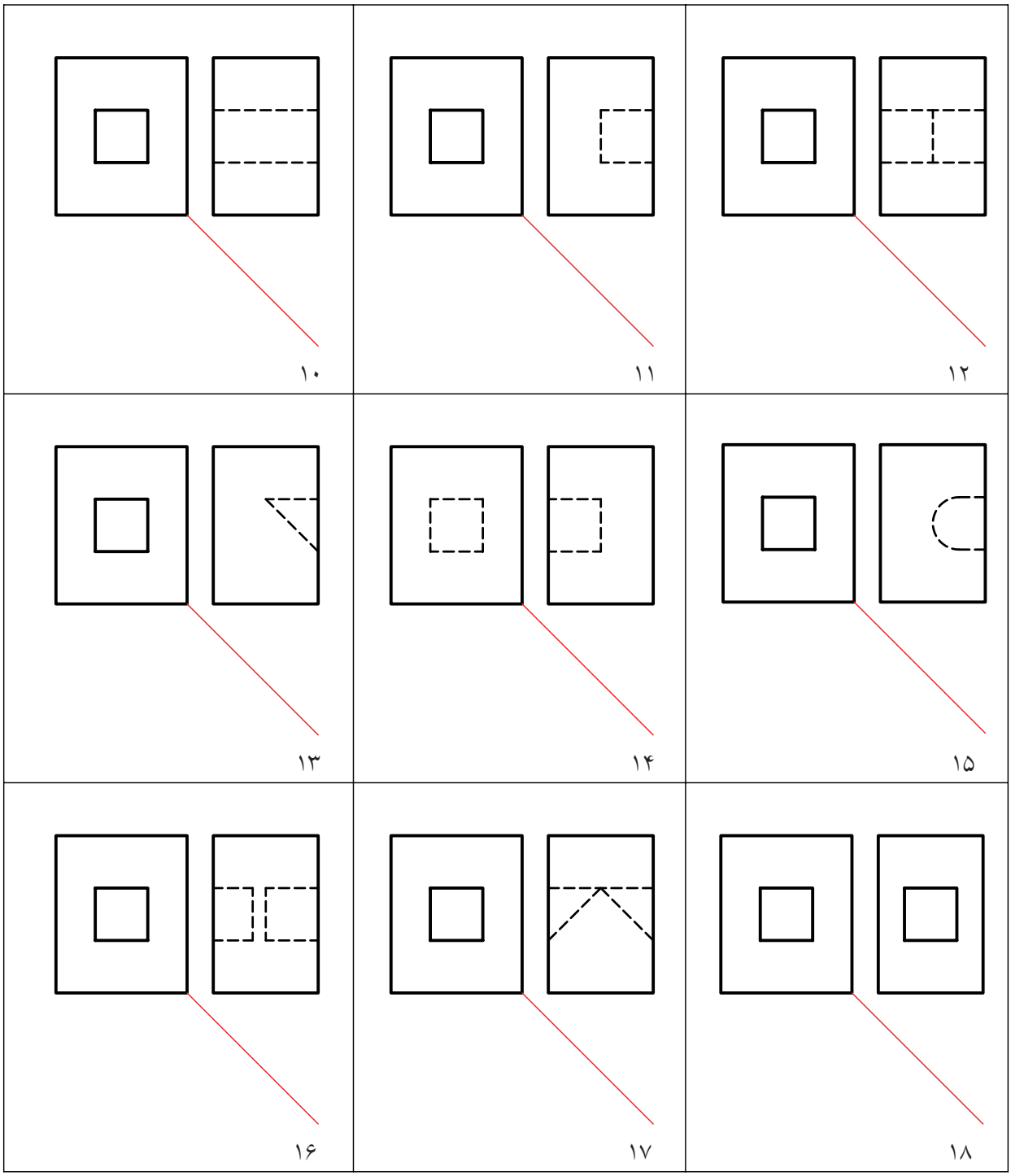

به هر روشی که مایل هستید، نماهای مجهول را به دست آورید. (روی همین برگه)

CarGeek.Live

CarGeek.Live

۳.

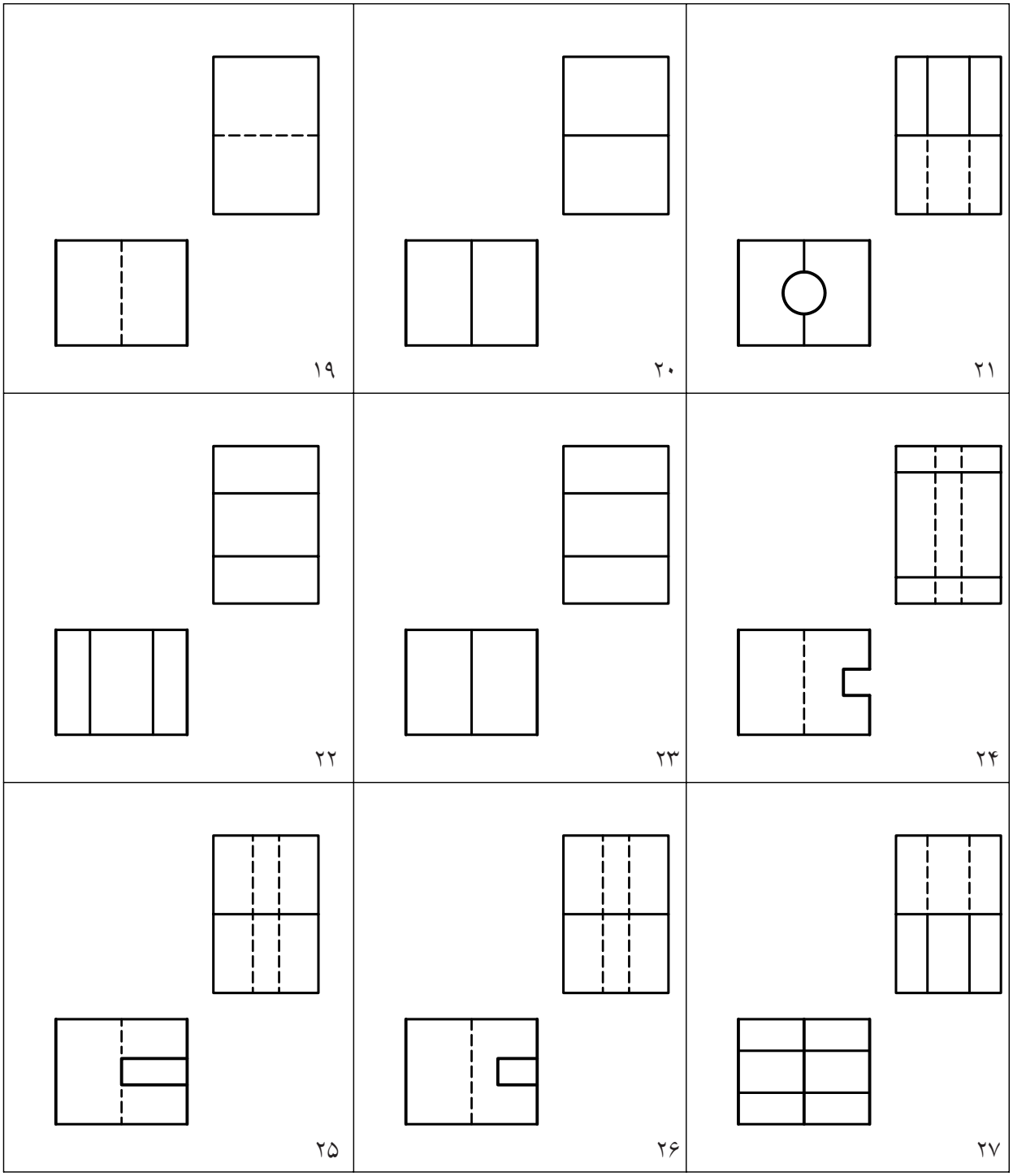

به هر روشی که مایل هستید، نماهای مجهول را به دست آورید. (روی همین برگه)

CarGeek.Live

CarGeek.Live

۴.

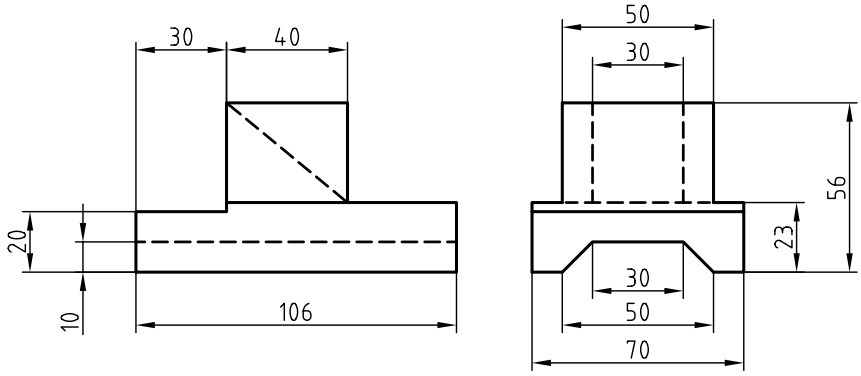

پس از ترسیم نماهای موجود، نمای افقی را تعیین کنید. ترسیم تصویر ایزومتریک هم لازم است.

۵.

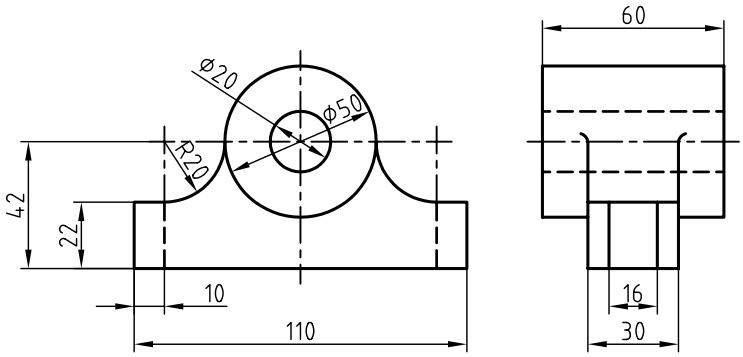

نمای افقی را ترسیم کنید. (پس از ترسیم دو نمای موجود).

۶.

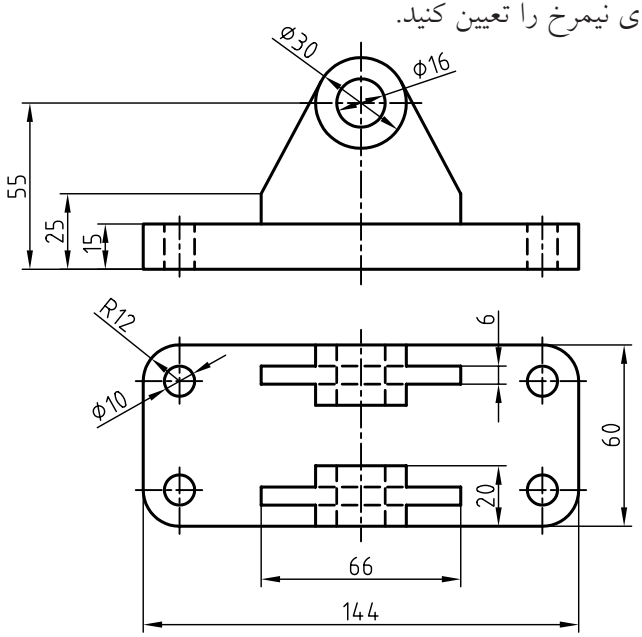

پس از ترسیم دو نما، نمای نیمرخ را تعیین کنید.

CarGeek.Live

CarGeek.Live

توانایی اندازه‌گذاری

در پایان این توانایی، از فراگیر انتظار می‌رود:

- اجزاء اندازه را معرفی کند.
- استانداردهای اندازه‌گذاری را شرح دهد.
- اندازه‌گذاری‌های پایه را انجام دهد.
- مقیاس‌های استاندارد را بیان کند.
- نقشه را با مقیاس ترسیم کند.
- اصول اندازه‌گذاری را شرح دهد.

ساعات آموزش		
نظری	عملی	جمع
۲	۴	۶

CarGeek.Live

CarGeek.Live

پیش‌آزمون

۱. اندازه‌گذاری یعنی چه؟

۲. آیا می‌توانید اندازه‌گذاری را تعریف کنید؟

۳. یک مکعب‌مستطیل با چند اندازه معرفی می‌شود؟

۴.

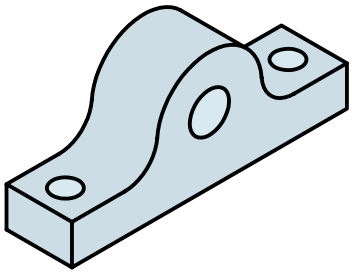

برای معرفی دقیق جسم مقابل به چند اندازه نیاز دارید؟

۵. آیا همه‌ی قطعات صنعتی و غیر آن را می‌توان با اندازه‌های واقعی آن‌ها به صورت نقشه درآورد؟

۶. آیا می‌توانید قطعاتی را نام ببرید که برای ترسیم نقشه‌ی آن مجبور شویم اندازه‌ها را بزرگ کنیم؟

۷. چگونه می‌توانید نقشه‌ی خانه‌ی خود را روی یک برگ کاغذ A۴ ترسیم کنید؟

۸. آیا می‌توان نقشه‌ی یک هنرستان را روی یک برگ کاغذ A۴ کشید؟

۹. چگونه یک دوربین عکاسی، فضای بسیار بزرگی را در یک عکس کوچک جا می‌دهد؟

۱۰. به نظر شما چگونه می‌توان نقشه‌ی واضحی از یک پیچ ساعت به بلندی یک میلی‌متر رسم کرد؟

۱۱. نسبت دو عدد a و b یعنی چه؟

۱۲. اگر $a > b$ باشد، نسبت $\frac{a}{b}$ کوچک‌تر از یک است یا بزرگ‌تر از آن؟

۱۳. در چه صورت نسبت $\frac{a}{b}$ برابر با ۱ خواهد شد؟

CarGeek.Live

CarGeek.Live

اندازه‌گذاری

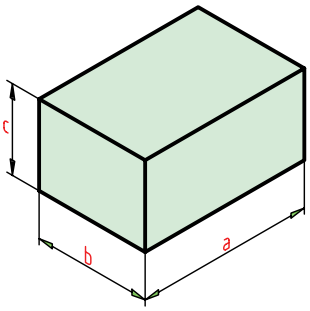

اندازه کمیتی است که بزرگی یا کوچکی یک طول را با آن می‌سنجند. به عبارت دیگر، اگر بخواهید بزرگی یا کوچکی اضلاع یک جسم، مثلاً یک مکعب‌مستطیل، را سنجش کنید، می‌گویند: آن را اندازه گرفته‌اید.

اندازه‌گذاری با یکای معلوم و آشنایی انجام می‌شود. در نقشه‌کشی مکانیک این یکا (واحد)، میلی‌متر است. پیش از این هم دیدید که اندازه‌های موجود در یک قطعه را با همین یکا معرفی کردیم.

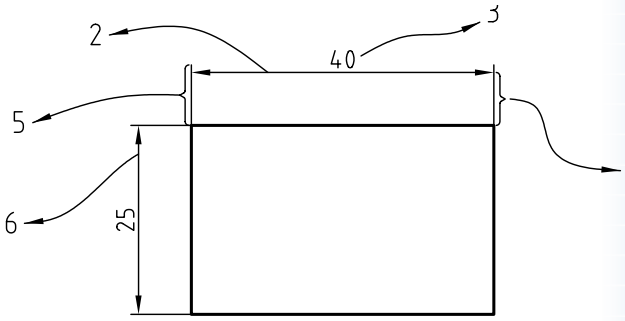

◄ **اجزای اندازه:** به شکل زیر نگاه کنید.

اجزای اندازه را می‌بینید. به نکته‌های زیر دقت کنید.

۱. کلیه‌ی اجزای اندازه با خط نازک ترسیم می‌شود.

۲. خط اندازه نماینده‌ی طول اندازه با مقیاس مربوطه است.

۳. بلندی اعداد ۲/۵ است.

۴. فاصله‌ی خط اندازه تا خط اصلی برابر ۷/۵ است.

۵. طول خط رابط اندازه، ۸/۵ خواهد بود.

۶. طول فلش برابر ۲/۵ و پهنای آن برابر ۱/۰ تا ۱/۵ است.

۷. برای اندازه‌ی ترسیمی ۷/۵ و بیش از آن، فلش در داخل و کمتر از آن فلش در بیرون گذاشته می‌شود.

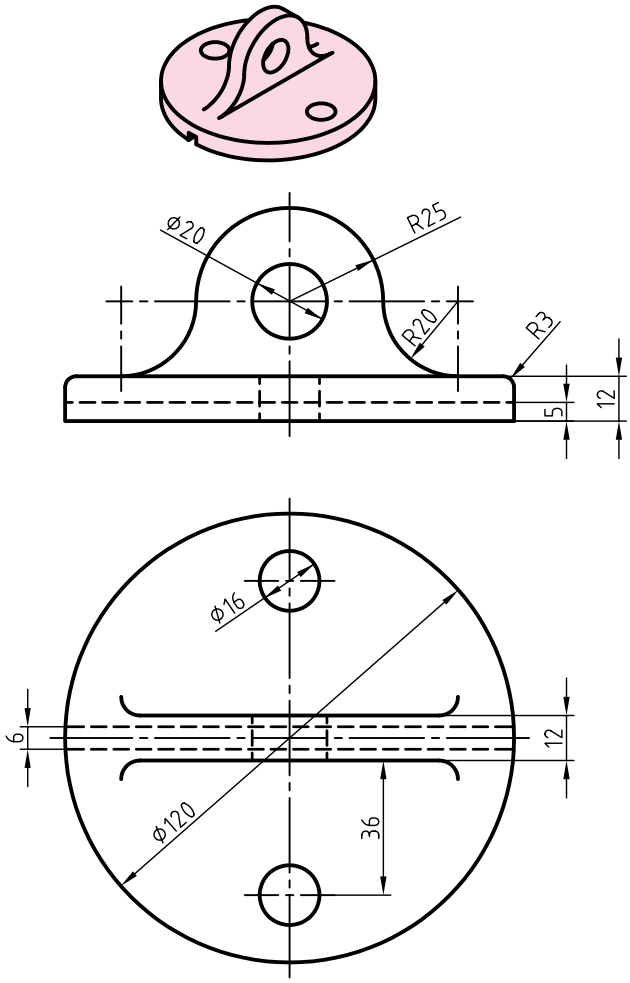

به این ترتیب، می‌توان نقشه را اندازه‌گذاری کرد. به یک نقشه‌ی نمونه نگاه کنید:

درپوش آلومینیمی، مقیاس ۱:۱

در این شکل:

– برای شعاع همیشه حرف R نوشته می‌شود.

– برای قطر، نشانه‌ی ∅ به کار می‌رود.

– اندازه‌ی کوچک‌تر ابتدا و پس از آن، اندازه‌ی بزرگ‌تر نوشته می‌شود.

CarGeek.Live

CarGeek.Live

– اندازه‌های افقی، در بالای خط اندازه، قرار می‌گیرد.

– اندازه‌های عمودی در سمت چپ خط اندازه نوشته می‌شود؛ به گونه‌ای که از سمت راست خوانده شود.

– همان‌گونه که مشاهده می‌کنید برای اندازه‌های کمتر از ۷/۵، مانند ۵ و ۶ فلش‌ها در بیرون گذاشته شده است.

به نمونه‌ی دیگری از اندازه‌گذاری نگاه کنید:

۱.

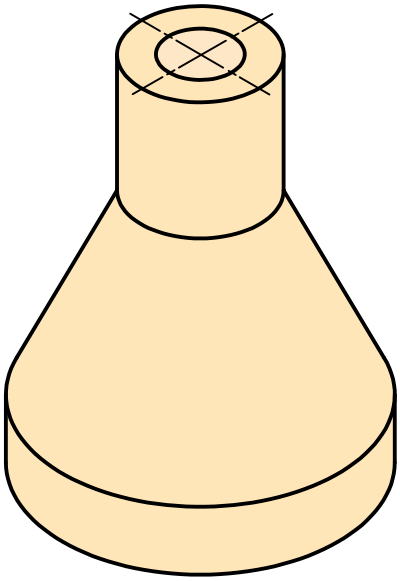

در زمانی که نمای ارتفاعی استوانه رسم می‌شود، می‌توان به کمک علامت ∅، دایره‌ای‌بودن را تأکید کرد.

۲.

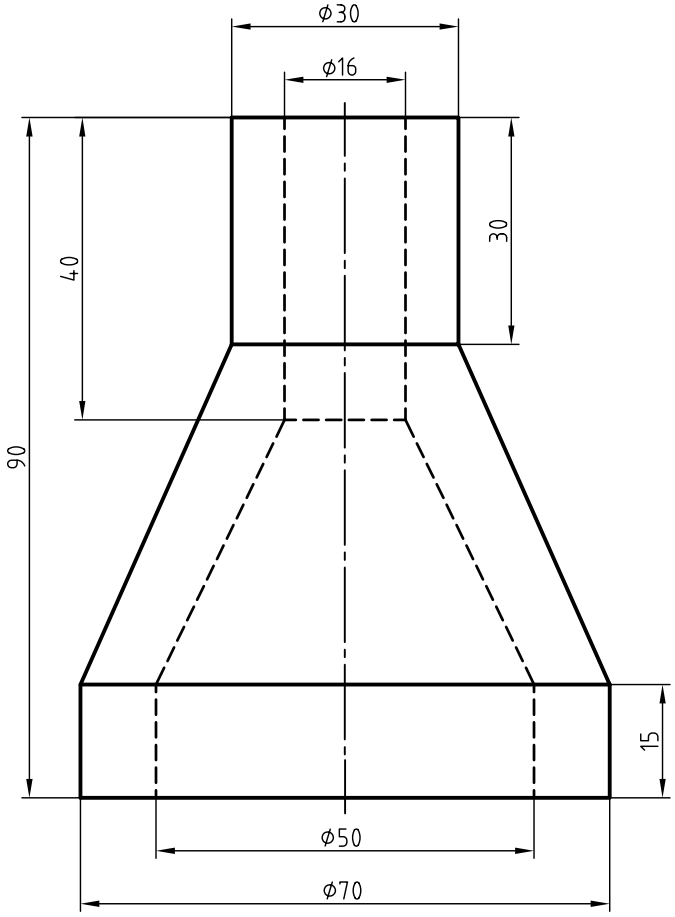

می‌توان روی خط‌چین هم اندازه‌گذاری کرد.

کلاهک برنجی

CarGeek.Live

CarGeek.Live

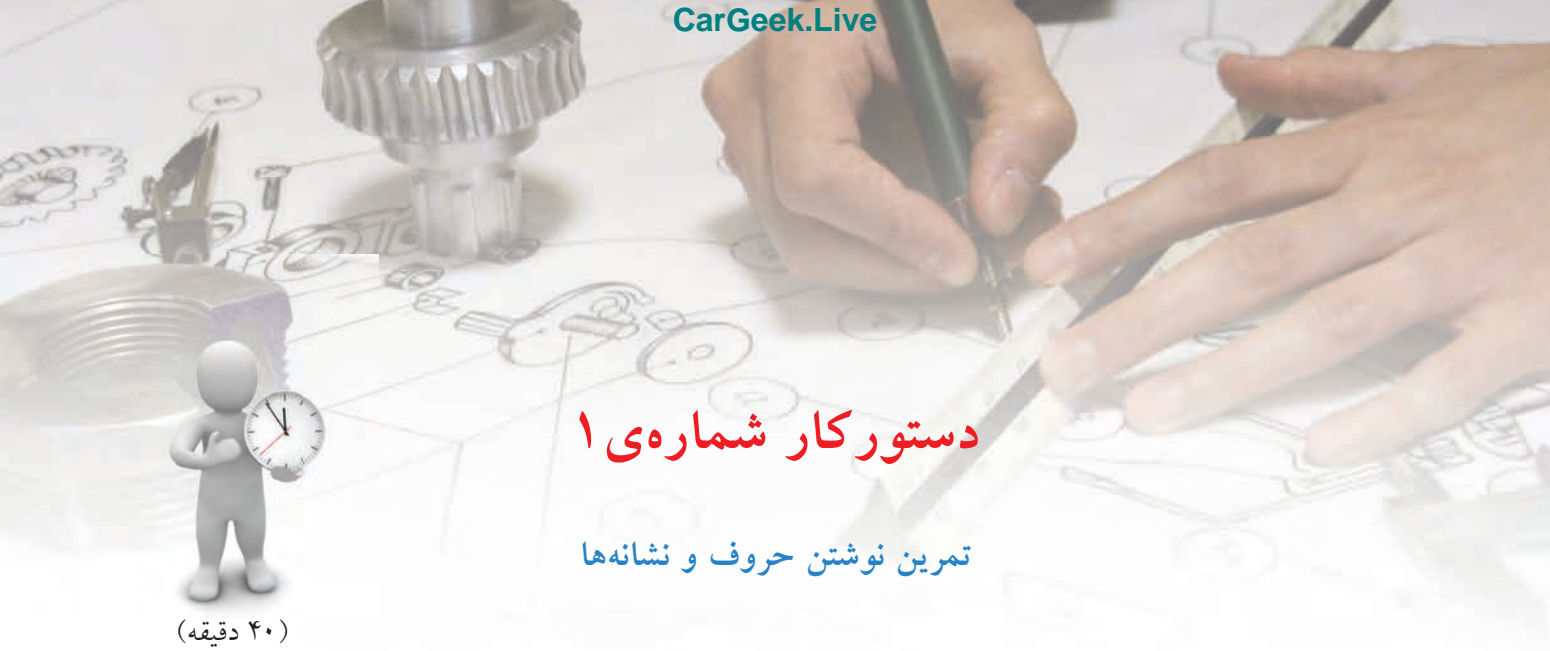

دستورکار شماره‌ی ۱

تمرین نوشتن حروف و نشانه‌ها

(۴۰ دقیقه)

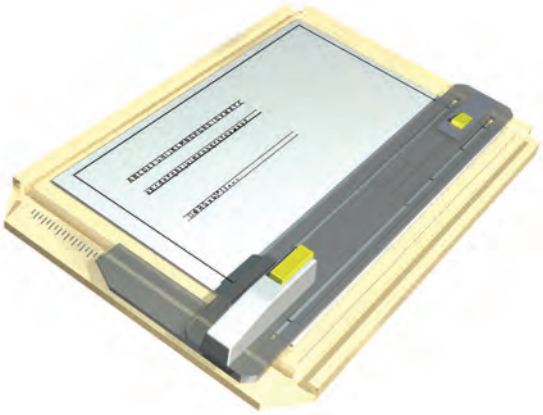

جدول ابزار

نام ابزار	مشخصات فنی	نام ابزار	مشخصات فنی
میز نقشه‌کشی	حداقل ۷۰ × ۵۰	تراش	معمولی
خط‌کش‌تی	ثابت	کاغذ	A۴
گونیا	۶۰° - ۳۰° و ۴۵°	برس	مویی
پاک‌کن	نرم	مداد نوکی	۰/۵
مداد	HB	لباس کار	روپوش سفید
چسب	نواری		

CarGeek.Live

CarGeek.Live

مراحل ترسیم

۱. کاغذ A۴ را به صورت عمودی بچسبانید.

– کادر و جدول را ترسیم کنید.

– بیست خط نازک ترسیم کنید.

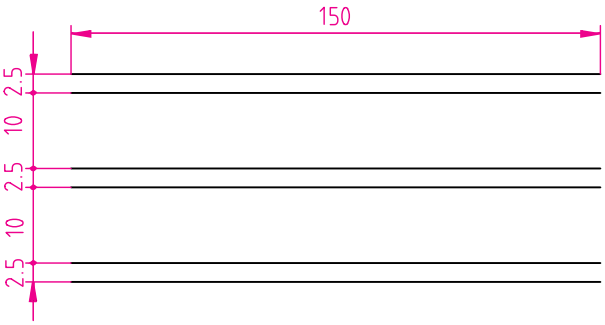

– فاصله‌ی خط‌ها مطابق شکل زیر ۲/۵ و ۱۰ باشد.

– طول خطوط ۱۵۰ در نظر گرفته شود.

۲. مانند شکل زیر و نمونه، شماره‌های داده‌شده را با دقت کامل بنویسید.

– شماره‌ها باید حداقل ۱۰ بار نوشته شود و به تأیید هنرآموز محترم برسد.

– شماره‌ها هر چه ساده‌تر نوشته شود بهتر است.

1 2 3 4 5 6 7 8 9 0

۳. مطابق شکل باید حداقل ۵ بار، حروف A B C D E F G H I J K L M N O P Q R S T U V W X Y Z الفبا را با دقت بنویسید.

– همان‌گونه که می‌بینید، شکل حروف ساده است و باید به همین شکل نوشته شود.

A B C D E F G H I J K L M N O P Q R S T U V W X Y Z

a b c d e f g h i j k l m n o p q r s t u v w x y z

۴. در صورت نیاز با چسباندن یک برگ کاغذ دیگر و ترسیم دوباره‌ی خط‌ها، نشانه‌های داده‌شده در شکل زیر را به میزان کافی بنویسید.

– این کار تا زمانی ادامه می‌یابد که هنرآموز محترم شما کفایت آن را تأیید کند.

□ ∅ R S x 45° ( ) + – ÷

۵. نتیجه‌ی کار را برای تأیید و ارزشیابی به هنرآموز محترم خود ارائه دهید.

CarGeek.Live

CarGeek.Live

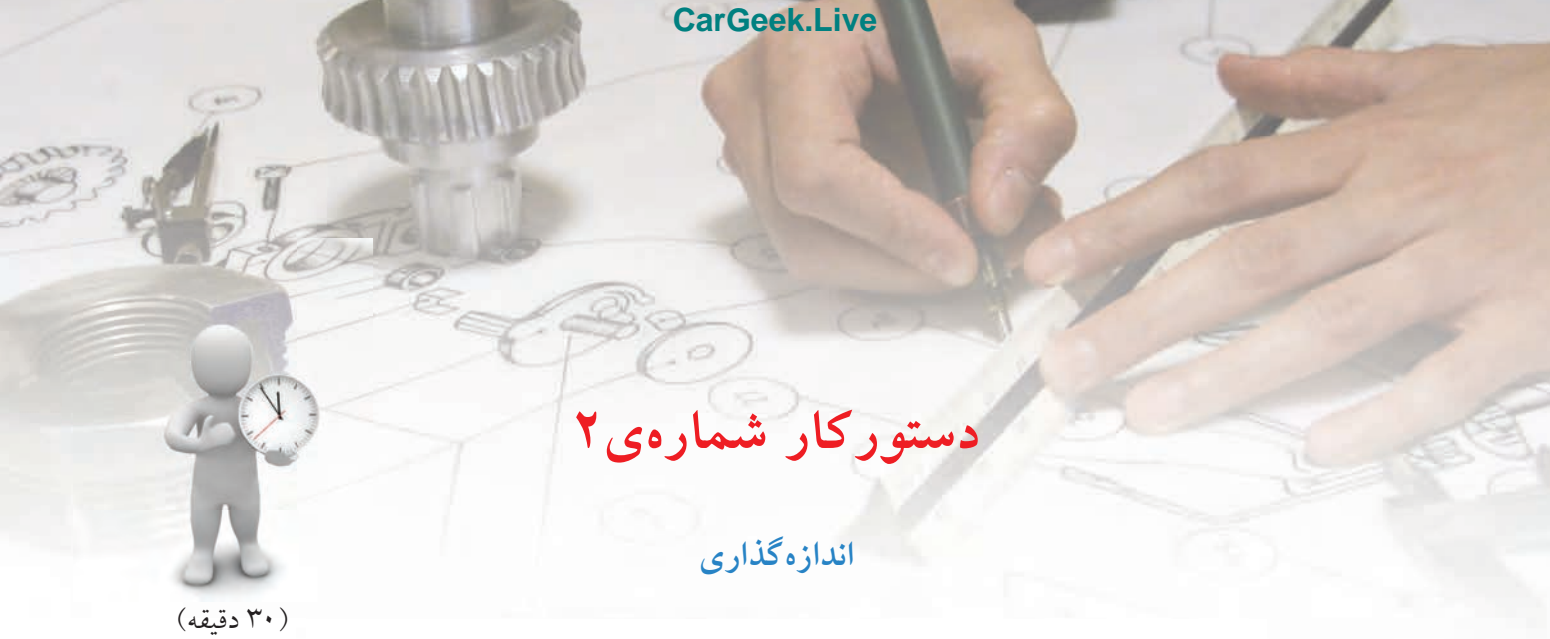

دستورکار شماره‌ی ۲

اندازه‌گذاری

(۳۰ دقیقه)

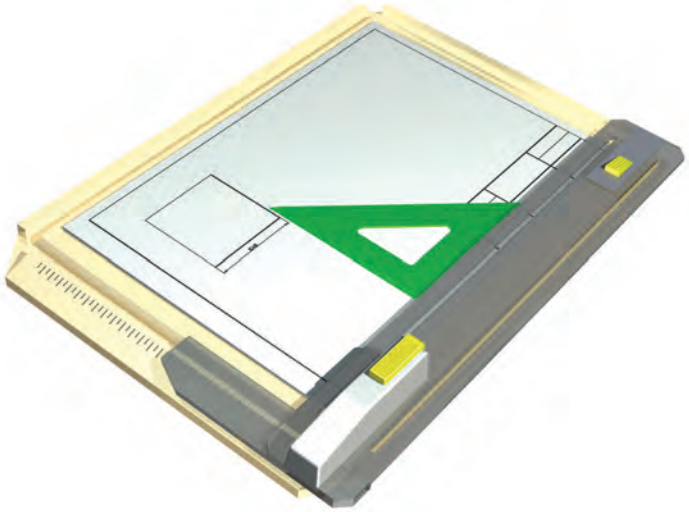

جدول ابزار

نام ابزار	مشخصات فنی	نام ابزار	مشخصات فنی
میز نقشه‌کشی	حداقل ۷۰ × ۵۰	تراش	معمولی
خط‌کش تی	ثابت	کاغذ	A۴
گونیا	۶۰° - ۳۰° و ۴۵°	برس	مویی
پاک‌کن	نرم	مداد نوکی	۰/۵
مداد	HB	لباس کار	روپوش سفید
چسب	نواری		

CarGeek.Live

CarGeek.Live

مراحل اندازه‌گذاری

۱.

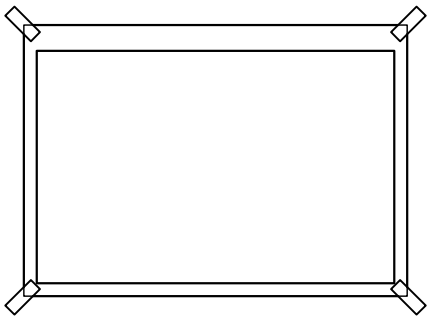

کاغذ A۴ را به صورت افقی بچسبانید.

کادر و جدول را ترسیم کنید.

۲.

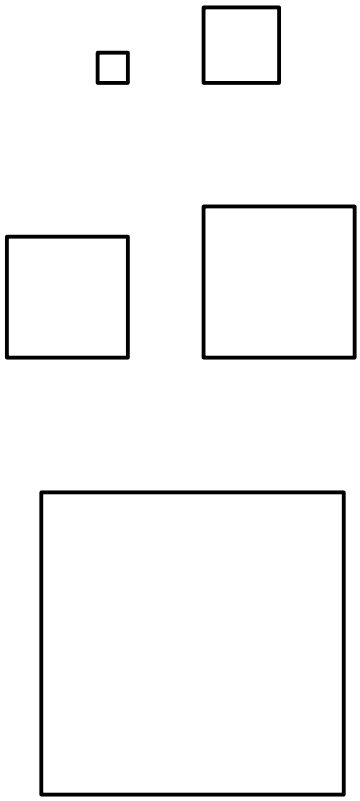

پنج مربـــع جداگانه به اندازه‌های ۴، ۱۰، ۱۶، ۲۰ و ۴۰ ترسیم کنید.

۳.

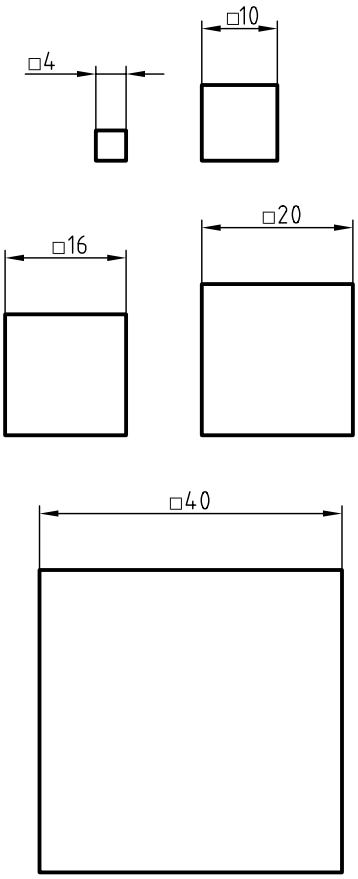

برای هر مربع مطابق شکل اندازه‌گذاری کنید.

– در این اندازه‌گذاری‌ها باید علامت □ به بلندی نزدیک ۲، قرار داده شود.

۴. نتیجه‌ی کار را برای تأیید و ارزشیابی به هنرآموز محترم خود ارائه دهید.

CarGeek.Live

CarGeek.Live

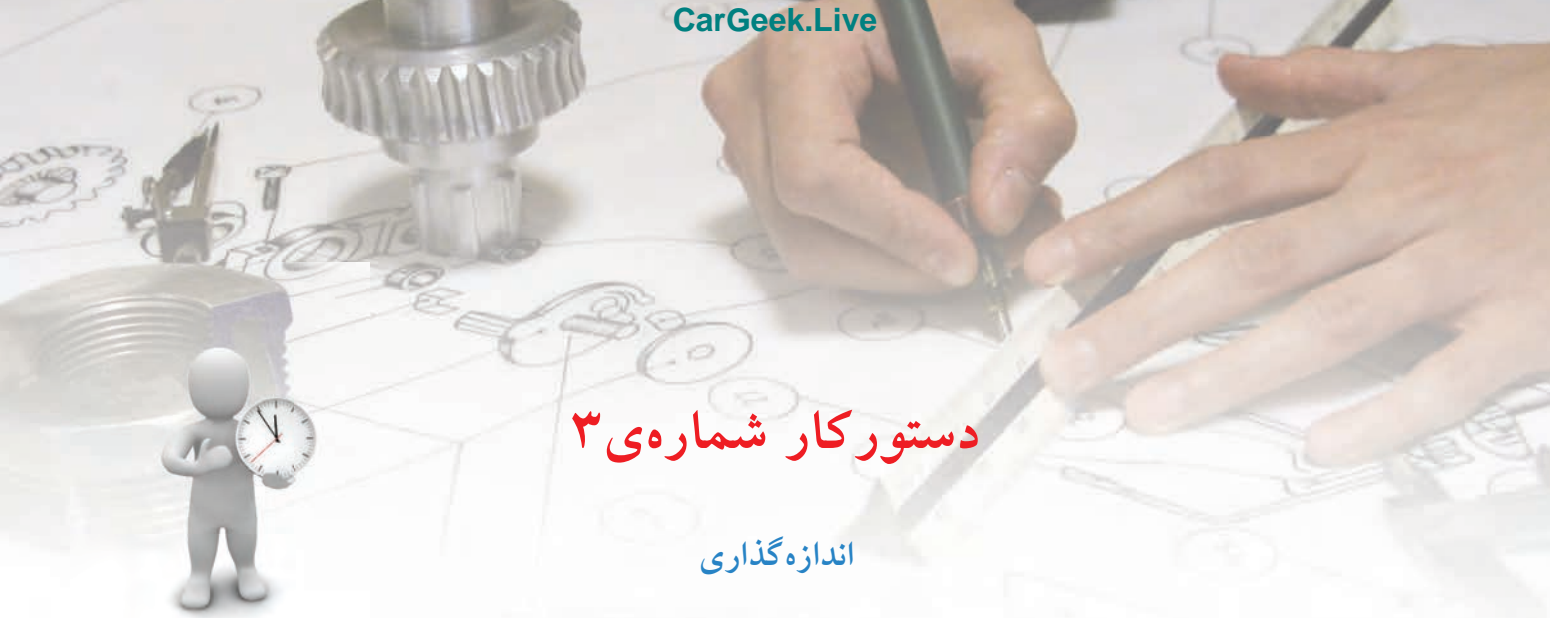

دستورکار شماره‌ی ۳

اندازه‌گذاری

(۳۰ دقیقه)

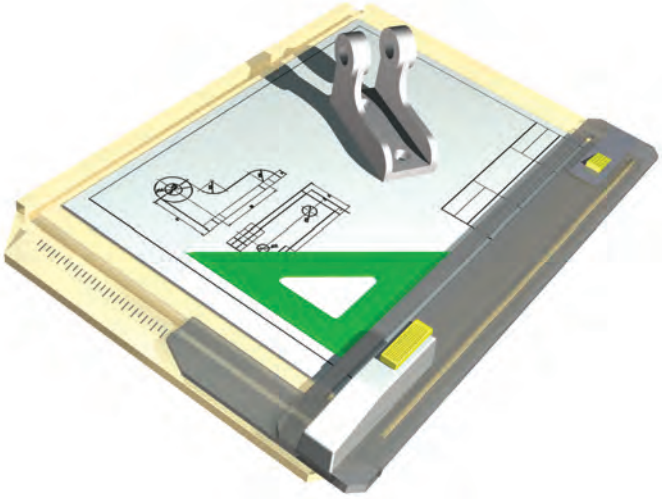

جدول ابزار

نام ابزار	مشخصات فنی	نام ابزار	مشخصات فنی
میز نقشه‌کشی	حداقل ۷۰ × ۵۰	تراش	معمولی
خط‌کش تی	ثابت	کاغذ	A۴
گونیا	۶۰° - ۳۰° و ۴۵°	برس	مویی
پاک‌کن	نرم	مداد نوکی	۰/۵
مداد	HB	لباس کار	روپوش سفید
چسب	نواری		

CarGeek.Live

CarGeek.Live

مراحل ترسیم

۱. کاغذ A۴ را به‌صورت افقی بچسبانید.

– دو نمای روبه‌رو مربوط به یک پایه‌ی آلومینیمی است. این دو نما را دوباره ترسیم کنید.

– ترسیم نقشه با اندازه‌های داده شده انجام شود.

۲. خطوط محور را با دقت رسم کنید.

– دقت کنید که خط‌های محور در تمام موارد باید حدود۲/۵ تا ۳، از خط اصلی بگذرد.

۳.

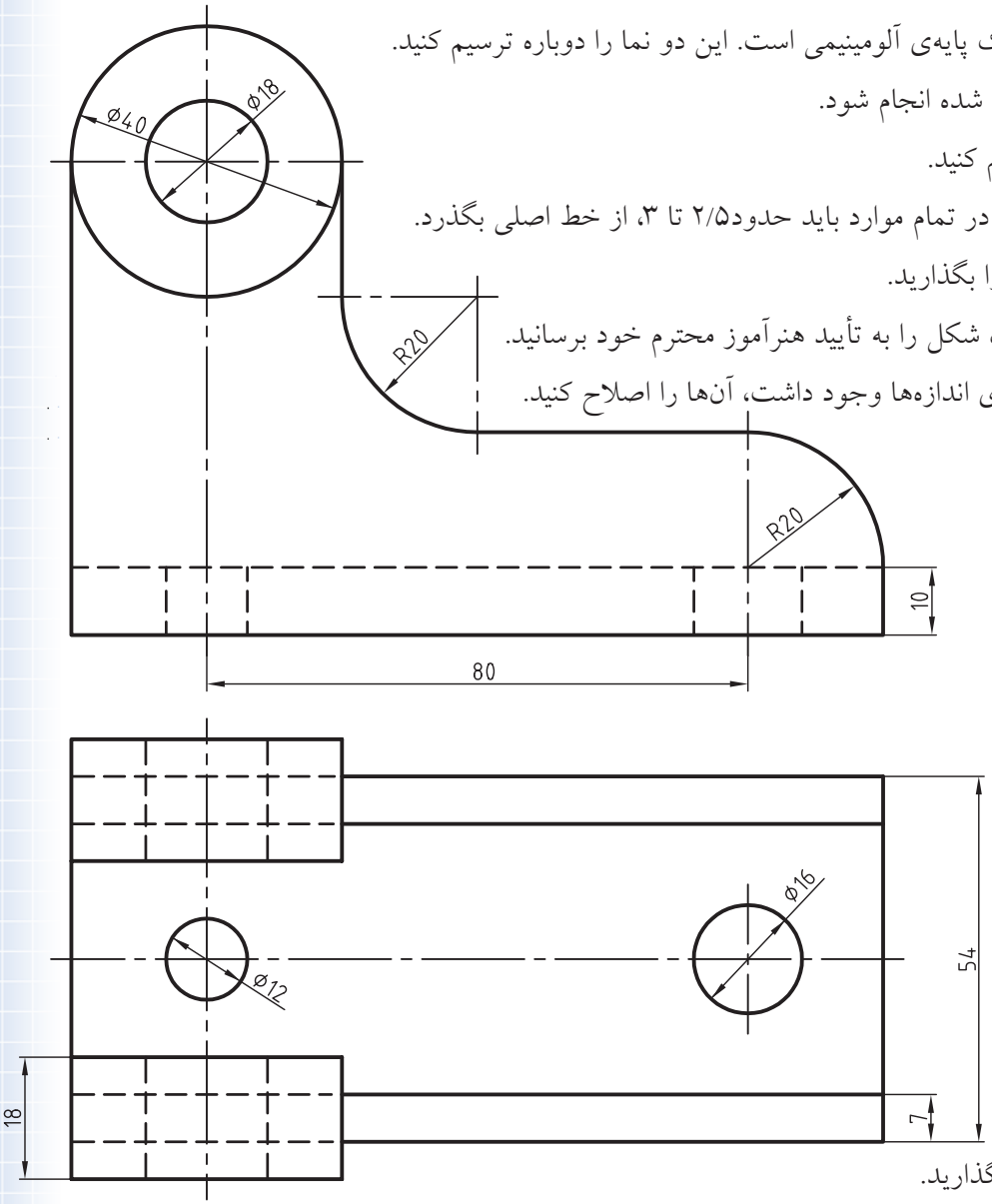

مطابق شکل، خطوط اندازه را بگذارید.

– پس از ترسیم خط‌های اندازه، شکل را به تأیید هنرآموز محترم خود برسانید.

– اگر اشکالی در ترسیم خط‌های اندازه‌ها وجود داشت، آن‌ها را اصلاح کنید.

پایه‌ی آلومینیمی مقیاس ۱:۱

۴. فلش‌ها را مطابق شکل بالا بگذارید.

– دقت کنید که فلش‌ها حداکثر از ۳ بیشتر نشود.

– دقت کنید که پهنای فلش‌ها بیشتر از ۱/۵ نشود[۱].

– نقشه را به تأیید هنرآموز محترم خود برسانید.

– در صورتی که اشکالی موجود نباشد، اندازه‌ها را بنویسید.

۵. نقشه‌ی کامل‌شده را برای تأیید و ارزشیابی به هنرآموز محترم خود ارائه دهید.

۱. بهترین نمونه برای اندازه‌ی فلش‌ها و جزئیات نقشه همین نقشه‌ی موجود است. می‌توانید همواره کارهایتان را با این نقشه مقایسه کنید.

CarGeek.Live

CarGeek.Live

مقیاس

چون نمی‌توان بسیاری از قطعات را با اندازه‌های حقیقی آن‌ها رسم کرد (یا خیلی بزرگ هستند یا خیلی کوچک)، باید از «مقیاس» استفاده کرد.

تعریف: مقیاس عبارت است از نسبت اندازه‌ی تصویری بر اندازه‌ی حقیقی. پس:

$$\text{مقیاس} = \frac{\text{اندازه‌های تصویری}}{\text{اندازه‌های حقیقی}}$$

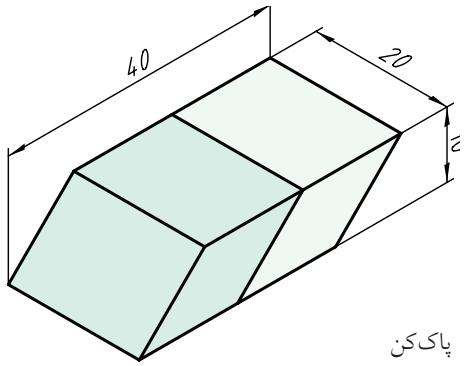

به نمونه‌ای توجه کنید.

پاک‌کن

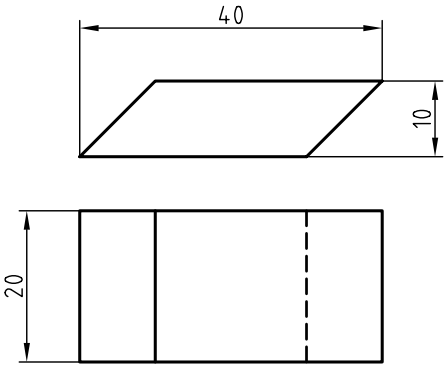

الف) اگر نقشه‌ی این پاک‌کن را با مقیاس یک بر یک (با اندازه‌های حقیقی) رسم کنید، شکل زیر را خواهیم داشت.

در این شکل چون اندازه‌های تصویر با اندازه‌های اصلی برابر است، نسبت اندازه‌های تصویر بر اندازه‌های حقیقی برابر ۱ است.

پس:

$$\text{مقیاس} = \frac{\text{اندازه‌های ترسیمی}}{\text{اندازه‌های حقیقی}} = \frac{۱}{۱} = ۱$$

در این صورت می‌گوییم، نقشه با مقیاس ۱:۱ ترسیم شده است.

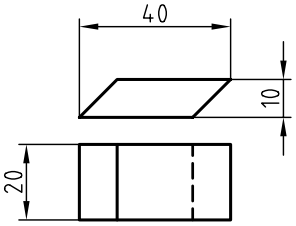

ب) اگر در نقشه‌ی این پاک‌کن، همه‌ی اندازه‌ها را نصف کنیم. به نقشه‌ی زیر خواهیم رسید.

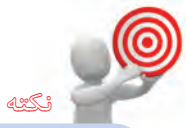

در این نقشه همه‌ی اندازه‌ها نصف اندازه‌ی اصلی هستند؛ پس می‌گوییم، نقشه با مقیاس ۱:۲ رسم شده است. همواره مقیاس نقشه در جدول نوشته می‌شود.

نکته

نقشه با هر اندازه‌ای که ترسیم شود، باید اعداد اصلی (ابعاد اصلی) نوشته شود.

نقشه باید با مقیاس استاندارد ترسیم شود.

مقیاس‌های استاندارد؛ در نقشه‌کشی صنعتی نمی‌توانیم نقشه را با هر مقیاسی که بخواهیم رسم کنیم. بنابراین باید از مقیاس استاندارد استفاده کرد.

در نمودار زیر، مقیاس‌های استاندارد را می‌بینید.

مقیاس واحد ۱:۱

کوچک کردن	بزرگ کردن
۱:۲	۲:۱
۱:۵	۵:۱
۱:۱۰	۱۰:۱

CarGeek.Live

CarGeek.Live

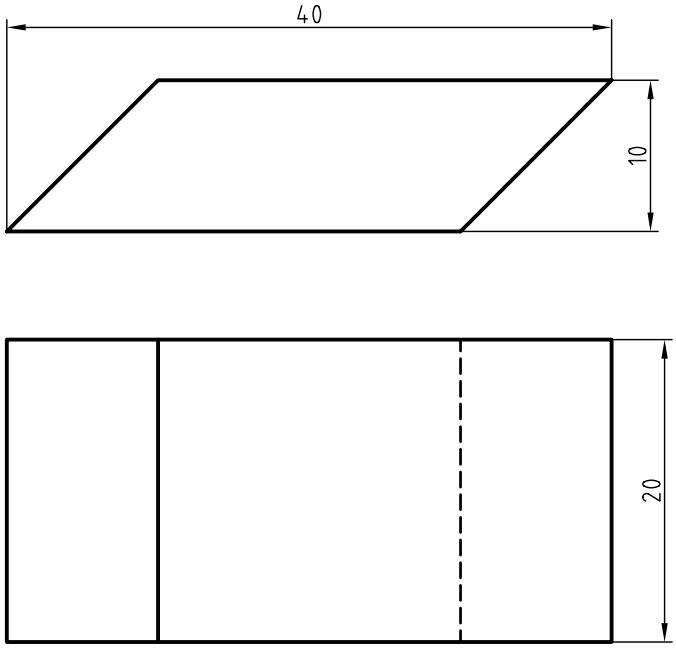

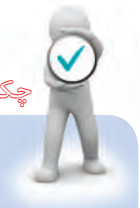

اگر در نقشه‌ی این پاک‌کن، همه‌ی اندازه‌ها را دوبرابر رسم کنیم، می‌گوییم نقشه را با مقیاس ۲:۱ کشیده‌ایم.

چکیده‌ی مطالب

اصول اندازه‌گذاری

۱.

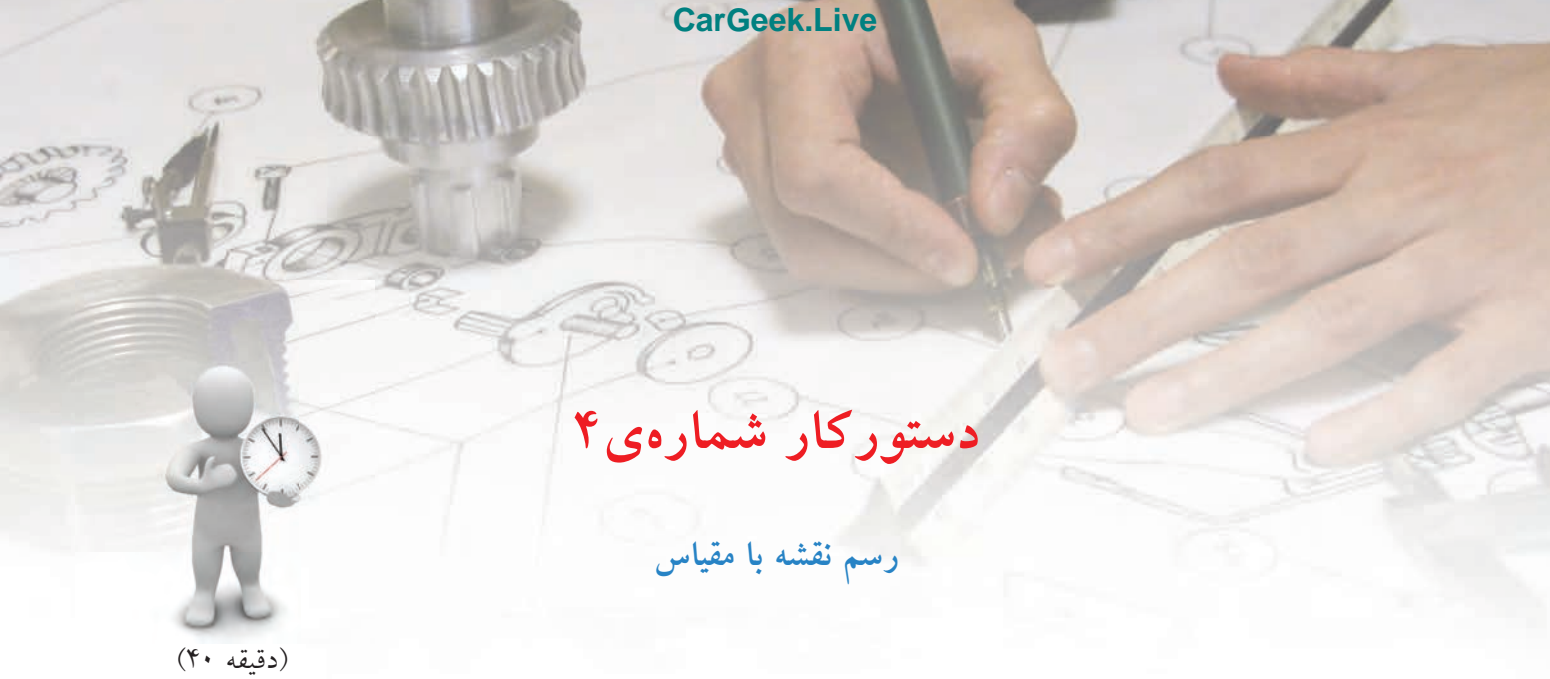

خط اندازه، شماره‌ها، حروف و رابط‌ها، با خط نازک رسم و نوشته خواهند شد.

۲. بلندی فلش، برابر ۲/۵ خواهد بود.

۳. فاصله‌ی خط اندازه تا خط اصلی ۷/۵ است.

۴. برای قطردر هر حال از نشانه‌ی ∅ استفاده می‌شود.

۵. برای شعاع در همه‌ی شرایط از حرف R استفاده خواهد شد.

۶. تعداد اندازه‌ها نباید بیشتر از آنچه که لازم است باشد.

۷. تعداد اندازه‌ها نباید کمتر از آنچه که لازم است باشد.

۸. فلش با طول ۲/۵ تا ۳ و زاویه‌ی آن ۱۵° تا ۳۰° خواهد بود (یا پهنای آن حداکثر ۱/۵ است).

۹. برای اندازه‌های ۷/۵ و بیشتر، فلش‌ها در داخل و برای کمتر از ۷/۵، فلش‌ها در بیرون گذاشته شود.

۱۰. نقشه را می‌توان با مقیاس‌های ۱:۲ ، ۱:۵ و ۱:۱۰ کوچک کرد.

۱۱. نقشه را می‌توان با مقیاس‌های ۲:۱ ، ۵:۱ و ۱۰:۱ بزرگ کرد.

CarGeek.Live

CarGeek.Live

دستورکار شماره‌ی ۴

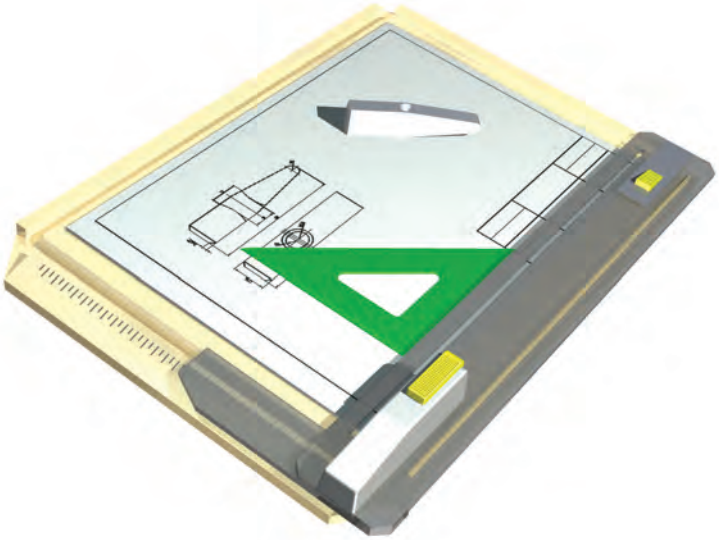

رسم نقشه با مقیاس

(دقیقه ۴۰)

جدول ابزار

نام ابزار	مشخصات فنی	نام ابزار	مشخصات فنی
میز نقشه‌کشی	حداقل ۷۰ × ۵۰	تراش	معمولی
خط‌کش تی	ثابت	کاغذ	A۴
گونیا	۶۰° - ۳۰° و ۴۵°	برس	مویی
پاک‌کن	نرم	مداد نوکی	۰/۵
مداد	HB	لباس کار	روپوش سفید
چسب	نواری		

CarGeek.Live

CarGeek.Live

مراحل ترسیم

۱.

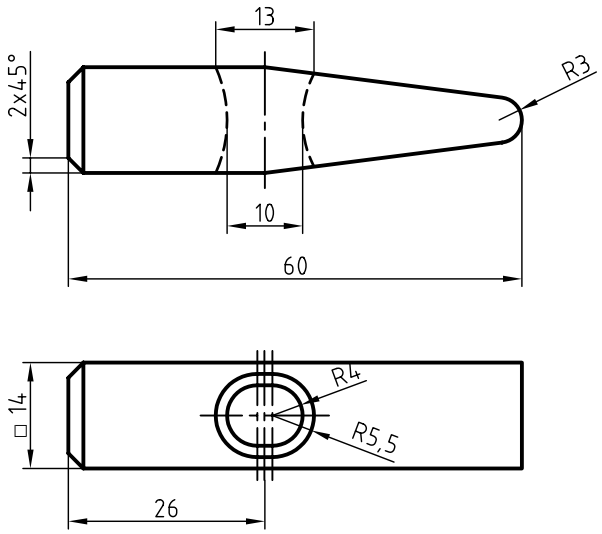

شکل داده شده مربوط به یک سرچکش است.

این نقشه با مقیاس ۱:۱ رسم شده است.

کاغذ A۴ را روی میز نقشه‌کشی یا تخته نصب کنید.

سرچکش فولادی

مقیاس ۱:۱

۲. این نقشه را دوباره رسم کنید.

– مقیاس برای ترسیم دوباره، ۲:۱ خواهد بود.

– به این ترتیب باید طول چکش را برابر ۱۲۰ در نظر بگیرید.

– پس از ترسیم نقشه، خطوط اندازه را بگذارید.

۳. در صورتی‌که کار شما مورد تأیید هنرآموز محترم قرار گرفت، می‌توانید کار را ادامه دهید:

– اعداد را بنویسید. توجه کنید که اعداد همان است که روی نقشه داده شده است. برای نمونه ۱۴□ در مقیاس ۲:۱ هم باید ۱۴□ نوشته شود. به همین ترتیب، سایر اندازه‌ها از نظر عددی تغییر نخواهد کرد (گر چه از نظر اندازه دو برابر شده است).

– مقیاس ۲:۱ را در جدول بنویسید و جدول را کامل کنید.

CarGeek.Live

CarGeek.Live

ارزشیابی پایانی

نظری

۱. با ترسیم شکل اجزای اندازه را معرفی کنید.

۲. اندازه‌ی یک خط کمتر از ۷/۵ است، فلش‌های اندازه را چگونه می‌گذارید؟

۳. یک دایره ترسیم کنید و آن را اندازه‌گذاری کنید.

۴. با ترسیم شکل اصول مربوط به اندازه‌گذاری را شرح دهید؟

۵. اگر یک قطعه خیلی بزرگ باشد، نقشه‌ی آن را چگونه رسم می‌کنید؟

۶. اگر یک قطعه خیلی بزرگ باشد، نقشه‌ی آن را چگونه رسم می‌کنید؟

۷. اگر یک نقشه‌ی موجود با مقیاس ۱:۱ را دوباره با مقیاس ۱:۲ رسم کنید، آیا اعداد اندازه‌ی موجود روی آن هم نصف خواهد شد؟

CarGeek.Live

CarGeek.Live

عملی

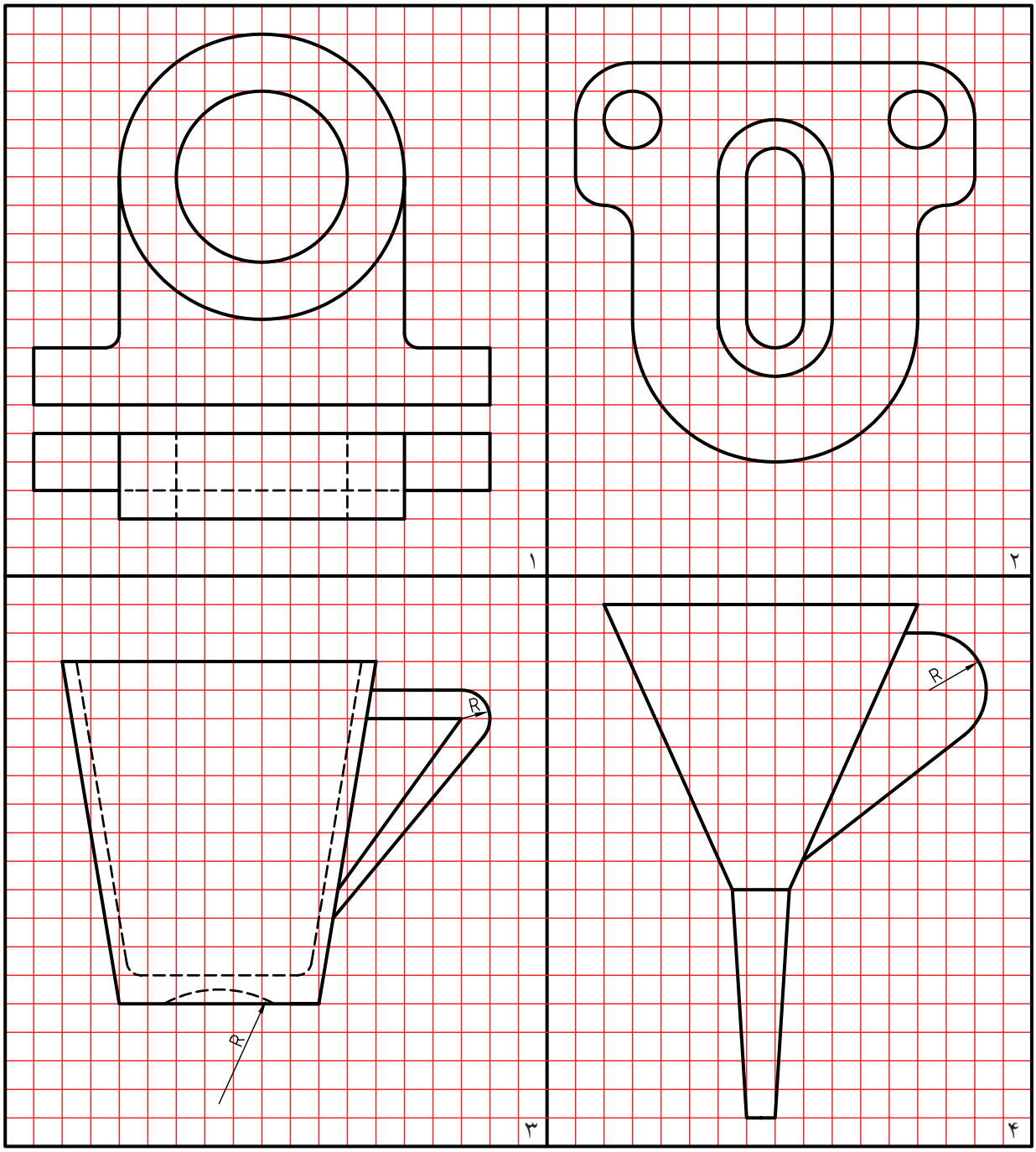

نقشــه‌های داده شــده در جدول زیر را ترسیم و اندازه‌گذاری کنید. هر مربع برابر ۵ در نظر گرفته شود. هر نقشه باید روی یک برگ کاغذ A۴ ترسیم شود. مقیاس همه‌ی رسم‌ها ۱:۱ است. خط محور فراموش نشود.

CarGeek.Live

CarGeek.Live

واحدکار سوم: ترسیم برش

◄ هدف کلی: ترسیم برش قطعات ساده

عنوان توانایی	زمان		
	نظری	عملی	جمع
ترسیم برش‌های ساده	۴	۴	۸

CarGeek.Live

CarGeek.Live

توانایی ترسیم برش‌های ساده

پس از آموزش این توانایی، از فراگیر انتظار می‌رود :

- اصول برش را بیان کند.
- کاربرد انواع برش را شرح دهد.
- برش ساده را انجام دهد.
- برش شکسته را انجام دهد.
- برش مایل را انجام دهد.
- نیم‌برش را انجام دهد.
- برش گردشی را انجام دهد.
- برش موضعی را انجام دهد.
- برش پی‌درپی را انجام دهد.
- نوع هاشور را با توجه به جنس قطعه انتخاب کند.

ساعات آموزش		
نظری	عملی	جمع
۴	۴	۸

CarGeek.Live

CarGeek.Live

پیش‌آزمون

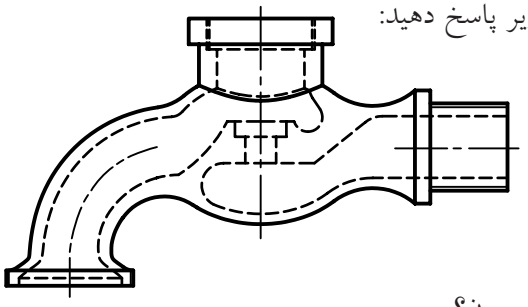

به نقشه‌ی روبه‌رو نگاه کنید و پس از بررسی دقیق آن به پرسش‌های زیر پاسخ دهید:

۱. شکل چه چیزی را نشان می‌دهد؟

۲. این وسیله در درون خود پیچیدگی‌ها و جزئیات بیشتری دارد یا در بیرون؟

۳. اجزای داخلی آن چگونه مشخص شده‌اند؟

۴. تعداد کدام یک از انواع خط (پهن، متوسط، نازک و خط‌محور) در نقشه بیشتر است؟

۵. به نظر شما کدام قسمت‌های این قطعه، دارای دندانه است؟

۶. آیا این وسیله به طور کامل داده شده است؟

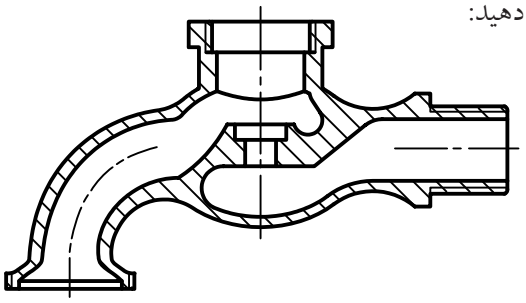

اکنون به شکل زیر نگاه کنید و پس از بررسی دقیق به پرسش‌ها پاسخ دهید:

۷. آیا این شکل را می‌توان با شکل قبلی مقایسه کرد؟

۸. به نظر شما چه تغییری با شکل قبلی کرده است؟

۹. چگونه می‌توان چنین نمایی ترسیم کرد؟

۱۰. در مجموع کدام شکل به نظر شما گویاتر است؟

۱۱. آیا می‌توان گفت که شکل کنونی نمایی از نصف جسم بالا است؟

۱۲. به نظر شما این نیمه را چگونه به دست آورده‌ایم؟

۱۳. آیا برای کشیدن این تصویر حتماً باید جسم را به دو نیم کرد؟

CarGeek.Live

CarGeek.Live

برش ساده

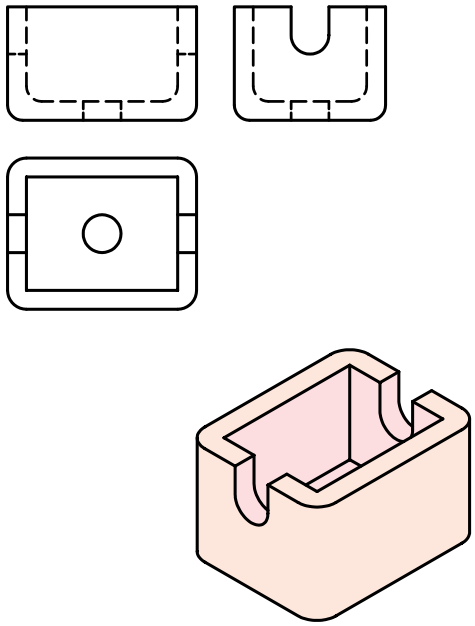

به شکل زیر نگاه کنید. قطعه‌ای جعبه مانند، در سه نما به همراه تصویر سه‌بعدی آن داده شده است. هدف شناسایی دقیق شکل ساختمانی قطعه است.

نمای روبه‌روی جسم شامل مقدار زیادی خط‌چین است. این خط‌چین‌ها مربوط به بخش‌های درونی قطعه است که در نمای روبه‌رو دیده نمی‌شود.

در نقشه‌کشی، روش بسیار خوبی برای نشان دادن این خط‌چین‌ها وجود دارد که به آن «بُرش» می‌گویند.

تعریف: برش عملی است فرضی، که به کمک آن بخش‌های ندید جسم، در معرض دید قرار داده می‌شود.

برای این کار باید بخشی از جسم را برید و از جلوی دید کنار گذاشت (البته این کار فرضی است).

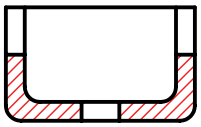

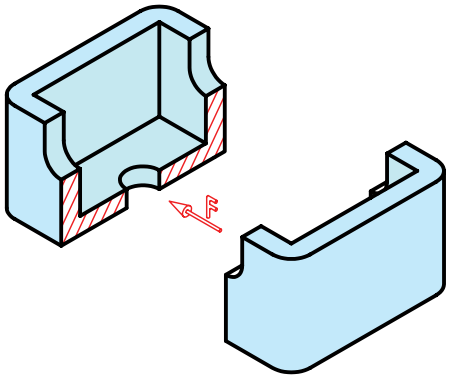

به این ترتیب به جای نمای روبه‌روی پیشین می‌توان نمایی از جسم بریده شده را در جلوی دید ناظر قرار داد.

در اینجا خطوط نازکی را که از اثر برش اره‌ی فرضی به جا مانده، با خط‌های نازکی به نام «هاشور» مشخص می‌کنیم. هاشورها با زاویه‌ی ۴۵ درجه و با فاصله‌های مناسب و یکسان، در یک جهت ترسیم می‌شود.

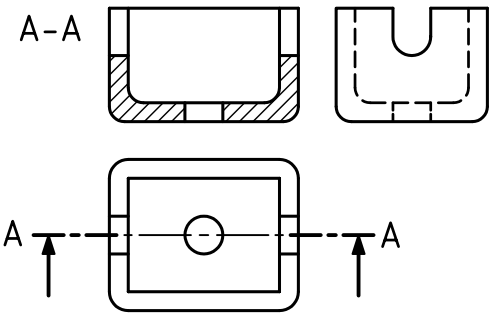

در پایان کار، نقشه به‌صورت شکل زیر تکمیل خواهد شد. ضمناً در این شکل مشاهده می‌کنید که مسیر حرکت اره‌ی فرضی را با خط و نقطه‌ی ویژه‌ای مشخص کرده‌ایم.

CarGeek.Live

CarGeek.Live

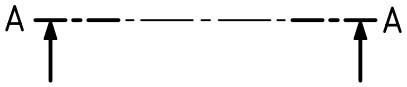

این خط را خط برش می‌نامند که با A-A معرفی شـده اسـت. نام برش یعنی A-A در کنار تصویر برش خورده نوشـته می‌شود.

به چگونگی ترسیم خط برش دقت کنید.

طـول پاره‌خط‌های کوتاه در انتهـای خط برش A-A حـدود ۴ و جمعاً دو پـاره خط و نقطه‌ی آن حدود ۱۱ تا ۱۲ خواهد بود.

آیا برش تنها در نمای روبه‌رو انجام می‌شـود؟ پاسـخ منفی اسـت. می‌توان برش را در هر نمای دیگر یا حتی در چند نما انجام داد.

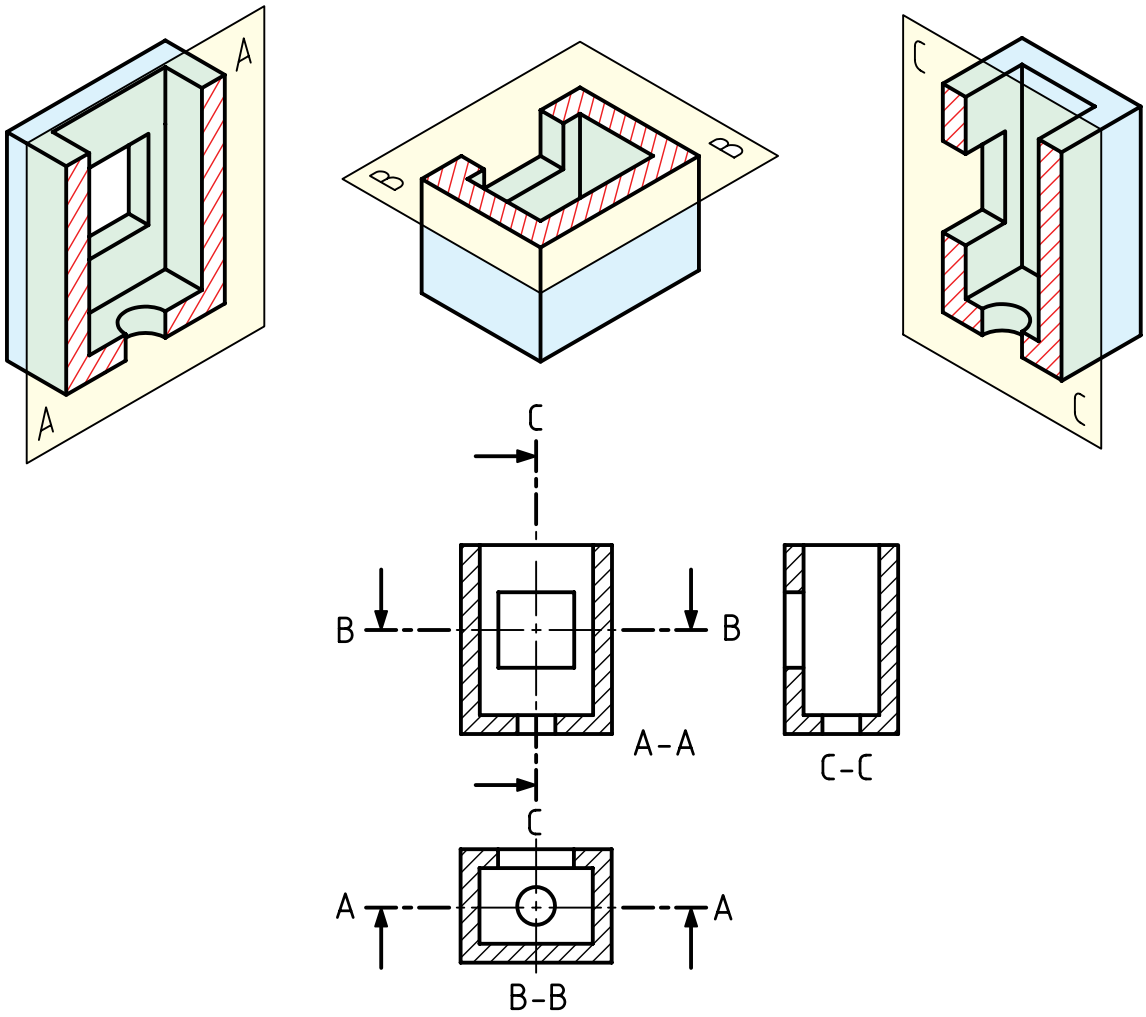

به نمونه‌ای دیگر نگاه کنید. در این نمونه، هر سه نما در برش هستند. سه صفحه‌ی برش هم، A-A، B-B و C-C هستند.

CarGeek.Live

CarGeek.Live

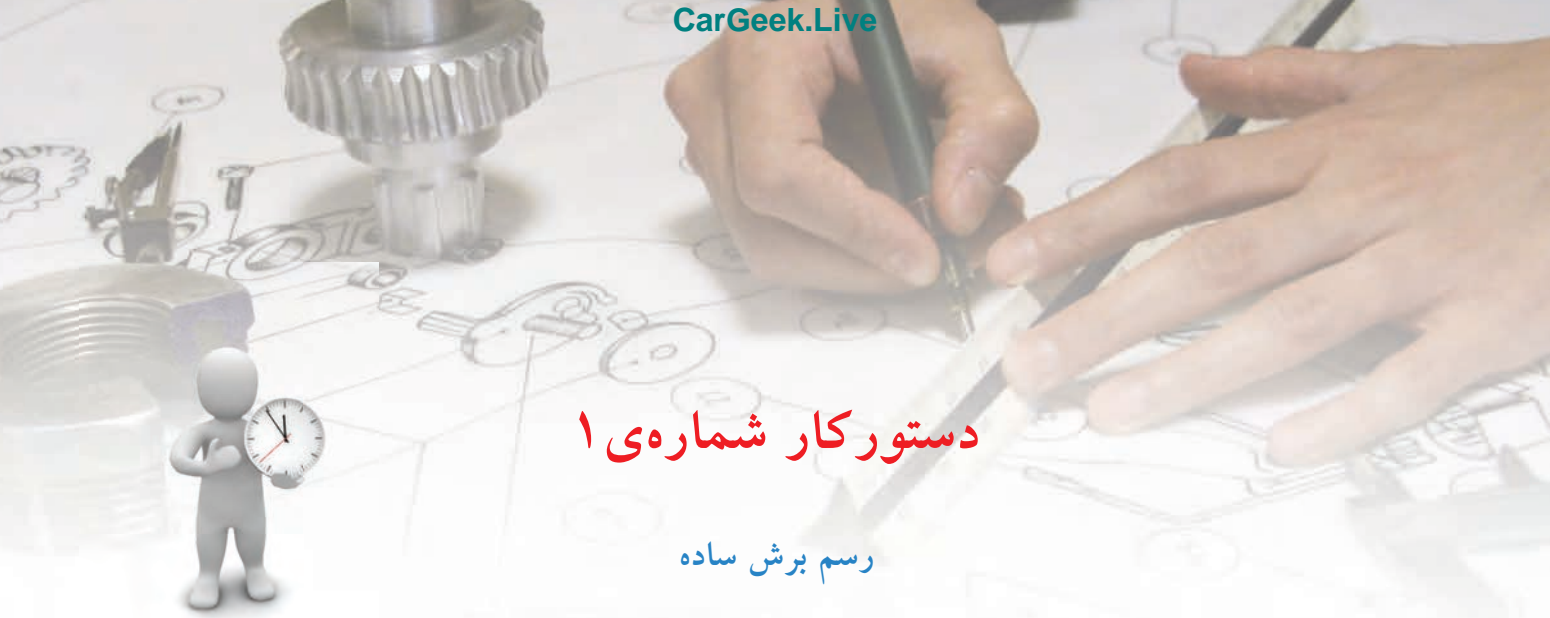

دستورکار شماره‌ی ۱

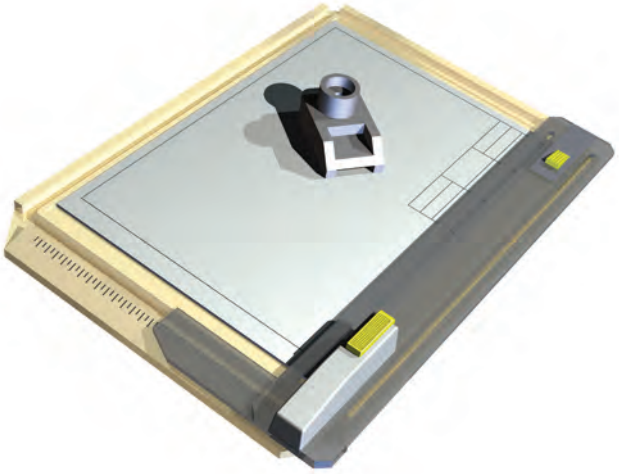

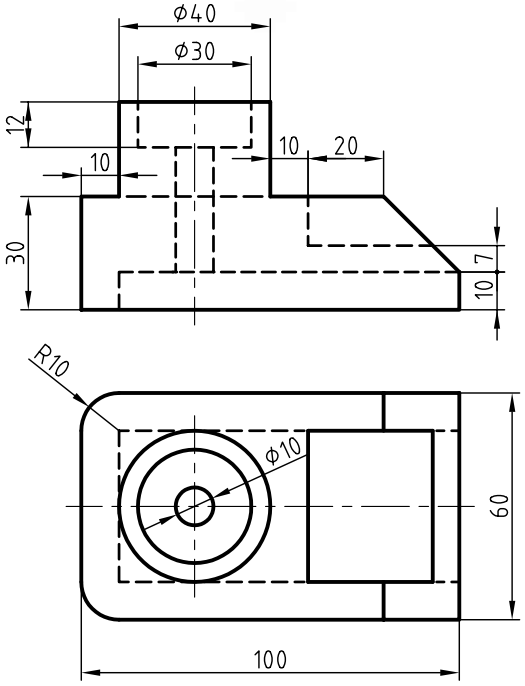

رسم برش ساده

(دقیقه ۳۵)

جدول ابزار

نام ابزار	مشخصات فنی	نام ابزار	مشخصات فنی
میز نقشه‌کشی	حداقل ۷۰ × ۵۰	تراش	معمولی
خط کش تی	ثابت	کاغذ	A۴
گونیا	۶۰° - ۳۰° و ۴۵°	برس	مویی
پاک‌کن	نرم	مداد نوکی	۰/۵
مداد	HB	لباس کار	روپوش سفید
چسب	نواری		

CarGeek.Live

CarGeek.Live

مراحل ترسیم

۱.

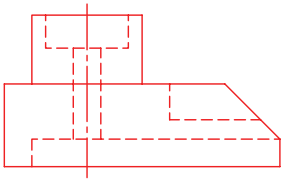

کاغذ A۴ را به صورت افقی بچسبانید.

– با توجه به اندازه‌های موجود دو نما را دوباره ترسیم کنید.

– برای ترسیم نمای روبه‌رو در برش ابتدا آن‌را با خطوط نازک و کم‌رنگ رسم کنید.

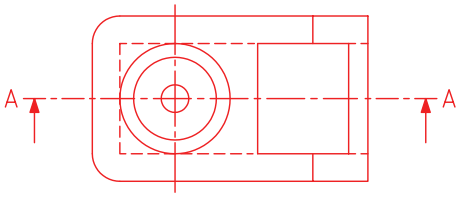

– مسیر برش را رسم و با حروف A–A نام‌گذاری کنید.

۲.

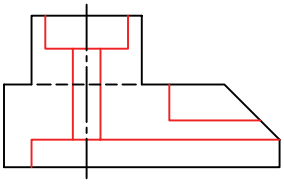

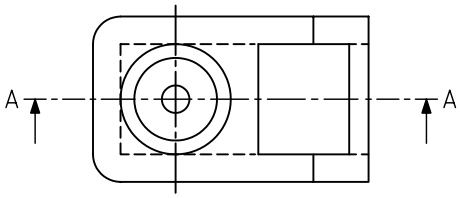

با توجه به شکل ساختمانی جسم، همه‌ی خط‌چین‌ها باید به خط اصلی تبدیل شود (همه‌ی خط‌های ندید، دید خواهند شد).

– یک پاره‌خط که در حالت دید است، به ندید تبدیل خواهد شد (آن را در شکل می‌بینید) علت آن را جستجو کنید.

– می‌توانید خط‌های مورد نیاز را با پهنای استاندارد ضخیم کنید.

۳.

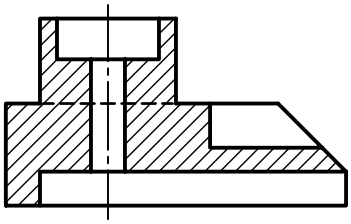

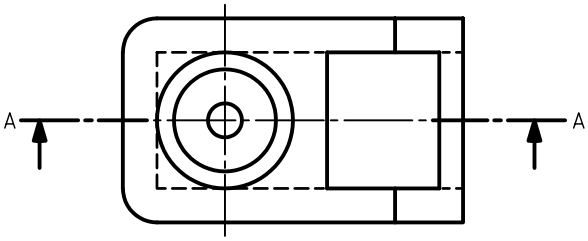

گونیای ۴۵ درجه را روی خط‌کش تی بگذارید و خطوط هاشور را ترسیم کنید.

– خط‌های هاشور را نازک و به فاصله‌ی ۲ تا ۳ میلی‌متر به‌صورت پیوسته و یکنواخت ترسیم کنید.

– می‌توانید از ترسیم پاره‌خط خط‌چین موجود در نمای روبه‌رو خودداری کنید.

– عبارت A–A را در نمای روبه‌رو بنویسید و دو نما را کامل کنید.

۷. نقشه‌ی کامل‌شده را برای تأیید و ارزشیابی به هنرآموز محترم خود ارائه دهید.

CarGeek.Live

CarGeek.Live

برش‌های دیگر

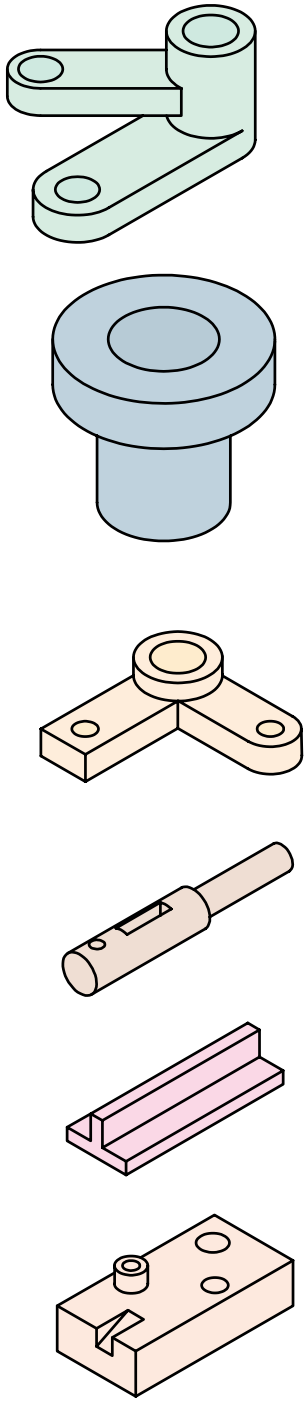

نظر به اینکه، اجسام صنعتی دارای شکل‌های گوناگونی هستند، نمی‌توان برای همه از یک نوع برش استفاده کرد. برش‌های دیگری وجود دارد که پاسخ‌گوی قطعات مختلف است:

نیم برش

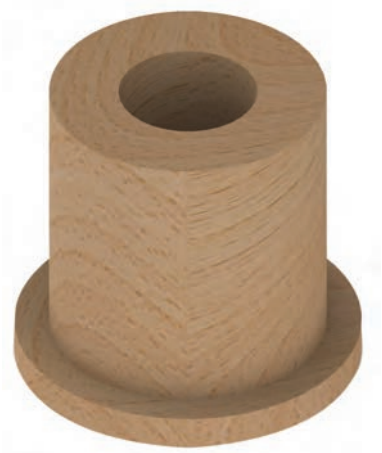

اگر یک قطعه دارای محور تقارن، « دارای دو نیمه‌ی یکسان» باشد، می‌توان نیمی از آن را در برش کشید و نیم دیگر را بدون برش ترسیم کرد. در این صورت هم نمای بدون برش و هم نمای برش خورده را خواهیم داشت.

در نتیجه، نیم‌برش را به‌صورت کامل باید «**نیم‌برش-نیم‌دید**» نامید و نمایش مسیر برش لازم نیست. در نیمه‌ی برش نخورده، خط‌چین نمی‌گذاریم.

برش پی در پی

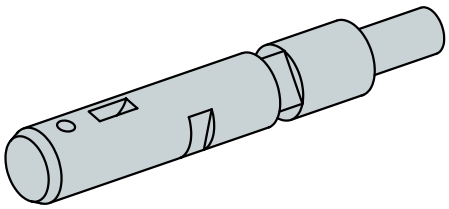

در شکل یک محور دیده می‌شود که روی آن جزئیات مختلفی وجود دارد.

نمای روبه‌روی آن ترسیم می‌شود اما نمای جانبی خط‌چین‌های بسیار دارد، پس به گونه دیگری از برش استفاده خواهیم کرد که به آن « **برش پی در پی**» یا «**برش متوالی**» می‌گویند.

CarGeek.Live

CarGeek.Live

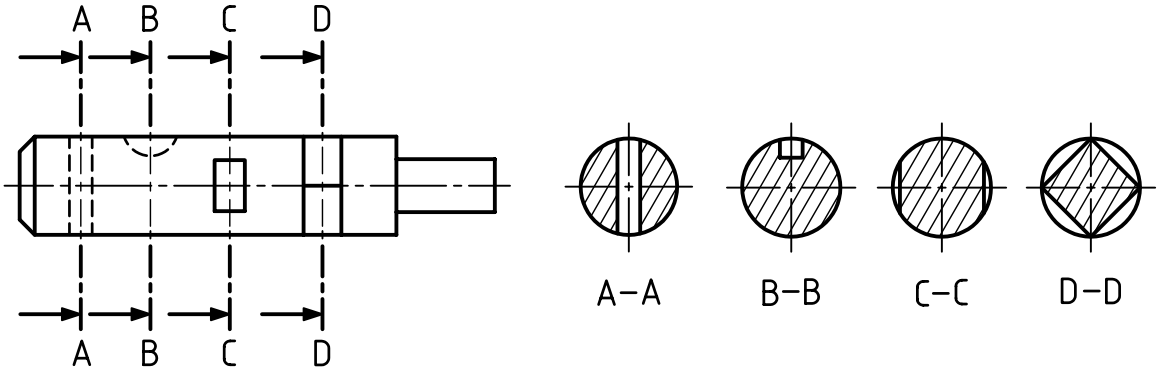

در این برش می‌توان چند جای متفاوت جسم را در نظر گرفت و برای هر جا یک برش زد.

نام هر برش در زیر آن نوشته می‌شود.

از ترسیم خط‌چین‌ها هم خودداری می‌شود.

با دقت در شکل برش‌ها بگویید، هر برش نماینده‌ی چیست؟

برش مایل

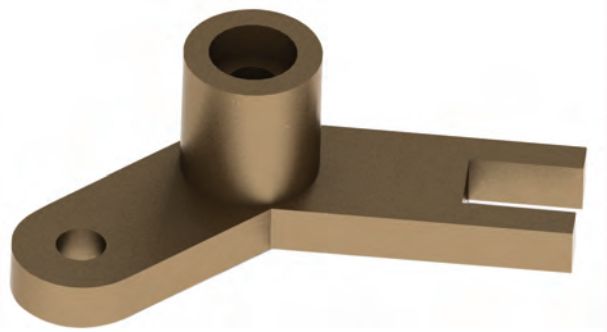

با نگاه کردن به جسم داده شده، می‌بینید که سه برش گذشته برای آن مناسب نیست. بنابراین از برش دیگری به نام «برش مایل» استفاده می‌کنیم.

مسیر برش در شکل به صورت A-A مشخص شده است.

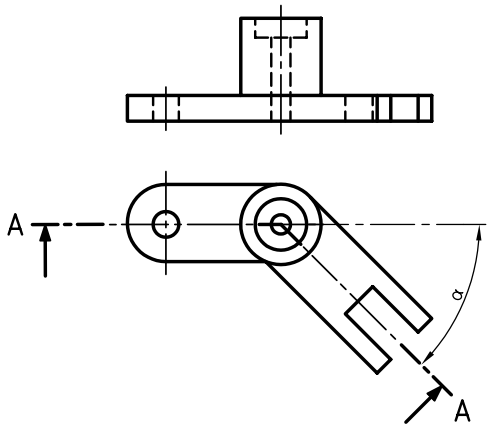

به این ترتیب دیده می‌شود که در بخش سمت راست تصویر افقی، برش دارای زاویه‌ی مانند ∝ است. پس برای نمایش آن در نمای روبه‌رو لازم است که برش به اندازه‌ی ∝ و در سمت خلاف عقربه‌ی ساعت بچرخد تا به صورت عادی و اندازه‌ی حقیقی دیده شود.

این چرخش در شکل زیر انجام گرفته است.

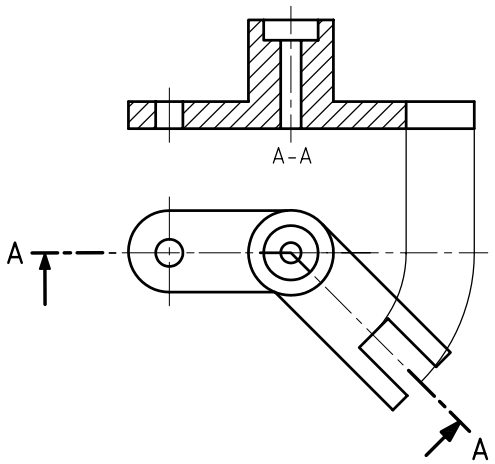

همان‌گونه که دیده می‌شود، ترسیم نقشه به این روش خیلی آسان‌تر و قابل درک خواهد بود.

خط چین‌ها نیز در این نما ترسیم نشده‌اند.

CarGeek.Live

CarGeek.Live

برش شکسته

اگر مسیر برش با زاویه‌های ۹۰ درجه تغییر کند، می‌توان جسم را «**برش شکسته**» نامید.

جسم زیر دارای شرایط استفاده از برش شکسته است. (دیگر برش‌های گفته شده تا اینجا برای آن مناسب نیست).

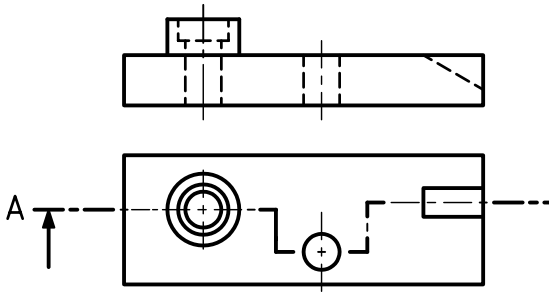

در شکل زیر برش انجام شده‌است.

مسیر برش شکسته

با توجه به مسیر ترسیم شده برای برش می‌توان نیمه‌ای را که جلوی دید جزئیات را می‌گیرد برداشت.

در این شرایط می‌توان شیار شیب‌دار، سوراخ و سوراخ‌های استوانه را دید.

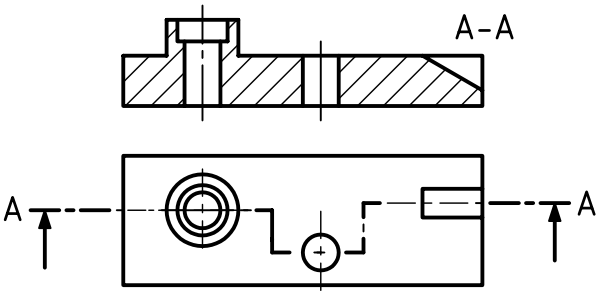

در زمان‌هایی که باید مسیر برش (با زاویه‌ی ۹۰ درجه) تغییر کند، از گوشه‌ای با خط‌پهن استفاده شده است.

دقت کنید که برای صفحه‌های تغییر جهت، خطی در نظر گرفته نمی‌شود.

برش شکسته

برش گردشی

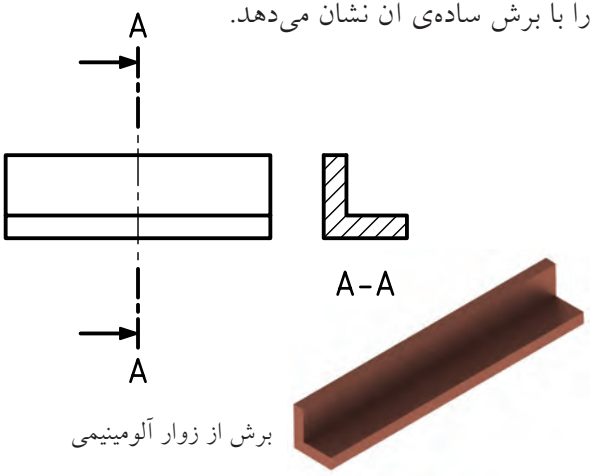

این برش برای قطعات بلند که دارای شکلی یکنواخت هستند بسیار مناسب است. شکل زیر یک زوار آلومینیمی را با برش ساده‌ی آن نشان می‌دهد.

برش از زوار آلومینیمی

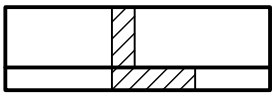

برای صرفه‌جویی در جا، می‌توان در چنین مواردی برش را روی خود نمای اصلی نمایش داد.

در این حال، برش باید با خط نازک رسم شود. ضمناً ترسیم مسیر برش ضروری نیست.

برش گردشی

برش موضعی

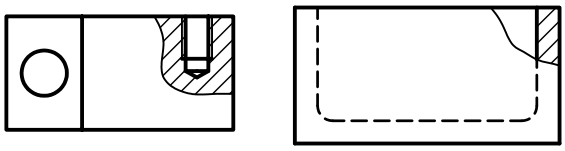

اگر بخواهیم قسمت کوچکی از یک قطعه را در برش نشان دهیم، می‌توان از برش موضعی استفاده کرد. محدوده‌ی این برش باید با خط نازک دستی مشخص شود. شکل‌های(الف) و (ب) دو نمونه را معرفی می‌کند.

ب الف

برش موضعی

CarGeek.Live

CarGeek.Live

جنس قطعه

در حالت کلی، هاشــور مطابق آنچه که تاکنون دیدید زده خواهد شد. اما برای برخی موارد مانند فلزات نرم (سرب، مس،...) ومواد مصنوعی می‌توان از هاشــور ضربدری هم اســتفاده کرد. در جدول داده شــده برخی از هاشورهای رایج‌تر داده شــده است که می‌توان با توجه به جنس کار، از آن‌ها استفاده کرد

جدول هاشور

فولاد – فلزات سخت، چدن	
شیشه و مواد شفاف	
فلزات نرم – مواد مصنوعی (لاستیک، ...)	
چوب	

بی‌برش‌ها

قطعاتــی وجود دارند که بدون بــرش خواهند ماند. دلیل آن نداشــتن جزئیــات قابل بــرش در آن‌هاســت. به این قطعات«بی‌برش‌هــا» می‌گویند. از آن‌ها می‌توان پیچ، خار، گُوِه، تیغه و پین را نام برد.

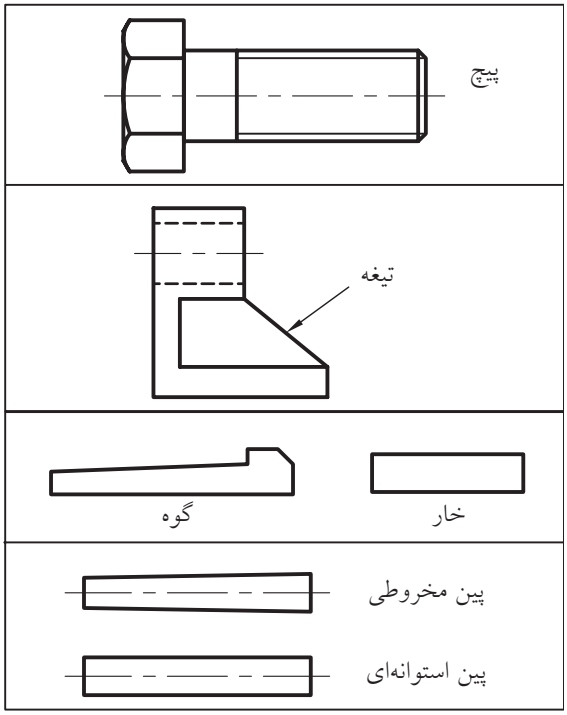

جدول نمونه‌ای از بی‌برش‌ها

چکیده‌ی مطالب

اصول برش

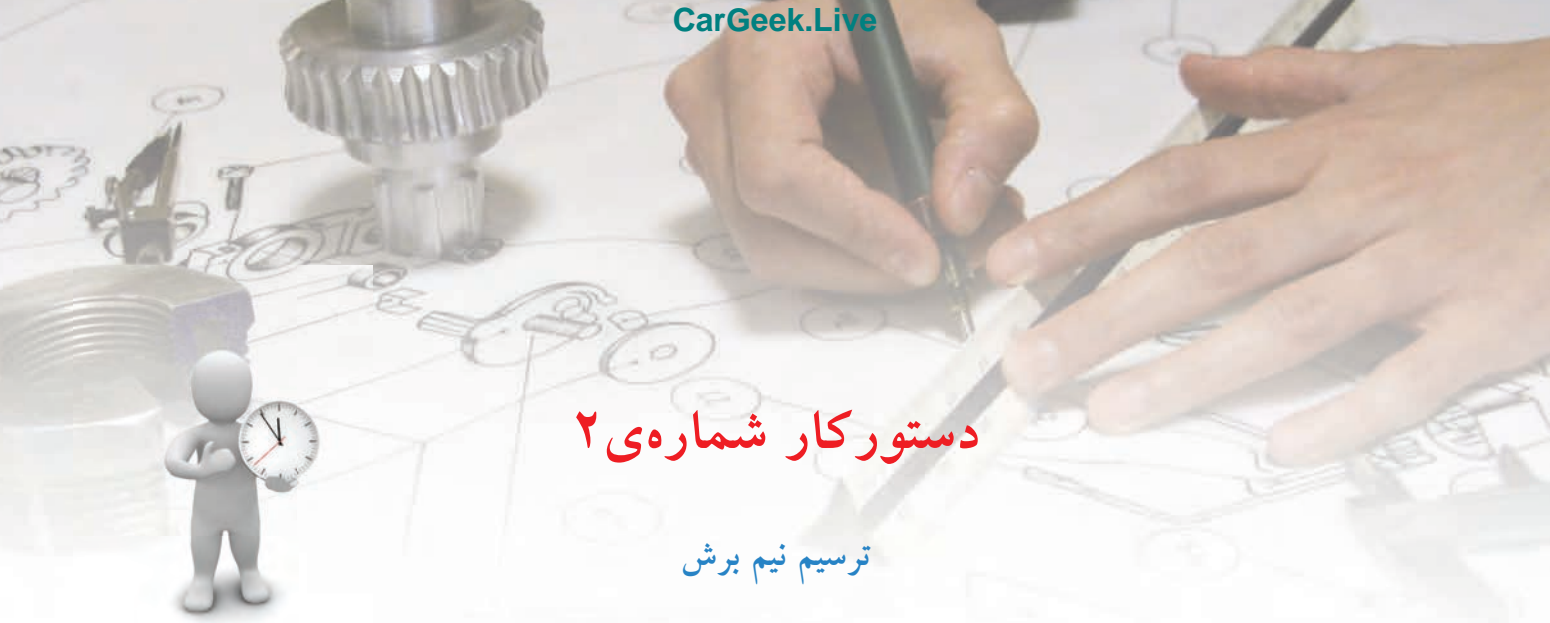

برش عملی است فرضی که در آن با برداشتن بخشی از جسم، بخش‌های ندید به صورت دید ترسیم می‌شود. بنابراین:

۱. با در نظر گرفتن یک اره فرضی، جسم را می‌بریم.

۲. جاهایی را که اره‌ی فرضی می‌برد، با هاشور مشخص می‌کنیم.

۳. خطوط هاشور با زاویه‌ی ۳۰ درجه تا ۶۰ درجه (معمولاً ۴۵ درجه) رسم می‌شود.

۴. با توجه به شکل قطعه، برش مناسب آن را انتخاب می‌کنیم.

۵. در برش‌های ساده، مایل، شکسته و پی در پی، مسیر برش نشان داده می‌شود.

۶. در برش‌های موضعی، گردشی و نیم‌برش، مسیر برش نشان داده نمی‌شود.

۷. مسیر برش با دو پاره‌خط و یک نقطه‌ی پهن شروع می‌شود و با همین شرایط پایان می‌یابد.

۸. مسیر برش با حروف الفبا نام‌گذاری می‌شود.

CarGeek.Live

CarGeek.Live

دستورکار شماره‌ی ۲

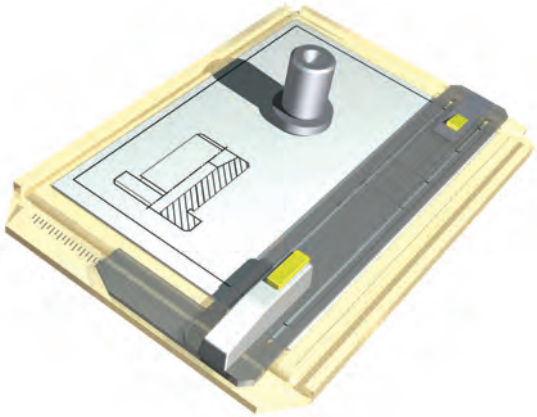

ترسیم نیم برش

(۳۰ دقیقه)

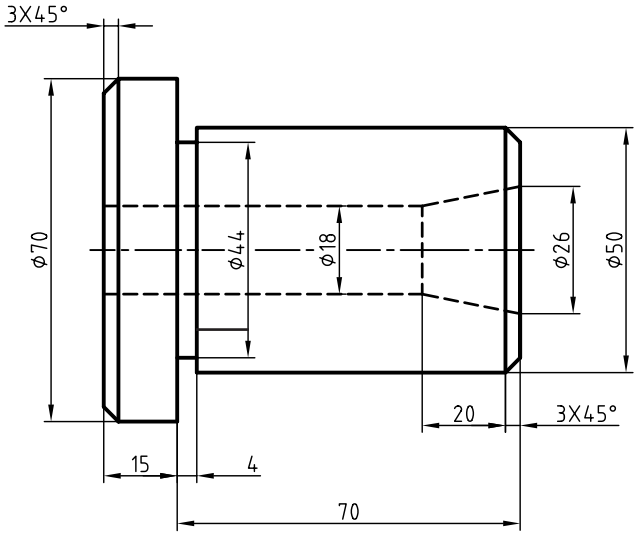

جدول ابزار

نام ابزار	مشخصات فنی	نام ابزار	مشخصات فنی
میز نقشه‌کشی	حداقل ۷۰ × ۵۰	تراش	معمولی
خط‌کش تی	ثابت	کاغذ	A۴
گونیا	۶۰° – ۳۰° و ۴۵°	برس	مویی
پاک‌کن	نرم	مداد نوکی	۰/۵
مداد	HB	لباس کار	روپوش سفید
چسب	نواری		

CarGeek.Live

CarGeek.Live

مراحل ترسیم

۱.

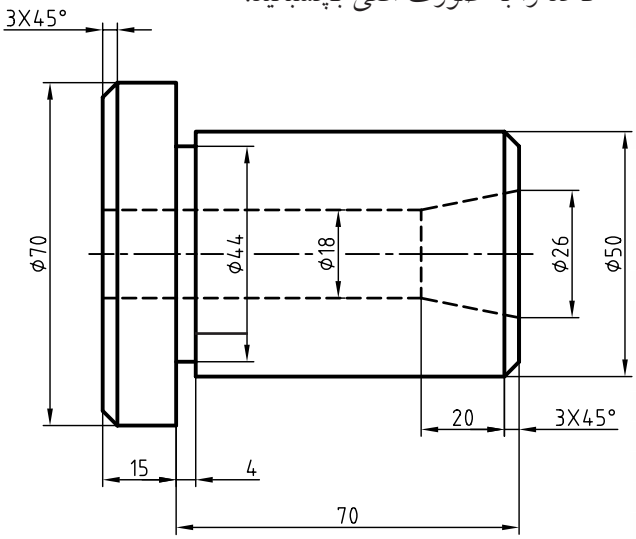

به شـــکل زیر نگاه کنید. قطعه‌ای استوانه‌ای با جزئیات مربوط به آن داده شده است.

– کاغذ را به صورت افقی بچسبانید.

۲.

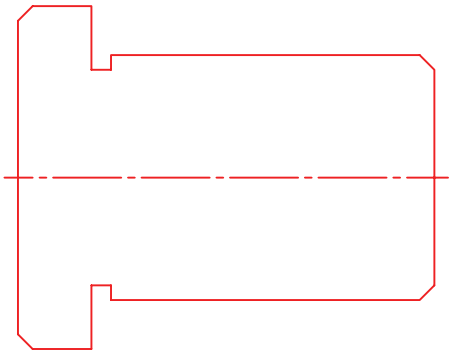

نقشه را با خط نازک و کم‌رنگ بکشید.

– نقشـــه نیاز به اندازه‌گذاری نـــدارد (در این مرحله آن را اندازه‌گذاری نکنید).

– بخش‌هایی را که باید دیده شود مشخص کنید.

– به این ترتیب، به نقشـــه‌ی داده شـــده می‌رسید(شـــکل زیر).

۳.

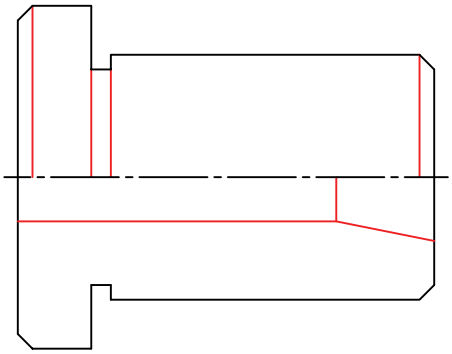

در نیمه‌ی برش نخورده می‌توان از ترســـیم خط‌چین‌ها خودداری کرد.

–در این صورت تنها خط‌هایی که در دید هستند باقی می‌مانند.

– سپس خط‌های دید را رسم کنید.

۴.

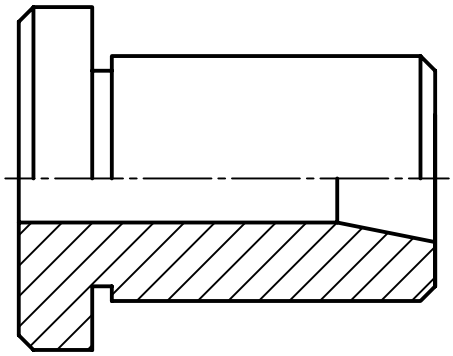

خطوط نقشه را طبق استاندارد پررنگ و کامل کنید.

– هاشورهای لازم را رسم کنید.

– خطوط اضافی را پاک کنید.

۵. نقشه را اندازه‌گذاری کنید.

– بـــرای اندازه‌گذاری جزئیاتی که بـــا نیمی از نمای خود معرفی شده اند، تنها یک سرخط اندازه را فلش‌گذاری کنید.

– نقشه را مطابق شکل کامل کنید.

۶. نقشه‌ی کامل‌شده را برای تأیید و ارزشیابی به هنرآموز محترم خود ارائه دهید.

CarGeek.Live

CarGeek.Live

ارزشیابی پایانی

◄ نظری

۱. برش را تعریف کنید.

۲. چند نوع برش می‌شناسید؟

۳. با ترسیم شکل دست آزاد برش ساده را معرفی کنید.

۴. با ترسیم شکل دست آزاد برش مایل را معرفی کنید.

۵. با ترسیم شکل دست آزاد برش شکسته را معرفی کنید.

۶. با ترسیم شکل دست آزاد برش گردشی را معرفی کنید.

۷. با ترسیم شکل دست آزاد برش موضعی را معرفی کنید.

۸. با ترسیم شکل دست آزاد نیم‌برش را معرفی کنید.

۹. با ترسیم شکل دست آزاد برش پی در پی را معرفی کنید.

۱۰. با ترسیم شکل دست آزاد گونه‌های هاشور را برای مواد مختلف نشان دهید.

۱۱. اصول برش را شرح دهید.

CarGeek.Live

CarGeek.Live

عملی

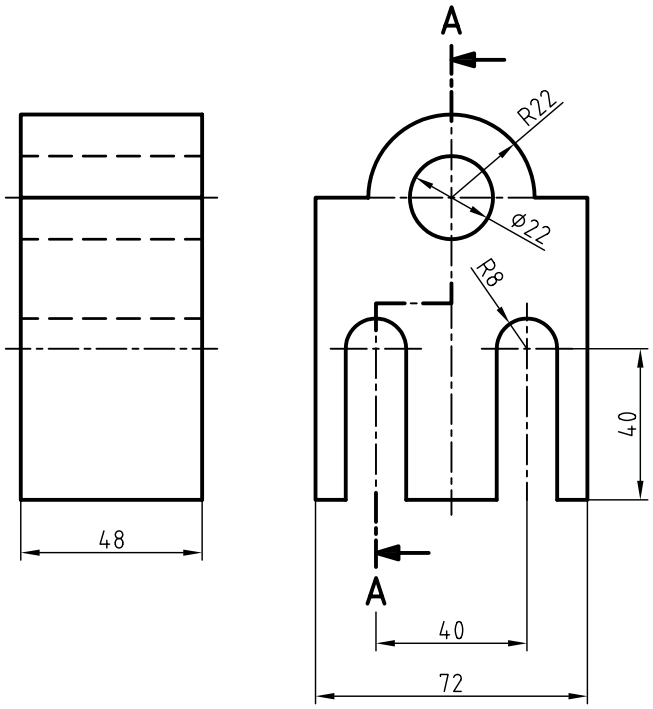

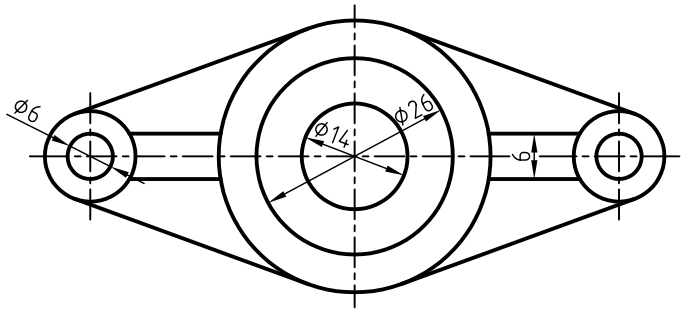

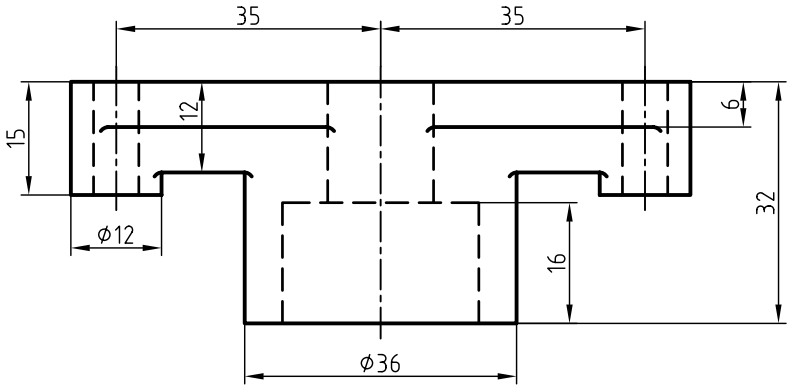

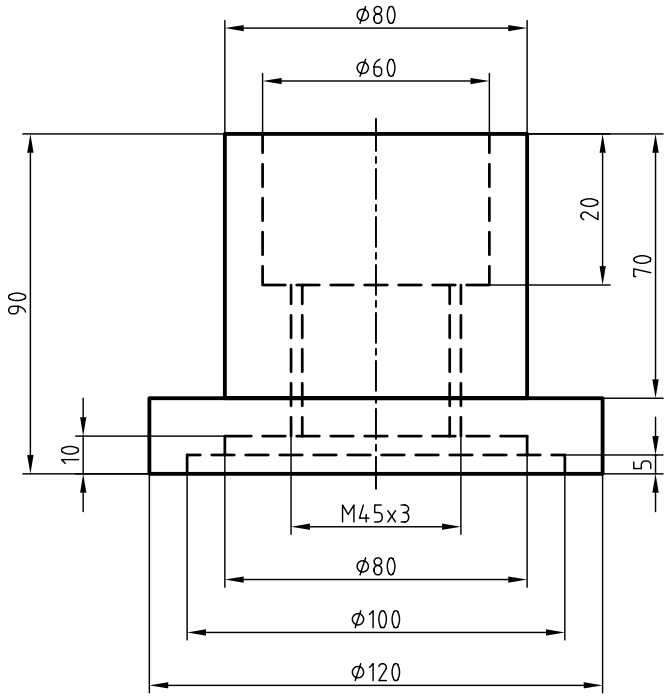

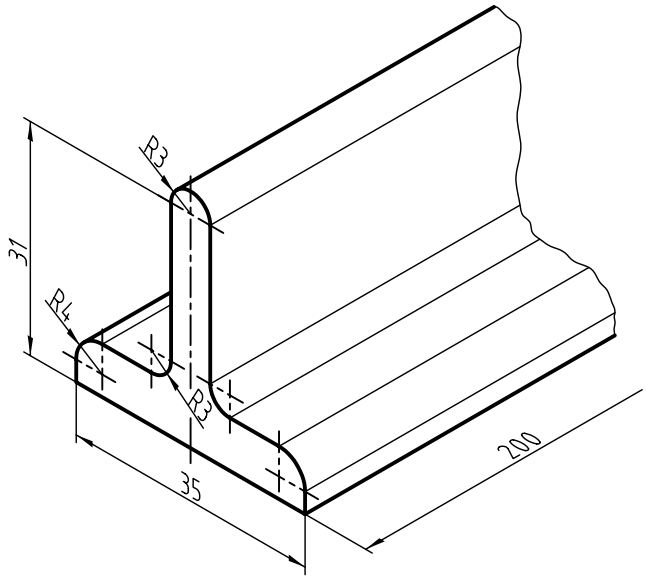

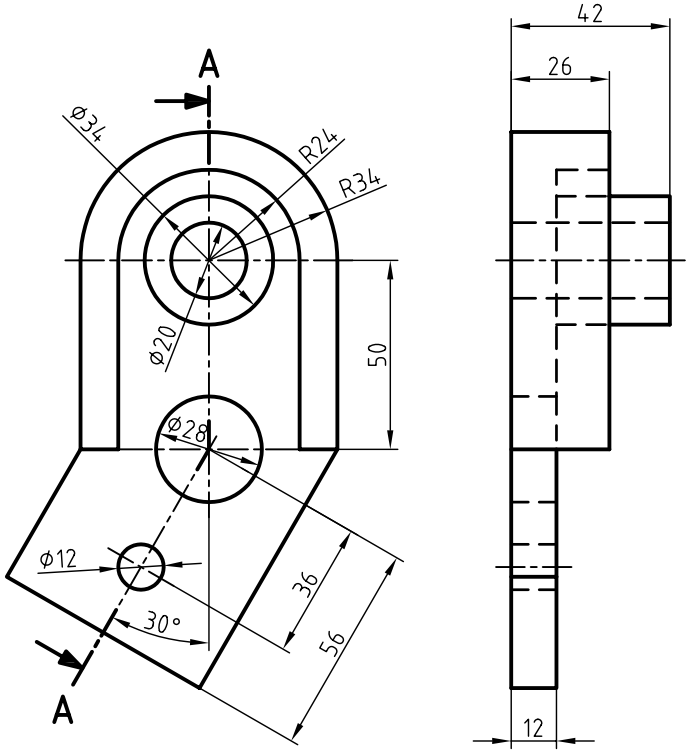

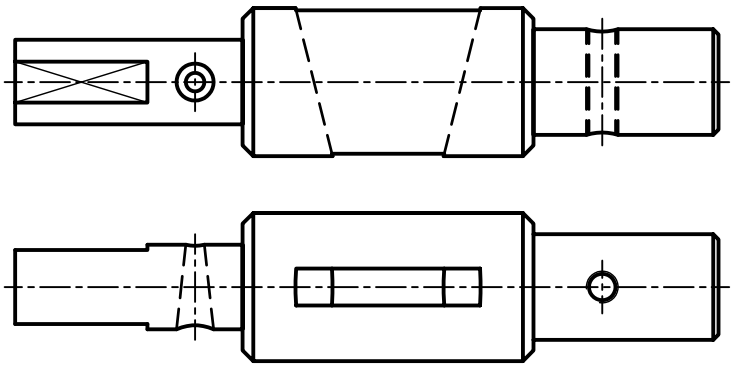

برای اجسام داده شده، برش مناسب را انتخاب کنید. برای هر قطعه ترسیم دو نما کافی است. در همه‌ی موارد، اندازه‌گذاری لازم است.

CarGeek.Live

CarGeek.Live

CarGeek.Live

CarGeek.Live

Sc.1:1

CarGeek.Live

CarGeek.Live

منابع

الف) فارسی

۱. خواجه‌حسینی، محمد. *نقشه‌کشی ۱ کد ۳۵۹/۵۱*، سال ۱۳۸۸ شرکت چاپ و نشر کتاب‌های درسی ایران.

۲. شربت ملکی، محمدحسین، خواجه‌حسینی، محمد، رسم فنی عملی سال سوم نقشه‌کشی صنعتی تولید، شربت ملکی، محمدحسین، خواجه‌حسینی، محمد. شرکت چاپ و نشر کتاب‌های درسی ایران.

۳. استانداردهای ISO به شماره‌های ISO128 , ISO129

ب) انگلیسی

۱. Bogolyobov, *Engineering Drawing*.

CarGeek.Live

CarGeek.Live

CarGeek.Live

CarGeek.Live

ردیف	نام رشته مهارتی	ردیف	نام رشته مهارتی
۱	قالب‌سازی فلزی	۱۱	برق صنعتی
۲	مکانیک صنایع	۱۲	ماشین‌های الکتریکی
۳	ماشین‌افزار	۱۳	تابلوسازی برق صنعتی
۴	تراشکاری CNC	۱۴	جوشکاری برق
۵	تراشکاری	۱۵	جوشکاری گاز محافظ
۶	تراشکاری و فرزکاری	۱۶	ساخت مصنوعات فلزی
۷	فرزکاری	۱۷	مدلسازی
۸	فرزکاری CNC	۱۸	ریخته‌گری
۹	تعمیر و نصب ماشین‌افزار	۱۹	کارهای فلزی ساختمان
۱۰	برق ساختمان		

CarGeek.Live

CarGeek.Live

CarGeek.Live